Dibujar la Hora en Relojes Analógicos (C)

Nombre: _____ Fecha: _____

Dibuje cada hora en el reloj que tiene encima.

1.

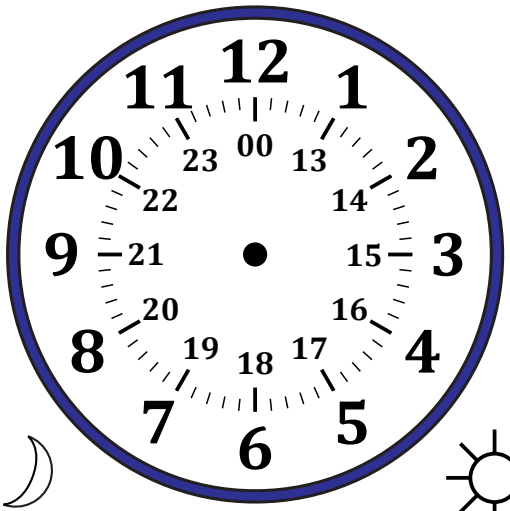

Medianoche Mediodía

04:45

2.

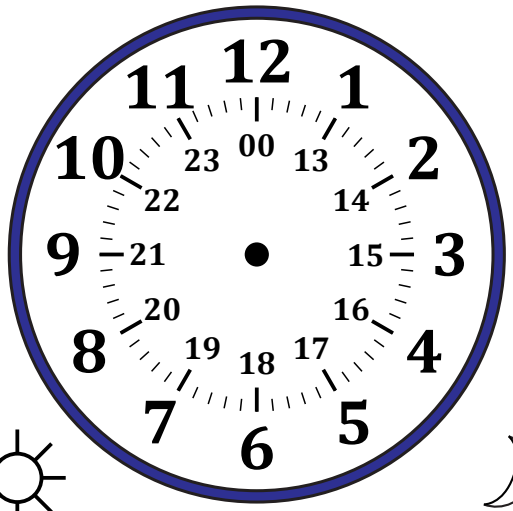

Mediodía Medianoche

17:00

3.

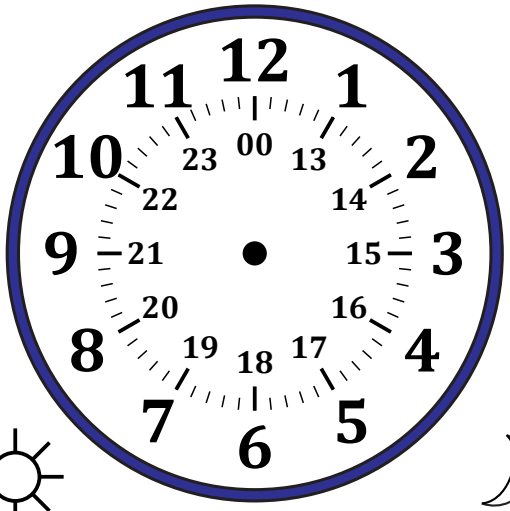

Mediodía Medianoche

18:15

4.

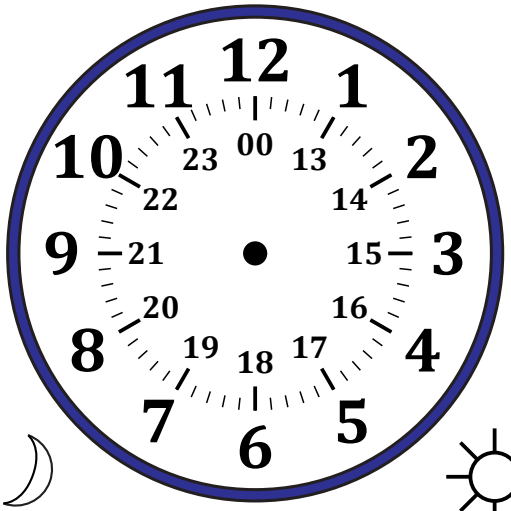

Medianoche Mediodía

07:30

Dibujar la Hora en Relojes Analógicos (C) Respuestas

Nombre: _____ Fecha: _____

Dibuje cada hora en el reloj que tiene encima.

1.

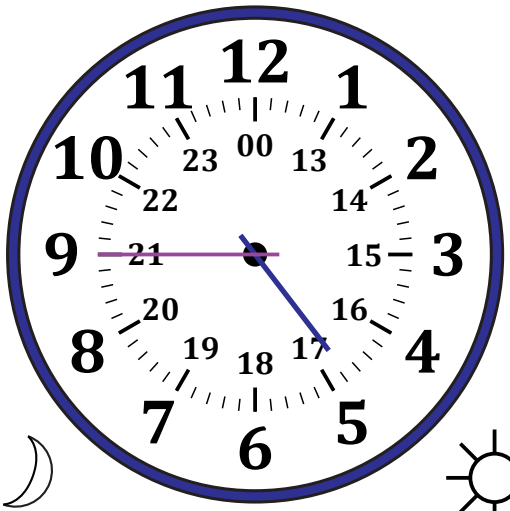

Medianoche Mediodía

04:45

2.

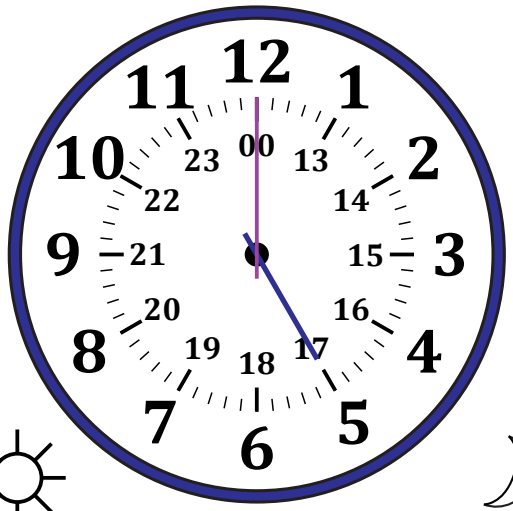

Mediodía Medianoche

17:00

3.

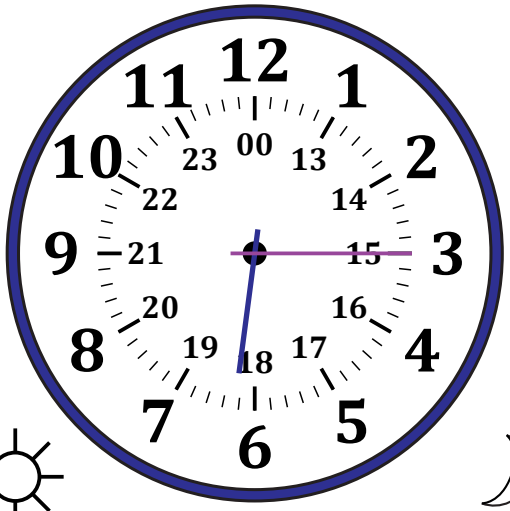

Mediodía Medianoche

18:15

4.

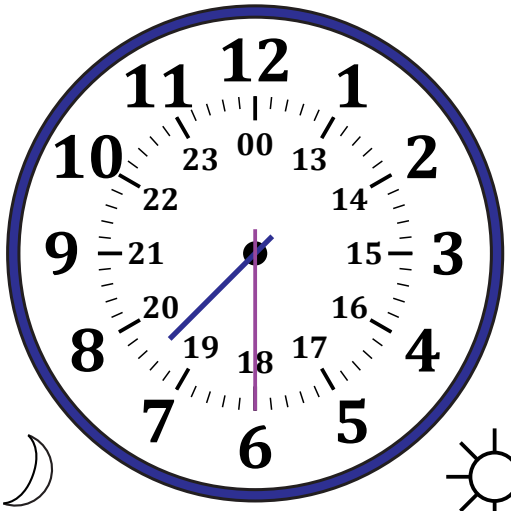

Medianoche Mediodía

07:30