Dibujar la Hora en Relojes Analógicos (H)

Nombre: _____ Fecha: _____

Dibuje cada hora en el reloj que tiene encima.

1.

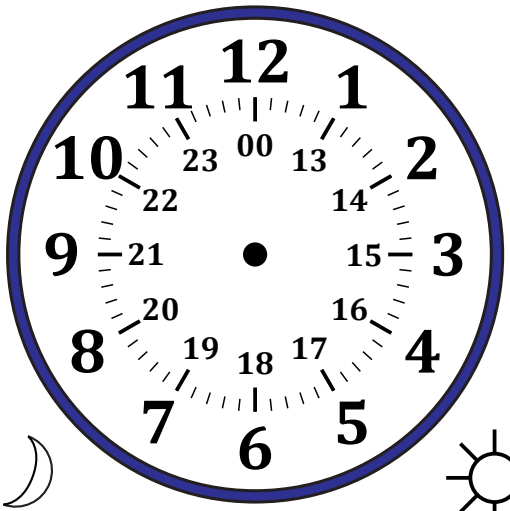

Medianoche Mediodía

05:30

2.

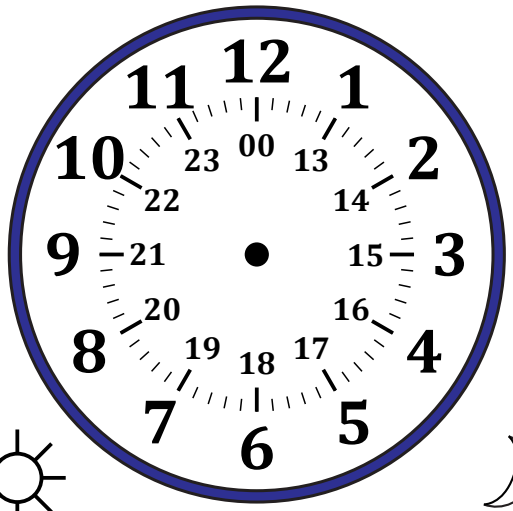

Mediodía Medianoche

20:15

3.

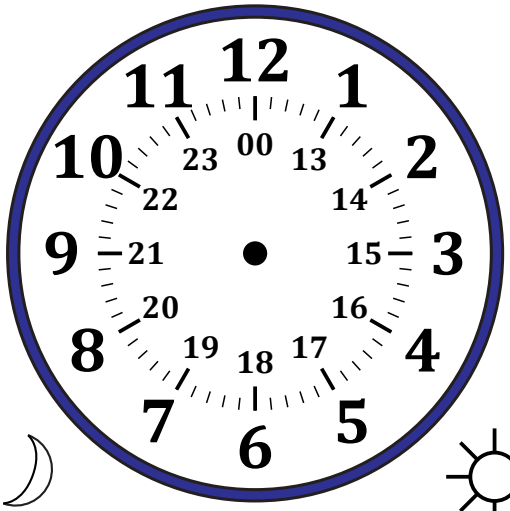

Medianoche Mediodía

07:45

4.

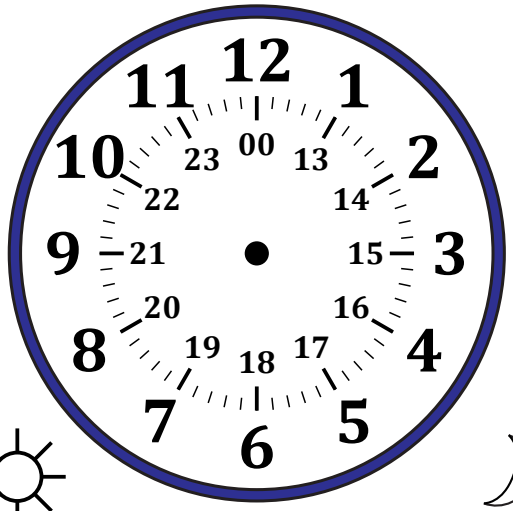

Mediodía Medianoche

14:00

Dibujar la Hora en Relojes Analógicos (H) Respuestas

Nombre: _____ Fecha: _____

Dibuje cada hora en el reloj que tiene encima.

1.

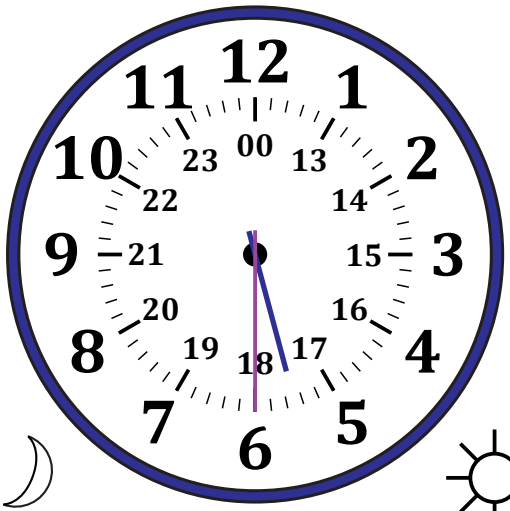

Medianoche Mediodía

05:30

2.

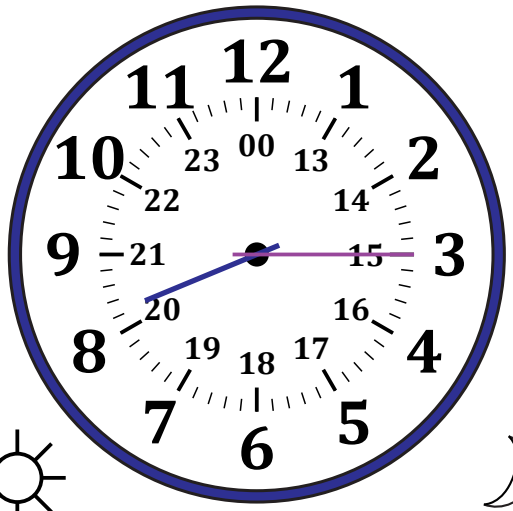

Mediodía Medianoche

20:15

3.

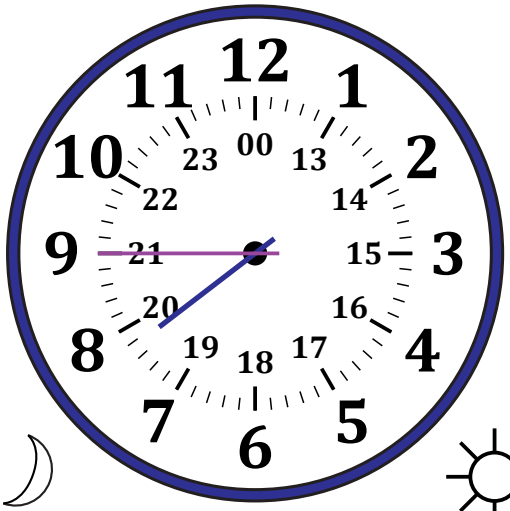

Medianoche Mediodía

07:45

4.

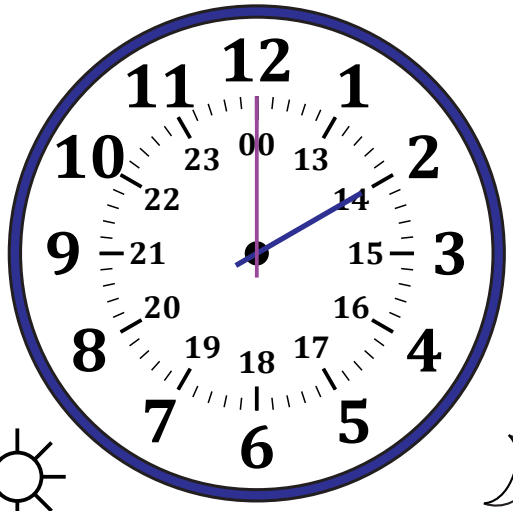

Mediodía Medianoche

14:00