# Partes de Un Grupo (H)

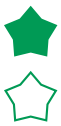

En este grupo hay 2 formas y 1 está rellena.

$$\frac{\text{1 forma rellenada}}{\text{2 formas en el grupo}} = \frac{1}{2}$$

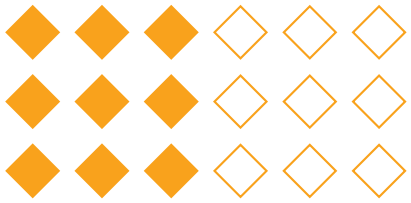

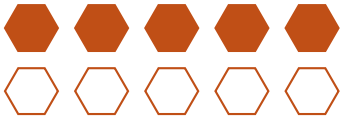

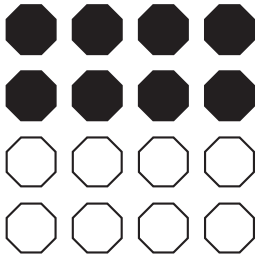

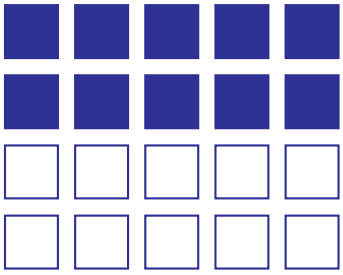

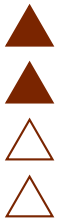

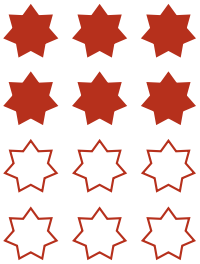

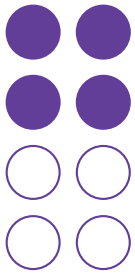

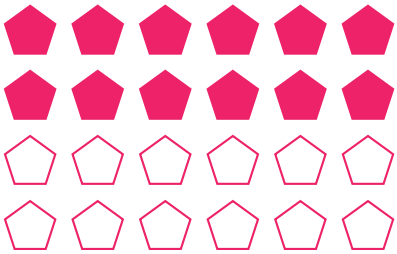

Escriba una fracción para cada uno de los modelos siguientes.

# Partes de Un Grupo (H) Respuestas

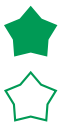

En este grupo hay 2 formas y 1 está rellena.

$$\frac{\text{1 forma rellenada}}{\text{2 formas en el grupo}} = \frac{1}{2}$$

Escriba una fracción para cada uno de los modelos siguientes.

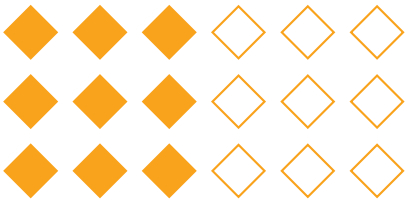

$$\frac{9}{18} = \frac{1}{2}$$

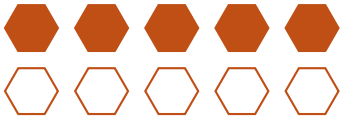

$$\frac{5}{10} = \frac{1}{2}$$

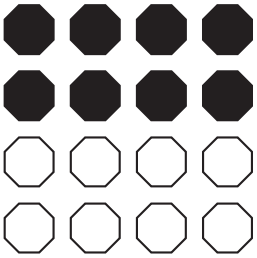

$$\frac{8}{16} = \frac{1}{2}$$

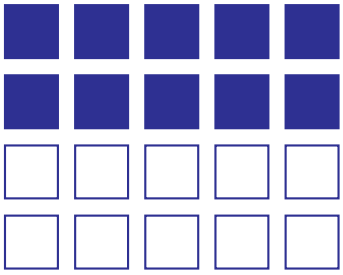

$$\frac{10}{20} = \frac{1}{2}$$

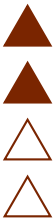

$$\frac{2}{4} = \frac{1}{2}$$

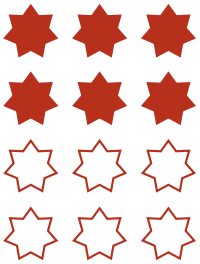

$$\frac{6}{12} = \frac{1}{2}$$

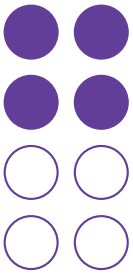

$$\frac{4}{8} = \frac{1}{2}$$

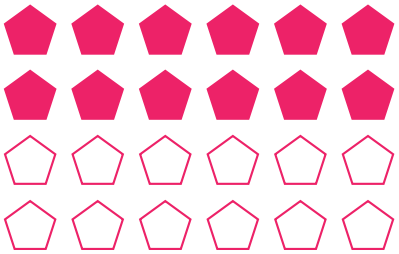

$$\frac{12}{24} = \frac{1}{2}$$