Factor de Escala (I)

Name: _____ Date: _____

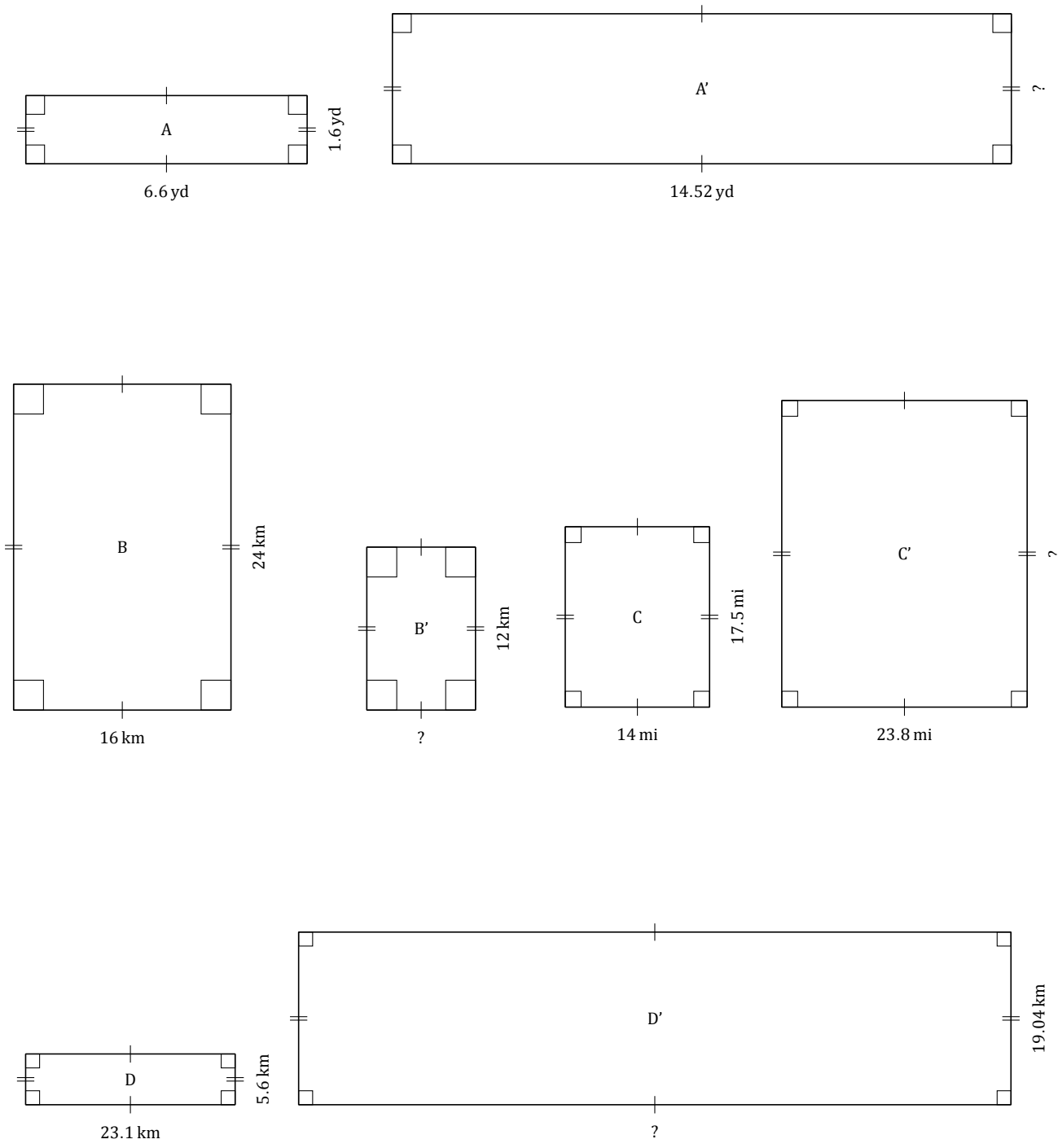

Determine el factor de escala para cada par de formas y marque las longitudes que faltan.

Factor de Escala (I) Respuestas

Name: _____ Date: _____

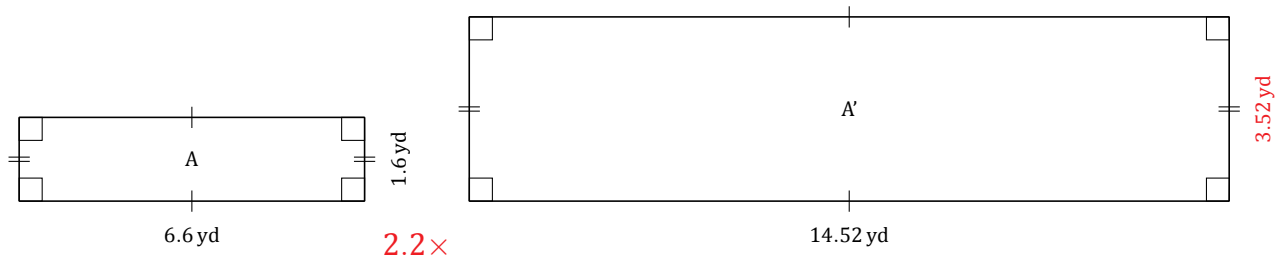

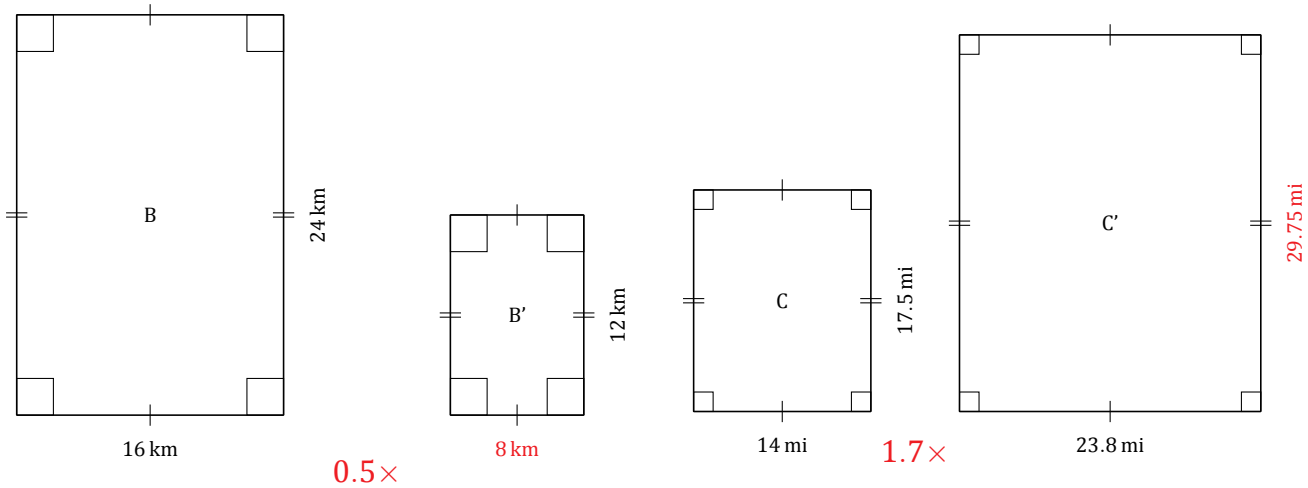

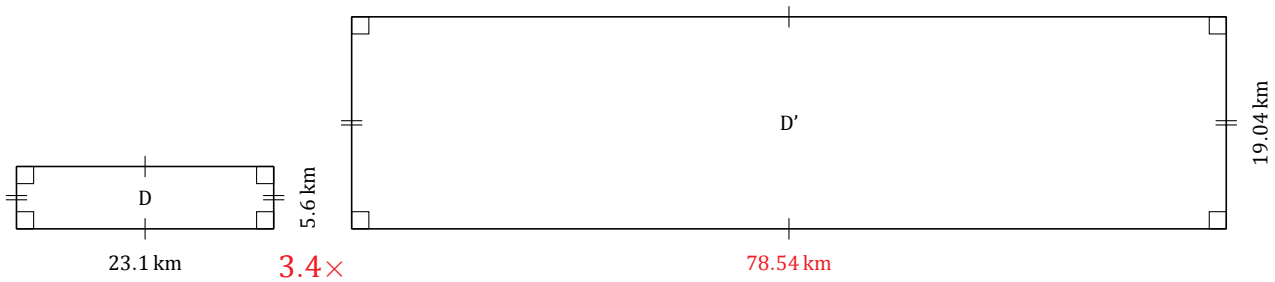

Determine el factor de escala para cada par de formas y marque las longitudes que faltan.