Factor de Escala (D)

Name: _____ Date: _____

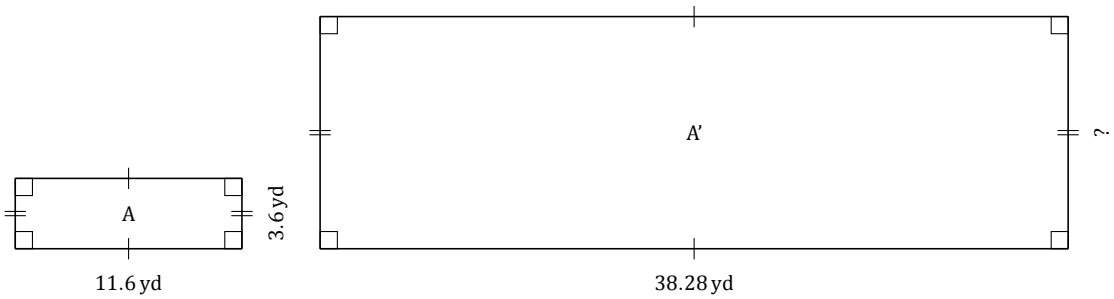

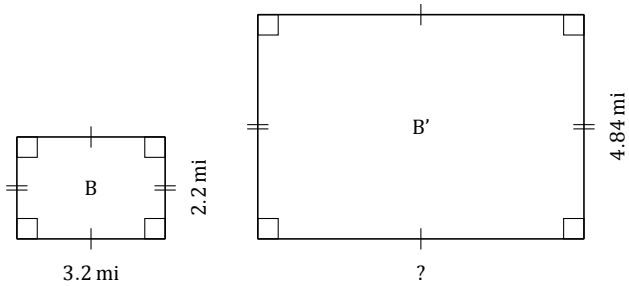

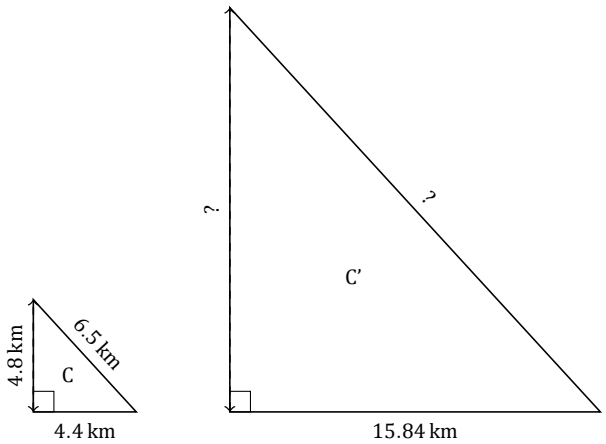

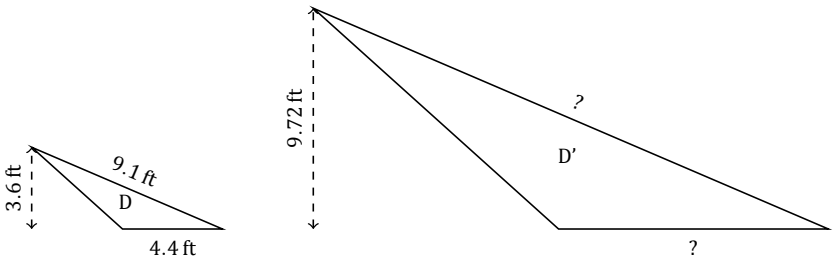

Determine el factor de escala para cada par de formas y marque las longitudes que faltan.

Factor de Escala (D) Respuestas

Name: _____ Date: _____

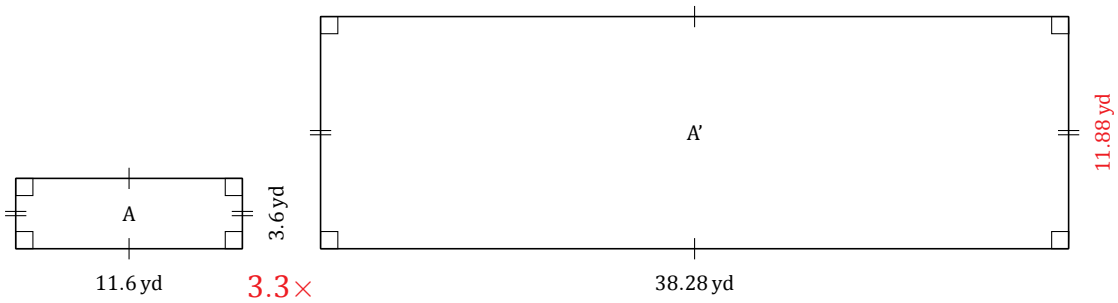

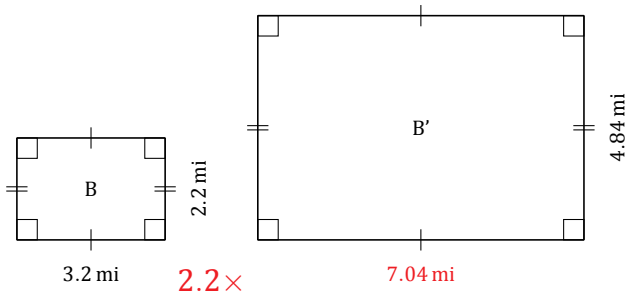

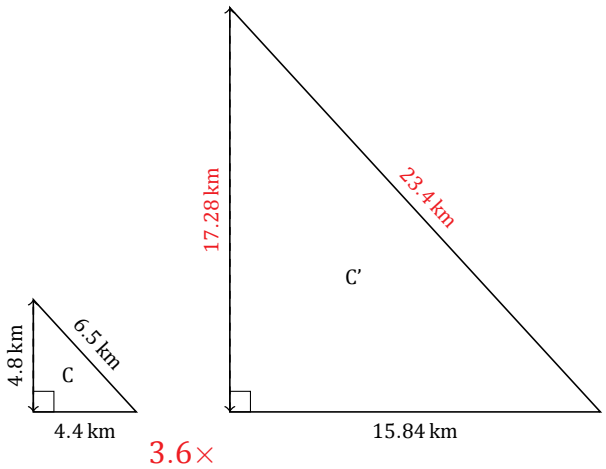

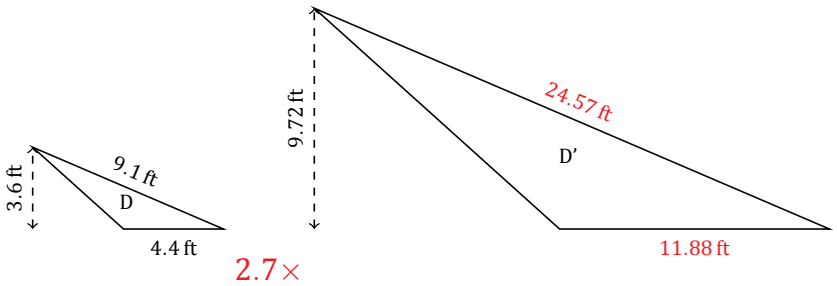

Determine el factor de escala para cada par de formas y marque las longitudes que faltan.