Dibujar Puntos de Coordenadas (A)

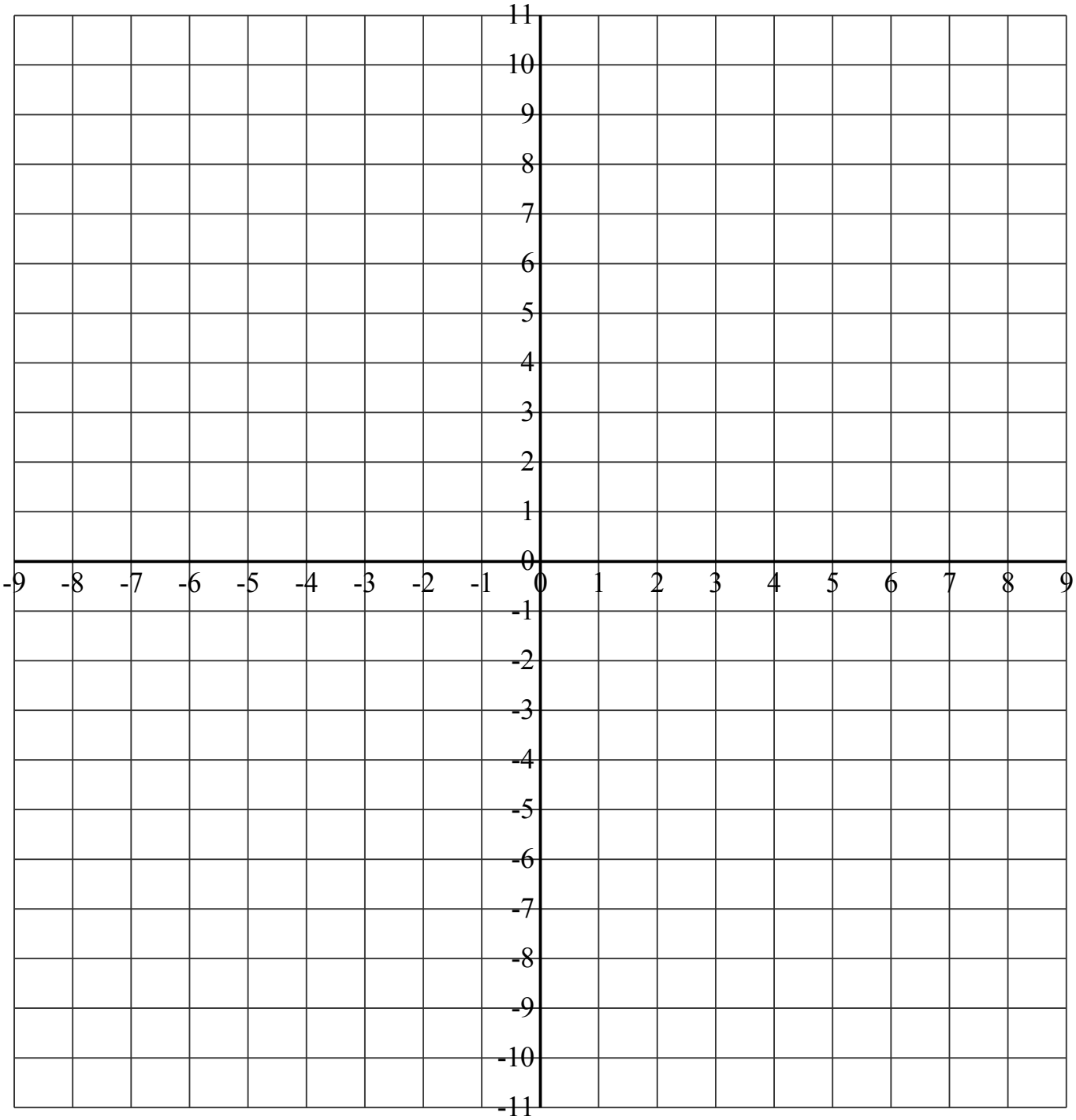

Represente los puntos de coordenadas siguientes.

(-6, -1)	(1, 7)	(5, 0)	(3, 6)	(-7, 0)	(-3, 10)	(8, -1)	(-8, -6)
(2, -7)	(-4, -9)	(2, -2)	(6, 10)	(6, -3)	(-5, 5)	(-5, -7)	(3, -9)

Dibujar Puntos de Coordenadas (A) Respuestas

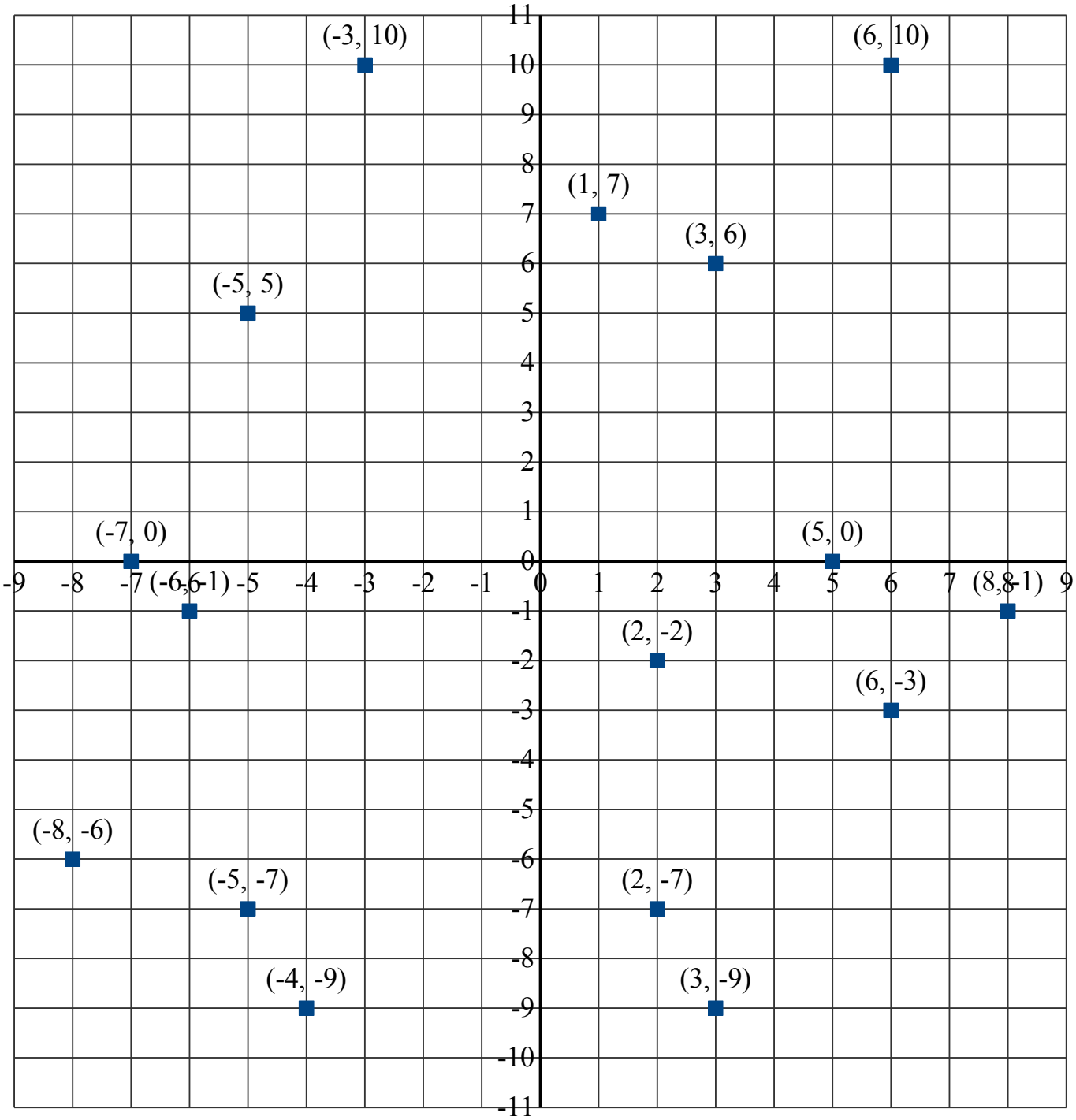

Represente los puntos de coordenadas siguientes.

(-6, -1)	(1, 7)	(5, 0)	(3, 6)	(-7, 0)	(-3, 10)	(8, -1)	(-8, -6)
(2, -7)	(-4, -9)	(2, -2)	(6, 10)	(6, -3)	(-5, 5)	(-5, -7)	(3, -9)

Dibujar Puntos de Coordenadas (B)

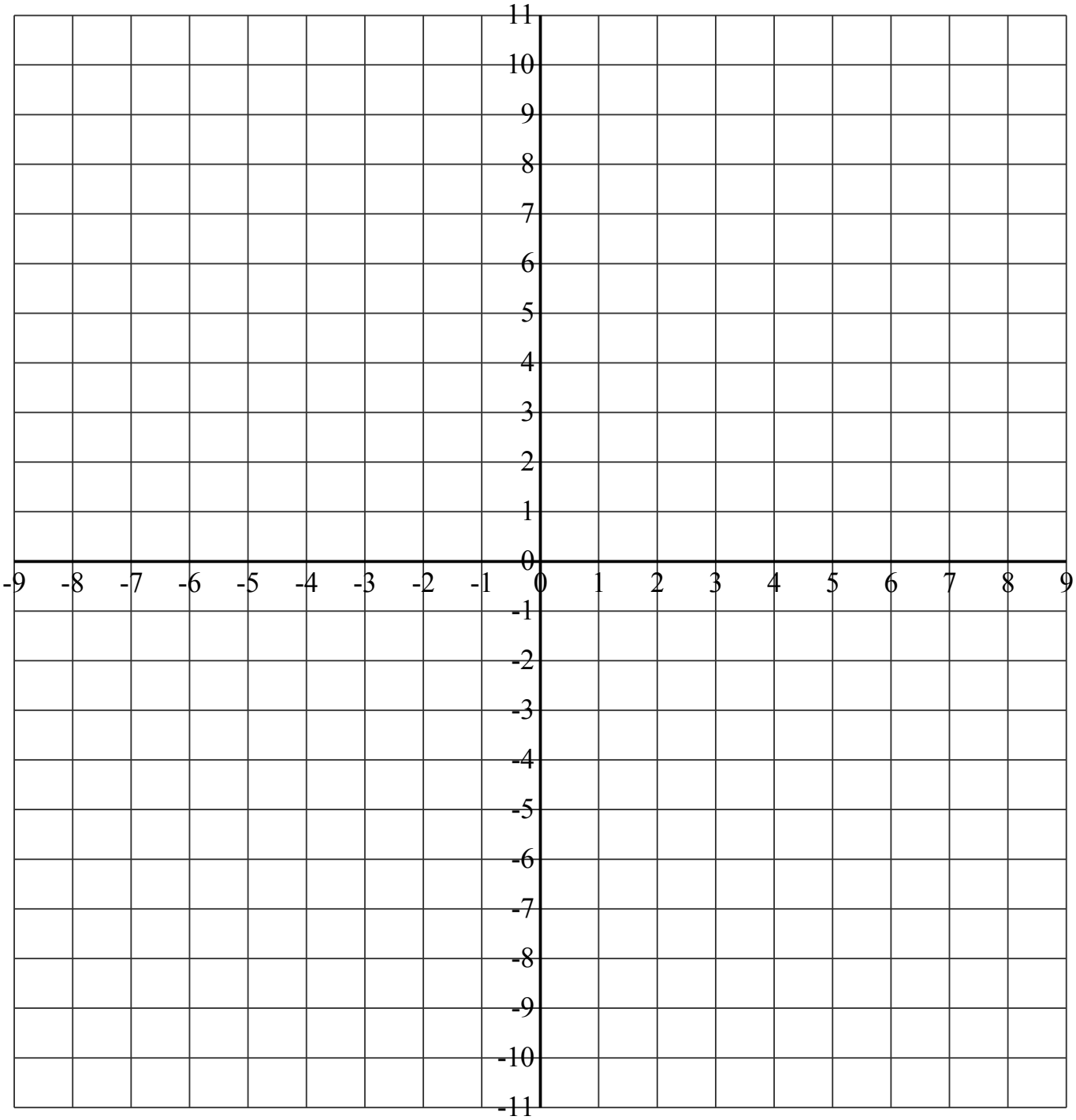

Represente los puntos de coordenadas siguientes.

(-6, -9)	(6, -7)	(8, 6)	(5, -8)	(1, -7)	(2, 0)	(-4, -3)	(6, -4)
(7, 3)	(-6, 7)	(6, 1)	(-1, 8)	(-3, -3)	(-6, -10)	(-4, 0)	(0, 6)

Dibujar Puntos de Coordenadas (B) Respuestas

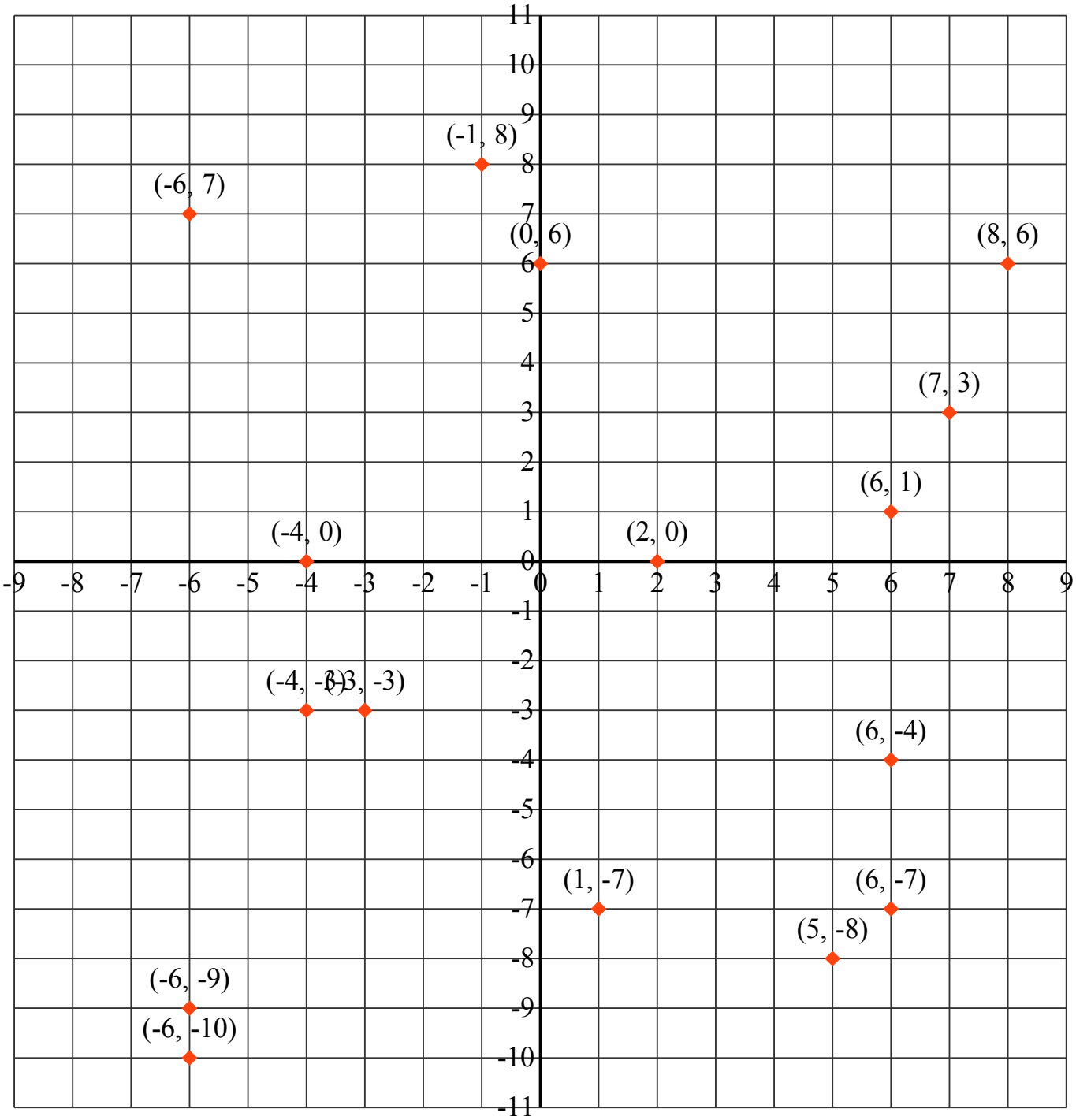

Represente los puntos de coordenadas siguientes.

(-6, -9)	(6, -7)	(8, 6)	(5, -8)	(1, -7)	(2, 0)	(-4, -3)	(6, -4)
(7, 3)	(-6, 7)	(6, 1)	(-1, 8)	(-3, -3)	(-6, -10)	(-4, 0)	(0, 6)

Dibujar Puntos de Coordenadas (C)

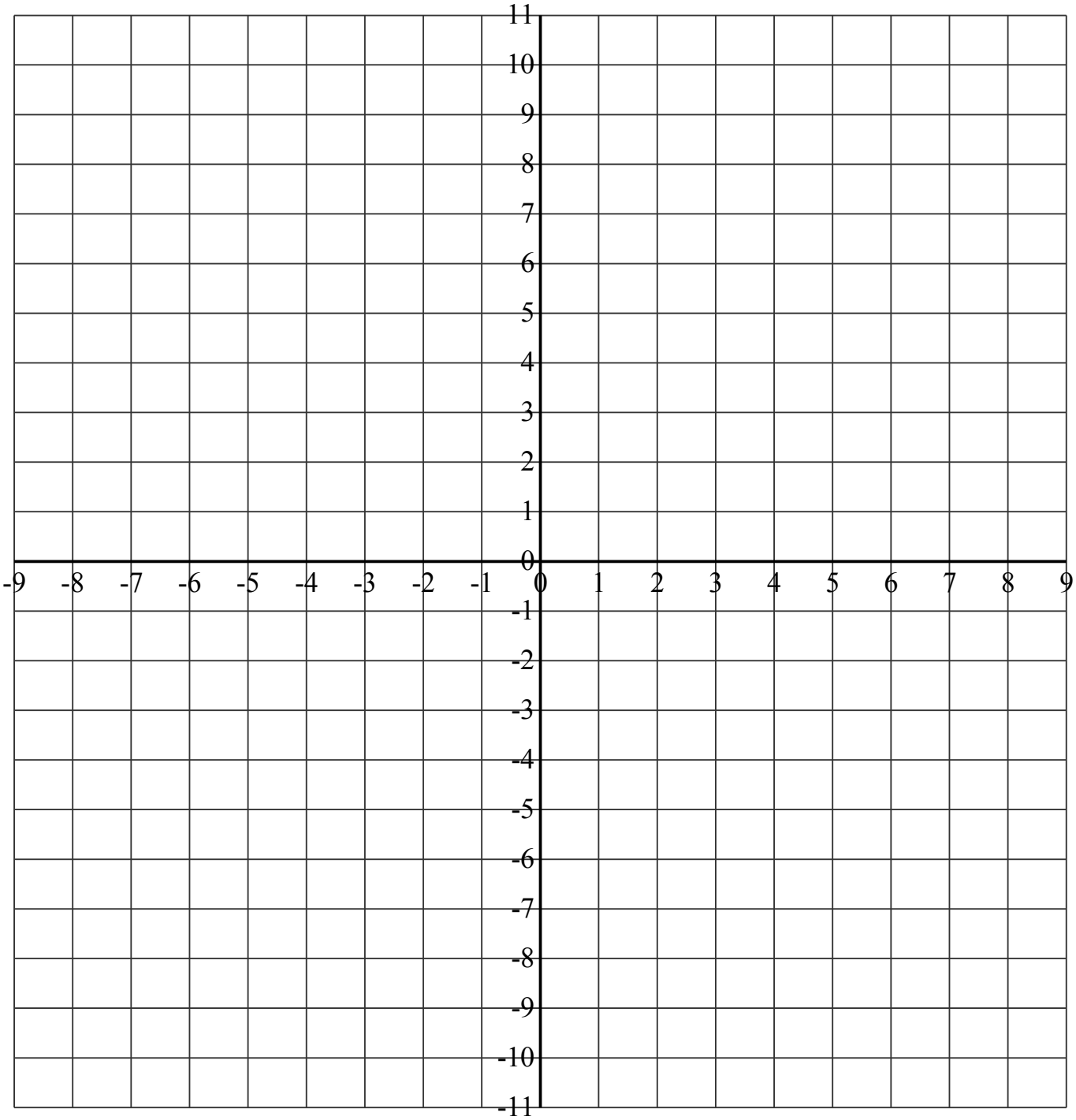

Represente los puntos de coordenadas siguientes.

(7, 8)	(-5, -3)	(1, -9)	(0, -6)	(-5, -9)	(4, -5)	(-2, 2)	(-2, -6)
(-1, 1)	(5, -7)	(1, -4)	(-4, -9)	(-6, -5)	(-3, 8)	(7, 2)	(-3, 5)

Dibujar Puntos de Coordenadas (C) Respuestas

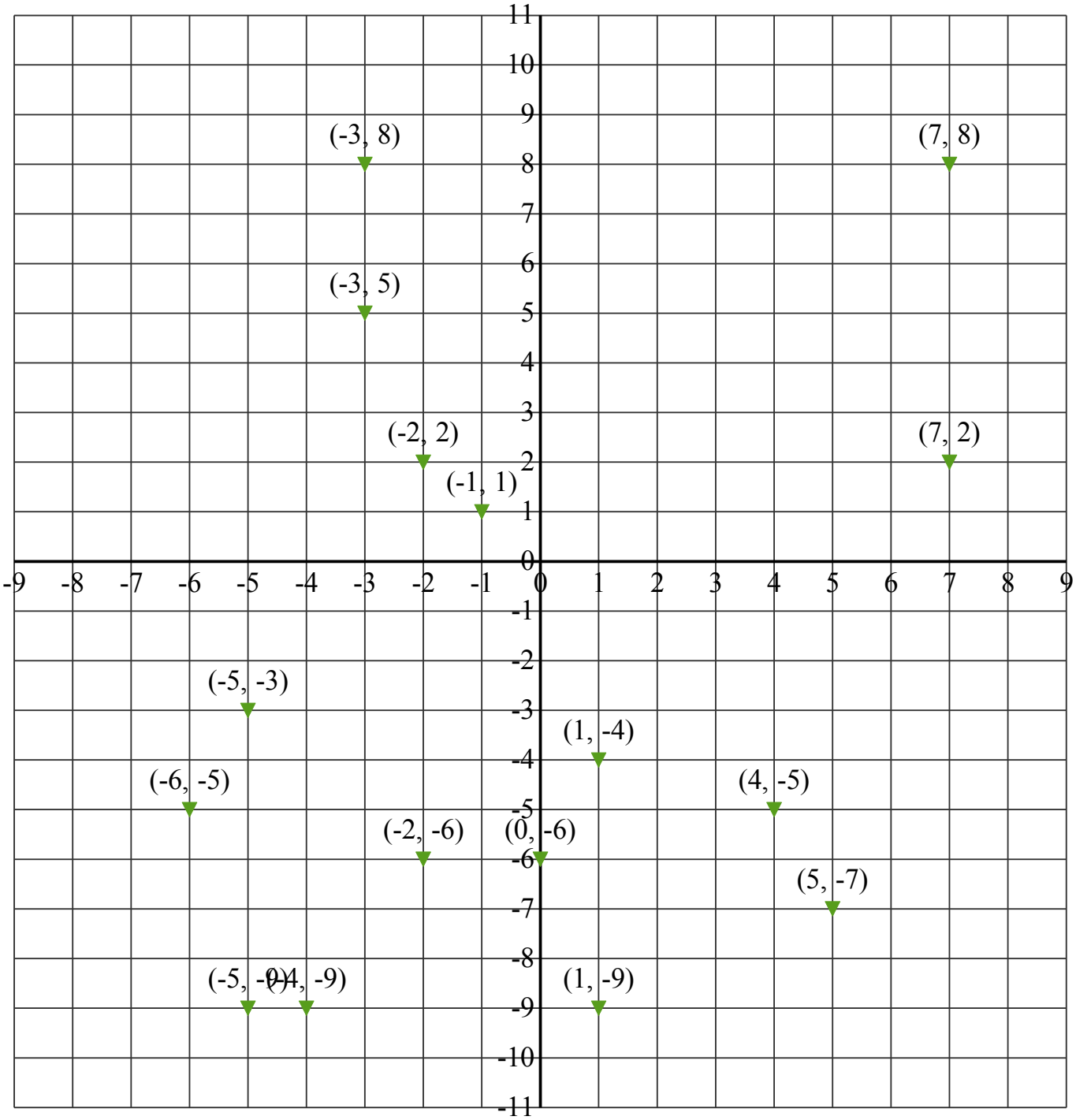

Represente los puntos de coordenadas siguientes.

(7, 8)	(-5, -3)	(1, -9)	(0, -6)	(-5, -9)	(4, -5)	(-2, 2)	(-2, -6)
(-1, 1)	(5, -7)	(1, -4)	(-4, -9)	(-6, -5)	(-3, 8)	(7, 2)	(-3, 5)

Dibujar Puntos de Coordenadas (D)

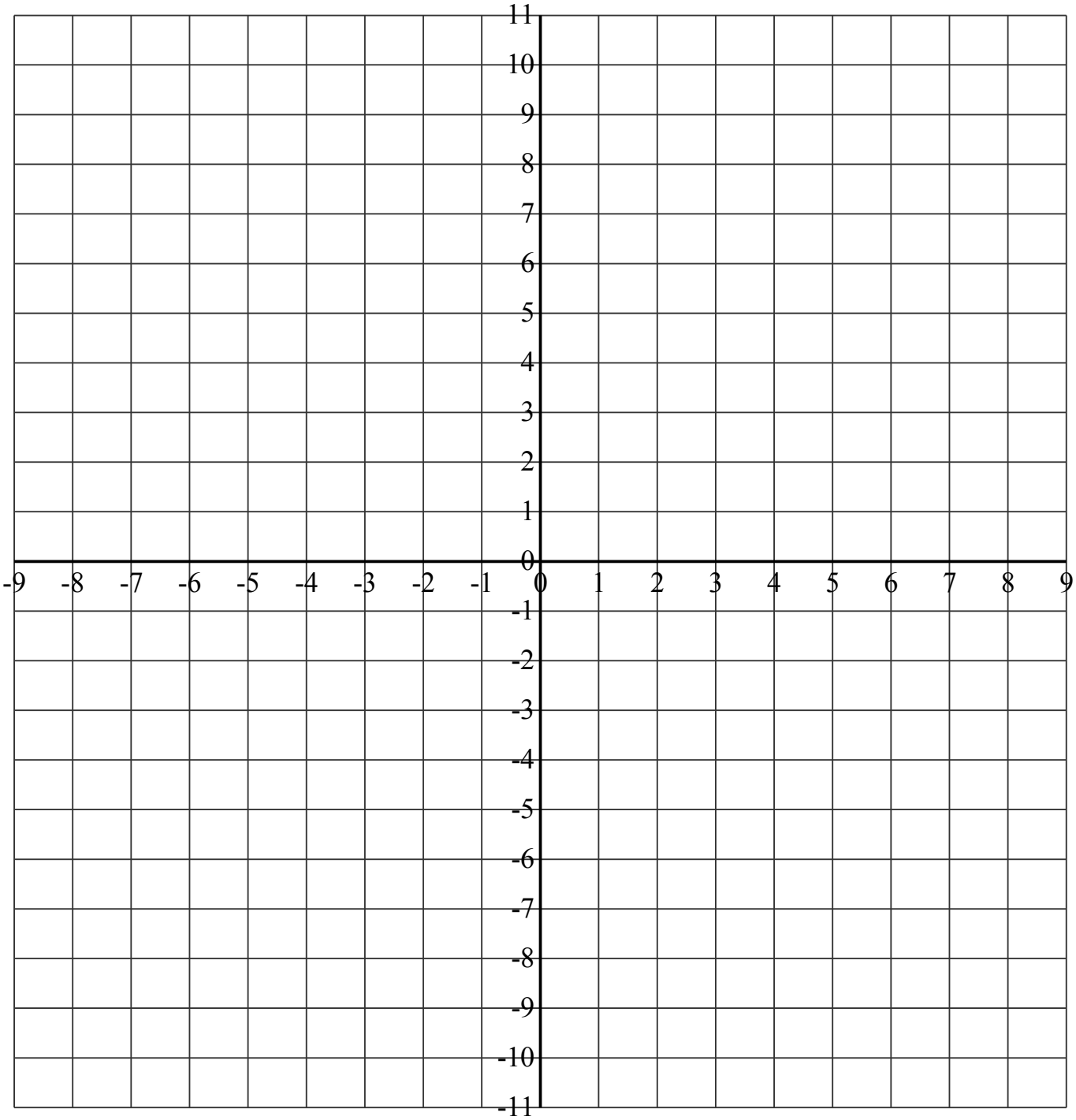

Represente los puntos de coordenadas siguientes.

(8, -8)	(-3, -8)	(-6, -5)	(-8, -3)	(3, -3)	(1, 3)	(7, 2)	(8, 2)
(-4, -4)	(1, -1)	(4, -4)	(-3, -2)	(3, -1)	(-4, 10)	(7, -4)	(8, 10)

Dibujar Puntos de Coordenadas (D) Respuestas

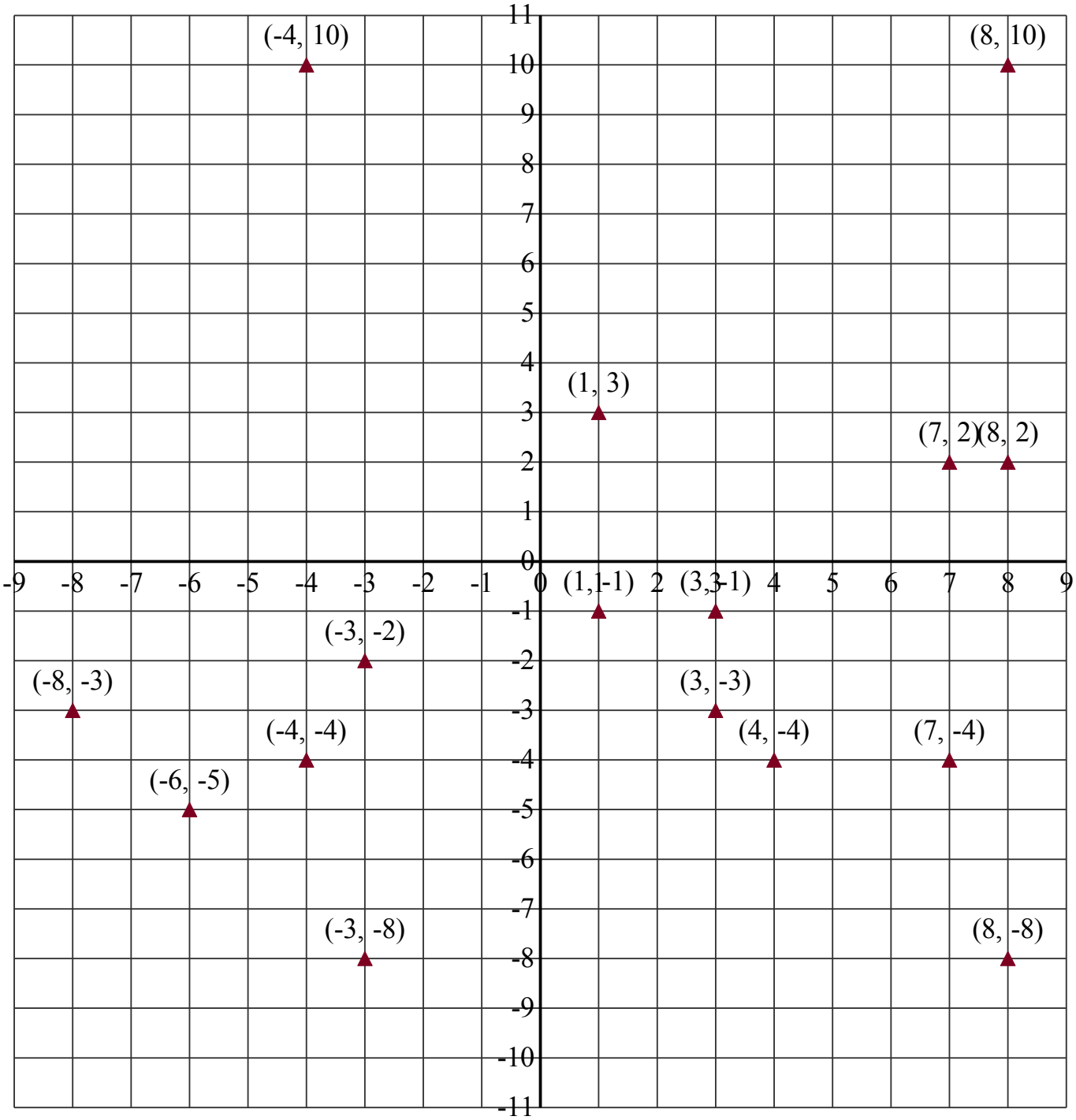

Represente los puntos de coordenadas siguientes.

(8, -8)	(-3, -8)	(-6, -5)	(-8, -3)	(3, -3)	(1, 3)	(7, 2)	(8, 2)
(-4, -4)	(1, -1)	(4, -4)	(-3, -2)	(3, -1)	(-4, 10)	(7, -4)	(8, 10)

Dibujar Puntos de Coordenadas (E)

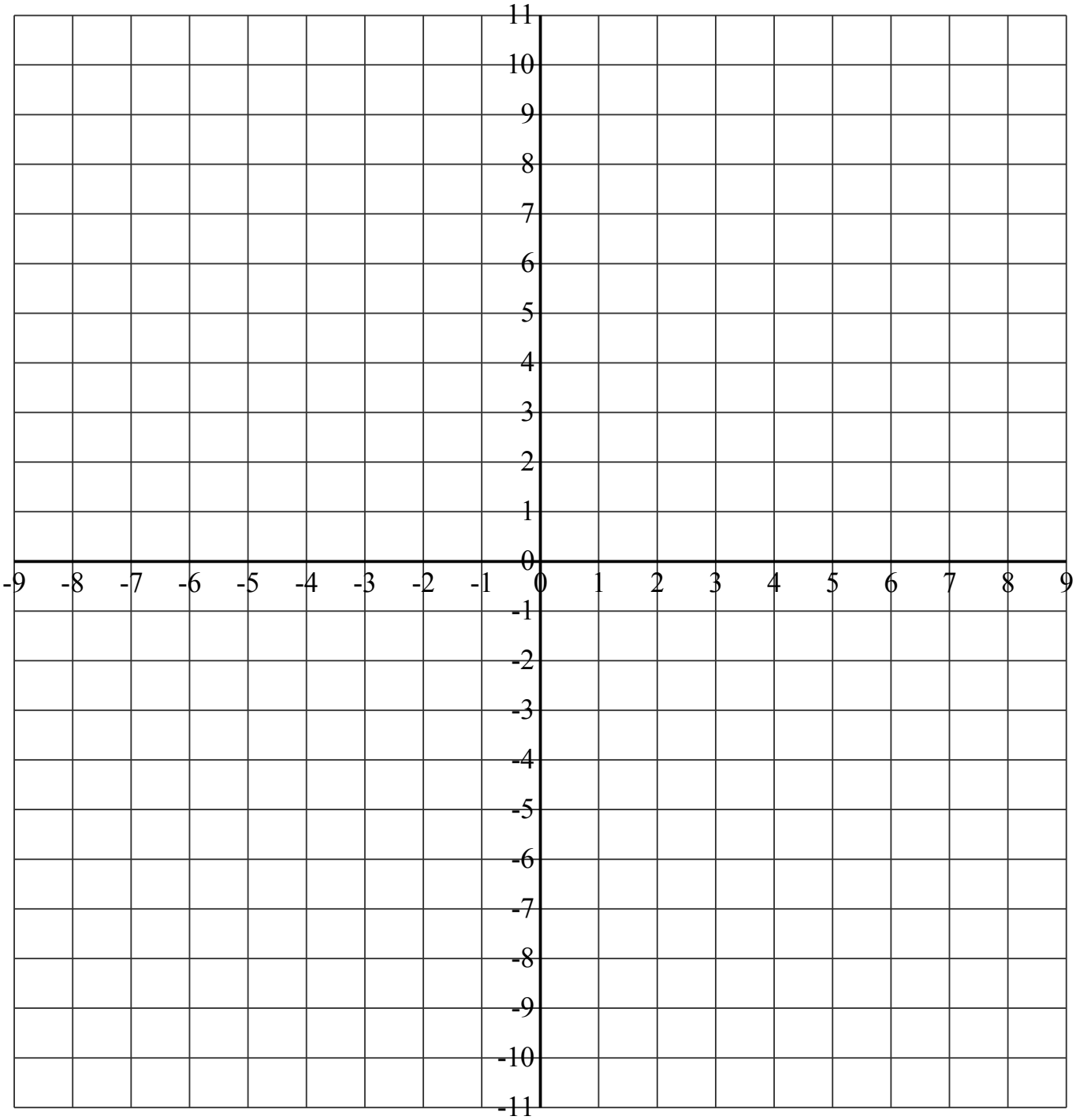

Represente los puntos de coordenadas siguientes.

(3, 6)	(-6, 6)	(3, 0)	(7, -9)	(-5, -10)	(-1, -9)	(5, -6)	(2, -3)
(4, 7)	(-8, 4)	(4, 2)	(5, -10)	(5, 2)	(7, -3)	(4, -4)	(-5, -8)

Dibujar Puntos de Coordenadas (E) Respuestas

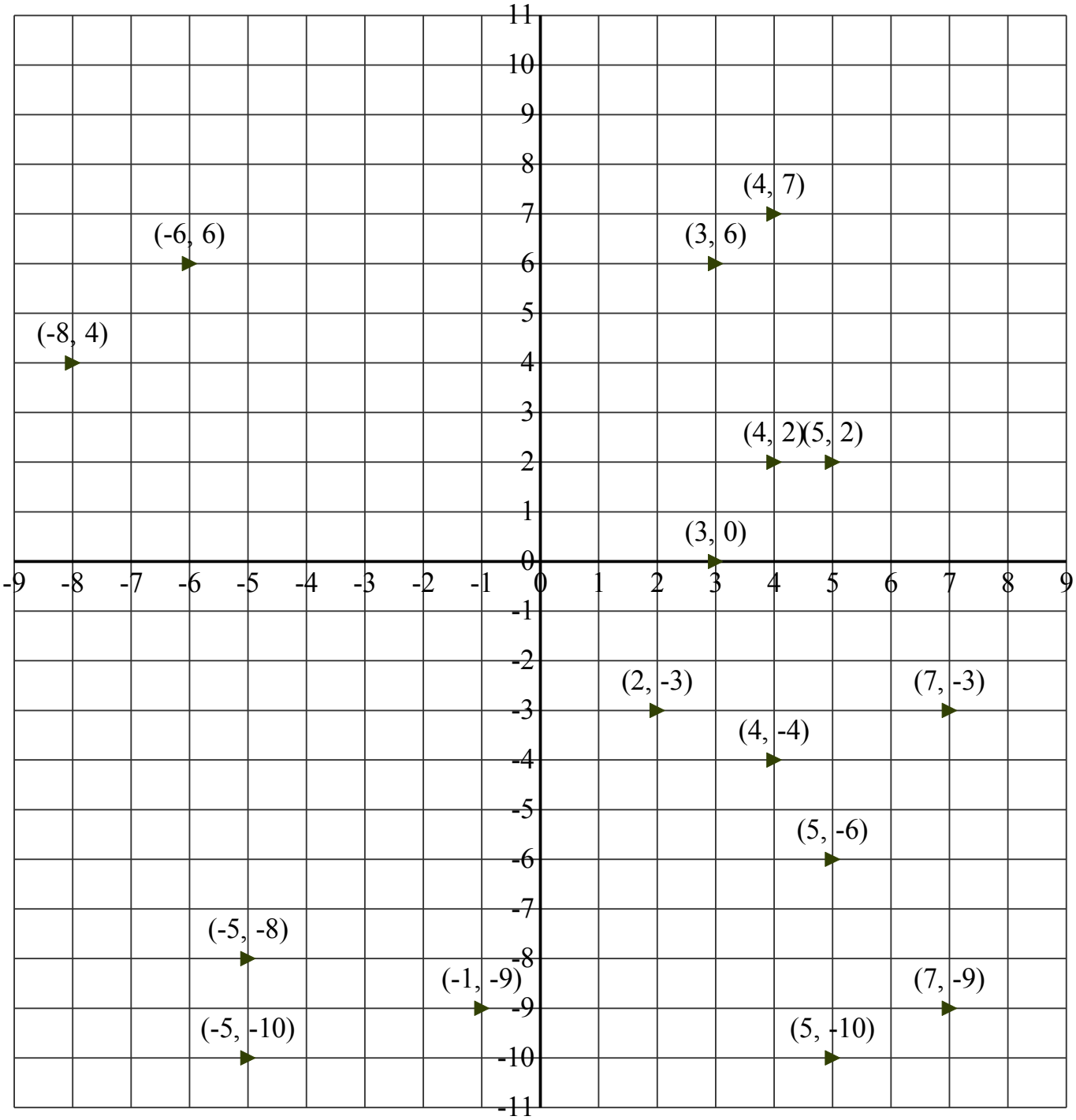

Represente los puntos de coordenadas siguientes.

(3, 6)	(-6, 6)	(3, 0)	(7, -9)	(-5, -10)	(-1, -9)	(5, -6)	(2, -3)
(4, 7)	(-8, 4)	(4, 2)	(5, -10)	(5, 2)	(7, -3)	(4, -4)	(-5, -8)

Dibujar Puntos de Coordenadas (F)

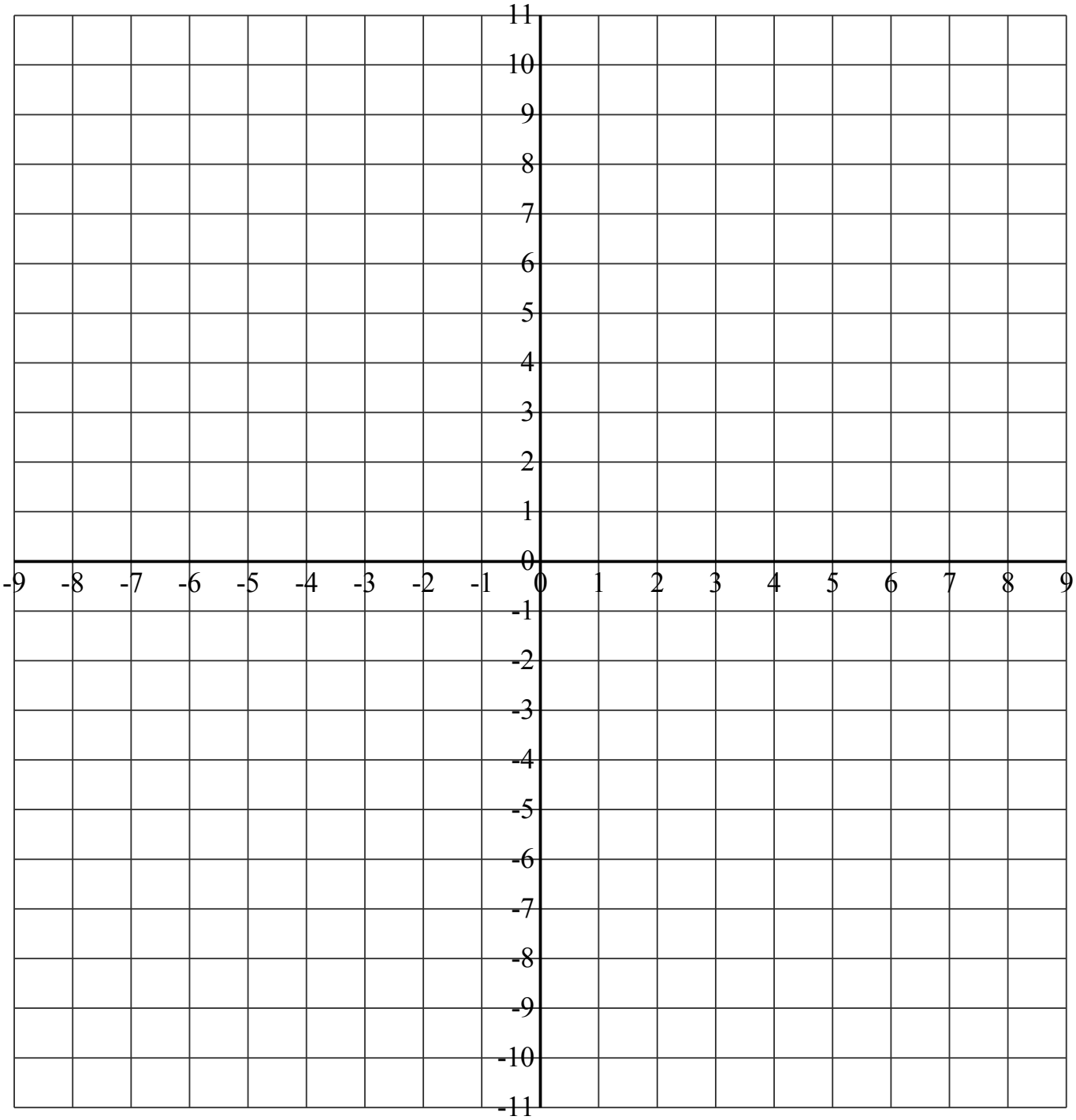

Represente los puntos de coordenadas siguientes.

(7, -2)	(2, -1)	(-2, -5)	(-8, 5)	(-1, -2)	(2, -4)	(-8, 9)	(-6, -3)
(-4, -1)	(-2, 0)	(-3, 10)	(6, -1)	(3, 6)	(-4, 6)	(-7, -2)	(-3, -2)

Dibujar Puntos de Coordenadas (F) Respuestas

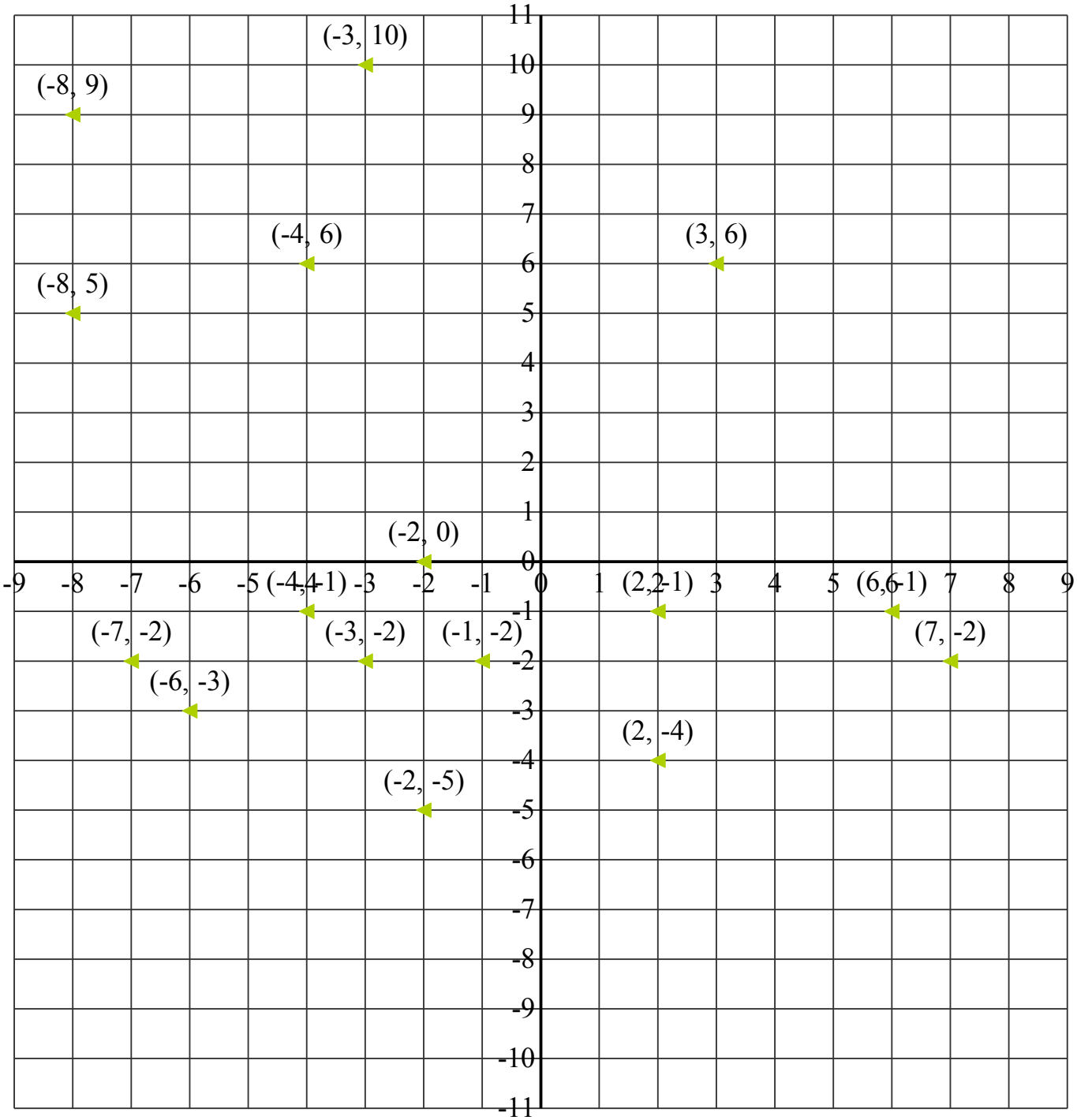

Represente los puntos de coordenadas siguientes.

(7, -2)	(2, -1)	(-2, -5)	(-8, 5)	(-1, -2)	(2, -4)	(-8, 9)	(-6, -3)
(-4, -1)	(-2, 0)	(-3, 10)	(6, -1)	(3, 6)	(-4, 6)	(-7, -2)	(-3, -2)

Dibujar Puntos de Coordenadas (G)

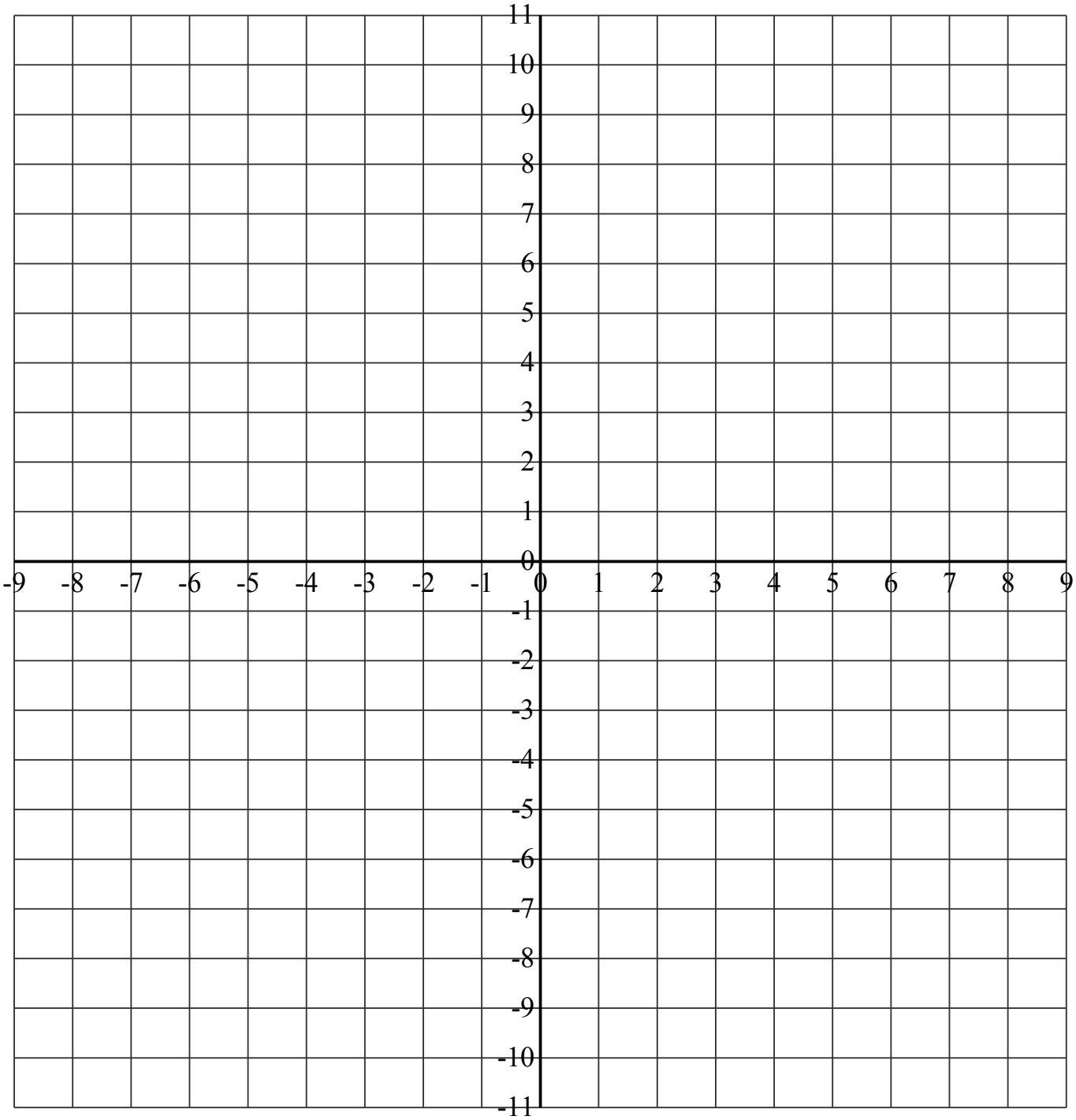

Represente los puntos de coordenadas siguientes.

(2, -3)	(-2, -1)	(8, 5)	(2, 4)	(4, -9)	(6, -5)	(-1, -4)	(4, 6)
(7, 9)	(5, -7)	(-4, 1)	(2, 0)	(0, 5)	(4, 3)	(-1, 4)	(3, 7)

Dibujar Puntos de Coordenadas (G) Respuestas

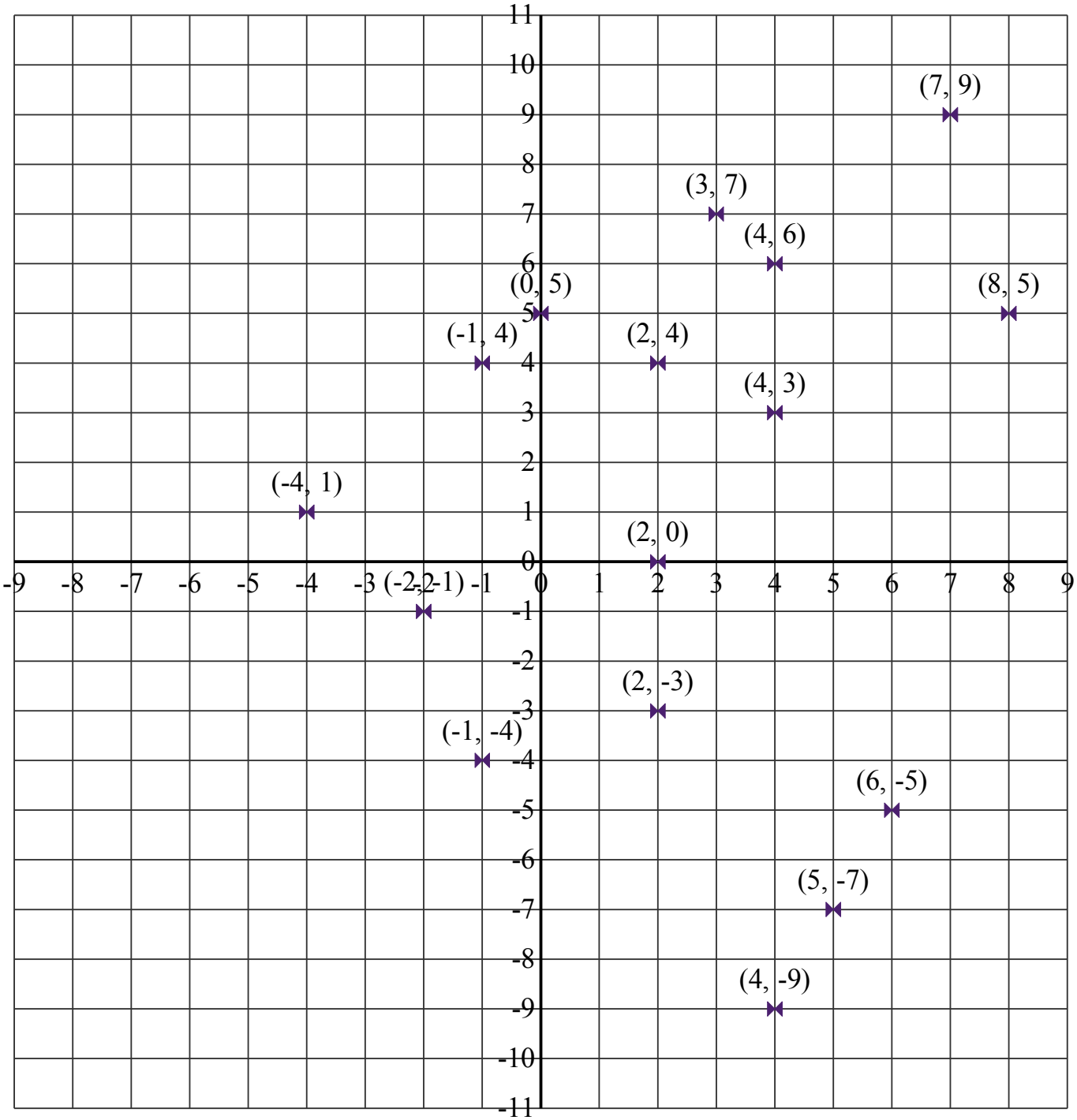

Represente los puntos de coordenadas siguientes.

(2, -3)	(-2, -1)	(8, 5)	(2, 4)	(4, -9)	(6, -5)	(-1, -4)	(4, 6)
(7, 9)	(5, -7)	(-4, 1)	(2, 0)	(0, 5)	(4, 3)	(-1, 4)	(3, 7)

Dibujar Puntos de Coordenadas (H)

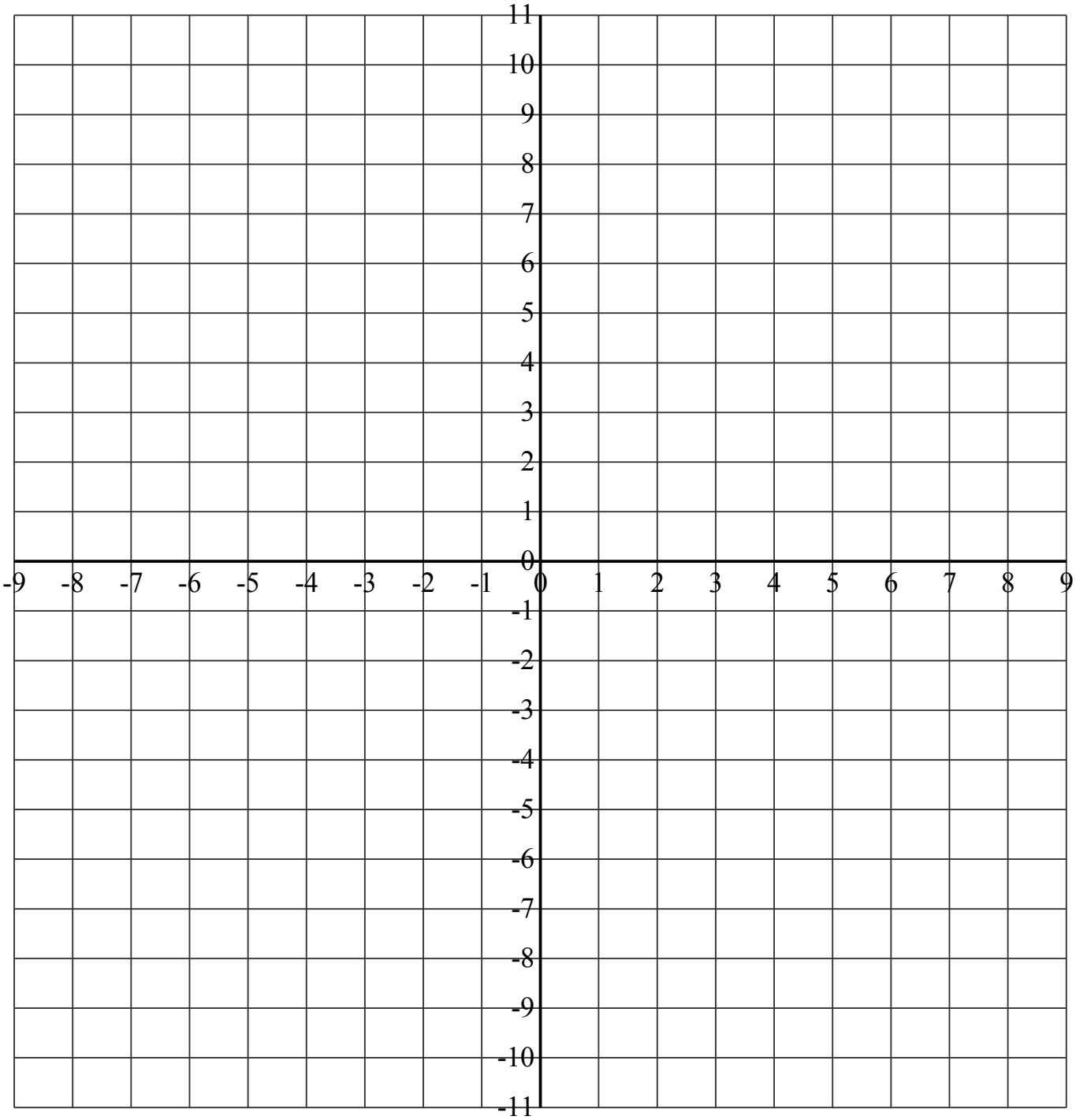

Represente los puntos de coordenadas siguientes.

(7, -6)	(0, 6)	(-7, 4)	(-5, 3)	(0, -6)	(4, 1)	(7, 9)	(5, -2)
(8, -4)	(1, 0)	(2, 0)	(8, 3)	(-2, -6)	(-8, 3)	(-6, -9)	(-8, 9)

Dibujar Puntos de Coordenadas (H) Respuestas

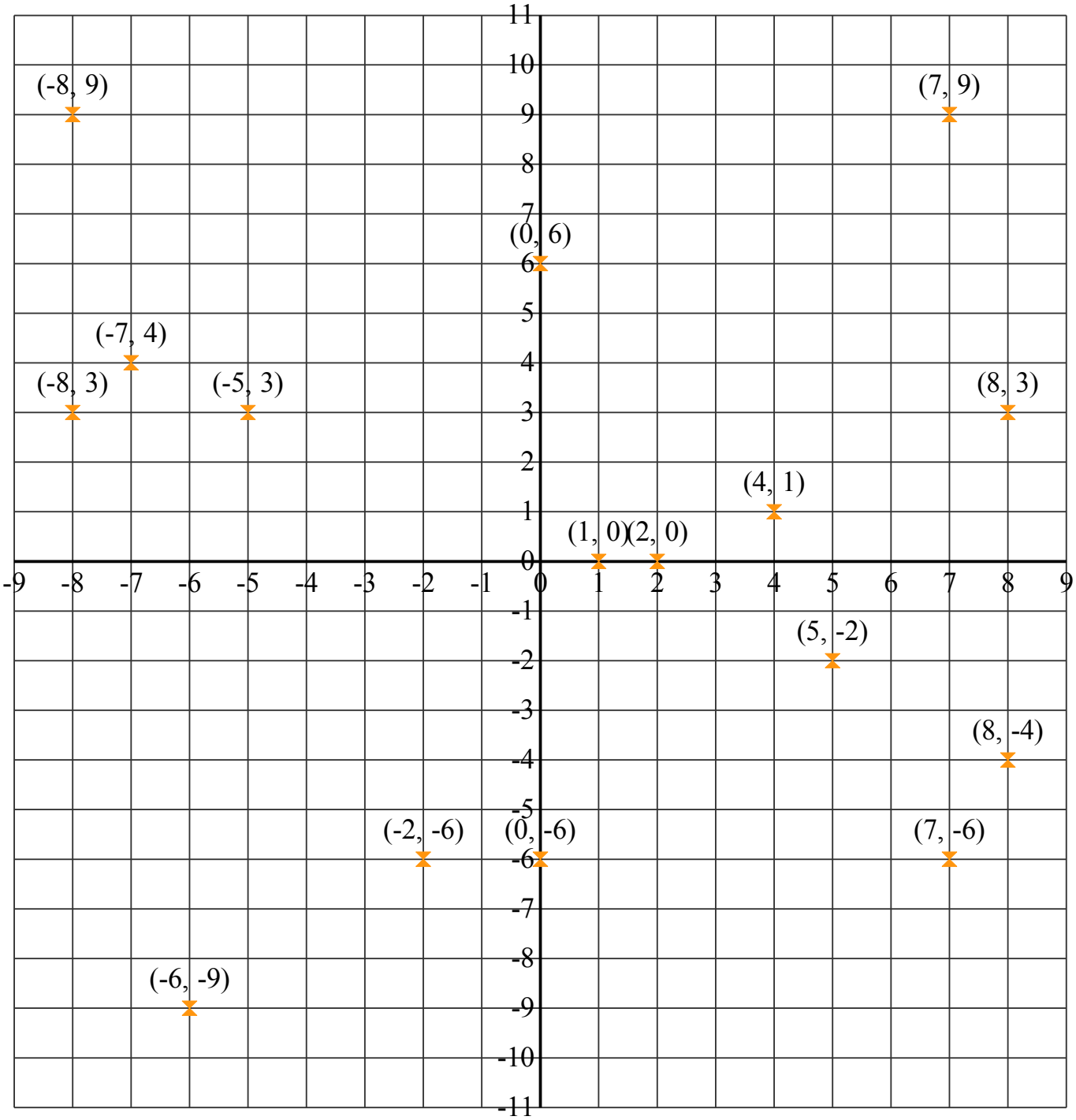

Represente los puntos de coordenadas siguientes.

(7, -6)	(0, 6)	(-7, 4)	(-5, 3)	(0, -6)	(4, 1)	(7, 9)	(5, -2)
(8, -4)	(1, 0)	(2, 0)	(8, 3)	(-2, -6)	(-8, 3)	(-6, -9)	(-8, 9)

Dibujar Puntos de Coordenadas (I)

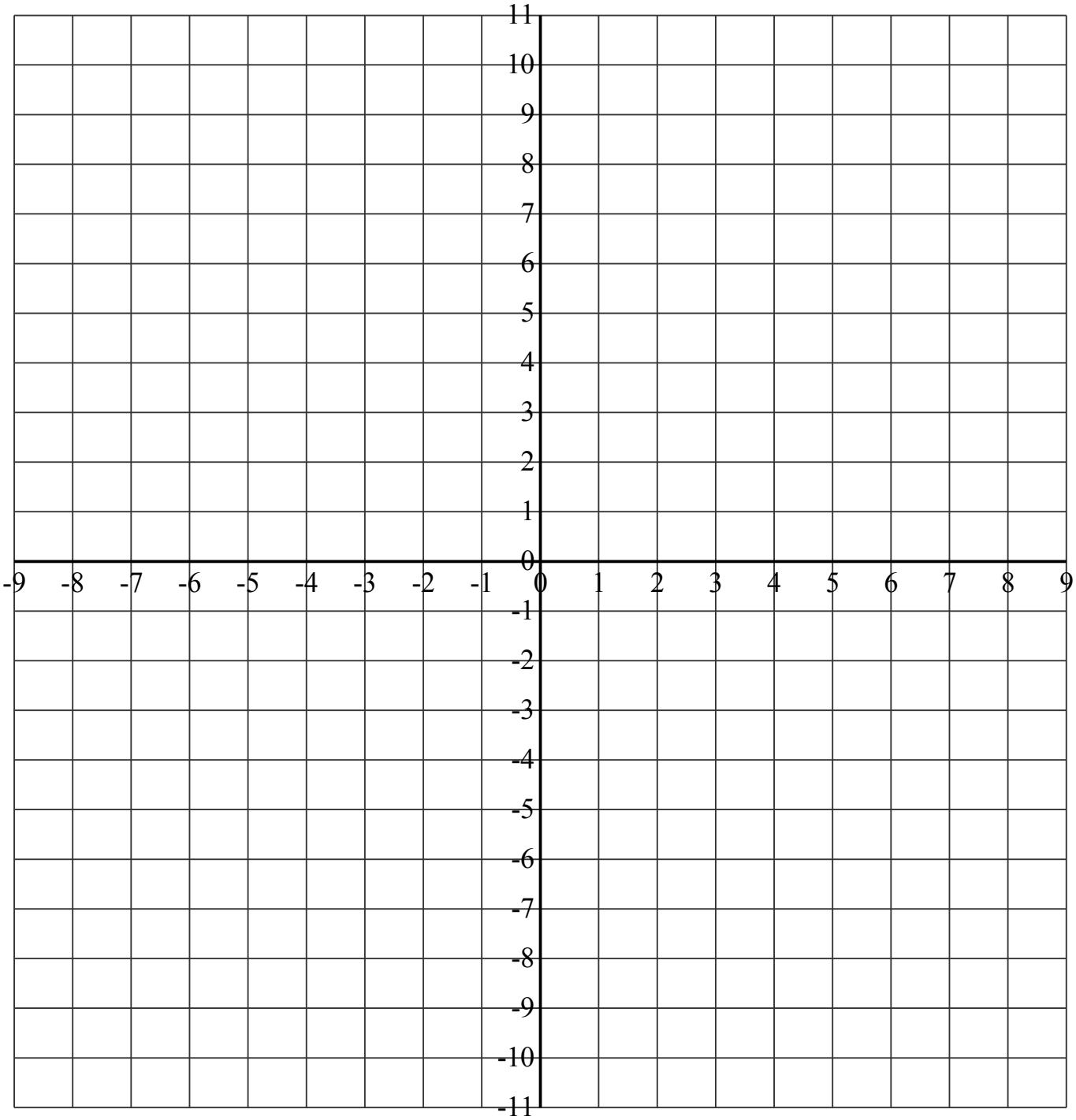

Represente los puntos de coordenadas siguientes.

(8, -2)	(5, 9)	(0, -7)	(6, 3)	(7, 10)	(7, 4)	(2, -8)	(-4, 8)
(-3, -4)	(0, 6)	(-8, 0)	(-4, 5)	(-1, -2)	(-2, -6)	(3, -9)	(-4, -4)

Dibujar Puntos de Coordenadas (I) Respuestas

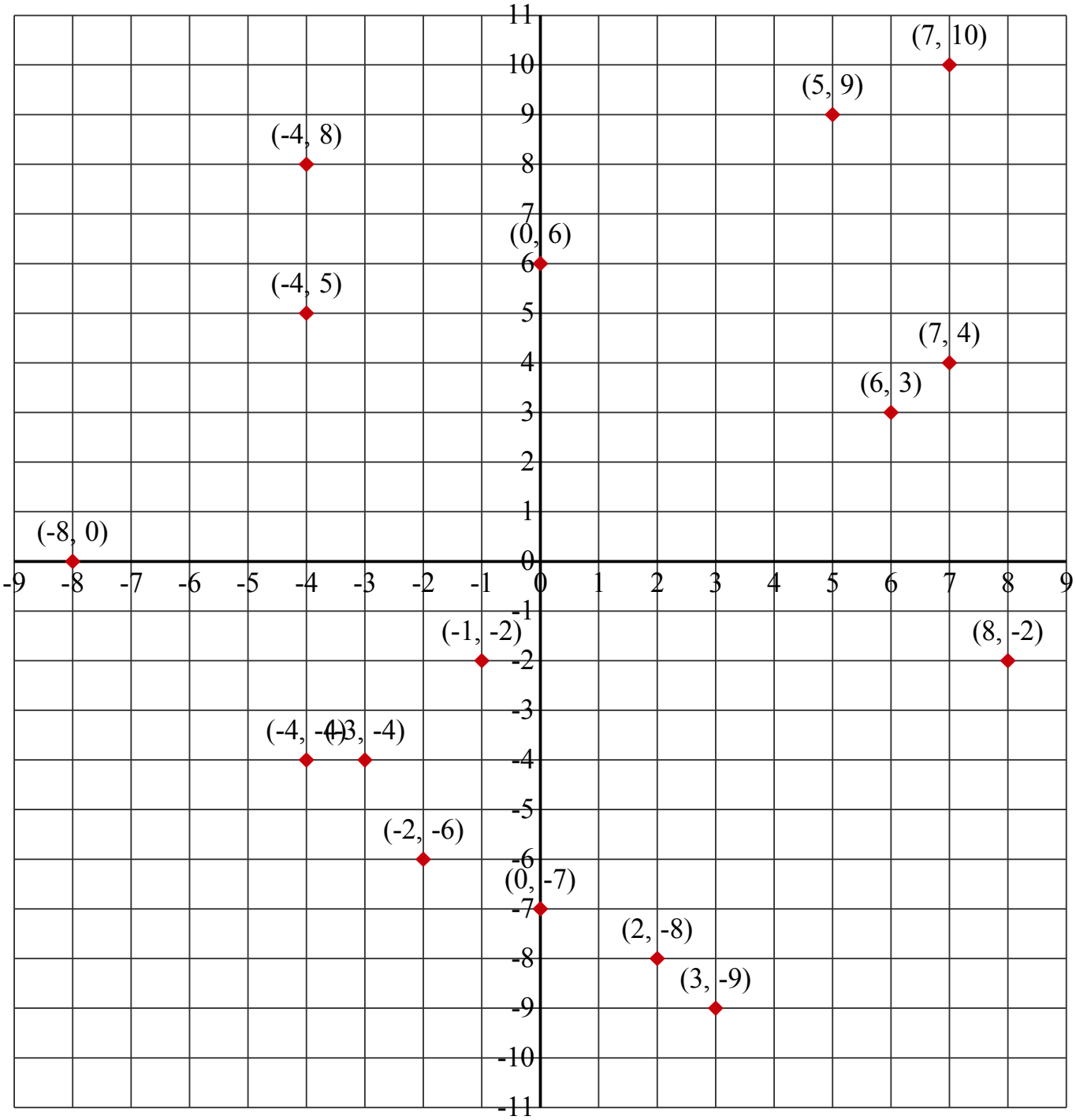

Represente los puntos de coordenadas siguientes.

(8, -2)	(5, 9)	(0, -7)	(6, 3)	(7, 10)	(7, 4)	(2, -8)	(-4, 8)
(-3, -4)	(0, 6)	(-8, 0)	(-4, 5)	(-1, -2)	(-2, -6)	(3, -9)	(-4, -4)

Dibujar Puntos de Coordenadas (J)

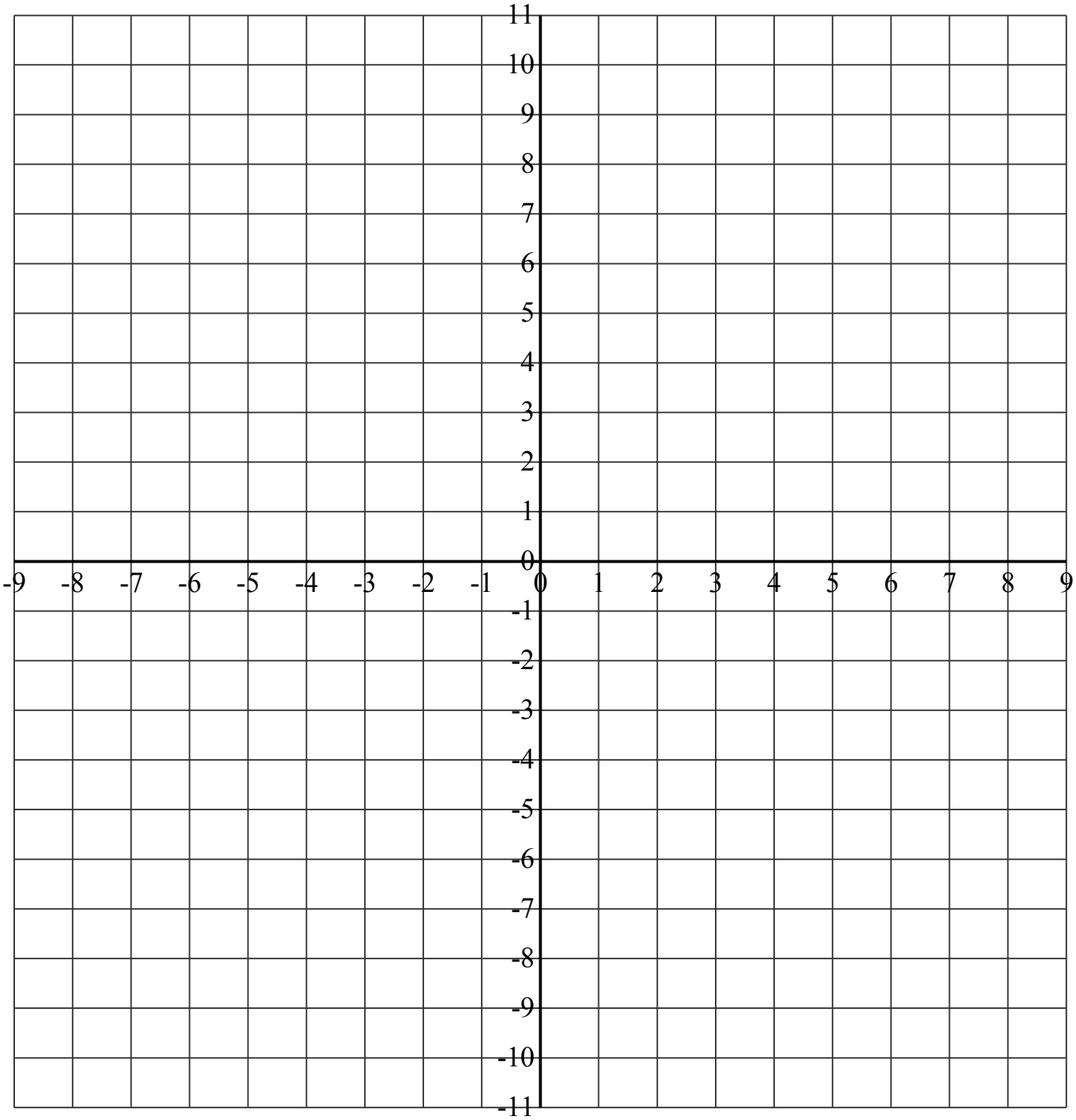

Represente los puntos de coordenadas siguientes.

(-4, 1)	(4, -6)	(4, 9)	(4, -4)	(-4, 6)	(1, -7)	(2, 5)	(-7, -3)
(-6, 0)	(2, 4)	(7, -9)	(1, -5)	(5, 7)	(-2, -4)	(0, -8)	(-6, -2)

Dibujar Puntos de Coordenadas (J) Respuestas

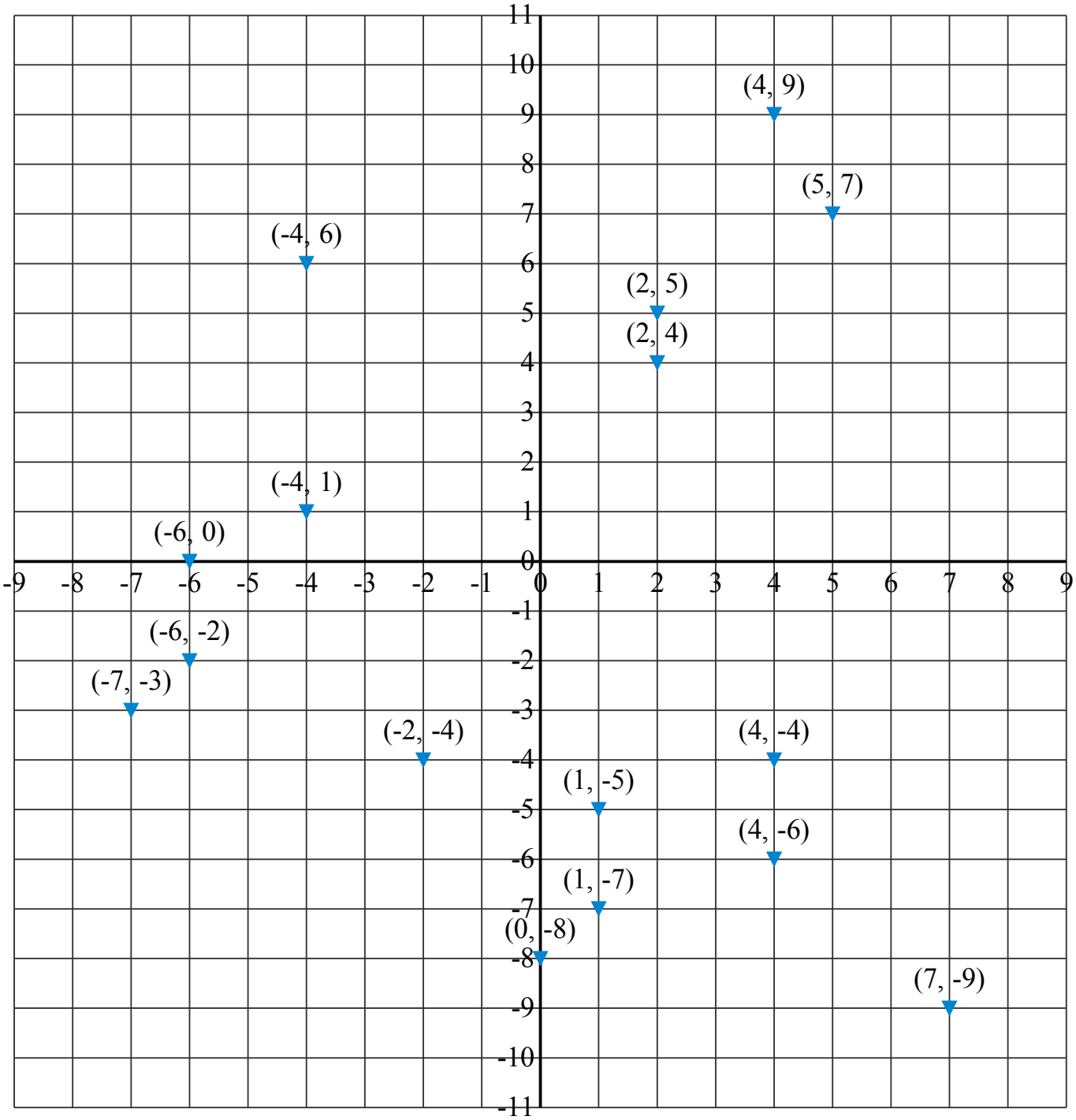

Represente los puntos de coordenadas siguientes.

(-4, 1)	(4, -6)	(4, 9)	(4, -4)	(-4, 6)	(1, -7)	(2, 5)	(-7, -3)
(-6, 0)	(2, 4)	(7, -9)	(1, -5)	(5, 7)	(-2, -4)	(0, -8)	(-6, -2)