Dibujar Puntos de Coordenadas (A)

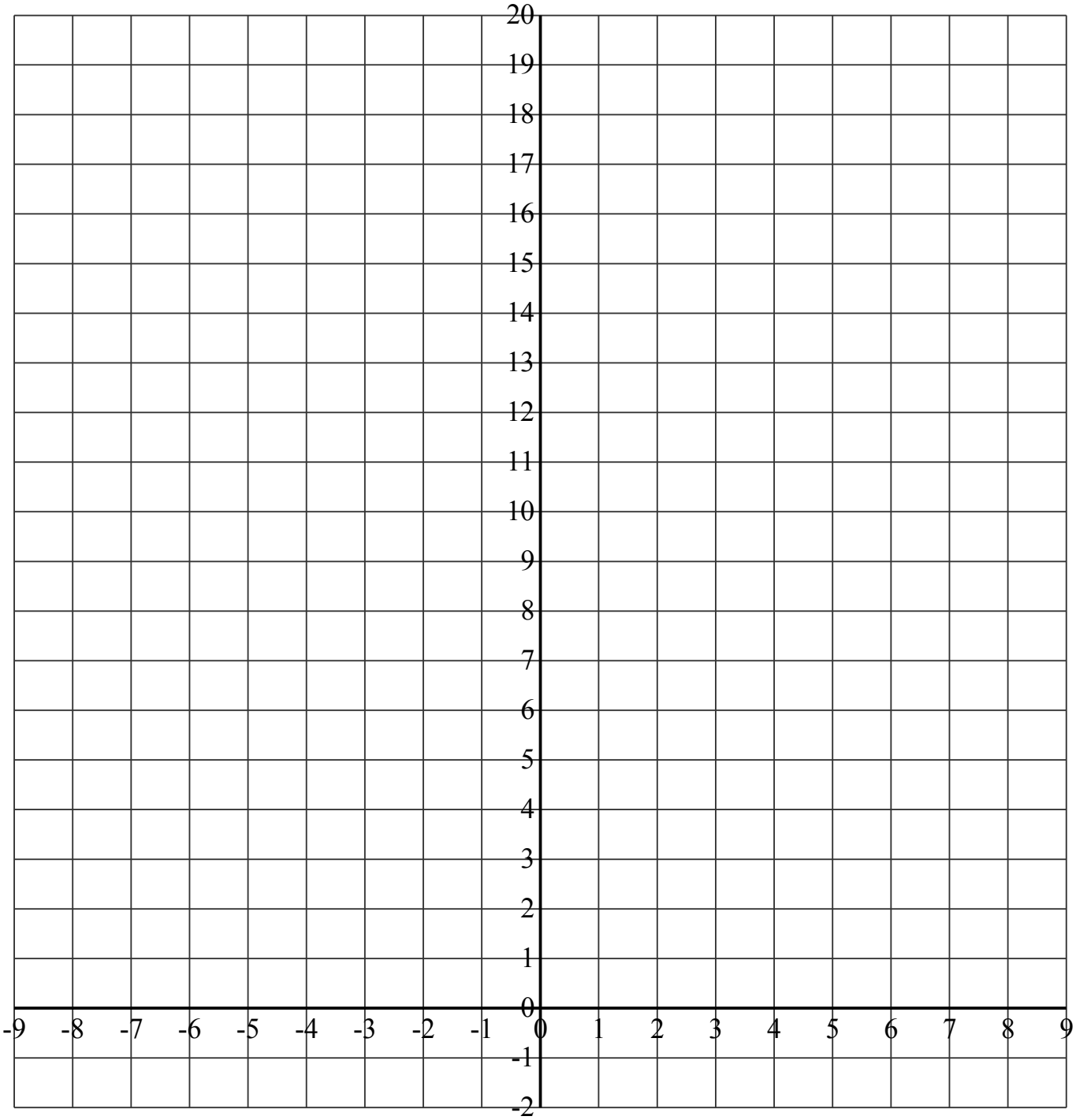

Represente los puntos de coordenadas que siguen.

(-8, 1)	(-1, 4)	(-1, 16)	(-1, 10)	(-4, 17)	(-5, 5)	(6, 12)	(-7, 18)
(3, 14)	(5, 3)	(1, 1)	(-4, 11)	(-5, 11)	(1, 3)	(5, 13)	(4, 3)

Dibujar Puntos de Coordenadas (A) Respuestas

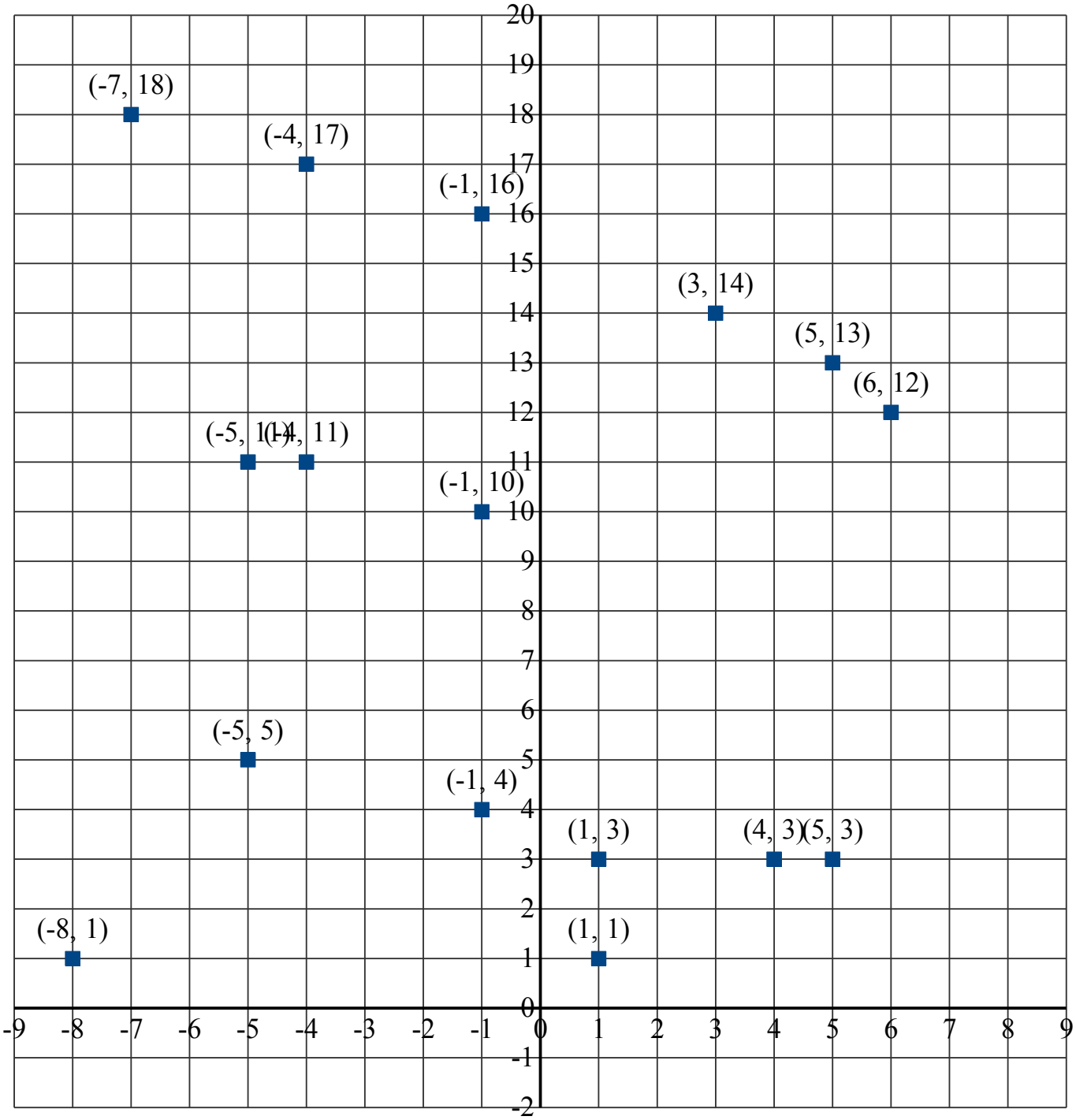

Represente los puntos de coordenadas que siguen.

(-8, 1)	(-1, 4)	(-1, 16)	(-1, 10)	(-4, 17)	(-5, 5)	(6, 12)	(-7, 18)
(3, 14)	(5, 3)	(1, 1)	(-4, 11)	(-5, 11)	(1, 3)	(5, 13)	(4, 3)

Dibujar Puntos de Coordenadas (B)

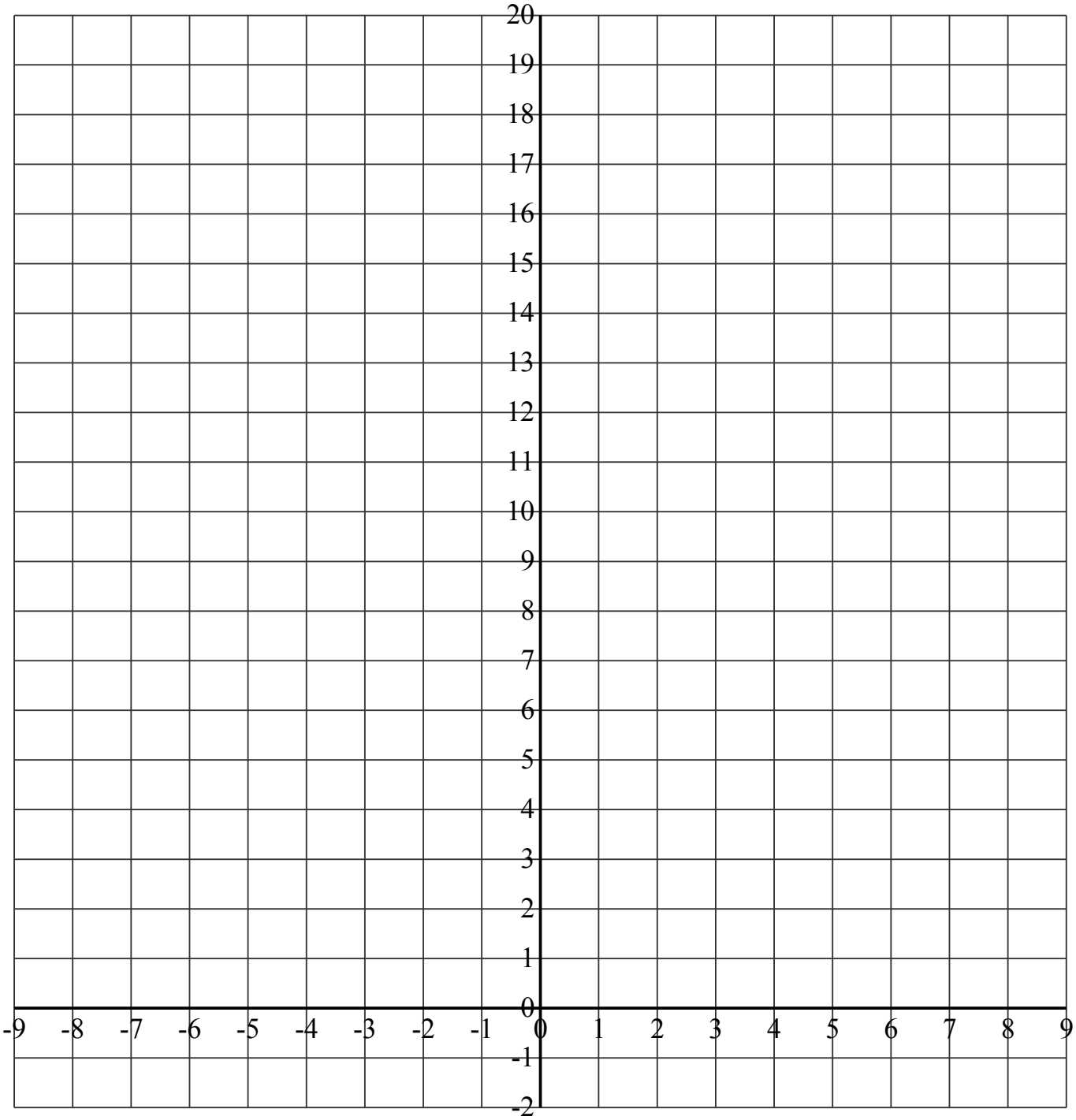

Represente los puntos de coordenadas que siguen.

(-5, 16)	(1, 17)	(-7, 6)	(5, 7)	(4, 15)	(0, 14)	(-1, 0)	(3, 19)
(3, 18)	(-1, 8)	(-2, 16)	(-4, 10)	(0, 19)	(0, 0)	(7, 6)	(7, 17)

Dibujar Puntos de Coordenadas (B) Respuestas

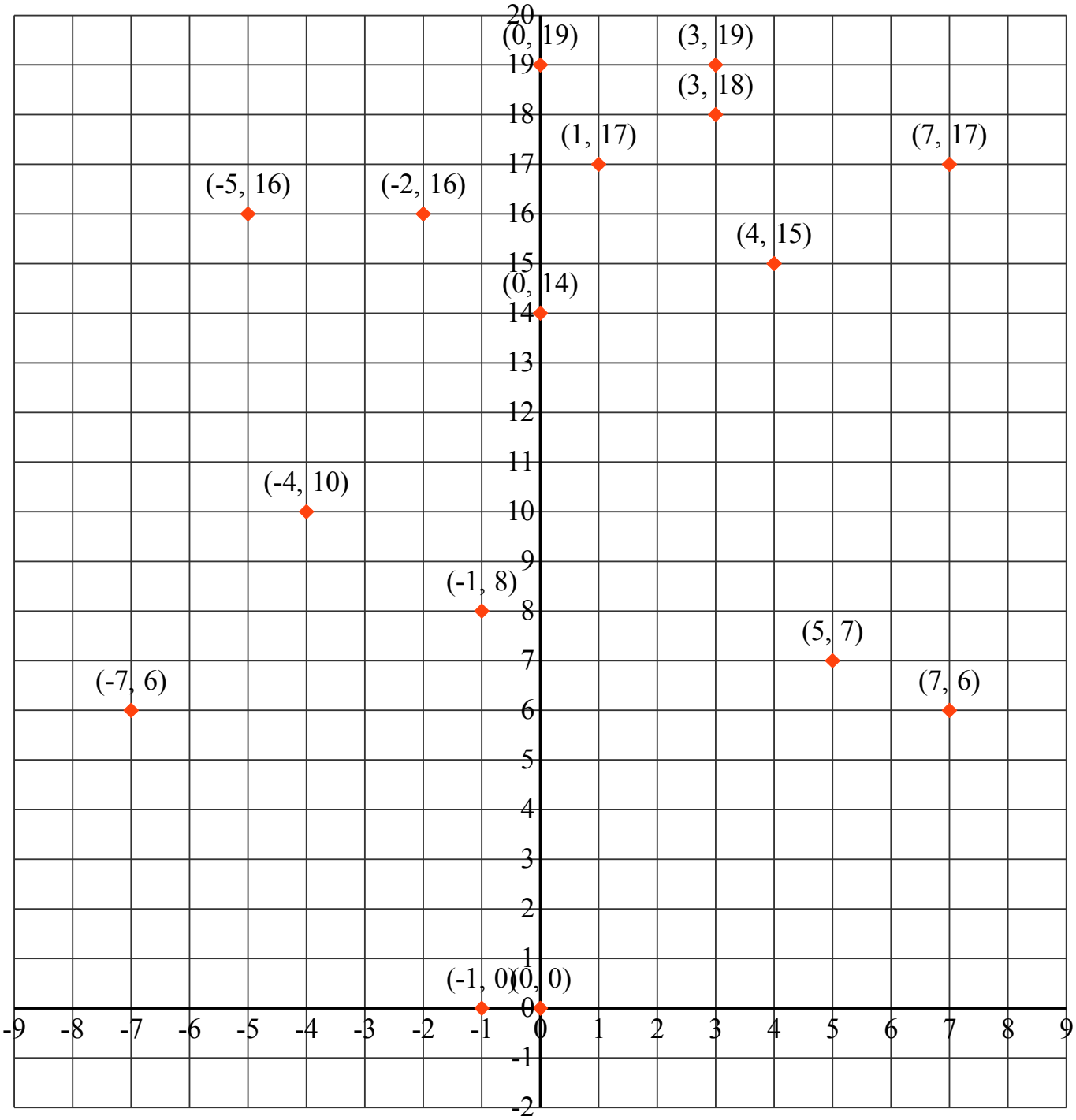

Represente los puntos de coordenadas que siguen.

(-5, 16)	(1, 17)	(-7, 6)	(5, 7)	(4, 15)	(0, 14)	(-1, 0)	(3, 19)
(3, 18)	(-1, 8)	(-2, 16)	(-4, 10)	(0, 19)	(0, 0)	(7, 6)	(7, 17)

Dibujar Puntos de Coordenadas (C)

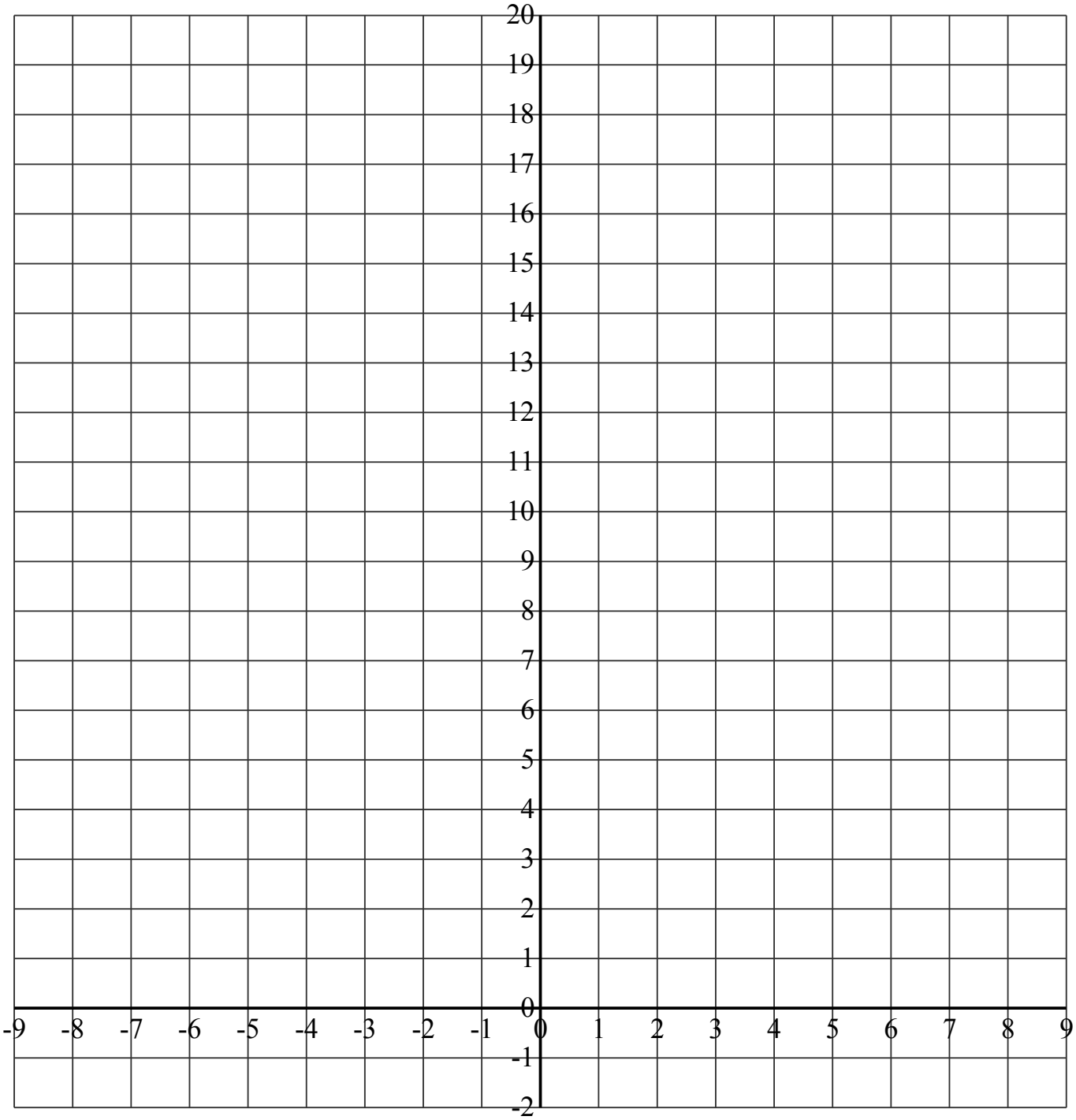

Represente los puntos de coordenadas que siguen.

(7, 13)	(4, 7)	(-1, 11)	(6, 3)	(-8, 12)	(-2, 6)	(-7, 5)	(-6, 7)
(0, 14)	(-1, 13)	(-7, 8)	(4, 13)	(0, 6)	(7, 12)	(6, 19)	(-8, 15)

Dibujar Puntos de Coordenadas (C) Respuestas

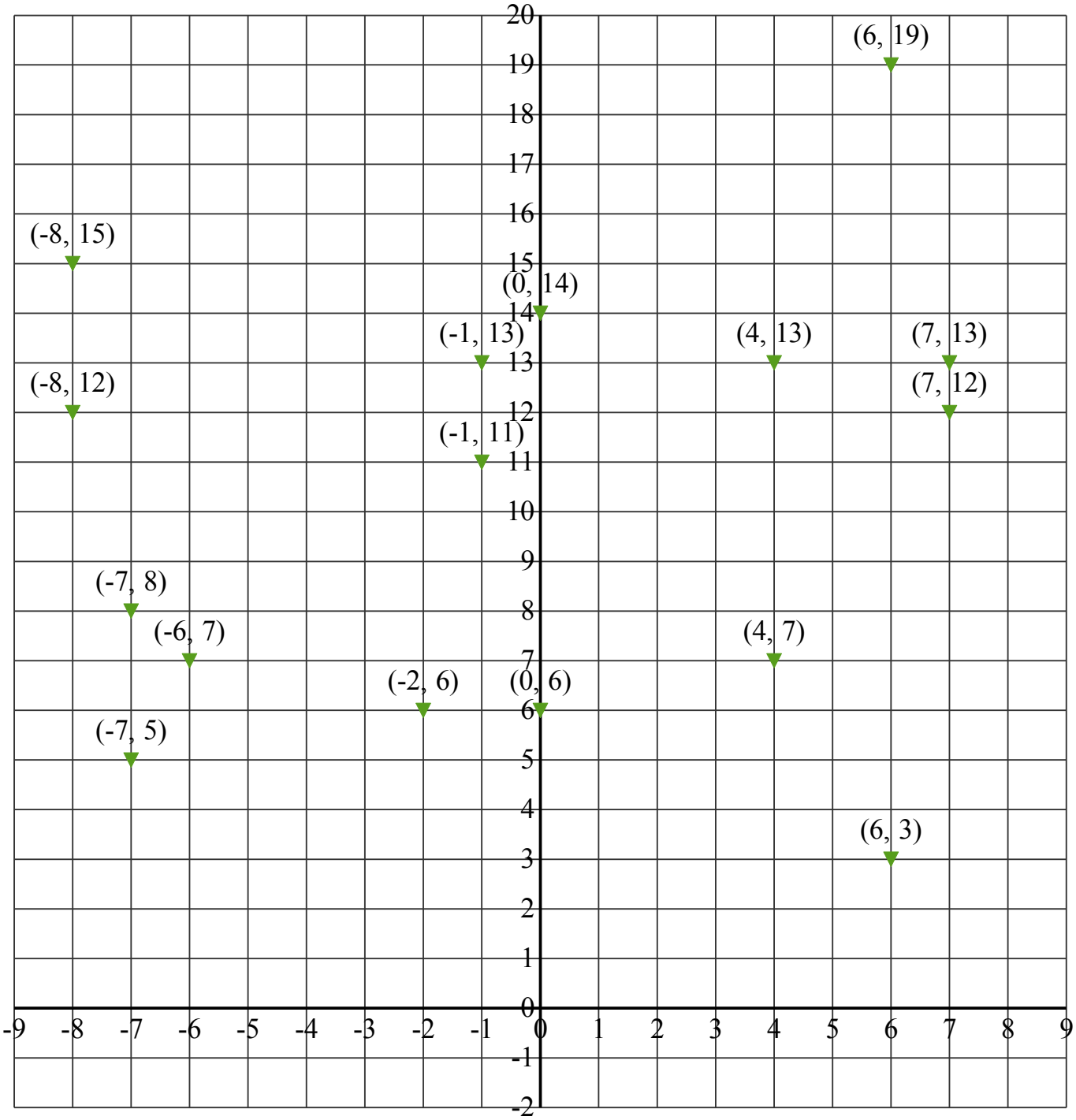

Represente los puntos de coordenadas que siguen.

(7, 13)	(4, 7)	(-1, 11)	(6, 3)	(-8, 12)	(-2, 6)	(-7, 5)	(-6, 7)
(0, 14)	(-1, 13)	(-7, 8)	(4, 13)	(0, 6)	(7, 12)	(6, 19)	(-8, 15)

Dibujar Puntos de Coordenadas (D)

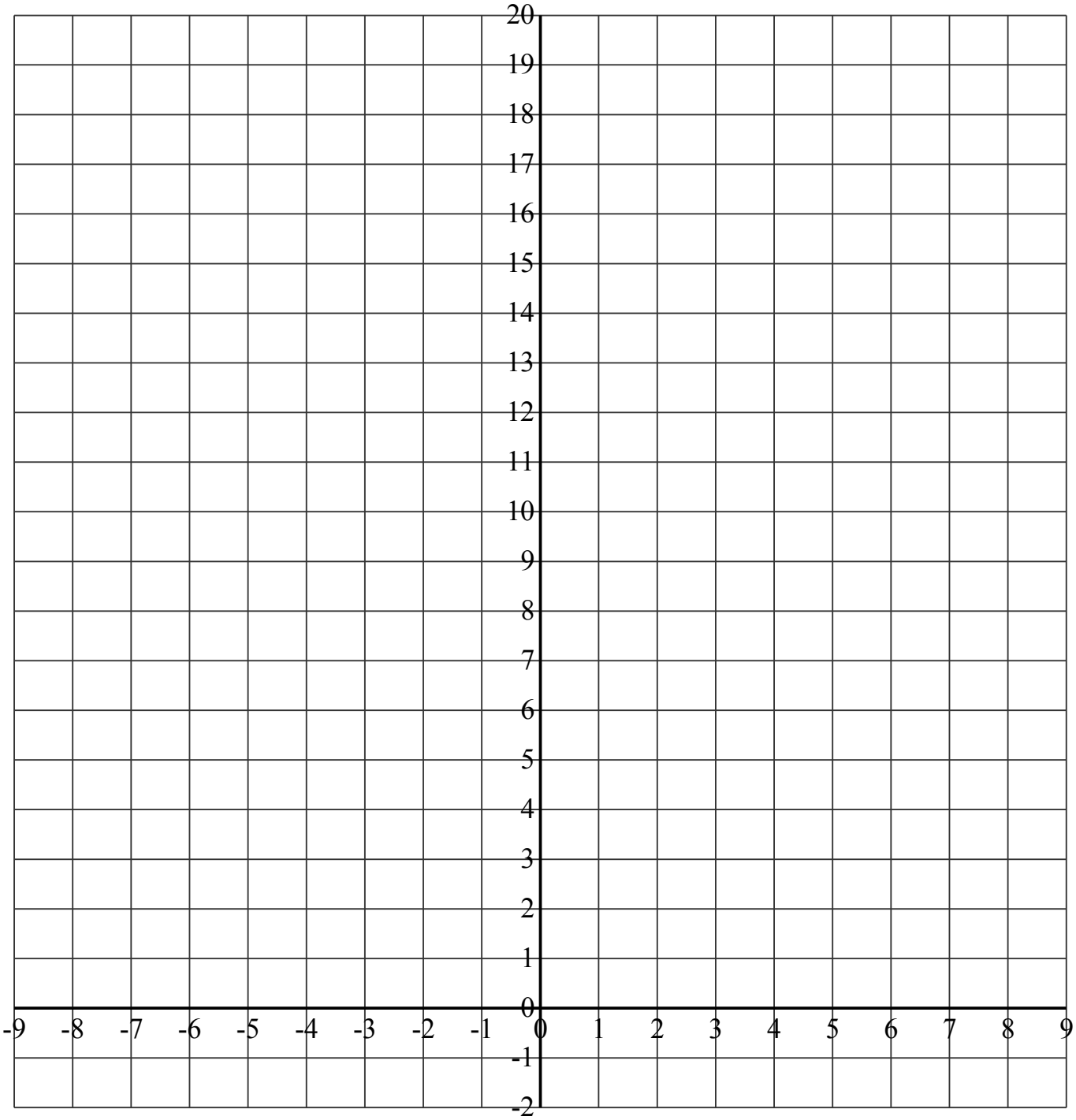

Represente los puntos de coordenadas que siguen.

(8, 7)	(-3, 11)	(-1, 4)	(6, 8)	(-7, 3)	(0, 18)	(7, 9)	(7, 4)
(-6, 19)	(-4, 4)	(7, 16)	(5, 18)	(3, 8)	(0, 2)	(-7, 18)	(3, 5)

Dibujar Puntos de Coordenadas (D) Respuestas

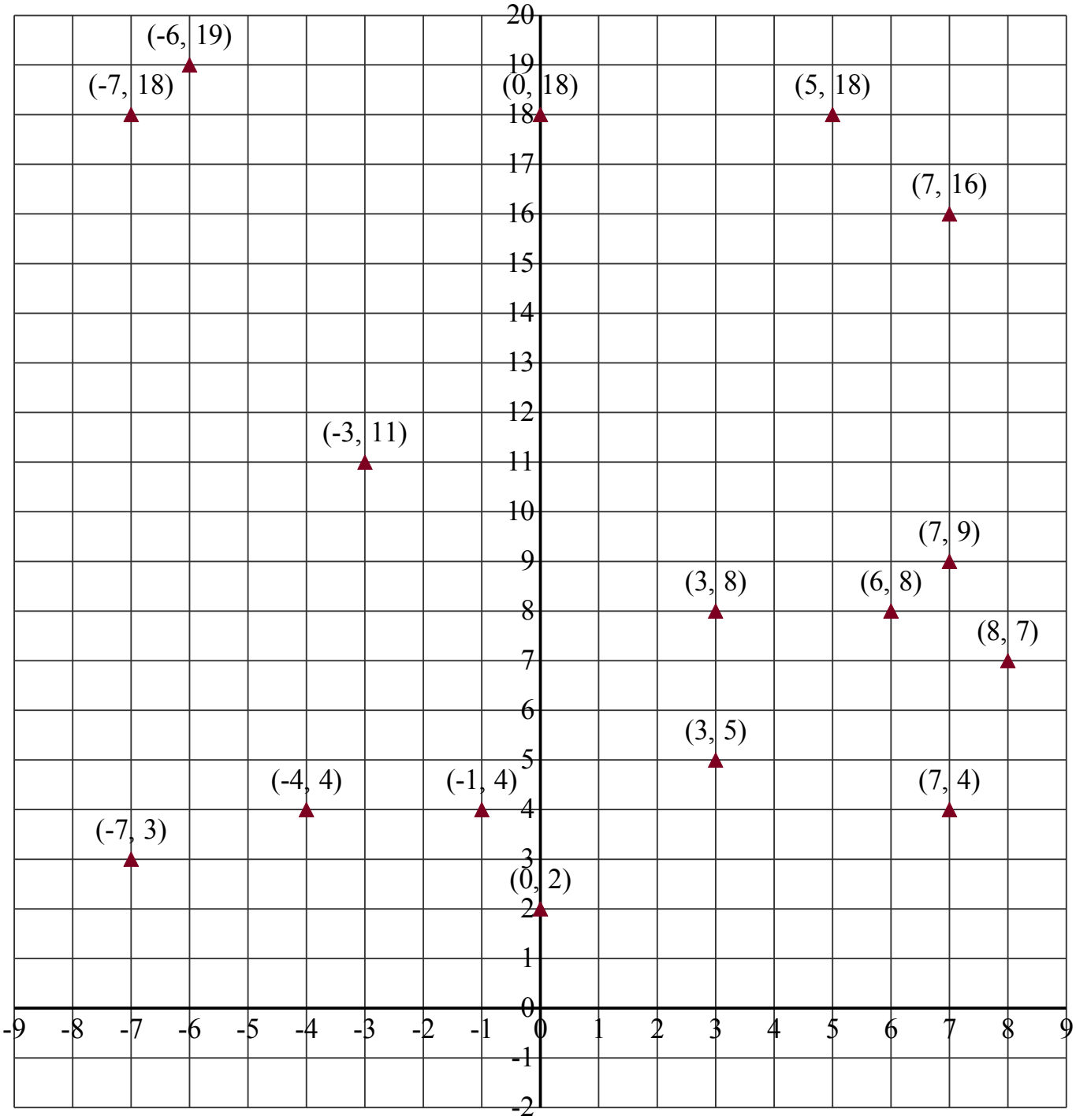

Represente los puntos de coordenadas que siguen.

(8, 7)	(-3, 11)	(-1, 4)	(6, 8)	(-7, 3)	(0, 18)	(7, 9)	(7, 4)
(-6, 19)	(-4, 4)	(7, 16)	(5, 18)	(3, 8)	(0, 2)	(-7, 18)	(3, 5)

Dibujar Puntos de Coordenadas (E)

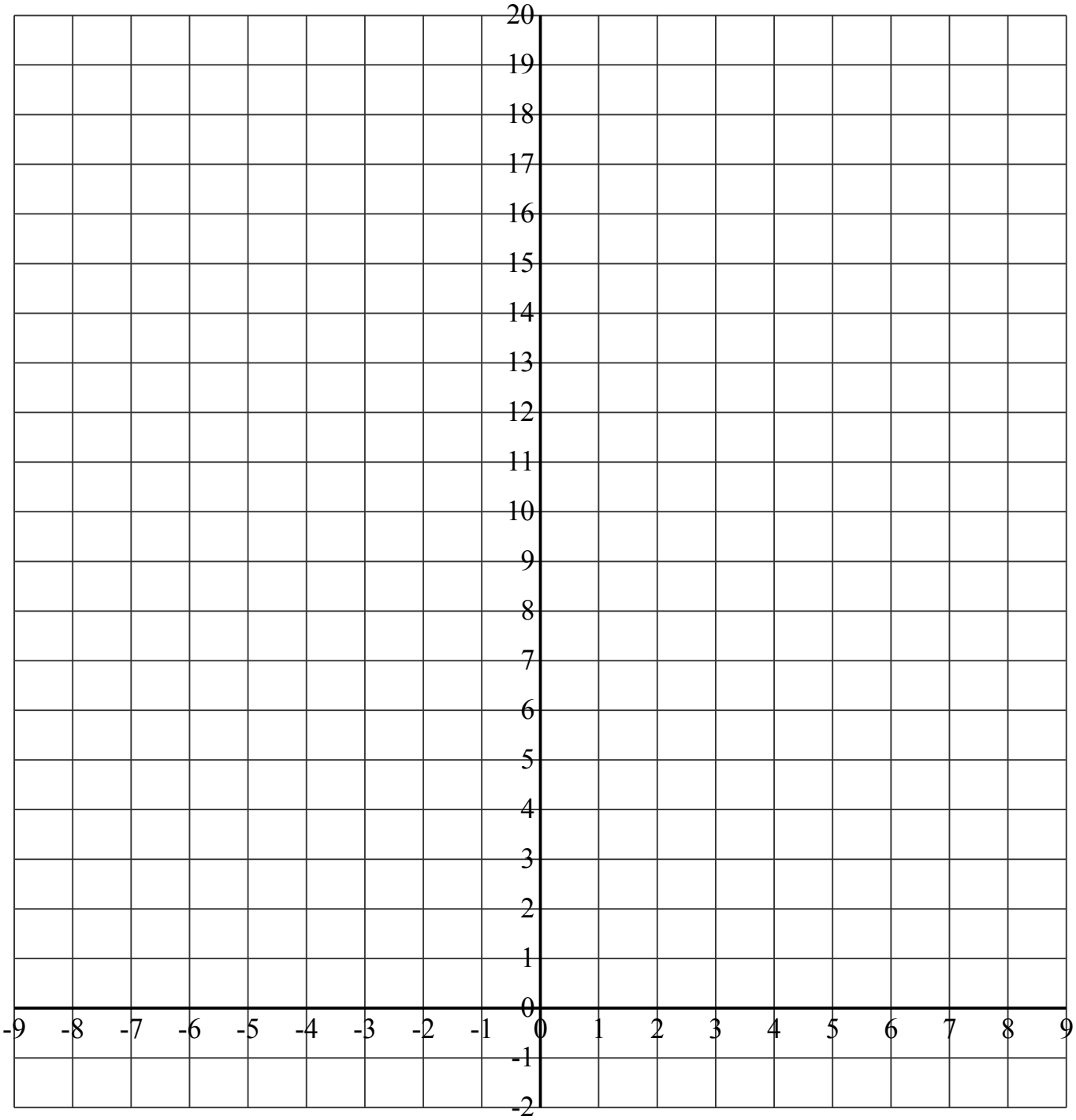

Represente los puntos de coordenadas que siguen.

(-6, 13)	(-2, 2)	(8, 6)	(1, 9)	(0, 14)	(8, 16)	(8, 7)	(-4, 12)
(0, 7)	(6, 11)	(8, 19)	(5, 4)	(-2, 0)	(-7, 0)	(-2, 6)	(-3, 12)

Dibujar Puntos de Coordenadas (E) Respuestas

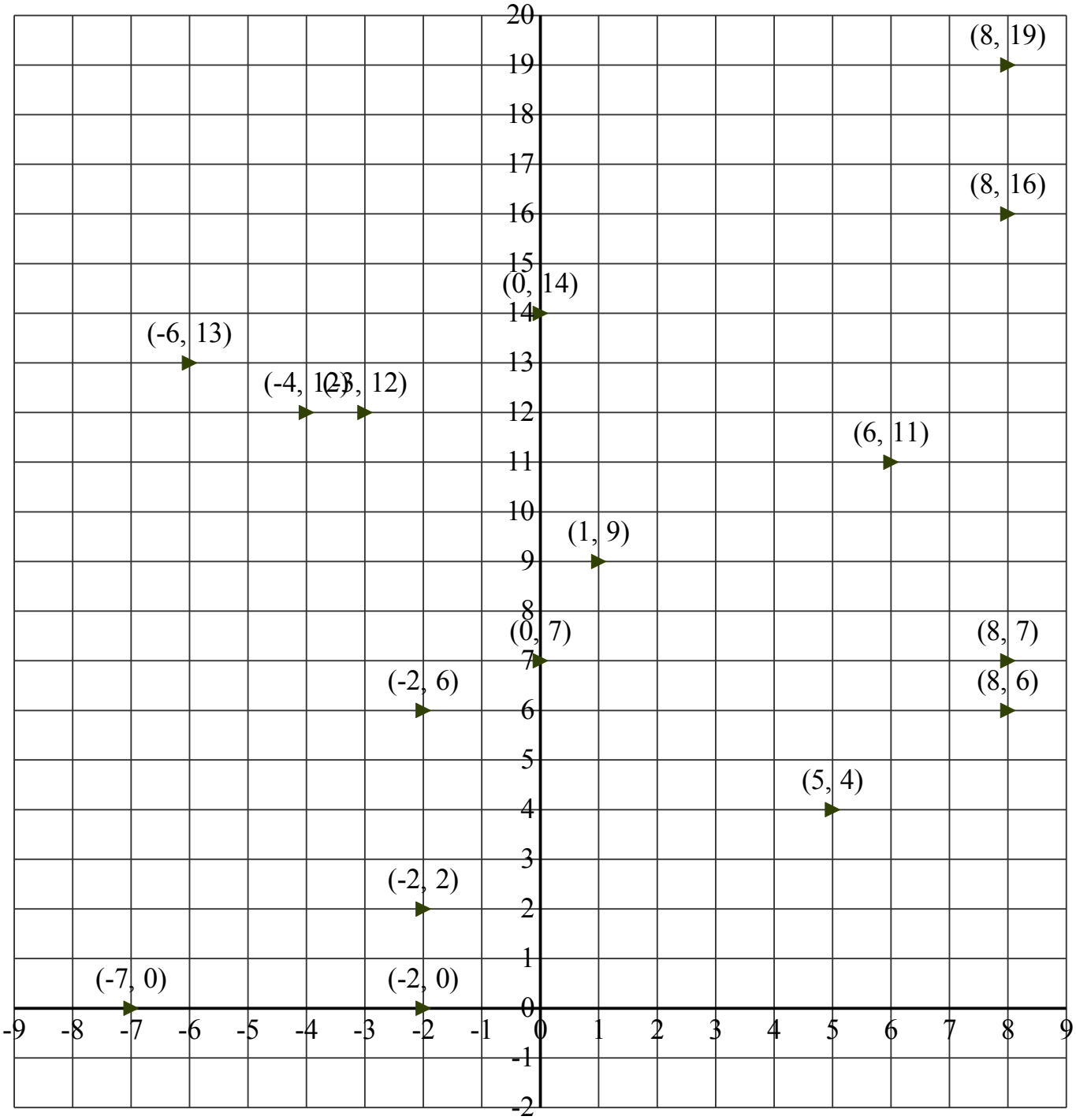

Represente los puntos de coordenadas que siguen.

(-6, 13)	(-2, 2)	(8, 6)	(1, 9)	(0, 14)	(8, 16)	(8, 7)	(-4, 12)
(0, 7)	(6, 11)	(8, 19)	(5, 4)	(-2, 0)	(-7, 0)	(-2, 6)	(-3, 12)

Dibujar Puntos de Coordenadas (F)

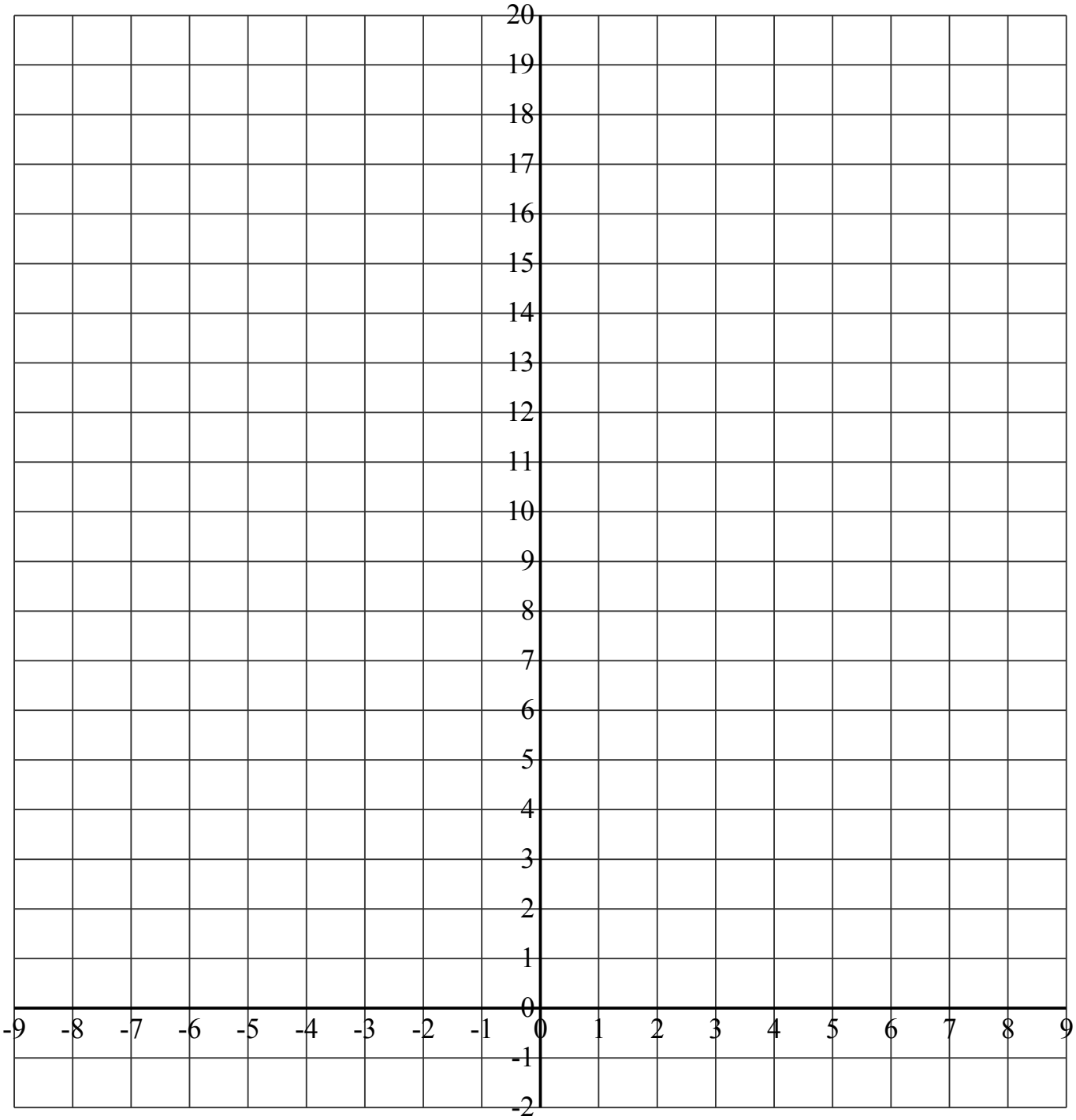

Represente los puntos de coordenadas que siguen.

(6, 18)	(2, 1)	(7, 7)	(8, 17)	(-4, 10)	(-2, 6)	(4, 10)	(5, 7)
(1, 18)	(2, 6)	(-6, 9)	(2, 0)	(-7, 1)	(8, 5)	(-2, 2)	(-7, 16)

Dibujar Puntos de Coordenadas (F) Respuestas

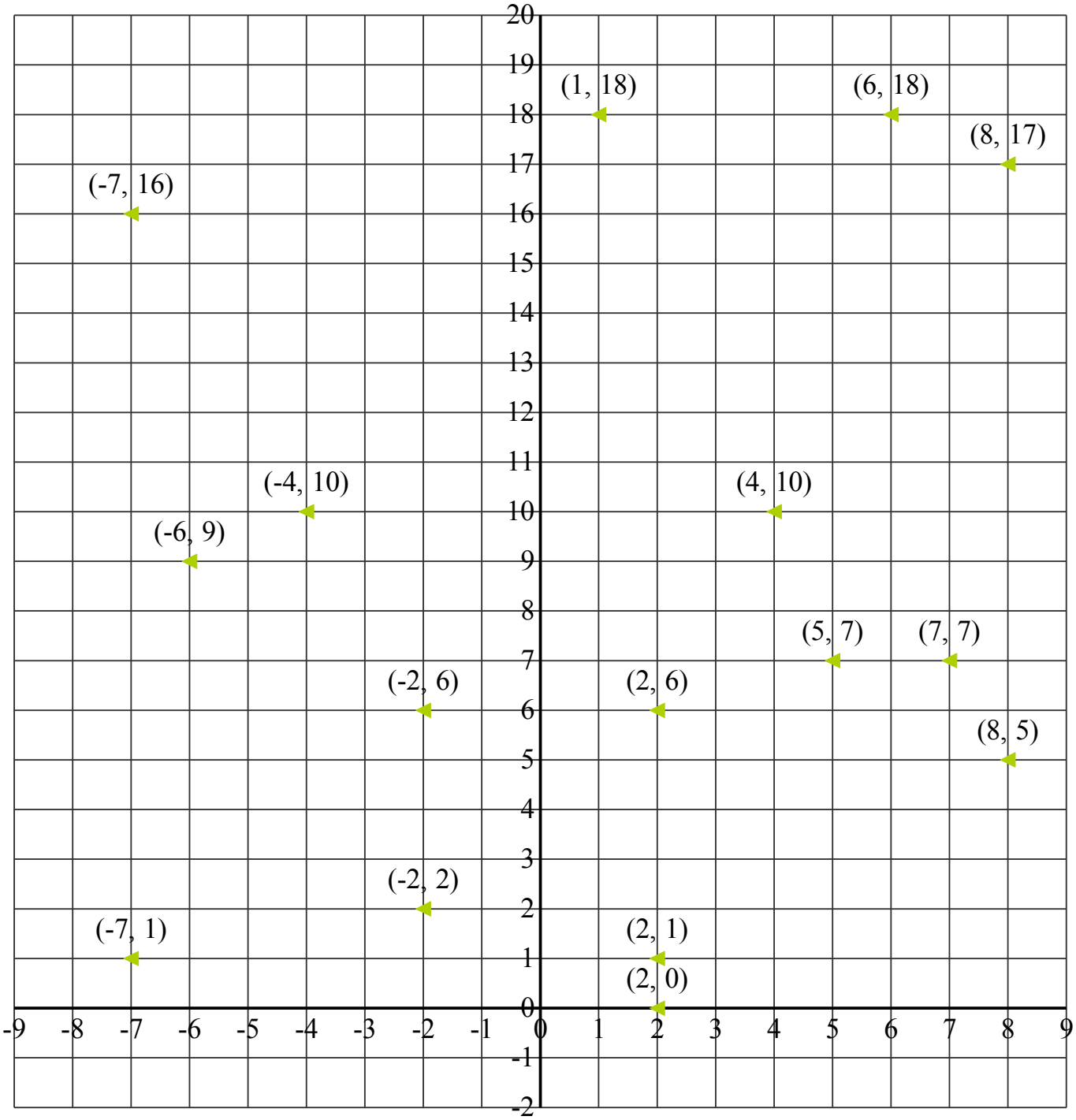

Represente los puntos de coordenadas que siguen.

(6, 18)	(2, 1)	(7, 7)	(8, 17)	(-4, 10)	(-2, 6)	(4, 10)	(5, 7)
(1, 18)	(2, 6)	(-6, 9)	(2, 0)	(-7, 1)	(8, 5)	(-2, 2)	(-7, 16)

Dibujar Puntos de Coordenadas (G)

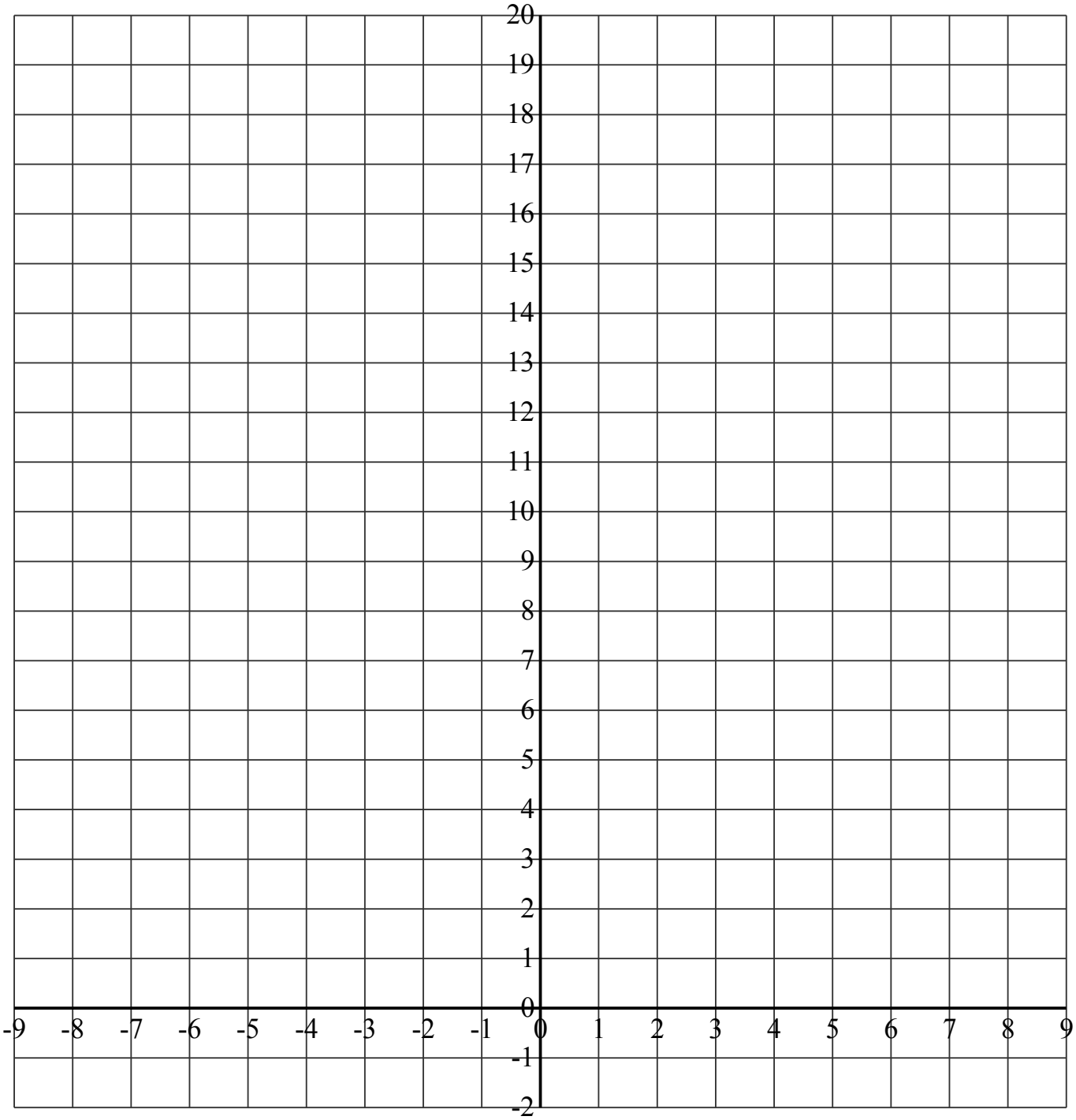

Represente los puntos de coordenadas que siguen.

(-2, 11)	(-4, 1)	(6, 13)	(0, 14)	(7, 9)	(7, 0)	(-2, 18)	(-6, 6)
(0, 9)	(2, 5)	(7, 8)	(6, 2)	(4, 10)	(-2, 3)	(-5, 5)	(-8, 9)

Dibujar Puntos de Coordenadas (G) Respuestas

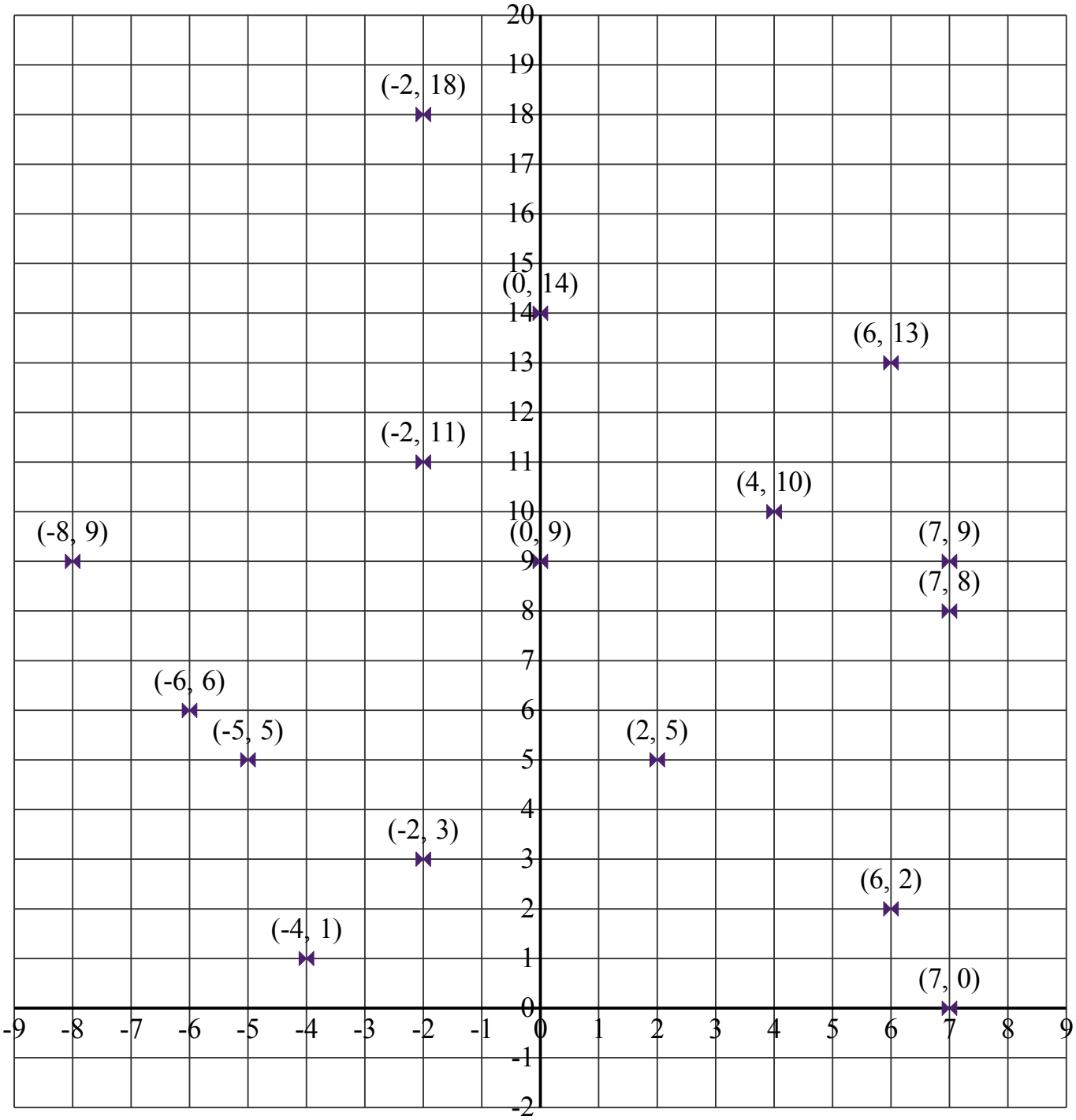

Represente los puntos de coordenadas que siguen.

(-2, 11)	(-4, 1)	(6, 13)	(0, 14)	(7, 9)	(7, 0)	(-2, 18)	(-6, 6)
(0, 9)	(2, 5)	(7, 8)	(6, 2)	(4, 10)	(-2, 3)	(-5, 5)	(-8, 9)

Dibujar Puntos de Coordenadas (H)

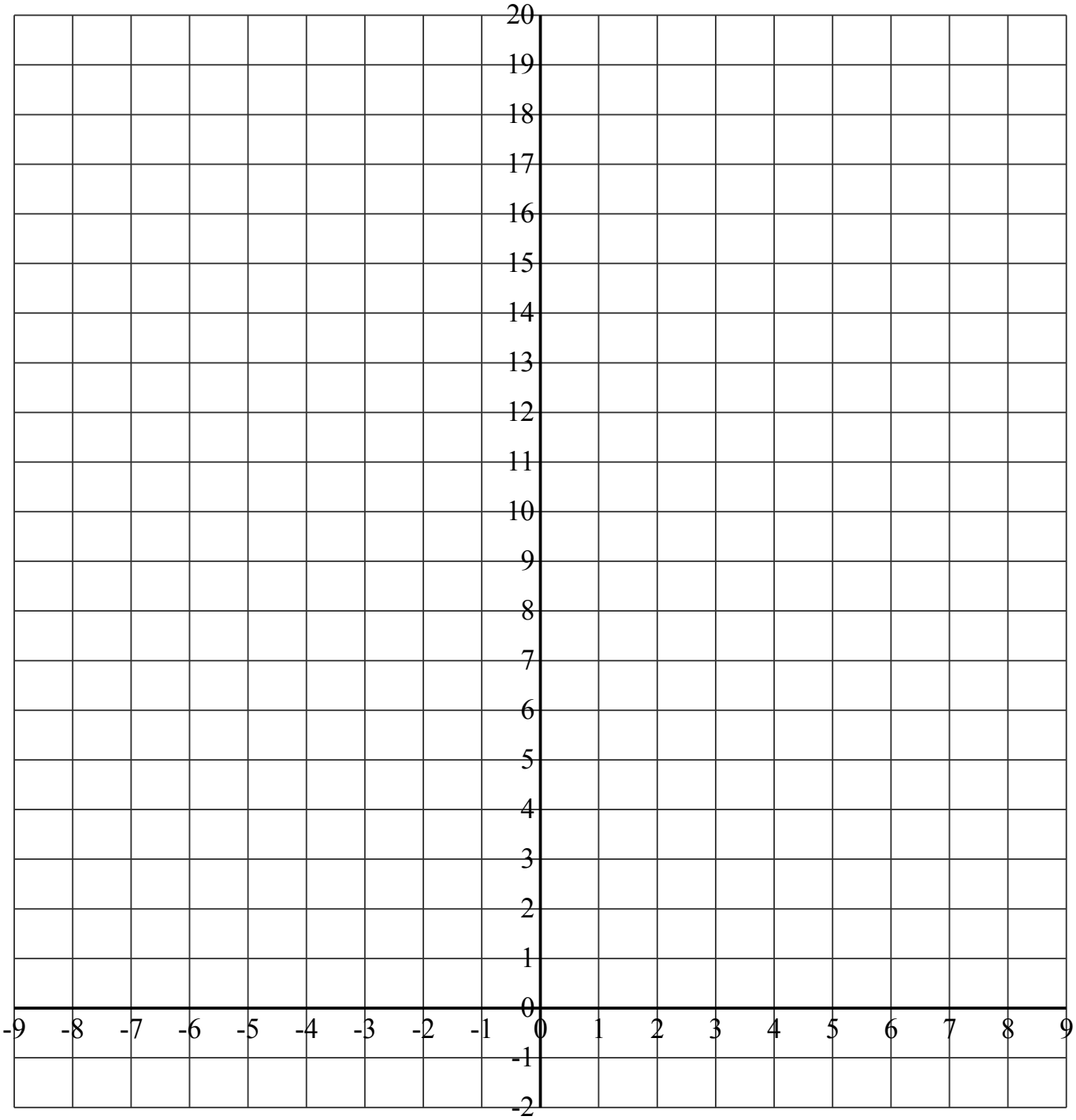

Represente los puntos de coordenadas que siguen.

(5, 2)	(0, 3)	(6, 6)	(7, 2)	(-4, 14)	(-2, 7)	(3, 10)	(8, 7)
(-2, 12)	(-4, 4)	(-2, 7)	(3, 12)	(5, 8)	(2, 16)	(5, 18)	(-4, 1)

Dibujar Puntos de Coordenadas (H) Respuestas

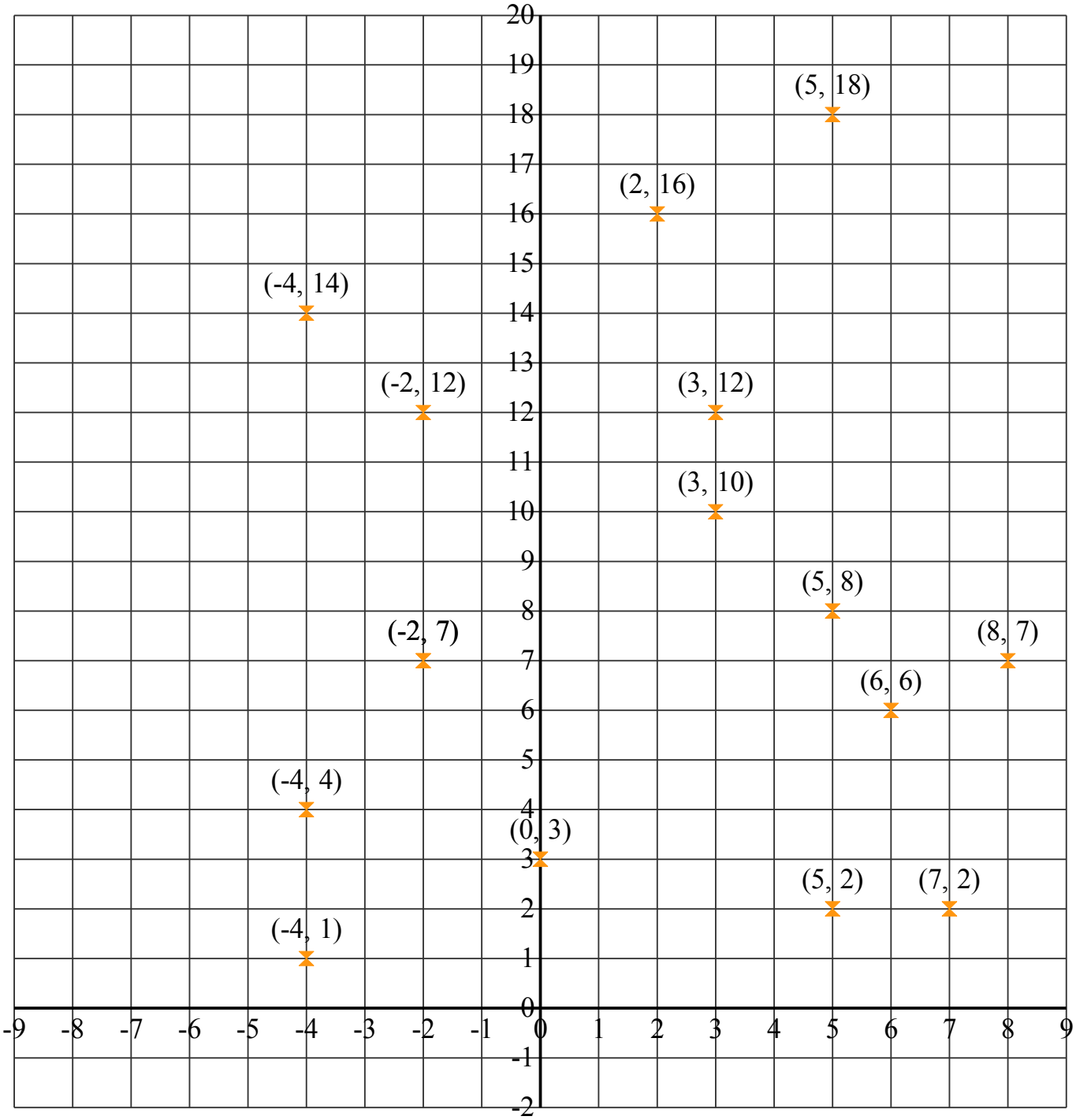

Represente los puntos de coordenadas que siguen.

(5, 2)	(0, 3)	(6, 6)	(7, 2)	(-4, 14)	(-2, 7)	(3, 10)	(8, 7)
(-2, 12)	(-4, 4)	(-2, 7)	(3, 12)	(5, 8)	(2, 16)	(5, 18)	(-4, 1)

Dibujar Puntos de Coordenadas (I)

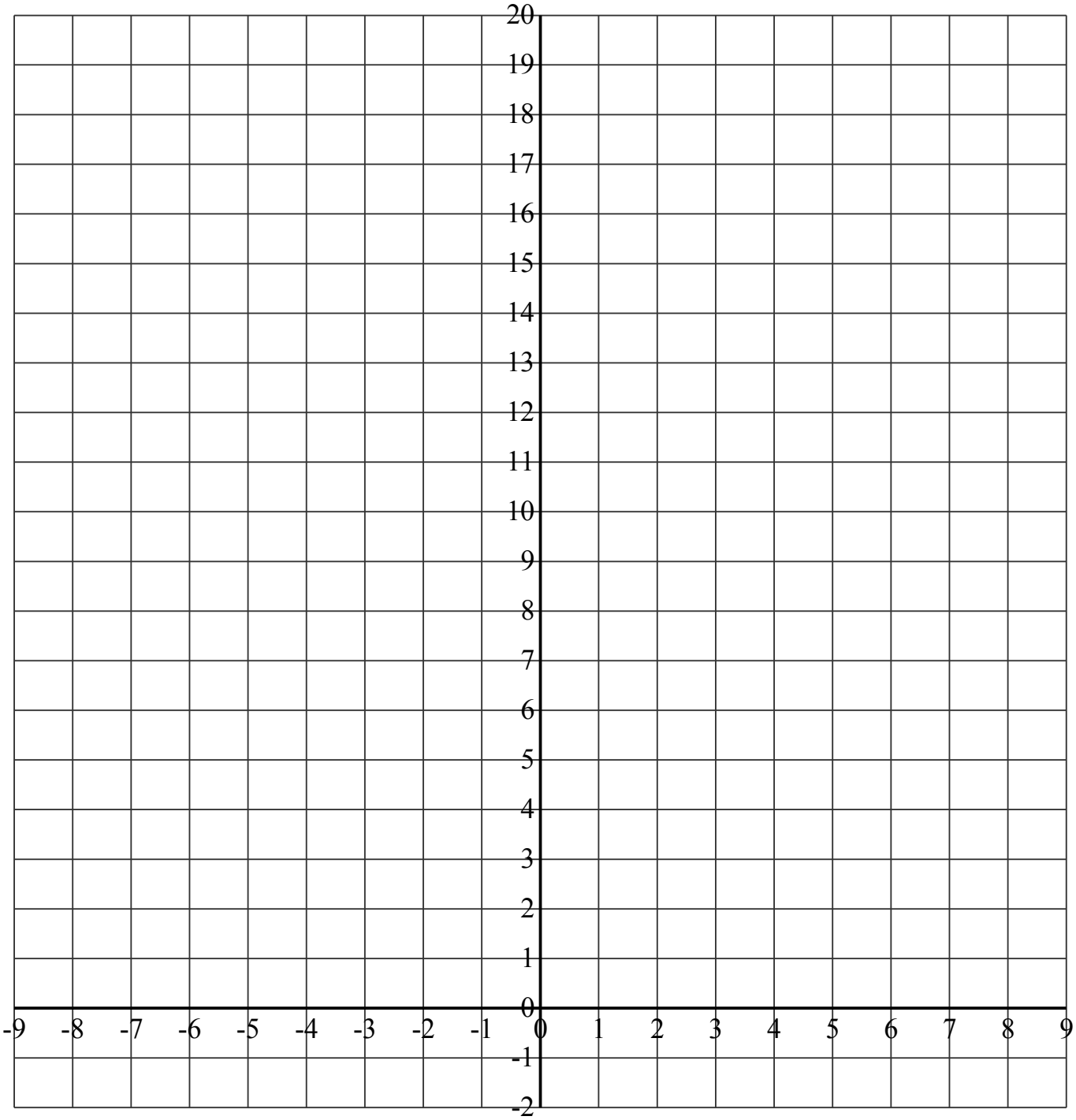

Represente los puntos de coordenadas que siguen.

(-6, 17)	(8, 10)	(-5, 6)	(-4, 6)	(-8, 12)	(6, 5)	(0, 2)	(-2, 8)
(-1, 13)	(-8, 1)	(7, 7)	(-6, 6)	(6, 11)	(3, 19)	(-2, 2)	(-3, 13)

Dibujar Puntos de Coordenadas (I) Respuestas

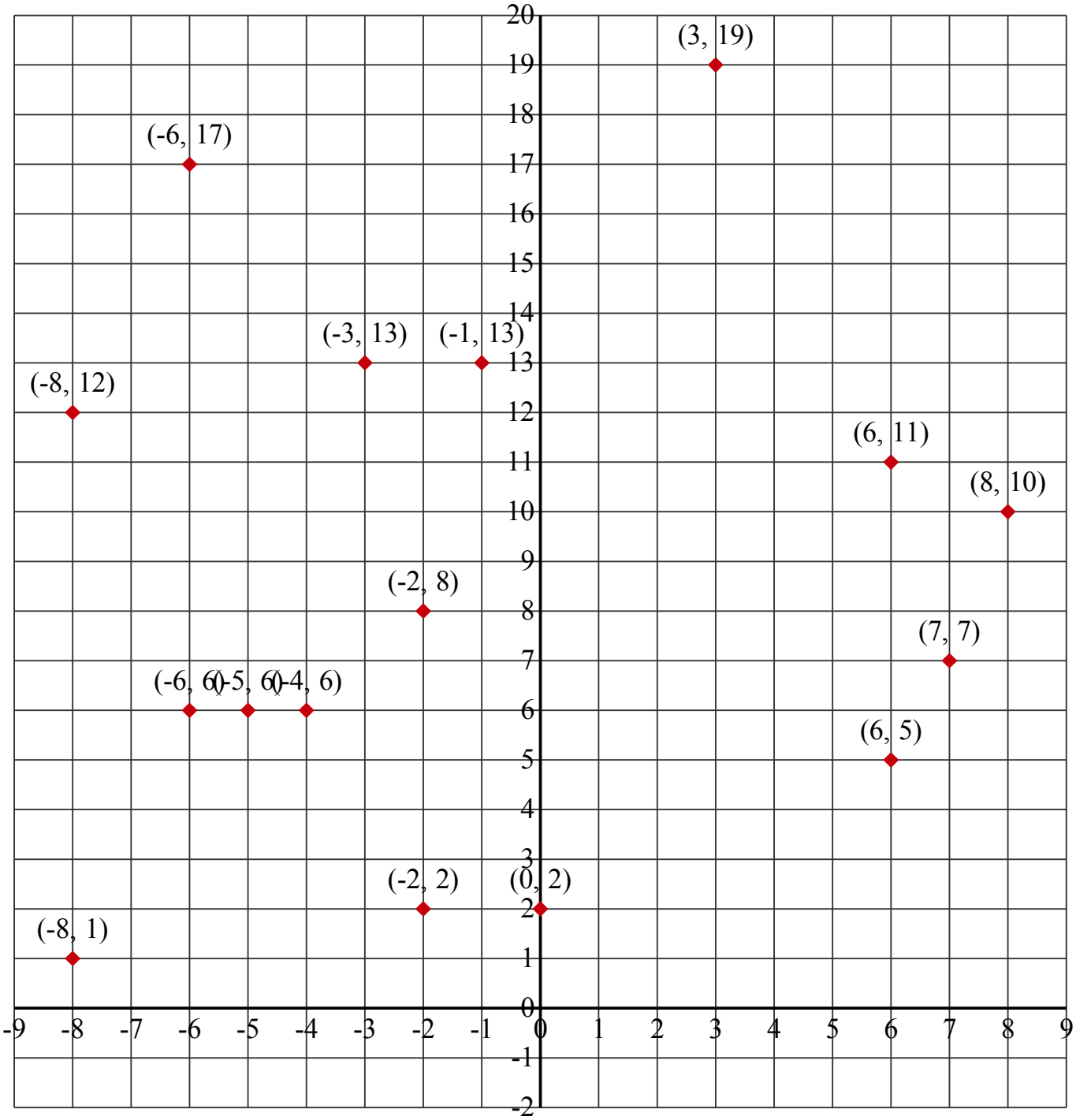

Represente los puntos de coordenadas que siguen.

(-6, 17)	(8, 10)	(-5, 6)	(-4, 6)	(-8, 12)	(6, 5)	(0, 2)	(-2, 8)
(-1, 13)	(-8, 1)	(7, 7)	(-6, 6)	(6, 11)	(3, 19)	(-2, 2)	(-3, 13)

Dibujar Puntos de Coordenadas (J)

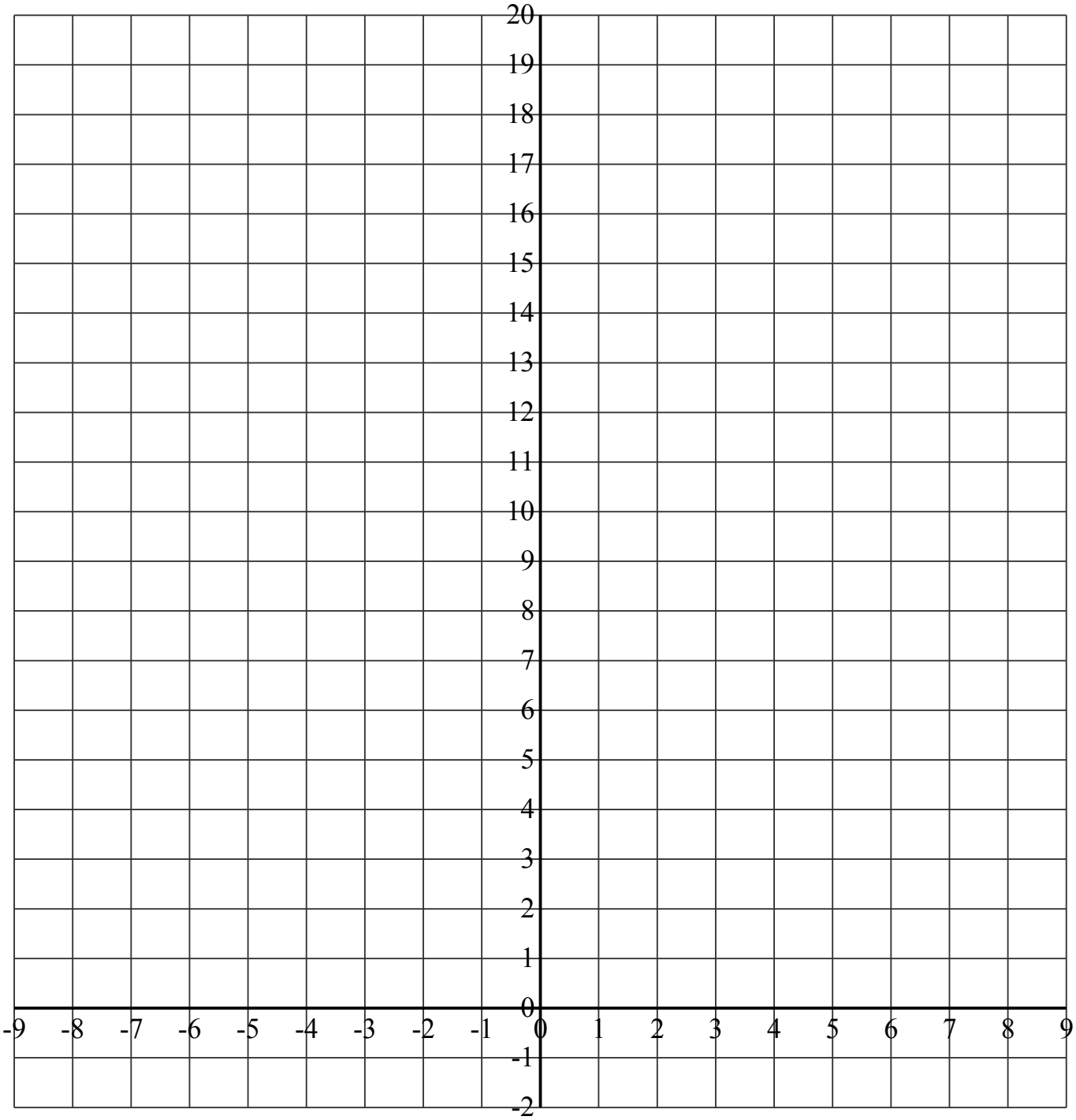

Represente los puntos de coordenadas que siguen.

(5, 16)	(-3, 17)	(-3, 16)	(-8, 13)	(2, 13)	(-2, 4)	(4, 19)	(-4, 9)
(6, 4)	(4, 16)	(-5, 13)	(8, 9)	(3, 5)	(0, 16)	(-5, 12)	(-1, 17)

Dibujar Puntos de Coordenadas (J) Respuestas

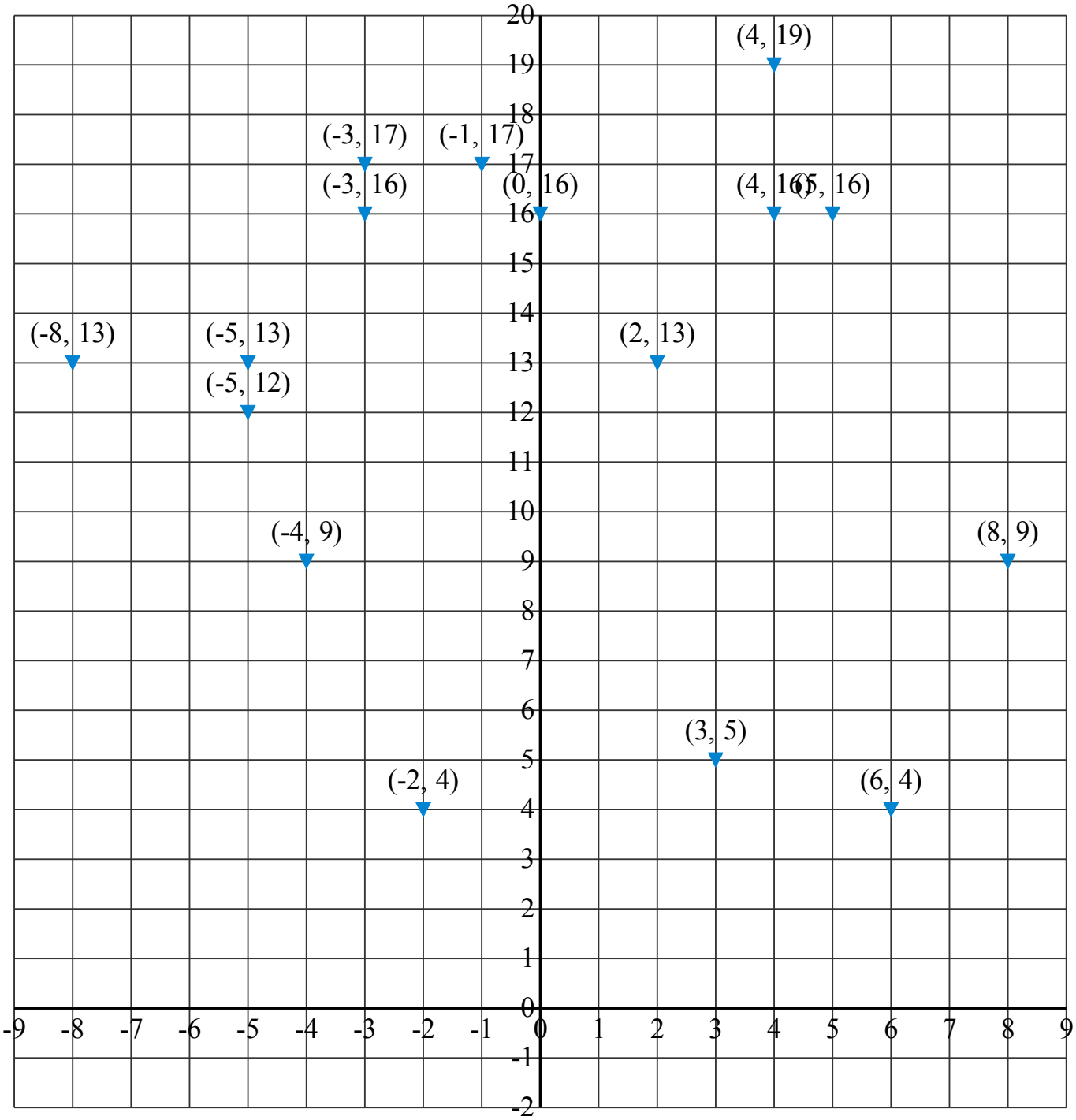

Represente los puntos de coordenadas que siguen.

(5, 16)	(-3, 17)	(-3, 16)	(-8, 13)	(2, 13)	(-2, 4)	(4, 19)	(-4, 9)
(6, 4)	(4, 16)	(-5, 13)	(8, 9)	(3, 5)	(0, 16)	(-5, 12)	(-1, 17)