CONTAR EN HALLOWEEN (B)

Nombre: _____ Fecha: _____ Puntuación: ____ /4

¡Si os atrevéis, contad la cantidad de objetos en cada grupo!

1.

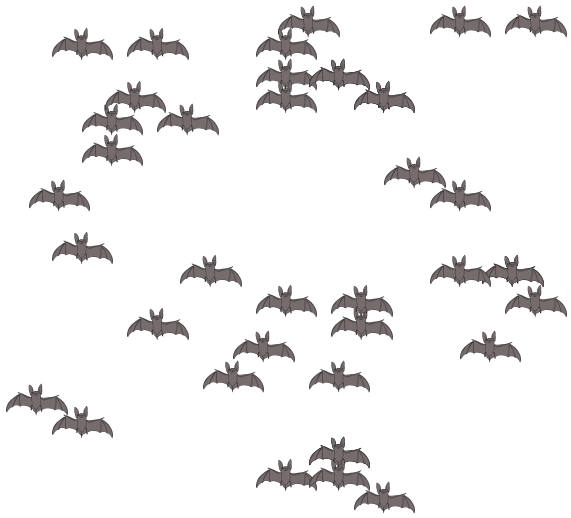

Hay ☐ murciélagos.

2.

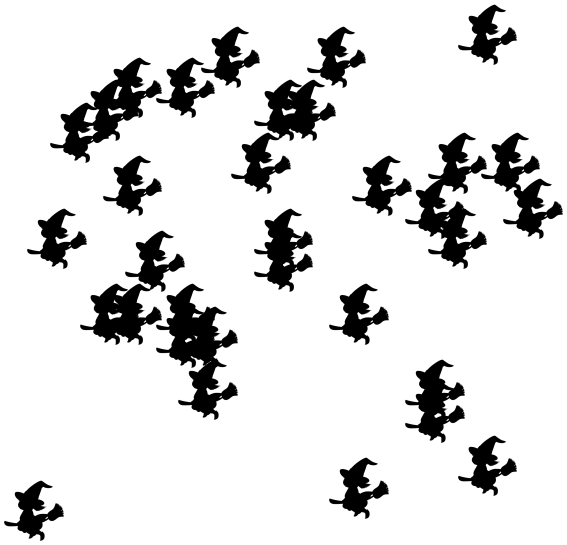

Hay ☐ brujas.

3.

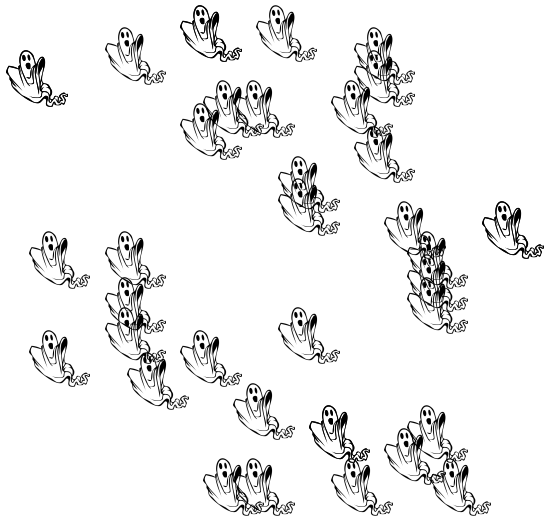

Hay ☐ fantasmas.

4.

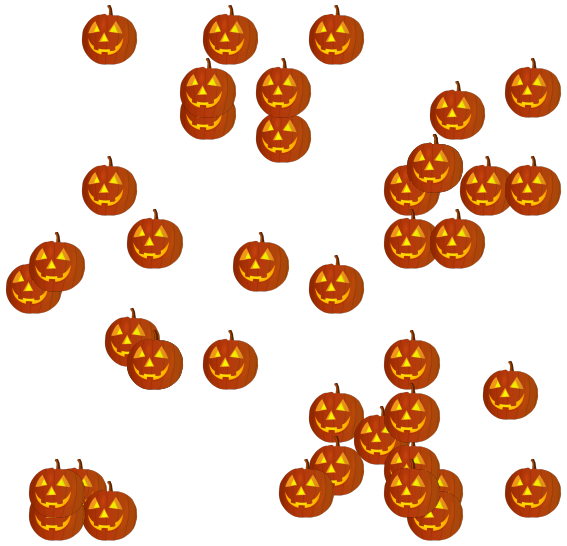

Hay ☐ cabezas de calabaza.

CONTAR EN HALLOWEEN (B) RESPUESTAS

Nombre: _____ Fecha: _____ Puntuación: ____ /4

¡Si os atrevéis, contad la cantidad de objetos en cada grupo!

1.

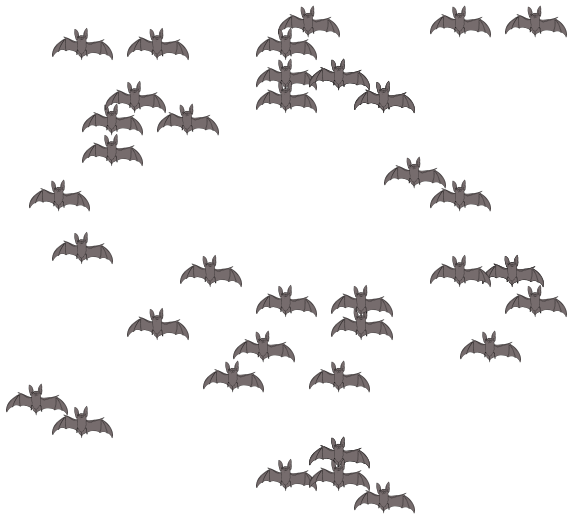

Hay 36 murciélagos.

2.

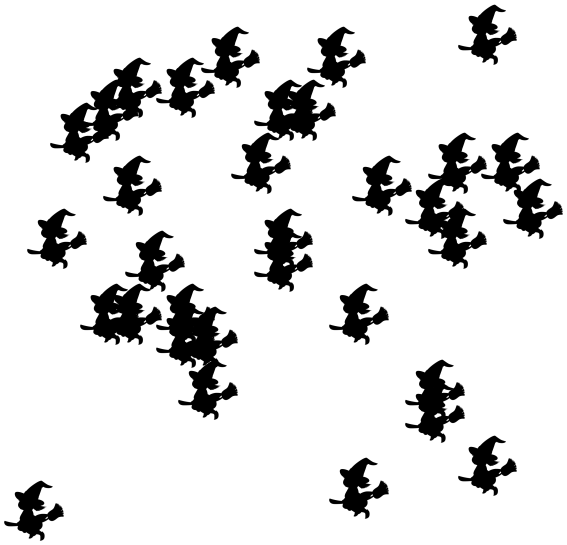

Hay 33 brujas.

3.

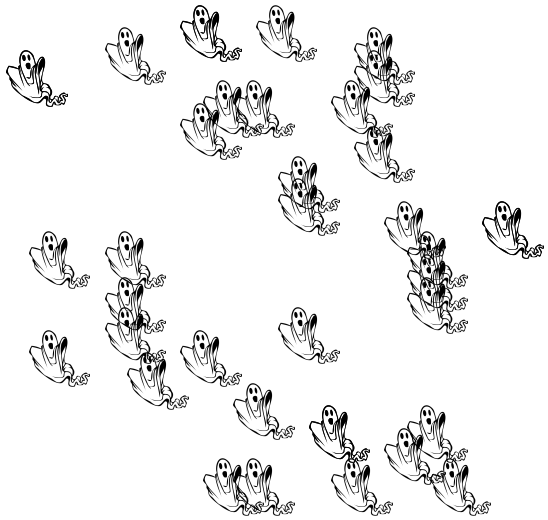

Hay 34 fantasmas.

4.

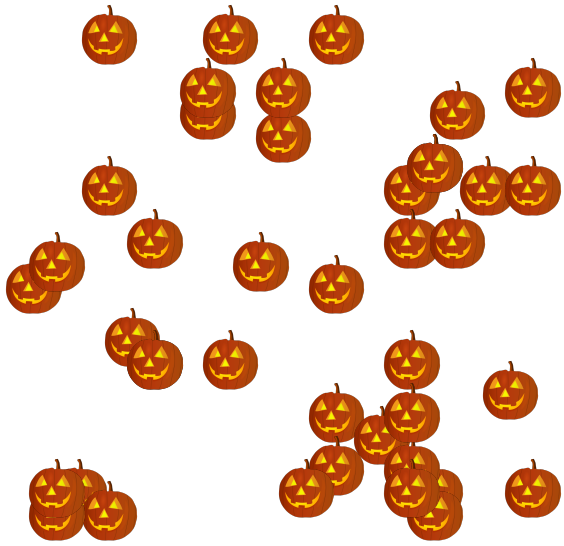

Hay 40 cabezas de calabaza.