CONTAR EN HALLOWEEN (E)

Nombre: _____ Fecha: _____ Puntuación: ____ /4

¡Si os atrevéis, contad la cantidad de objetos en cada grupo!

1.

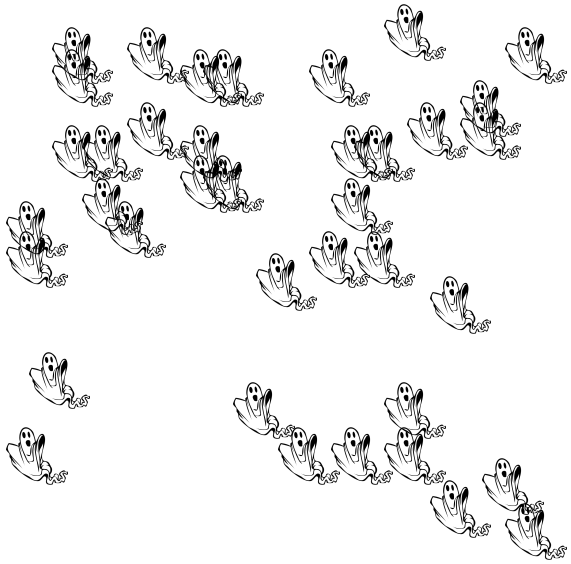

Hay ☐ fantasmas.

2.

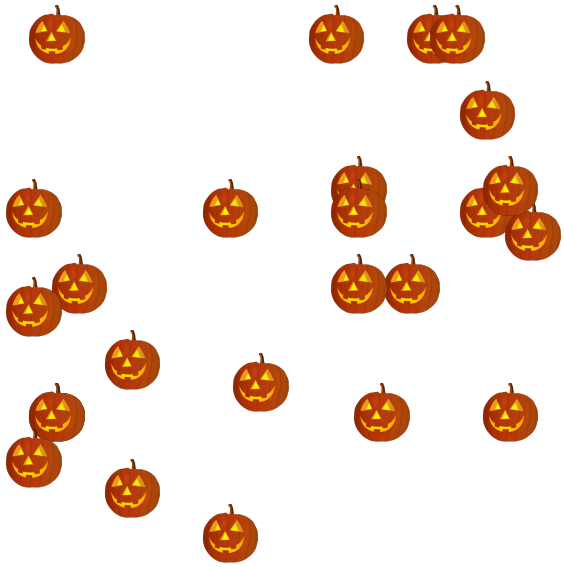

Hay ☐ cabezas de calabaza.

3.

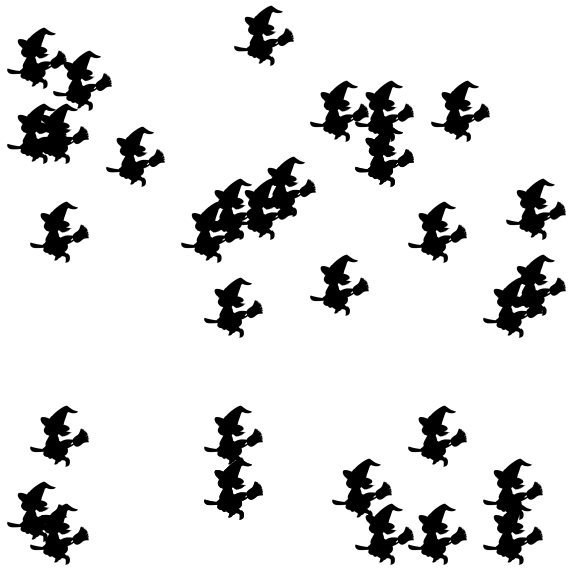

Hay ☐ brujas.

4.

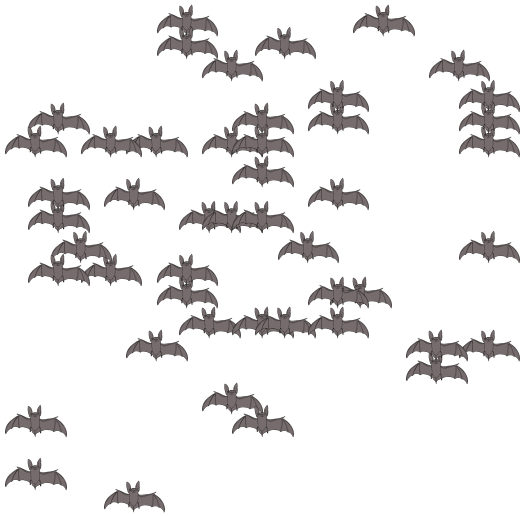

Hay ☐ murciélagos.

CONTAR EN HALLOWEEN (E) RESPUESTAS

Nombre: _____ Fecha: _____ Puntuación: ____ /4

¡Si os atrevéis, contad la cantidad de objetos en cada grupo!

1.

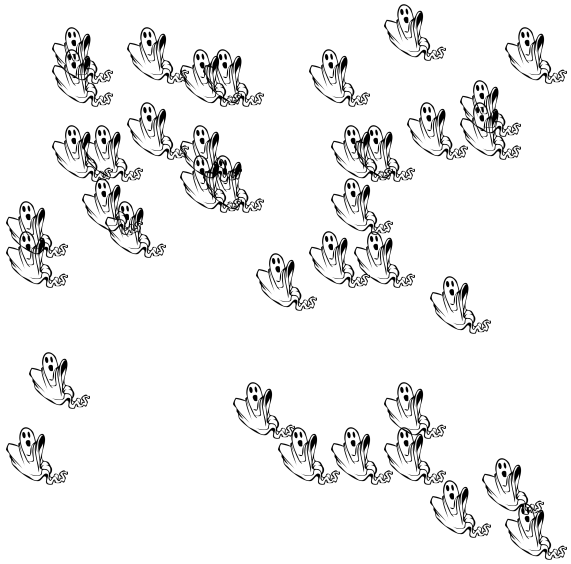

Hay 38 fantasmas.

2.

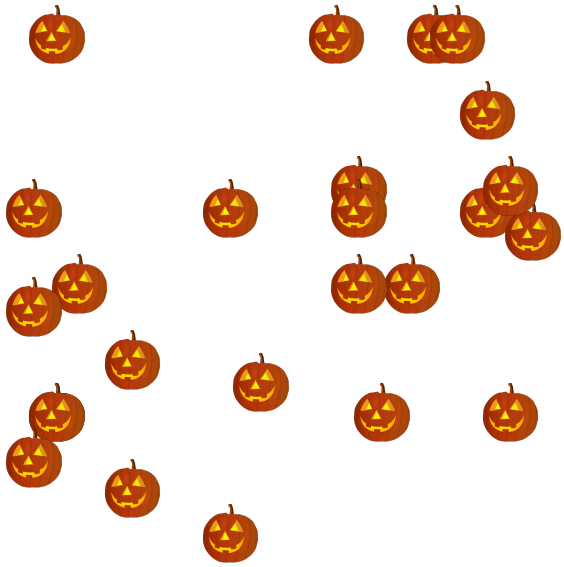

Hay 24 cabezas de calabaza.

3.

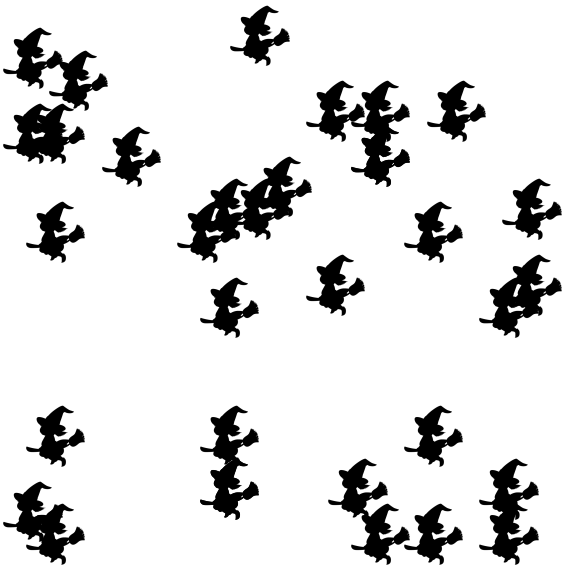

Hay 32 brujas.

4.

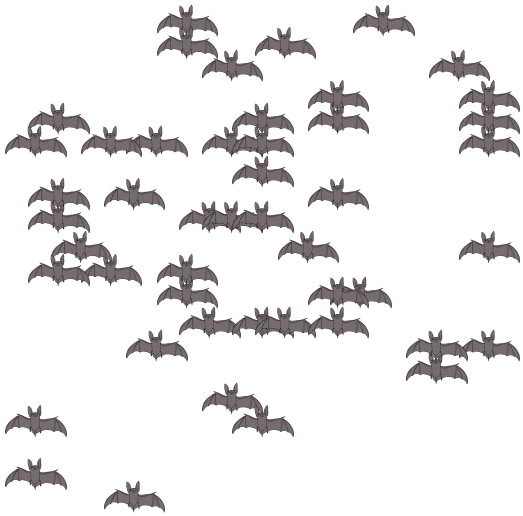

Hay 48 murciélagos.