CONTAR EN HALLOWEEN (F)

Nombre: _____ Fecha: _____ Puntuación: ____ /4

¡Si os atrevéis, contad la cantidad de objetos en cada grupo!

1.

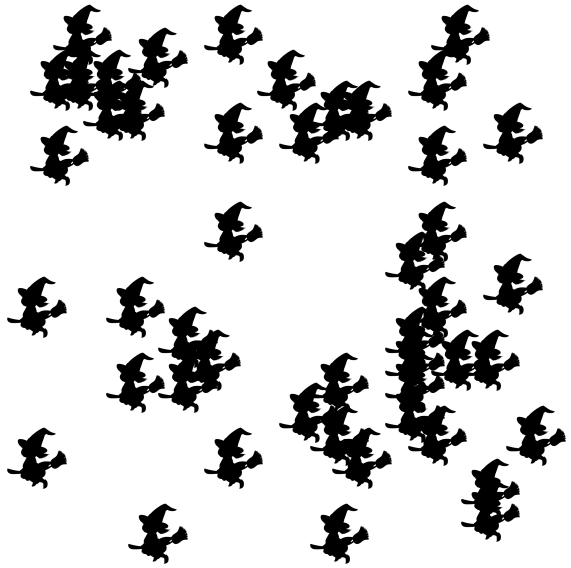

Hay ☐ brujas.

2.

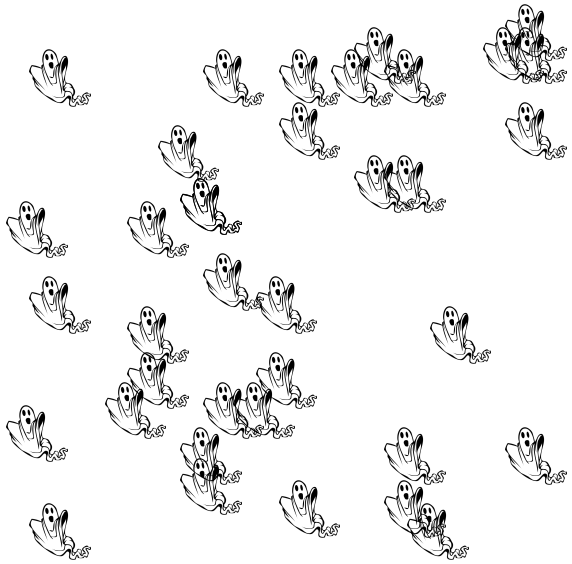

Hay ☐ fantasmas.

3.

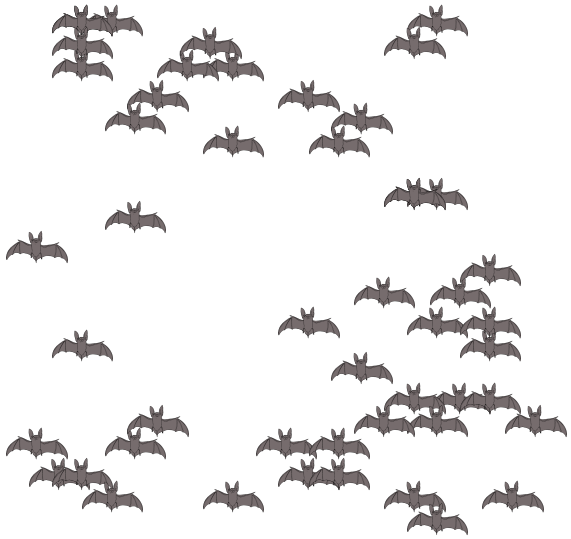

Hay ☐ murciélagos.

4.

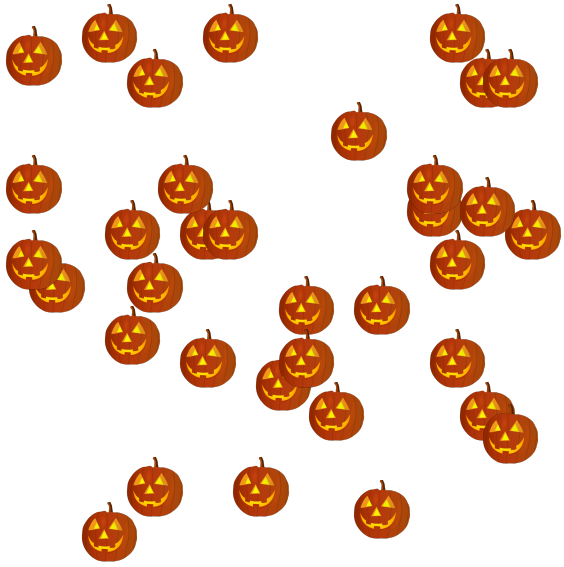

Hay ☐ cabezas de calabaza.

CONTAR EN HALLOWEEN (F) RESPUESTAS

Nombre: _____ Fecha: _____ Puntuación: ____ /4

¡Si os atrevéis, contad la cantidad de objetos en cada grupo!

1.

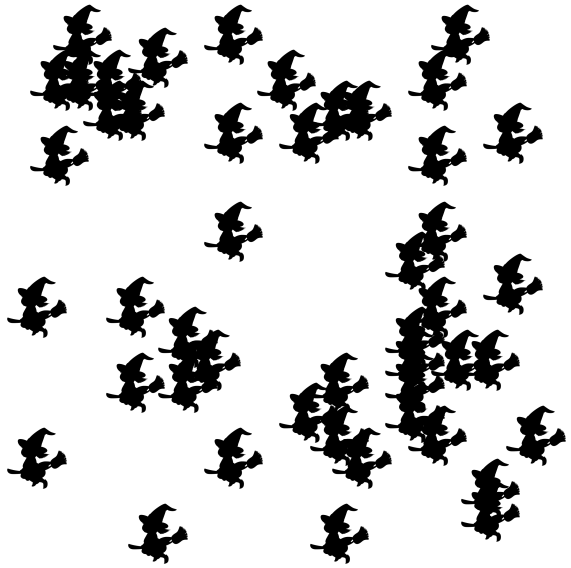

Hay 47 brujas.

2.

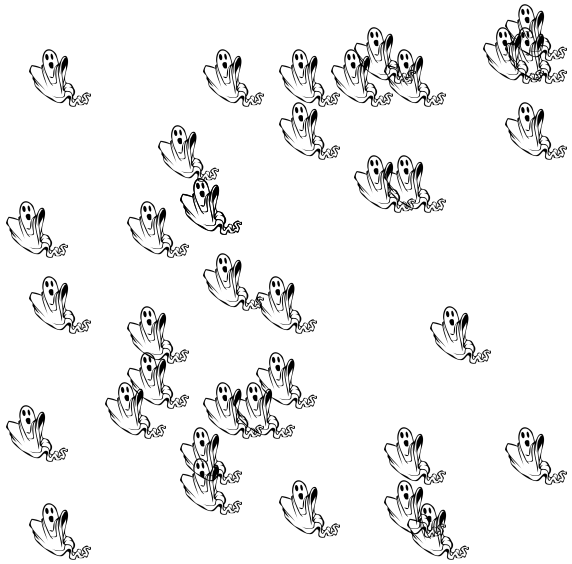

Hay 36 fantasmas.

3.

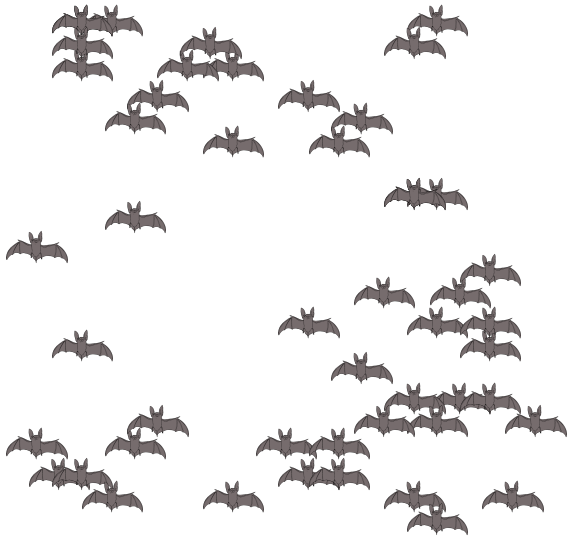

Hay 48 murciélagos.

4.

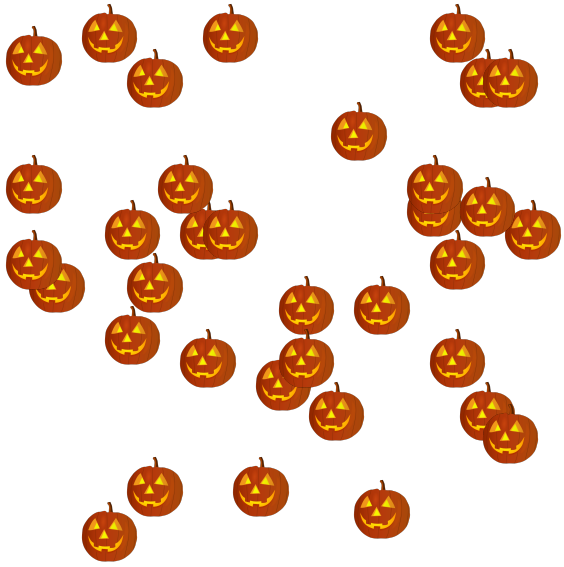

Hay 35 cabezas de calabaza.