CONTAR EN HALLOWEEN (F)

Nombre: _____ Fecha: _____ Puntuación: ____ /4

¡Si os atrevéis, contad la cantidad de objetos en cada grupo!

1.

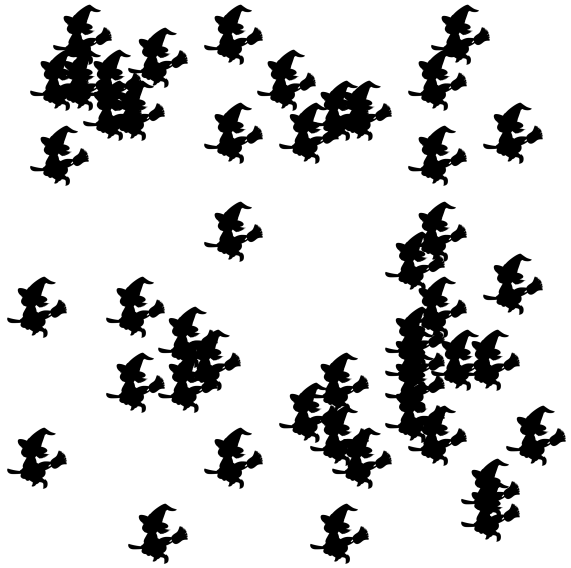

Hay ☐ brujas.

2.

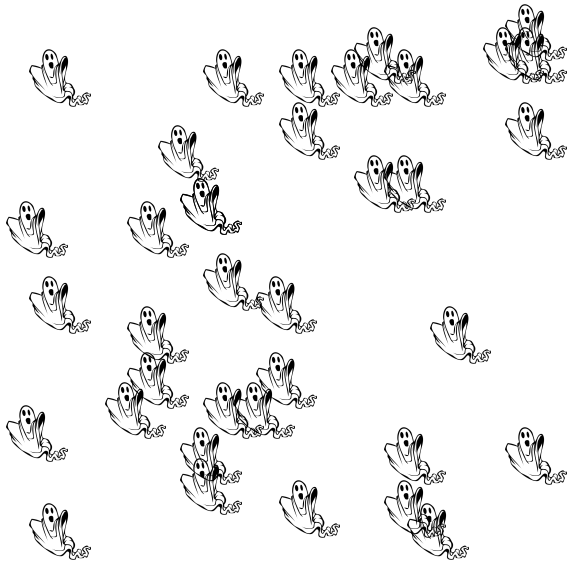

Hay ☐ fantasmas.

3.

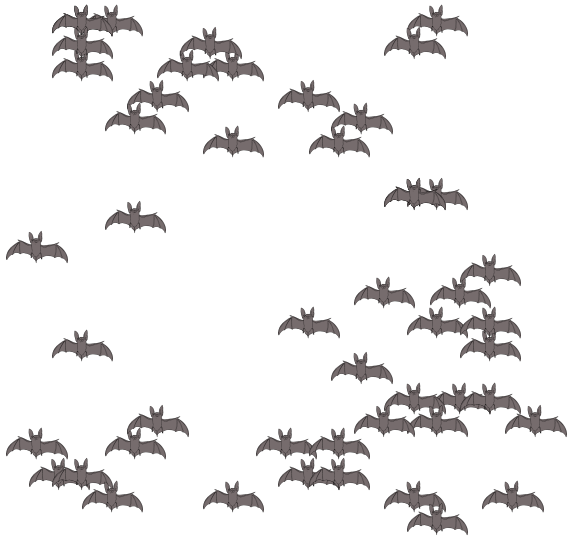

Hay ☐ murciélagos.

4.

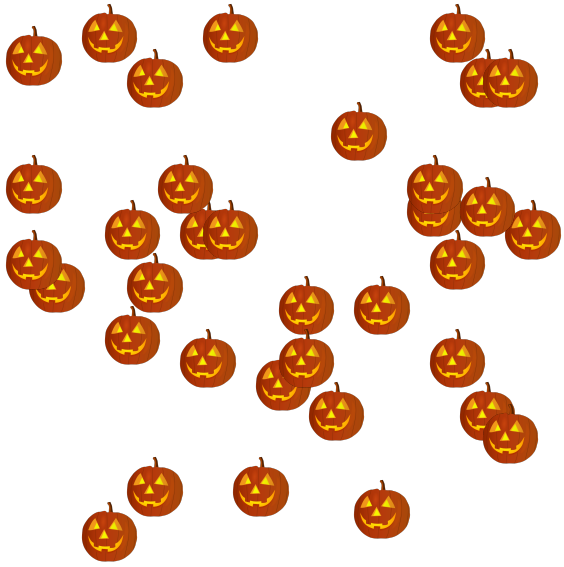

Hay ☐ cabezas de calabaza.