CONTAR EN HALLOWEEN (J)

Nombre: _____ Fecha: _____ Puntuación: ____ /4

¡Si os atrevéis, contad la cantidad de objetos en cada grupo!

1.

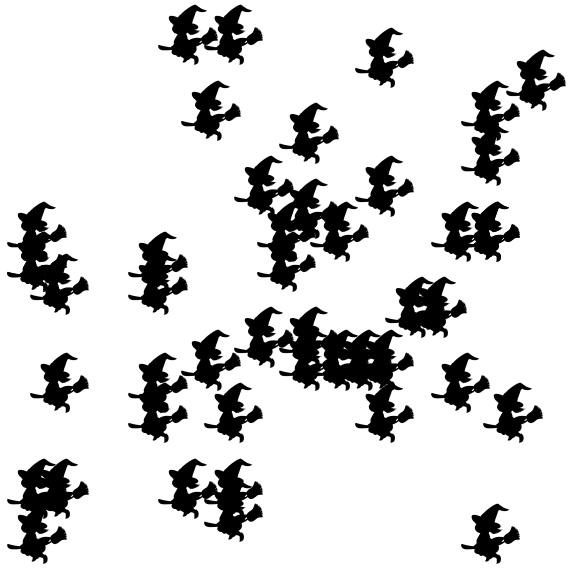

Hay ____ brujas.

2.

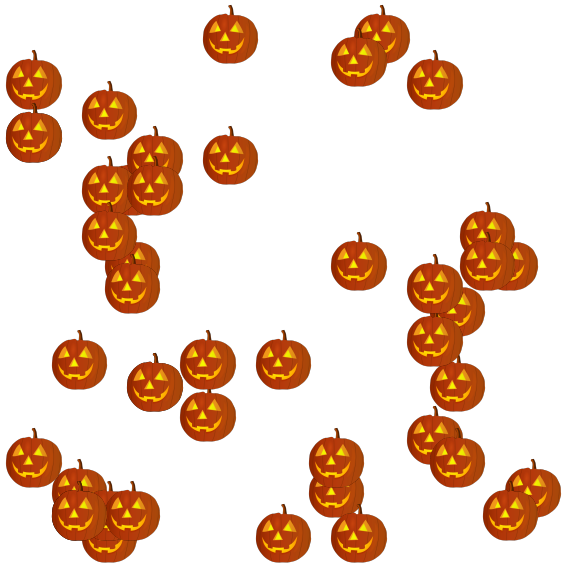

Hay ____ cabezas de calabaza.

3.

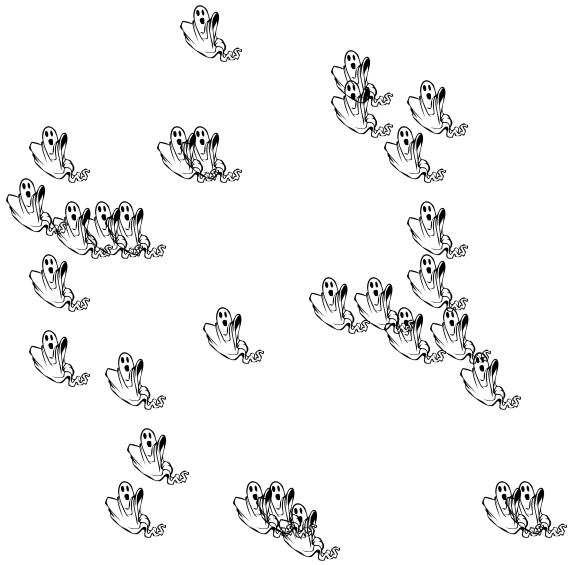

Hay ____ fantasmas.

4.

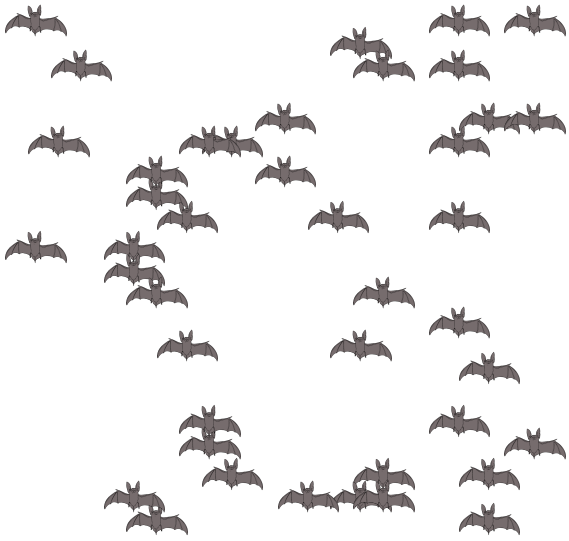

Hay ____ murciélagos.

CONTAR EN HALLOWEEN (J) RESPUESTAS

Nombre: _____ Fecha: _____ Puntuación: ____ /4

¡Si os atrevéis, contad la cantidad de objetos en cada grupo!

1.

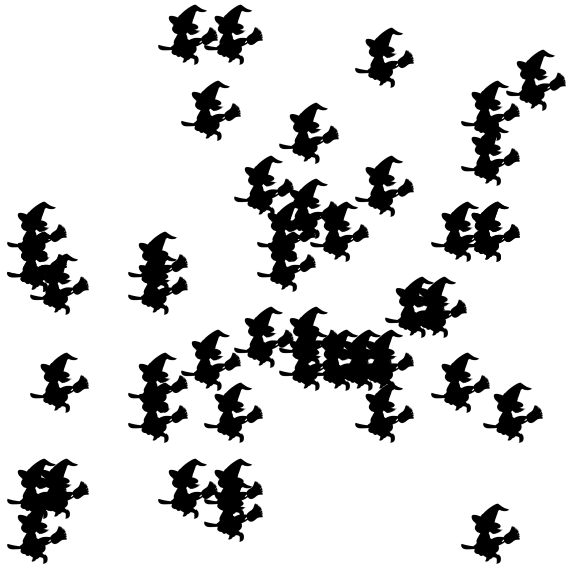

Hay 44 brujas.

2.

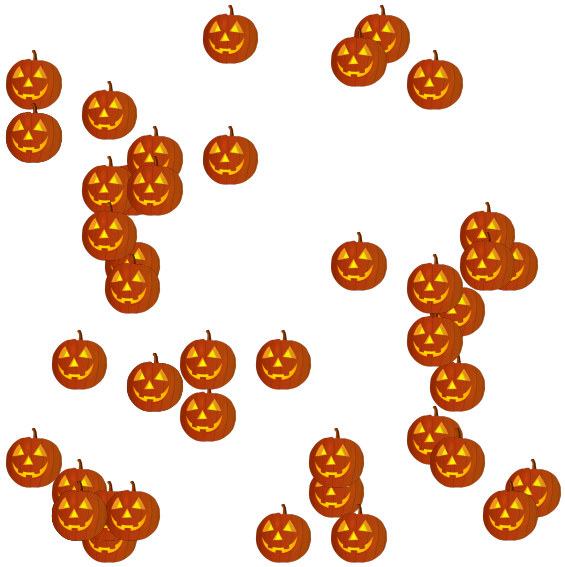

Hay 42 cabezas de calabaza.

3.

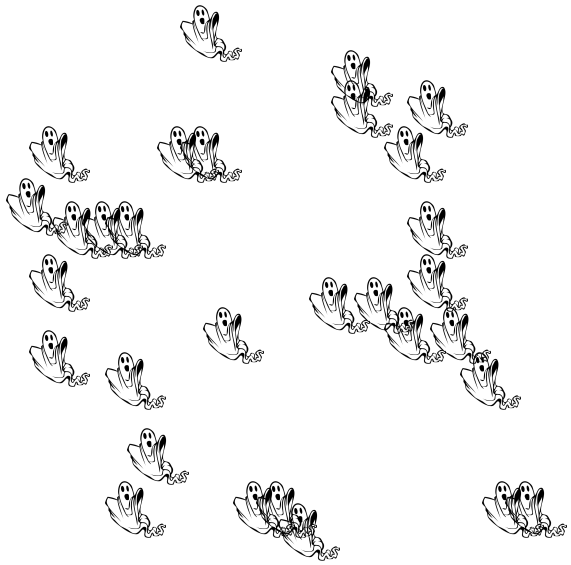

Hay 30 fantasmas.

4.

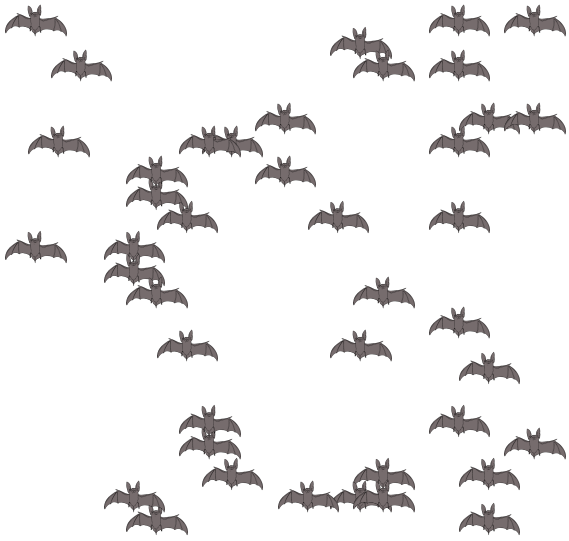

Hay 42 murciélagos.