Contar Objetos de Navidad (B)

Nombre: _____ Fecha: _____

Cuenten cuántos objetos hay en cada grupo.

1.

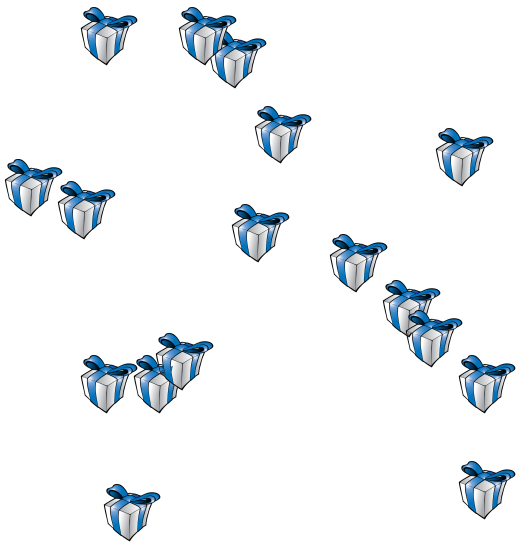

Hay _____ regalos en el grupo.

2.

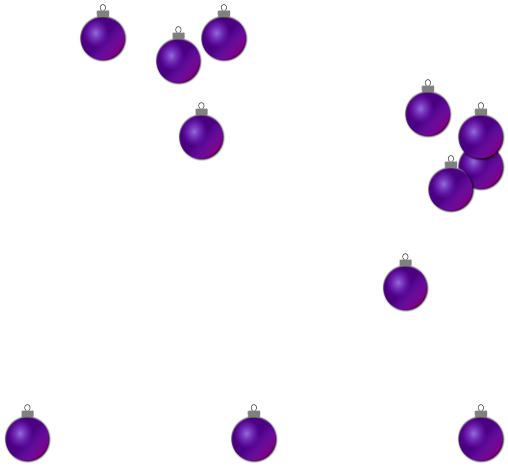

Hay _____ ornamentos en el grupo.

3.

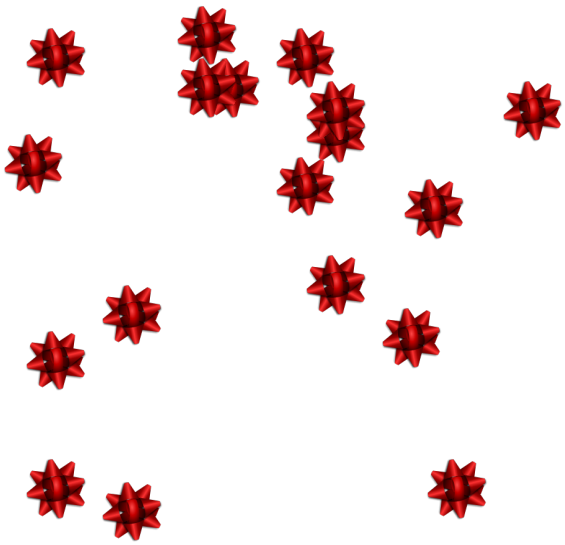

Hay _____ lazos en el grupo.

4.

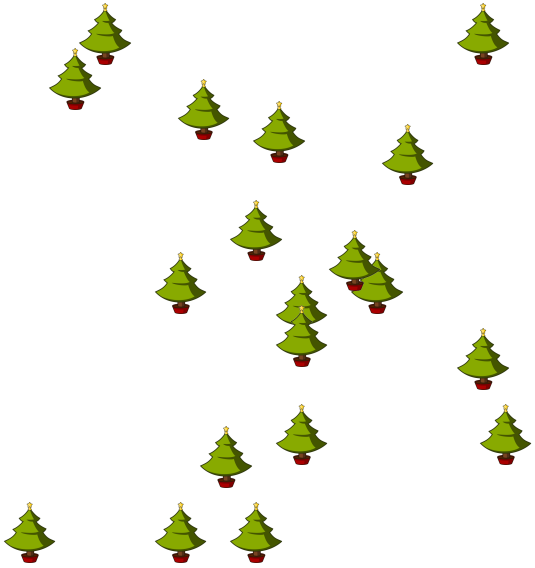

Hay _____ árboles de Navidad en el grupo.

Contar Objetos de Navidad (B) Respuestas

Nombre: _____ Fecha: _____

Cuenten cuántos objetos hay en cada grupo.

1.

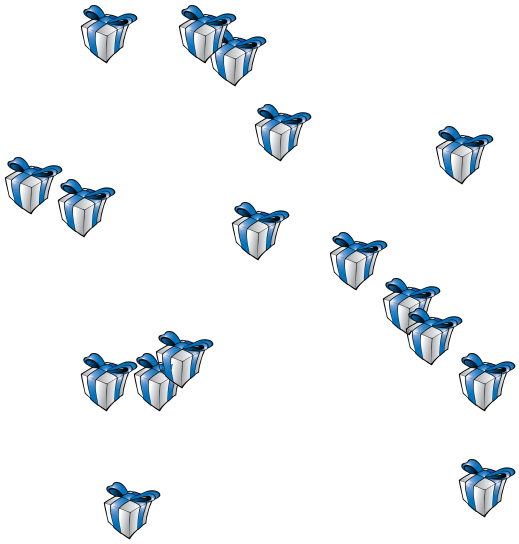

Hay 17 regalos en el grupo.

2.

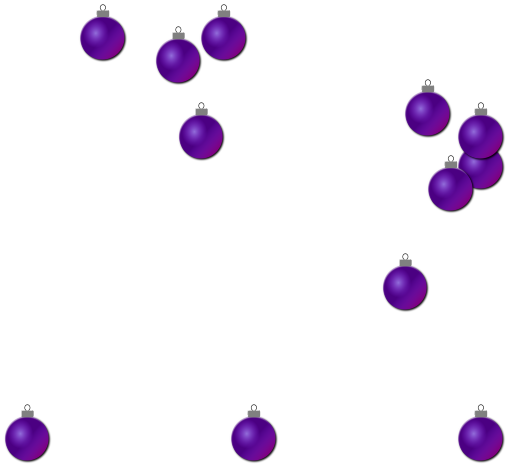

Hay 12 ornamentos en el grupo.

3.

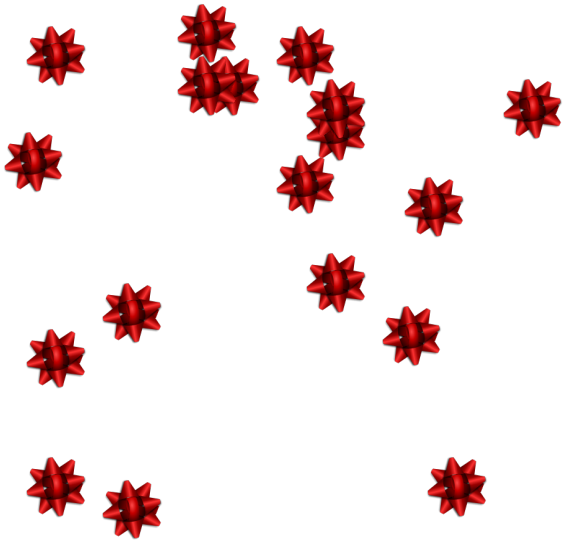

Hay 18 lazos en el grupo.

4.

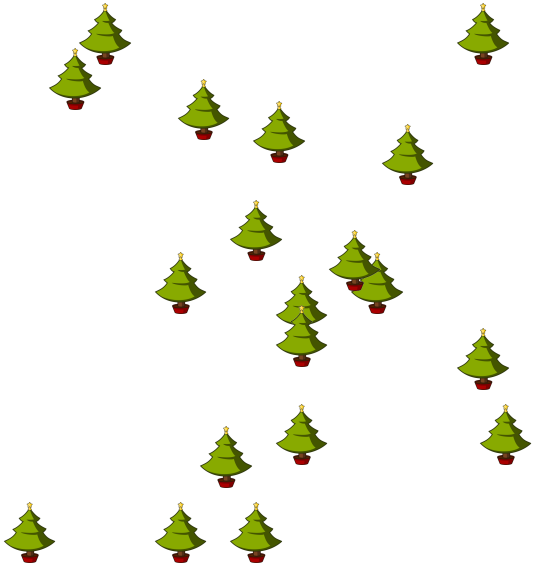

Hay 19 árboles de Navidad en el grupo.