Contar Objetos de Navidad (C)

Nombre: _____ Fecha: _____

Cuenten cuántos objetos hay en cada grupo.

1.

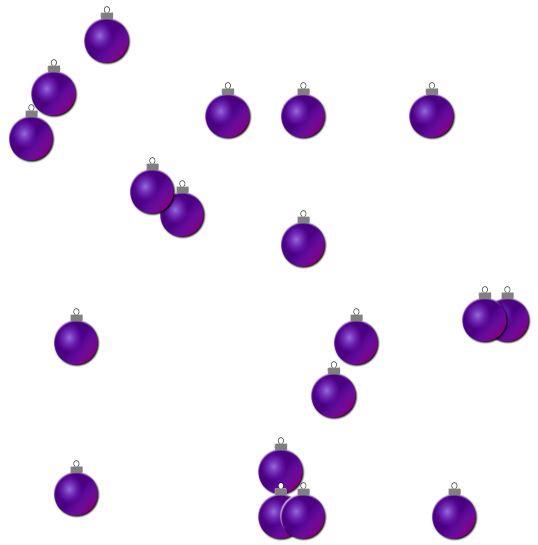

Hay _____ ornamentos en el grupo.

2.

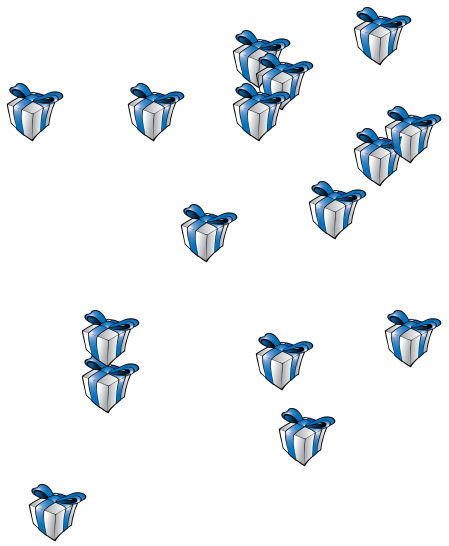

Hay _____ regalos en el grupo.

3.

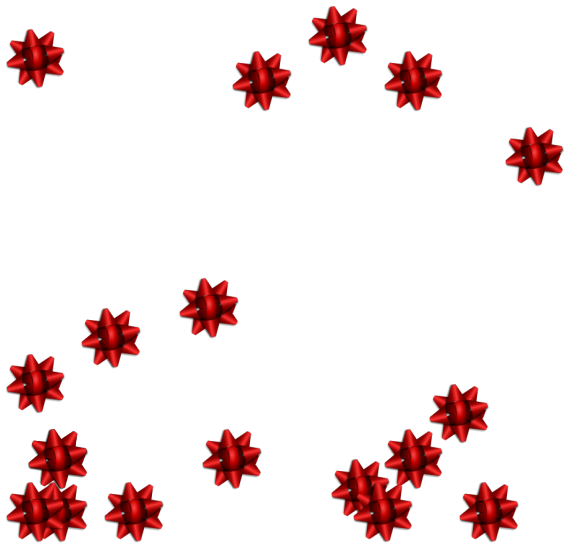

Hay _____ lazos en el grupo.

4.

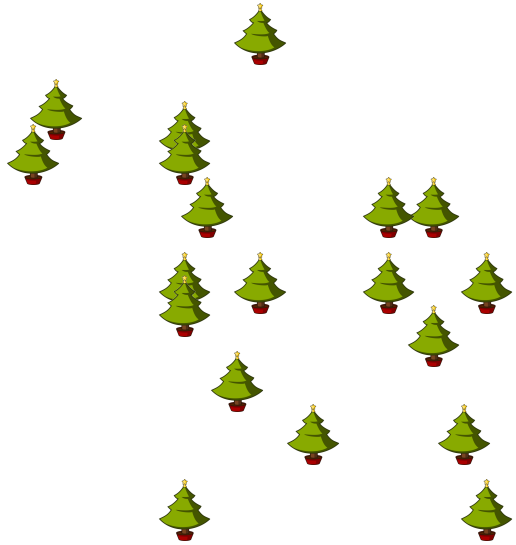

Hay _____ árboles de Navidad en el grupo.

Contar Objetos de Navidad (C) Respuestas

Nombre: _____ Fecha: _____

Cuenten cuántos objetos hay en cada grupo.

1.

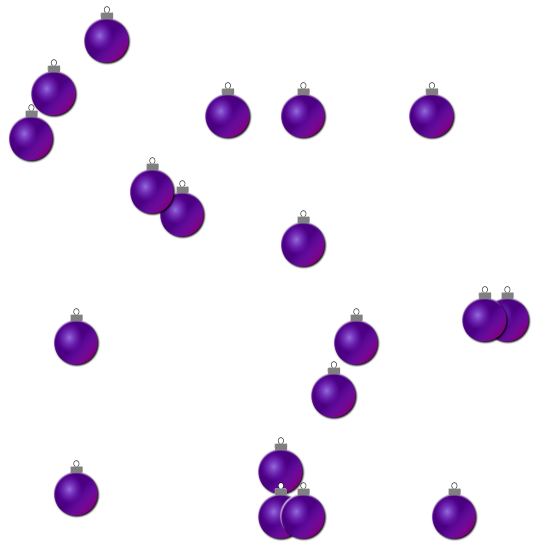

Hay __19__ ornamentos en el grupo.

2.

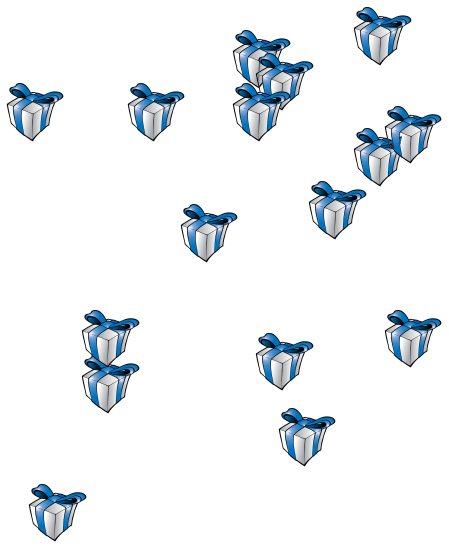

Hay __16__ regalos en el grupo.

3.

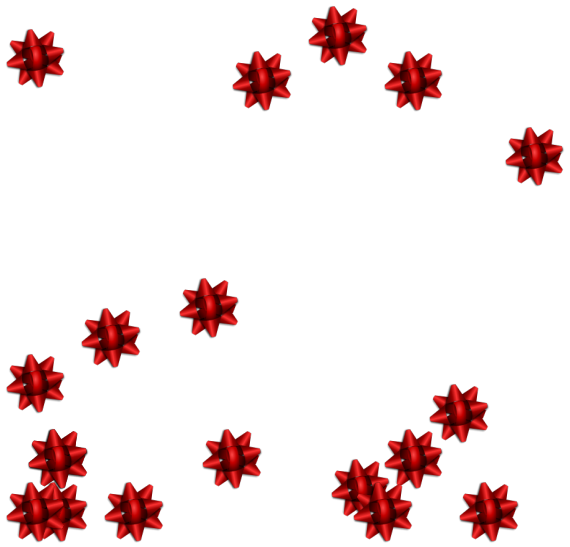

Hay __19__ lazos en el grupo.

4.

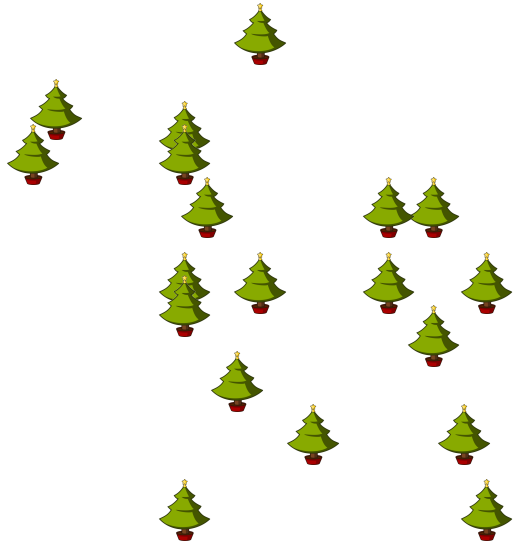

Hay __19__ árboles de Navidad en el grupo.