Contar Objetos de Navidad (E)

Nombre: _____ Fecha: _____

Cuenten cuántos objetos hay en cada grupo.

1.

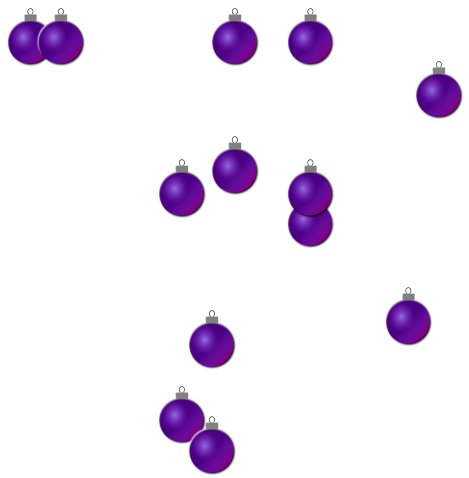

Hay _____ ornamentos en el grupo.

2.

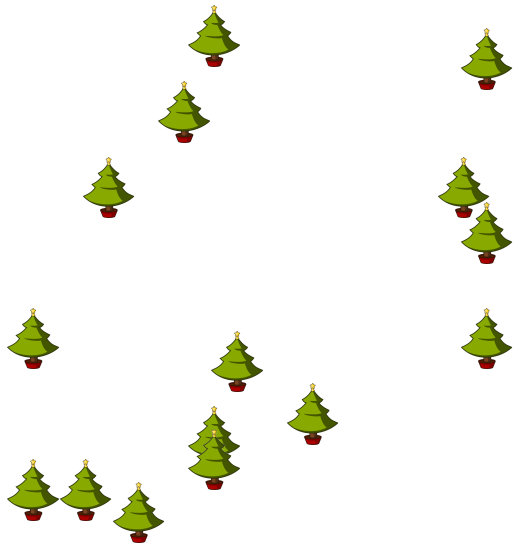

Hay _____ árboles de Navidad en el grupo.

3.

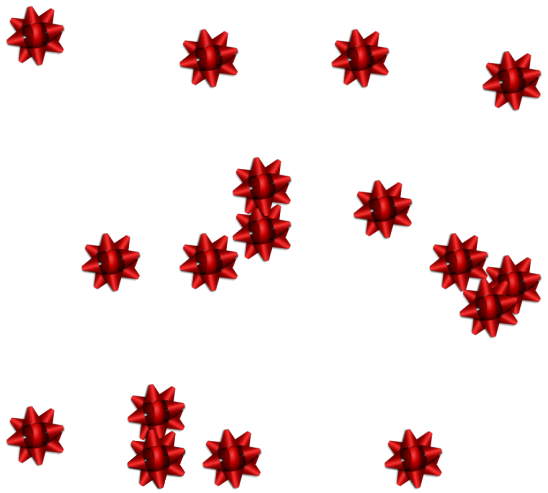

Hay _____ lazos en el grupo.

4.

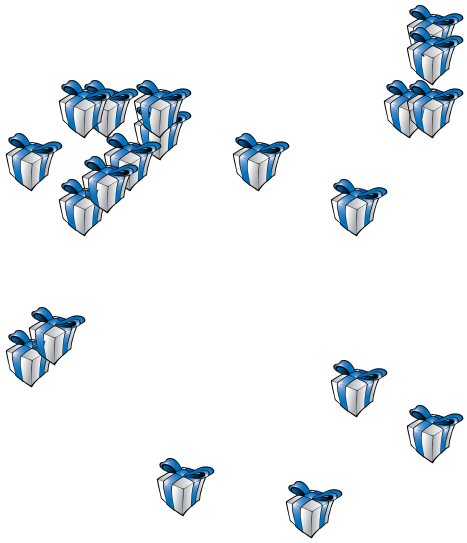

Hay _____ regalos en el grupo.

Contar Objetos de Navidad (E) Respuestas

Nombre: _____ Fecha: _____

Cuenten cuántos objetos hay en cada grupo.

1.

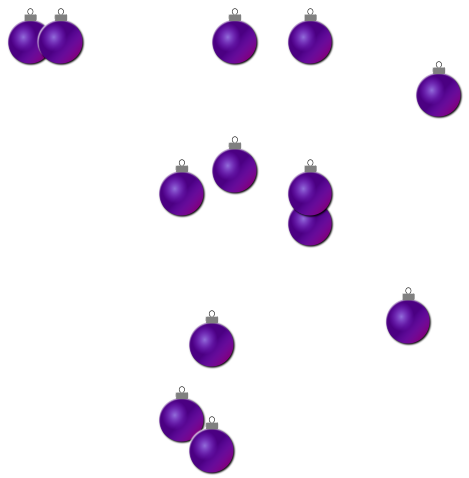

Hay 13 ornamentos en el grupo.

2.

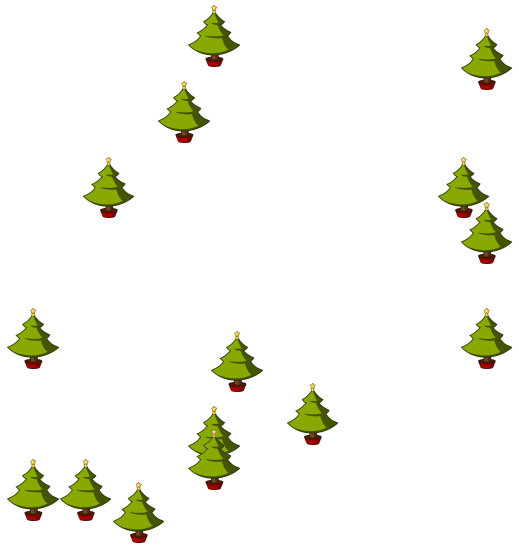

Hay 15 árboles de Navidad en el grupo.

3.

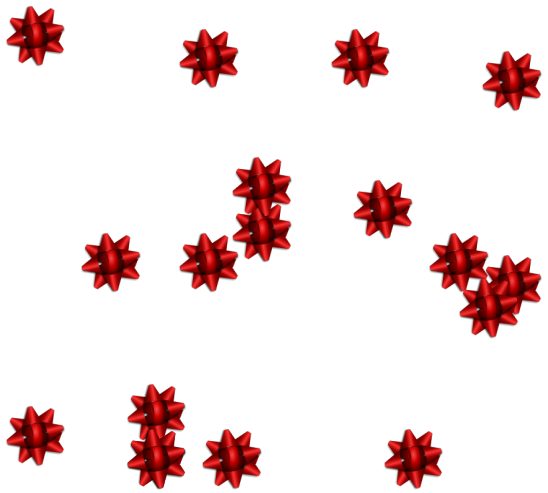

Hay 17 lazos en el grupo.

4.

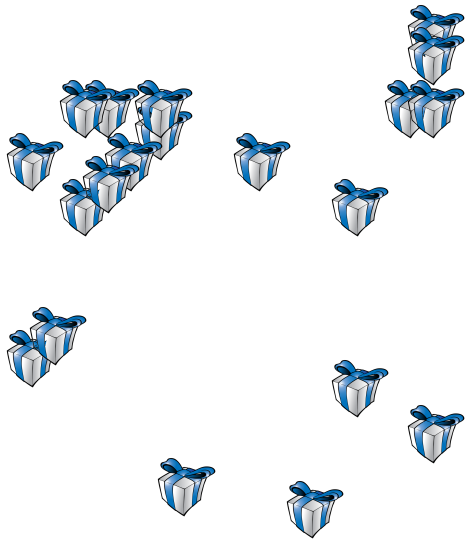

Hay 20 regalos en el grupo.