Contar Objetos de Navidad (A)

Nombre: _____ Fecha: _____

Cuenten cuántos objetos hay en cada grupo.

1.

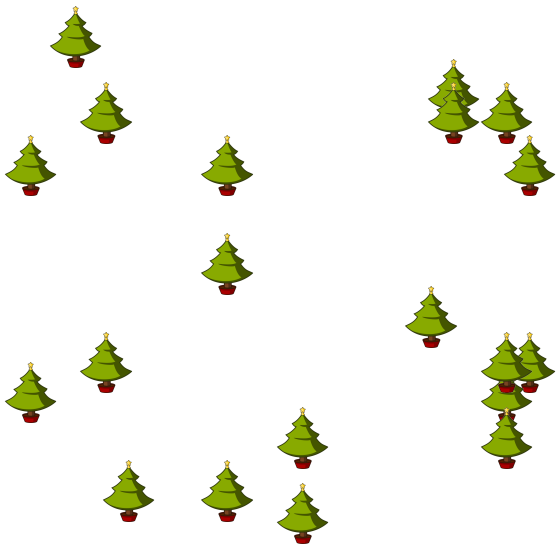

Hay _____ árboles de Navidad en el grupo.

2.

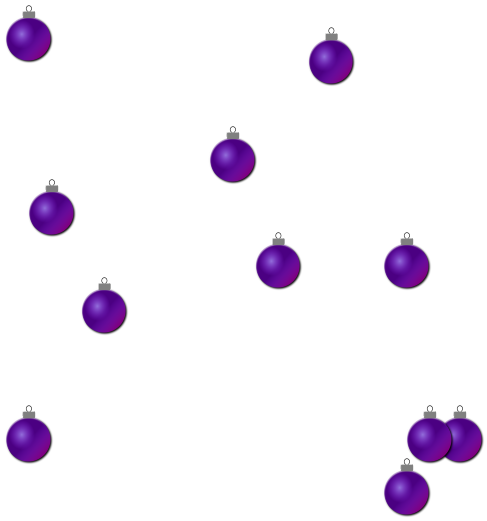

Hay _____ ornamentos en el grupo.

3.

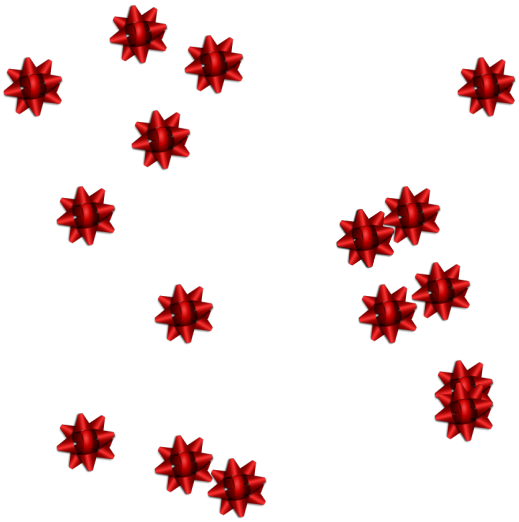

Hay _____ lazos en el grupo.

4.

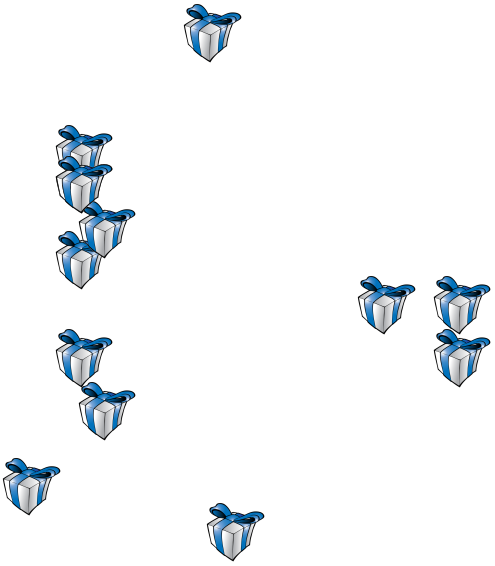

Hay _____ regalos en el grupo.

Contar Objetos de Navidad (A) Respuestas

Nombre: _____ Fecha: _____

Cuenten cuántos objetos hay en cada grupo.

1.

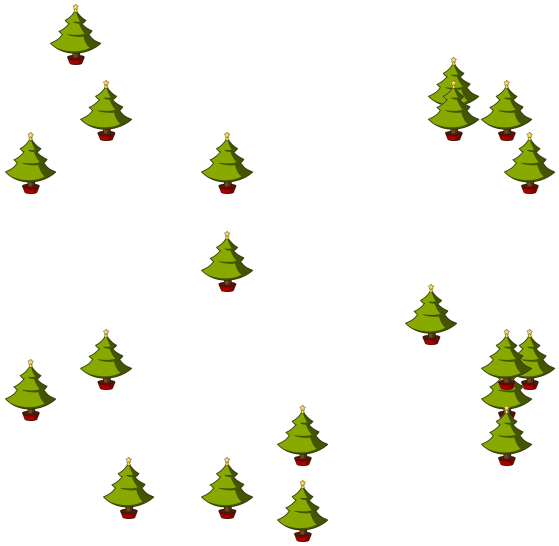

Hay __20__ árboles de Navidad en el grupo.

2.

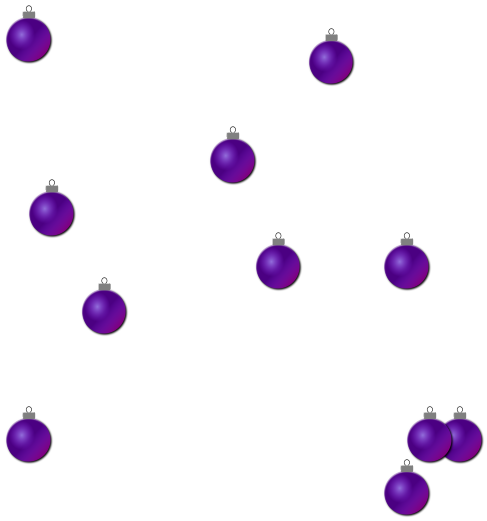

Hay __11__ ornamentos en el grupo.

3.

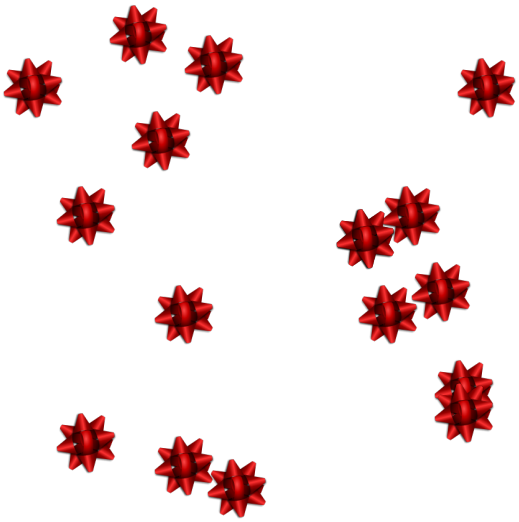

Hay __17__ lazos en el grupo.

4.

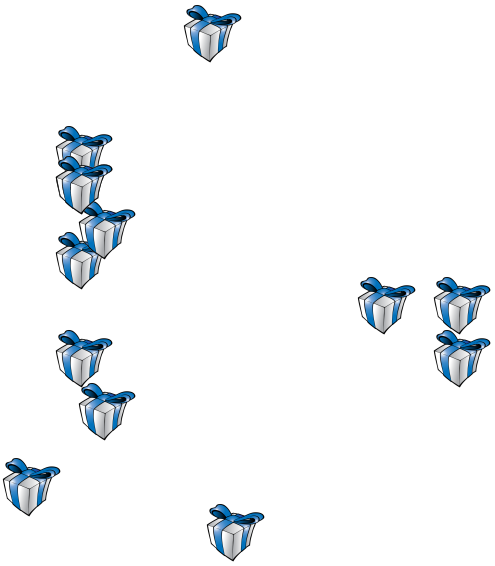

Hay __12__ regalos en el grupo.

Contar Objetos de Navidad (B)

Nombre: _____ Fecha: _____

Cuenten cuántos objetos hay en cada grupo.

1.

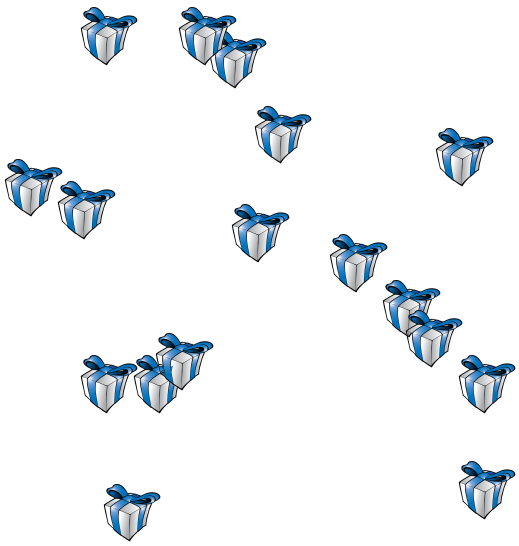

Hay _____ regalos en el grupo.

2.

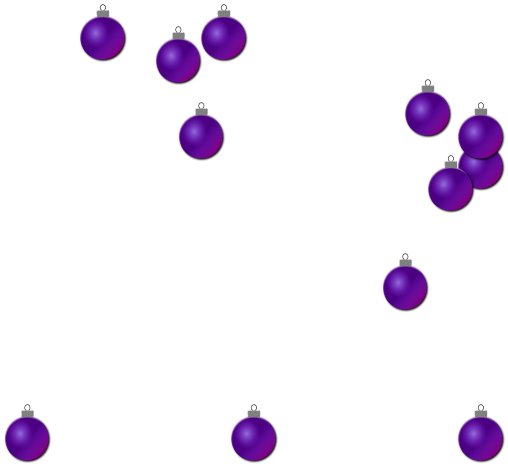

Hay _____ ornamentos en el grupo.

3.

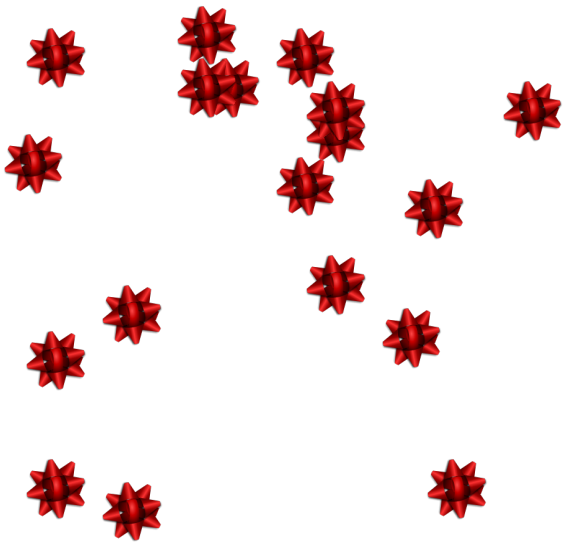

Hay _____ lazos en el grupo.

4.

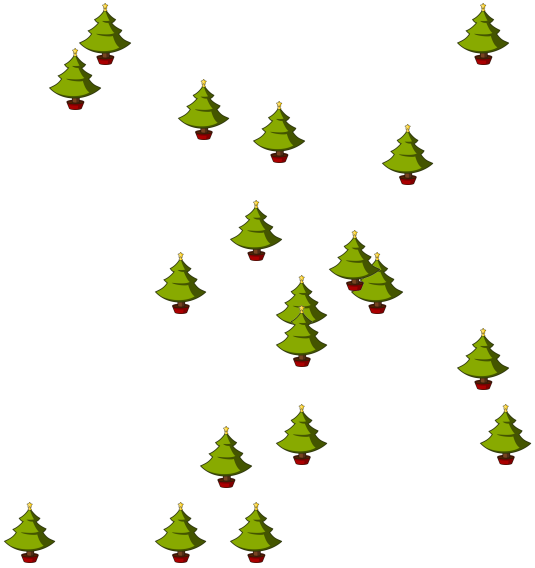

Hay _____ árboles de Navidad en el grupo.

Contar Objetos de Navidad (B) Respuestas

Nombre: _____ Fecha: _____

Cuenten cuántos objetos hay en cada grupo.

1.

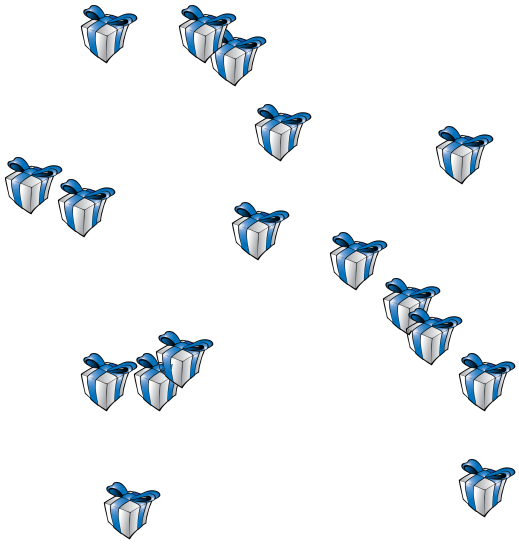

Hay 17 regalos en el grupo.

2.

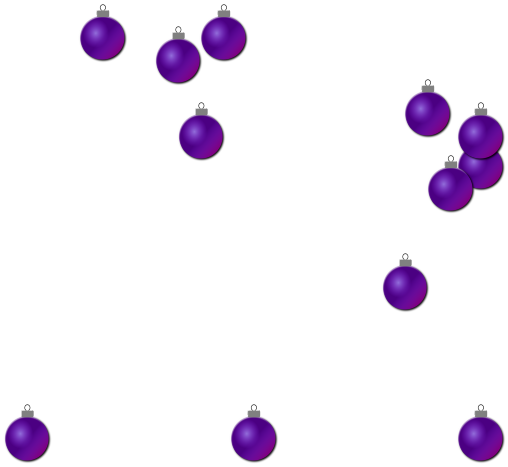

Hay 12 ornamentos en el grupo.

3.

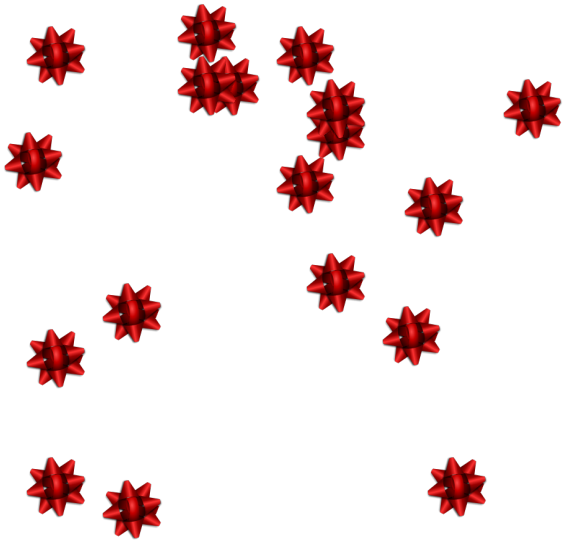

Hay 18 lazos en el grupo.

4.

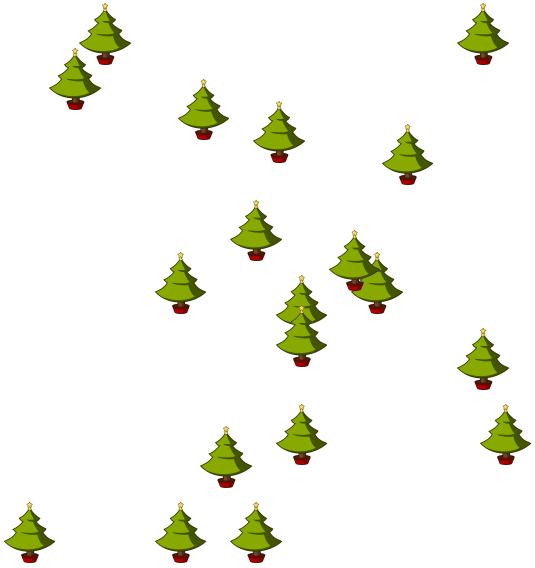

Hay 19 árboles de Navidad en el grupo.

Contar Objetos de Navidad (C)

Nombre: _____ Fecha: _____

Cuenten cuántos objetos hay en cada grupo.

1.

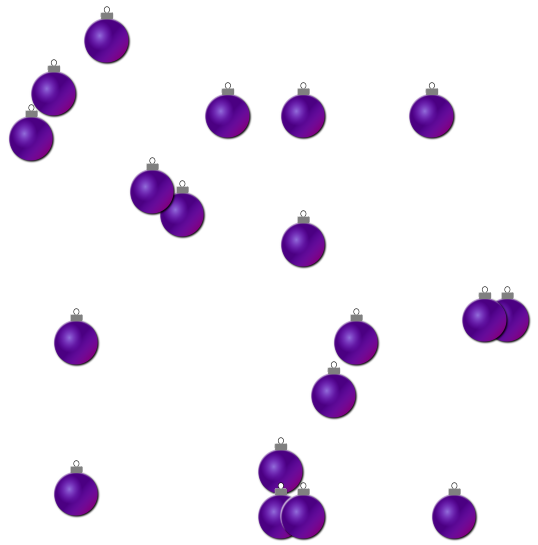

Hay _____ ornamentos en el grupo.

2.

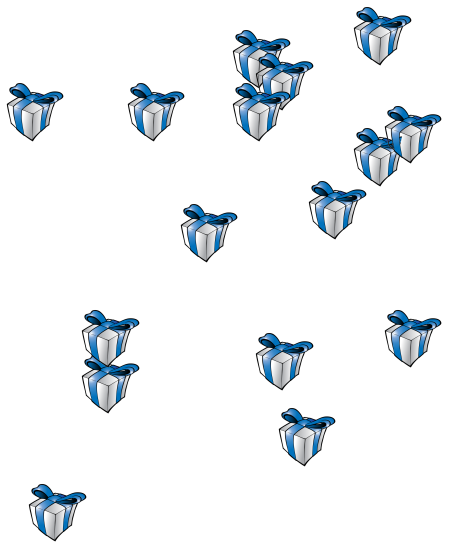

Hay _____ regalos en el grupo.

3.

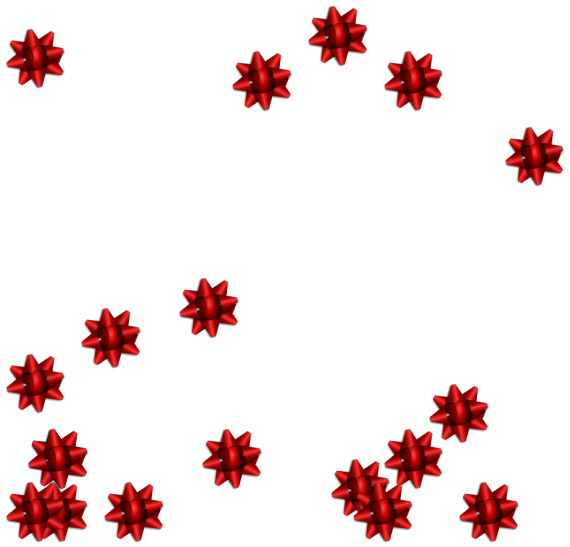

Hay _____ lazos en el grupo.

4.

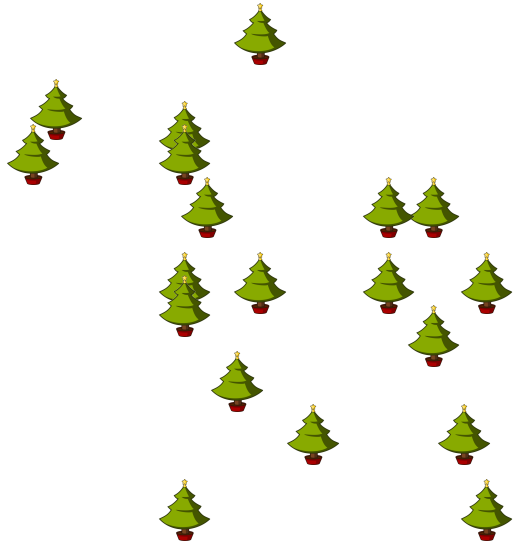

Hay _____ árboles de Navidad en el grupo.

Contar Objetos de Navidad (C) Respuestas

Nombre: _____ Fecha: _____

Cuenten cuántos objetos hay en cada grupo.

1.

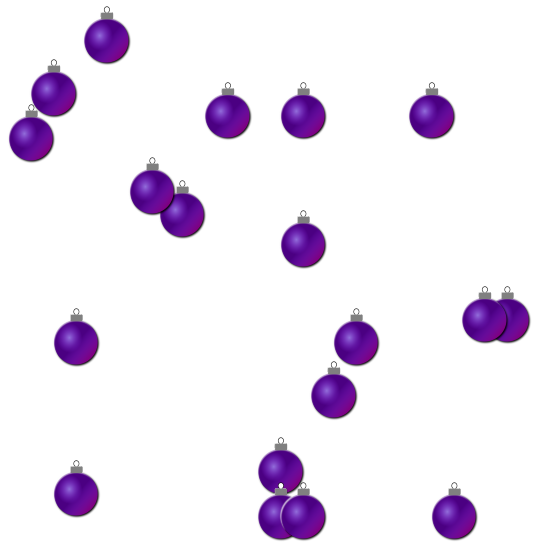

Hay __19__ ornamentos en el grupo.

2.

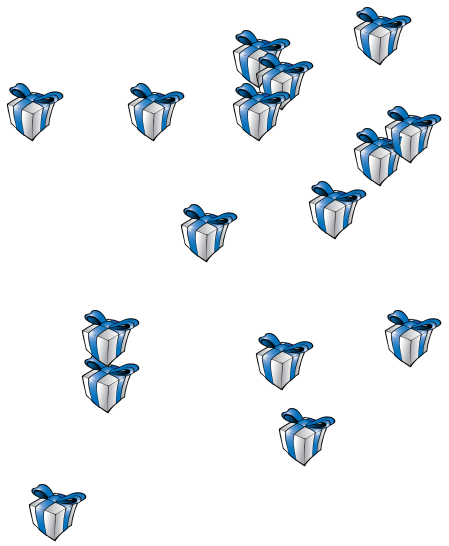

Hay __16__ regalos en el grupo.

3.

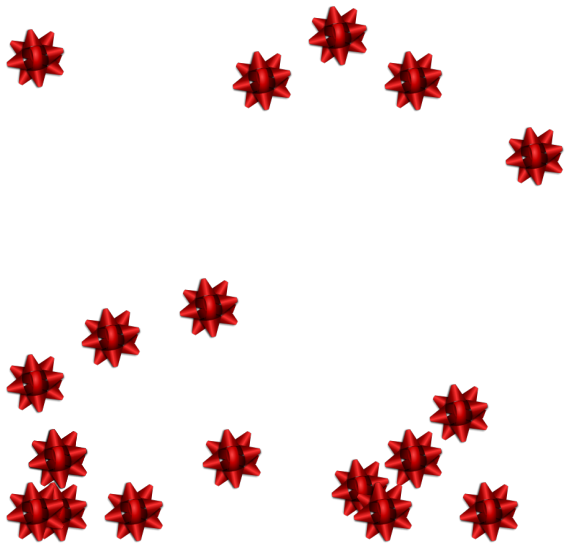

Hay __19__ lazos en el grupo.

4.

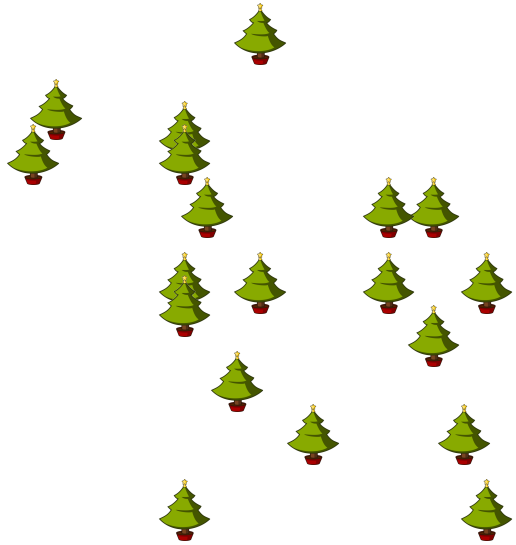

Hay __19__ árboles de Navidad en el grupo.

Contar Objetos de Navidad (D)

Nombre: _____ Fecha: _____

Cuenten cuántos objetos hay en cada grupo.

1.

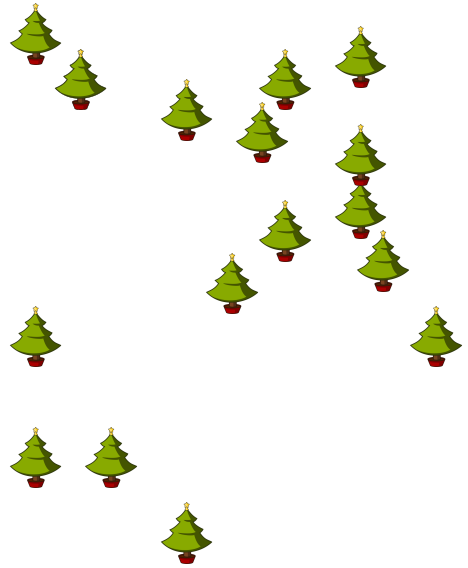

Hay _____ árboles de Navidad en el grupo.

2.

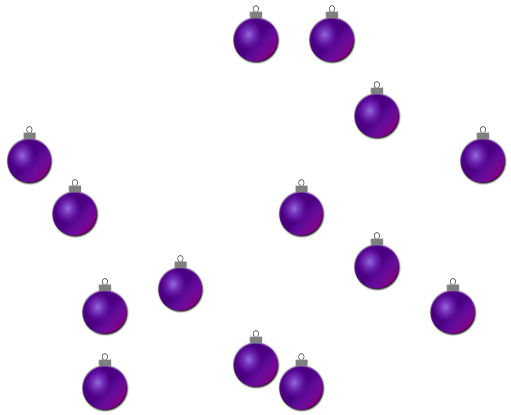

Hay _____ ornamentos en el grupo.

3.

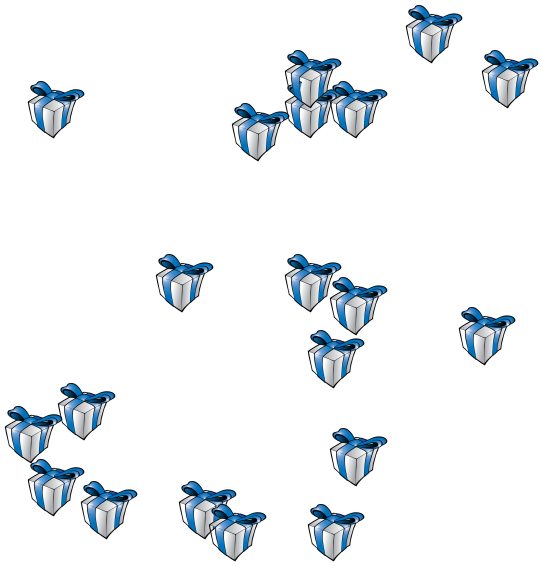

Hay _____ regalos en el grupo.

4.

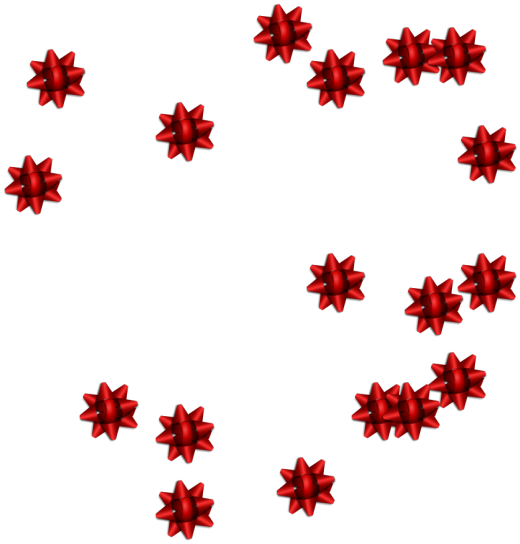

Hay _____ lazos en el grupo.

Contar Objetos de Navidad (D) Respuestas

Nombre: _____ Fecha: _____

Cuenten cuántos objetos hay en cada grupo.

1.

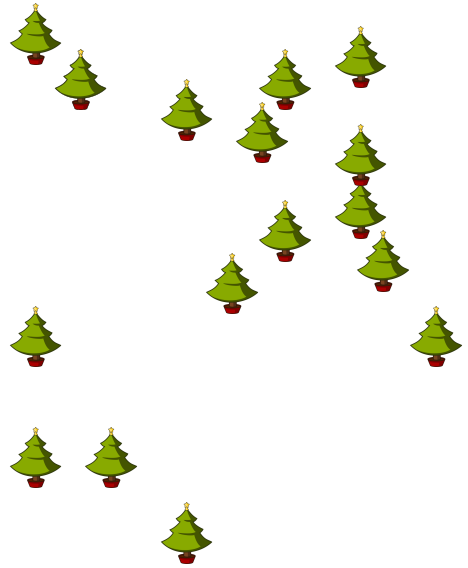

Hay __16__ árboles de Navidad en el grupo.

2.

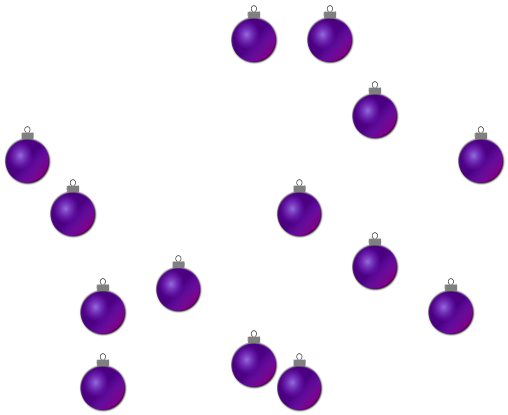

Hay __14__ ornamentos en el grupo.

3.

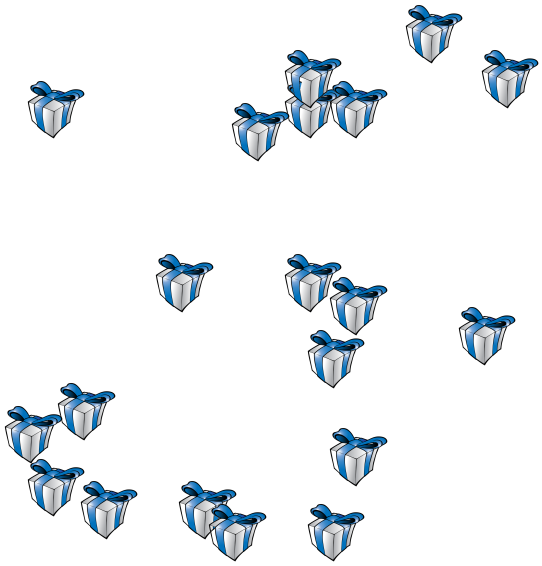

Hay __20__ regalos en el grupo.

4.

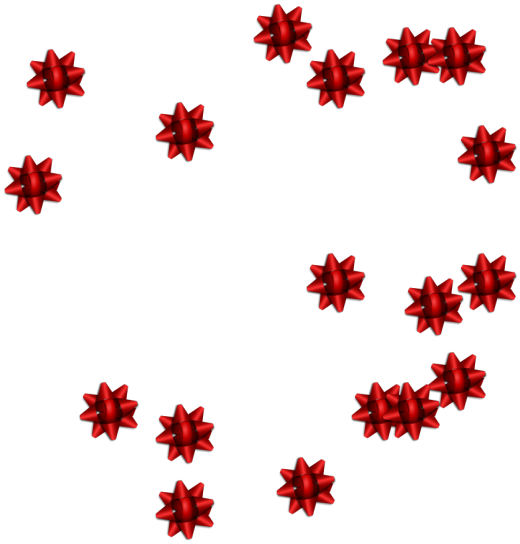

Hay __18__ lazos en el grupo.

Contar Objetos de Navidad (E)

Nombre: _____ Fecha: _____

Cuenten cuántos objetos hay en cada grupo.

1.

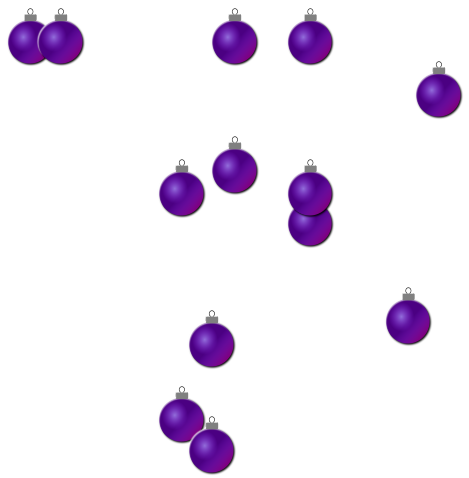

Hay _____ ornamentos en el grupo.

2.

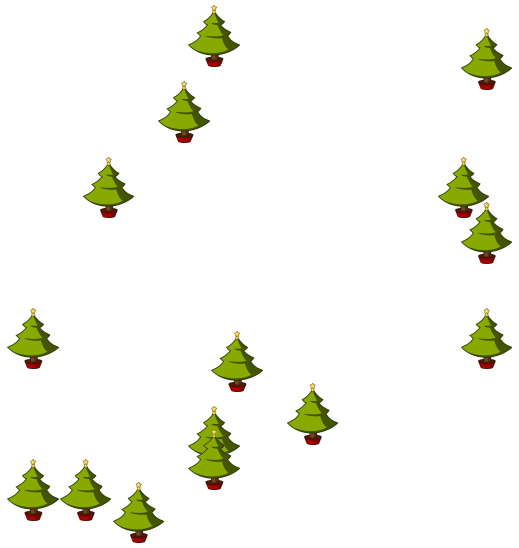

Hay _____ árboles de Navidad en el grupo.

3.

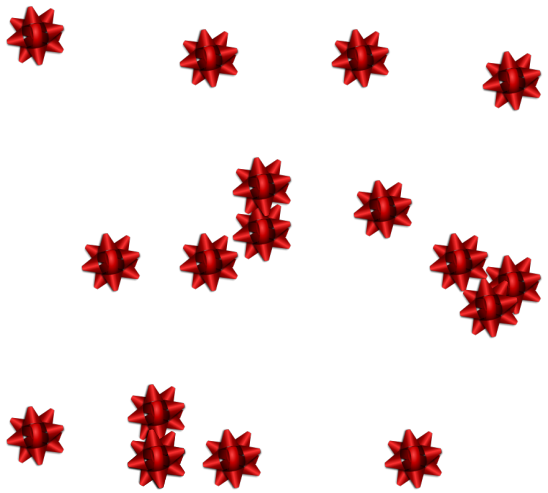

Hay _____ lazos en el grupo.

4.

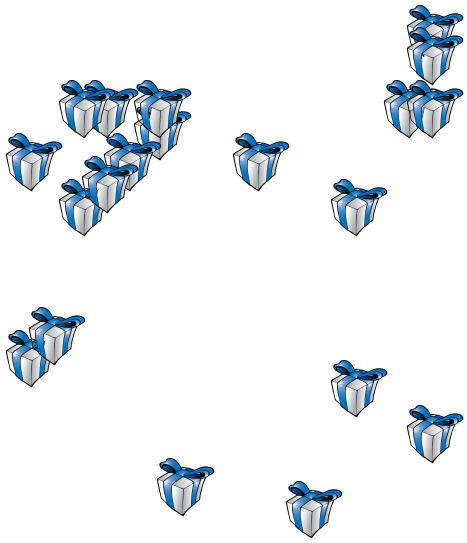

Hay _____ regalos en el grupo.

Contar Objetos de Navidad (E) Respuestas

Nombre: _____ Fecha: _____

Cuenten cuántos objetos hay en cada grupo.

1.

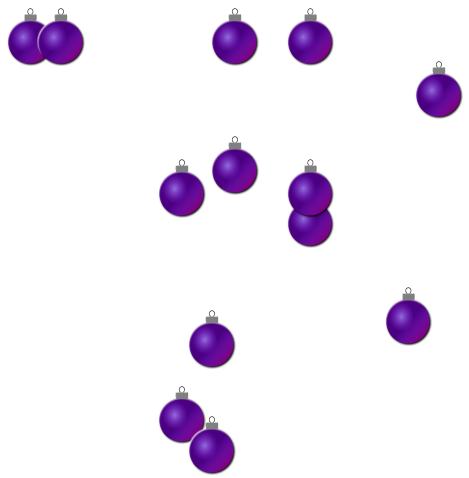

Hay 13 ornamentos en el grupo.

2.

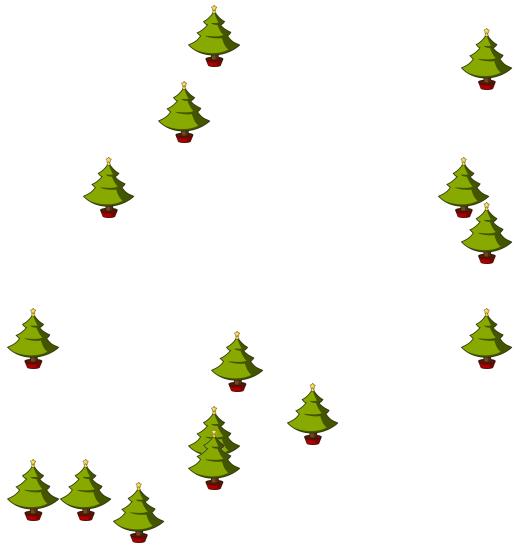

Hay 15 árboles de Navidad en el grupo.

3.

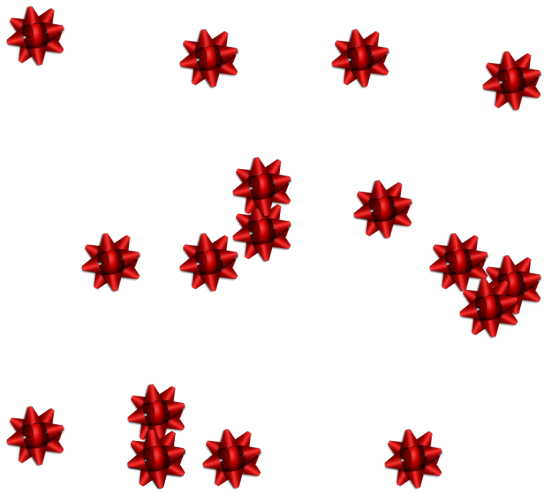

Hay 17 lazos en el grupo.

4.

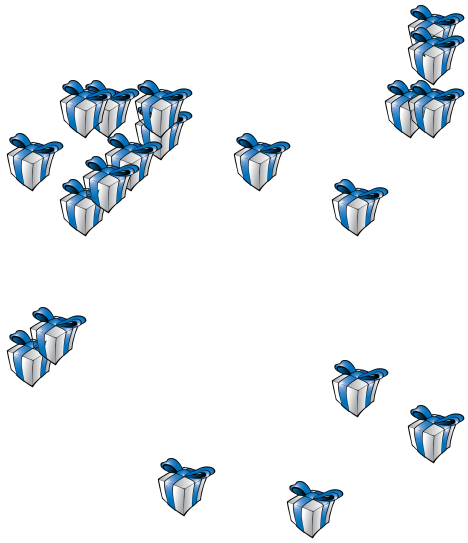

Hay 20 regalos en el grupo.

Contar Objetos de Navidad (F)

Nombre: _____ Fecha: _____

Cuenten cuántos objetos hay en cada grupo.

1.

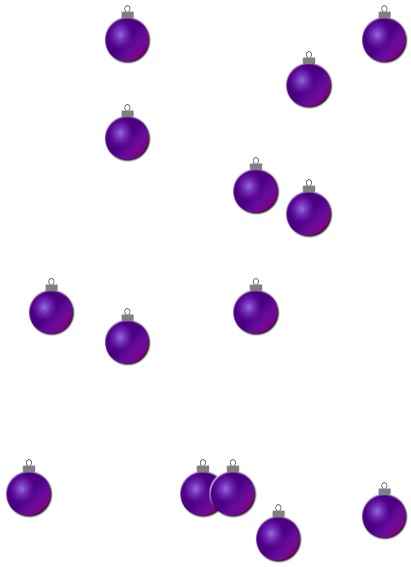

Hay _____ ornamentos en el grupo.

2.

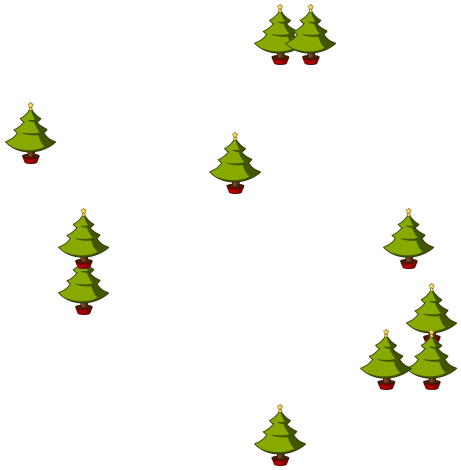

Hay _____ árboles de Navidad en el grupo.

3.

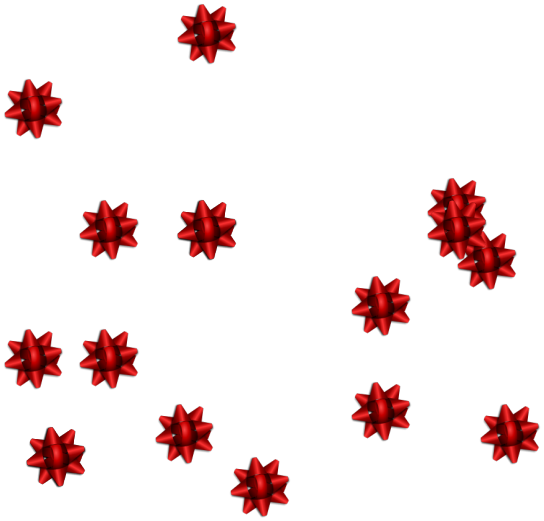

Hay _____ lazos en el grupo.

4.

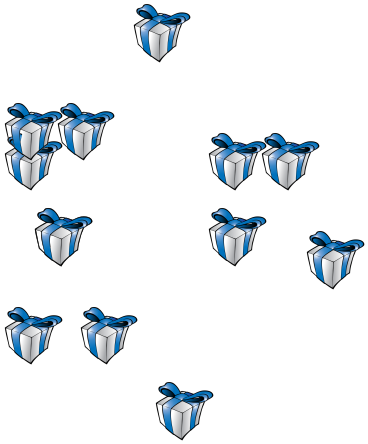

Hay _____ regalos en el grupo.

Contar Objetos de Navidad (F) Respuestas

Nombre: _____ Fecha: _____

Cuenten cuántos objetos hay en cada grupo.

1.

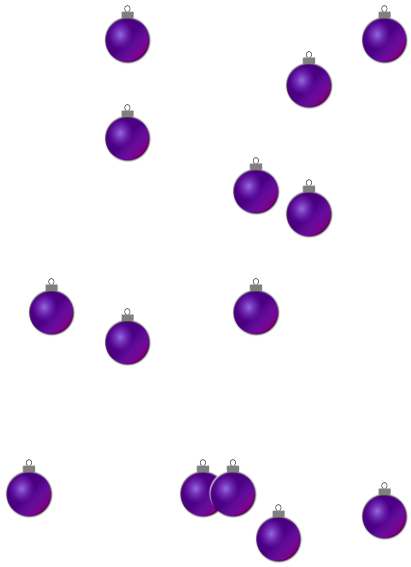

Hay __14__ ornamentos en el grupo.

2.

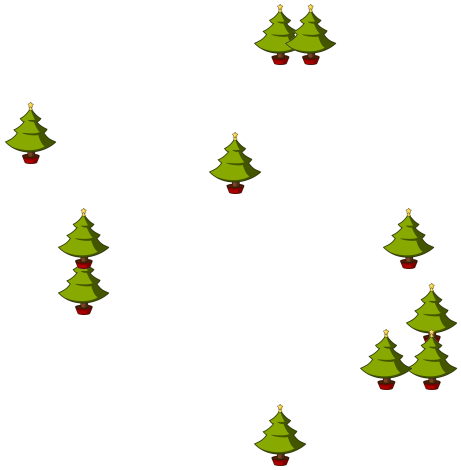

Hay __11__ árboles de Navidad en el grupo.

3.

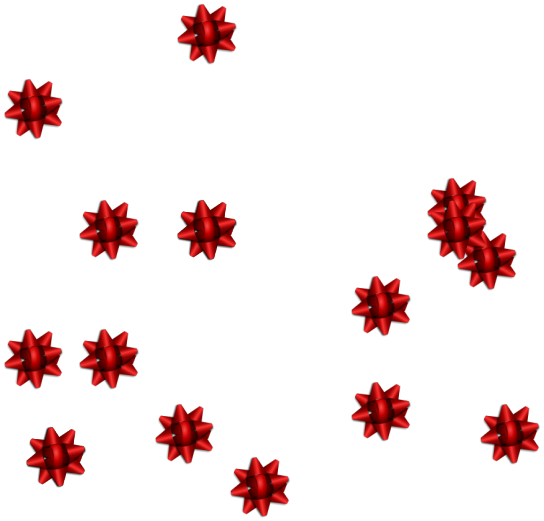

Hay __15__ lazos en el grupo.

4.

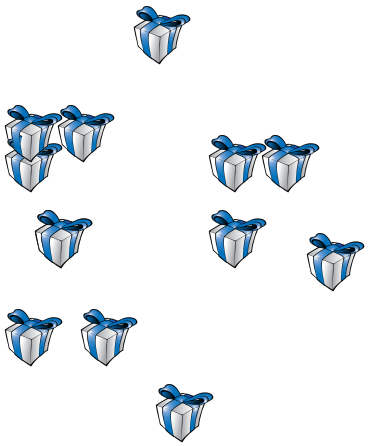

Hay __12__ regalos en el grupo.

Contar Objetos de Navidad (G)

Nombre: _____ Fecha: _____

Cuenten cuántos objetos hay en cada grupo.

1.

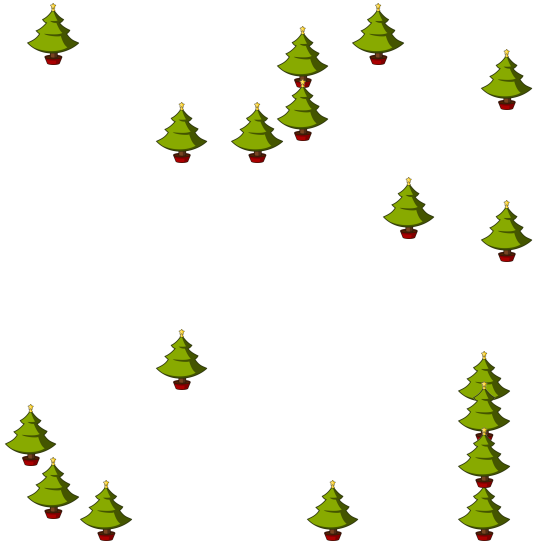

Hay _____ árboles de Navidad en el grupo.

2.

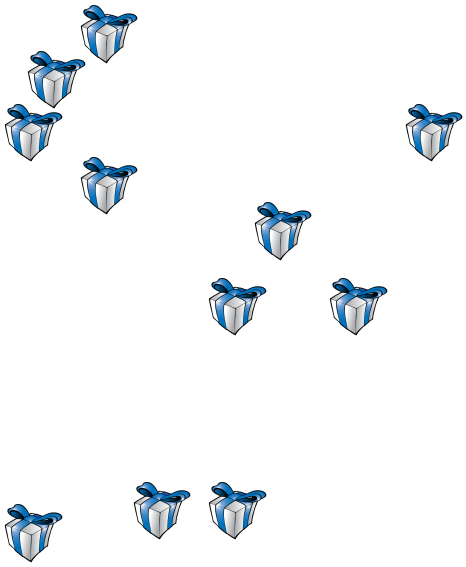

Hay _____ regalos en el grupo.

3.

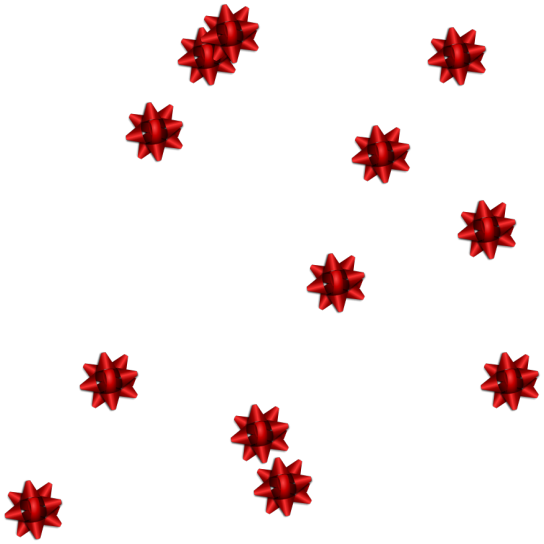

Hay _____ lazos en el grupo.

4.

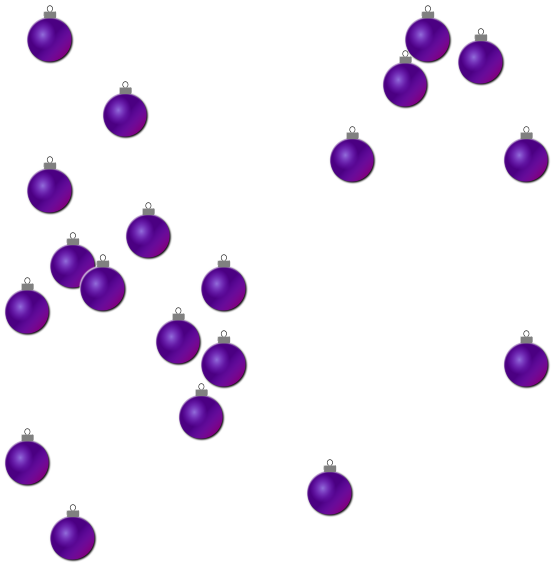

Hay _____ ornamentos en el grupo.

Contar Objetos de Navidad (G) Respuestas

Nombre: _____ Fecha: _____

Cuenten cuántos objetos hay en cada grupo.

1.

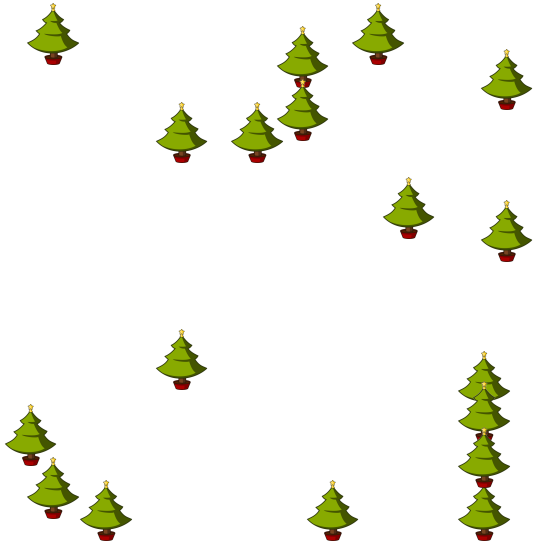

Hay __18__ árboles de Navidad en el grupo.

2.

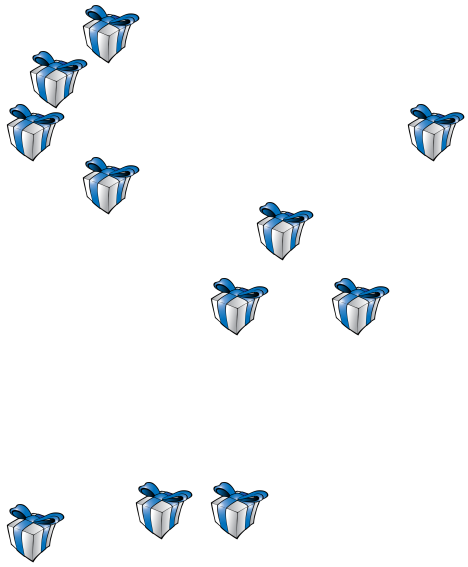

Hay __11__ regalos en el grupo.

3.

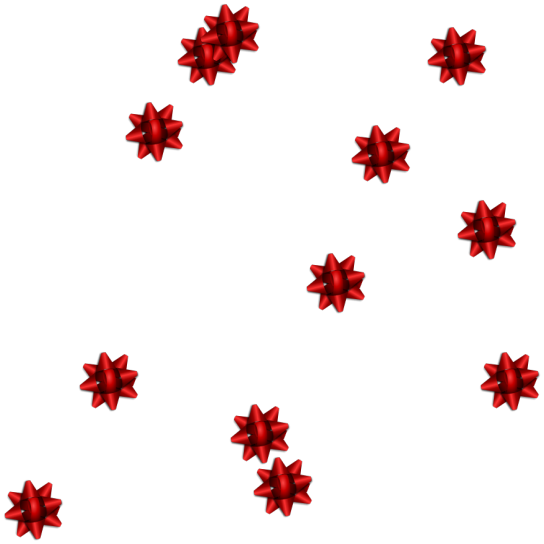

Hay __12__ lazos en el grupo.

4.

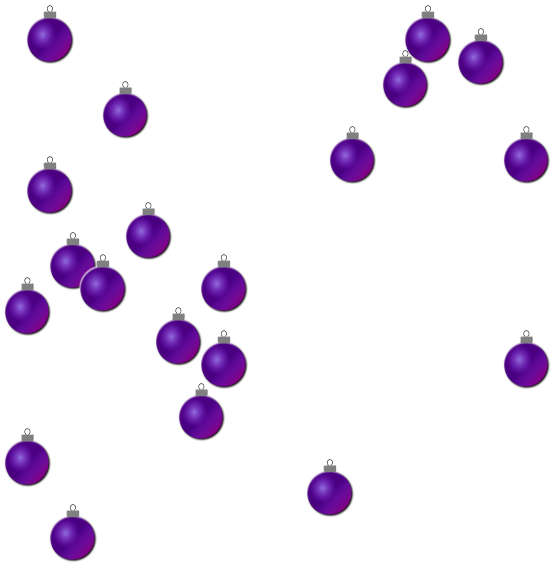

Hay __20__ ornamentos en el grupo.

Contar Objetos de Navidad (H)

Nombre: _____ Fecha: _____

Cuenten cuántos objetos hay en cada grupo.

1.

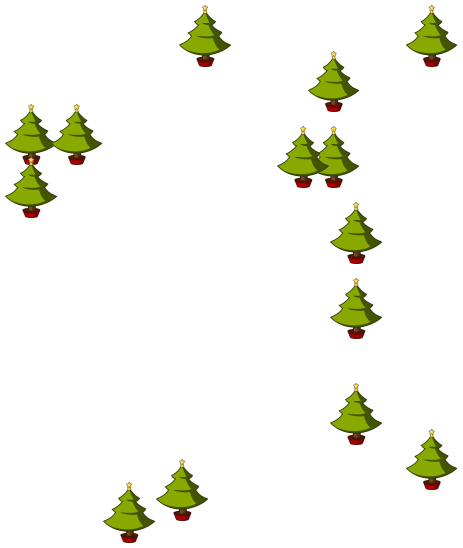

Hay _____ árboles de Navidad en el grupo.

2.

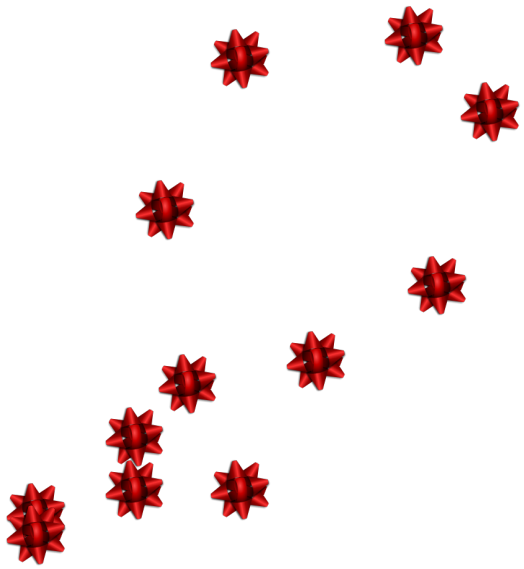

Hay _____ lazos en el grupo.

3.

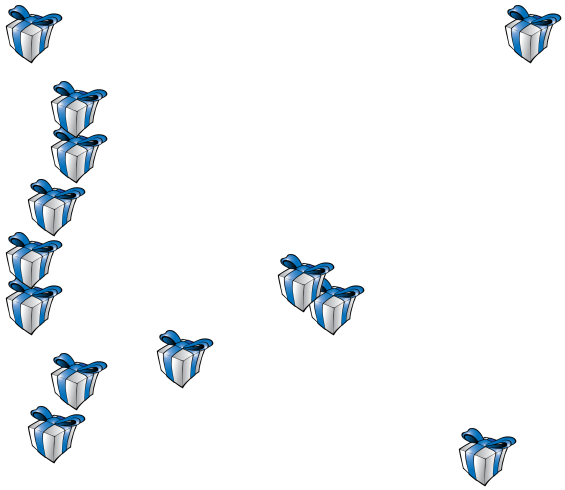

Hay _____ regalos en el grupo.

4.

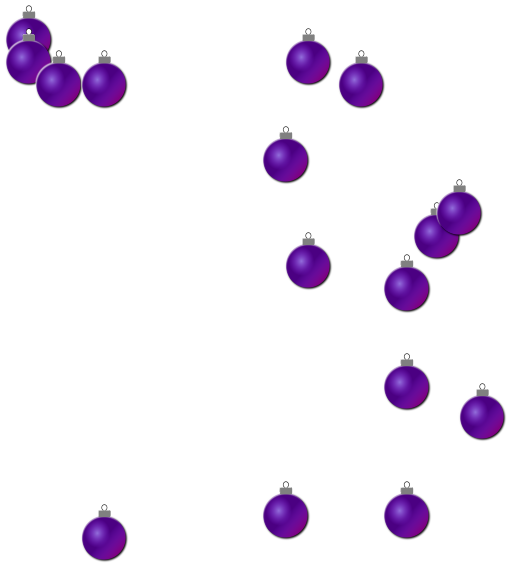

Hay _____ ornamentos en el grupo.

Contar Objetos de Navidad (H) Respuestas

Nombre: _____ Fecha: _____

Cuenten cuántos objetos hay en cada grupo.

1.

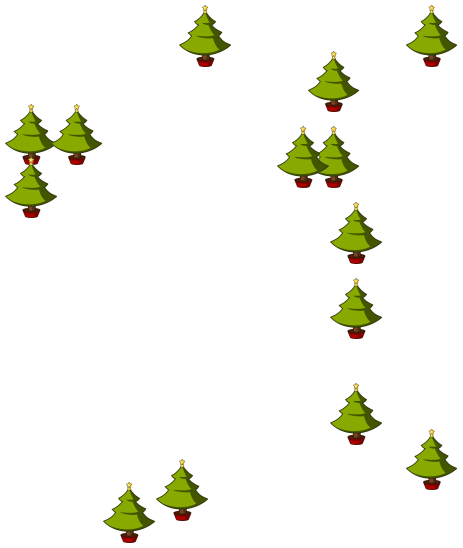

Hay __14__ árboles de Navidad en el grupo.

2.

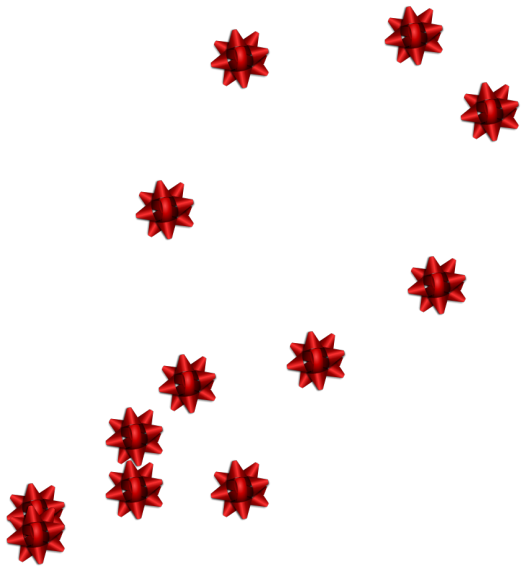

Hay __12__ lazos en el grupo.

3.

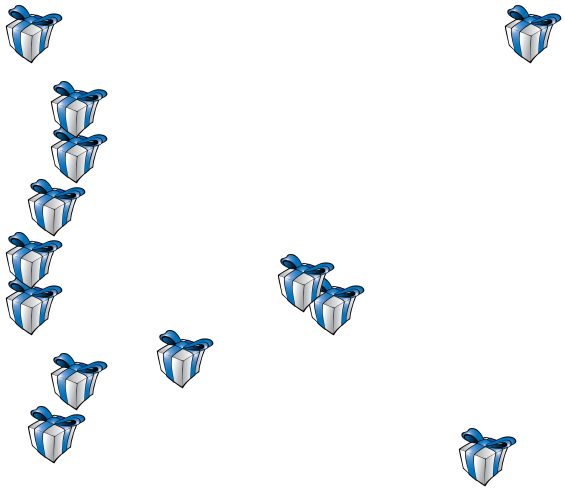

Hay __13__ regalos en el grupo.

4.

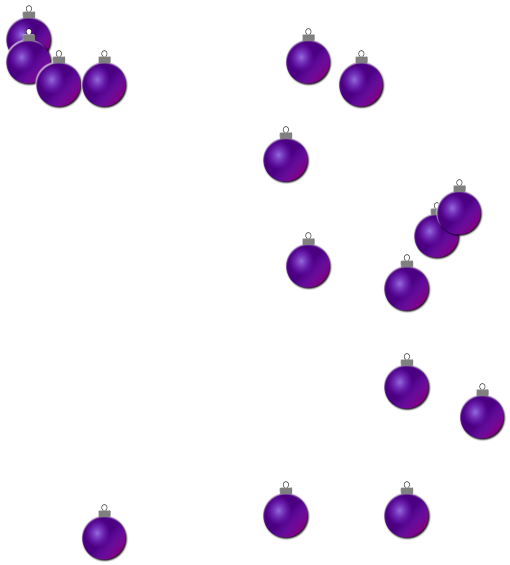

Hay __16__ ornamentos en el grupo.

Contar Objetos de Navidad (I)

Nombre: _____ Fecha: _____

Cuenten cuántos objetos hay en cada grupo.

1.

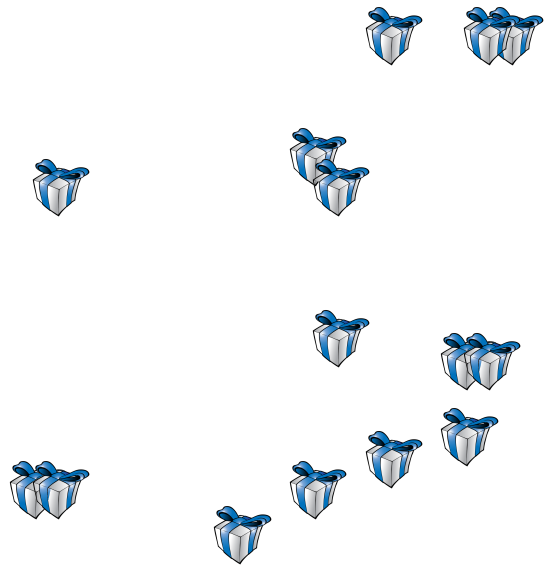

Hay _____ regalos en el grupo.

2.

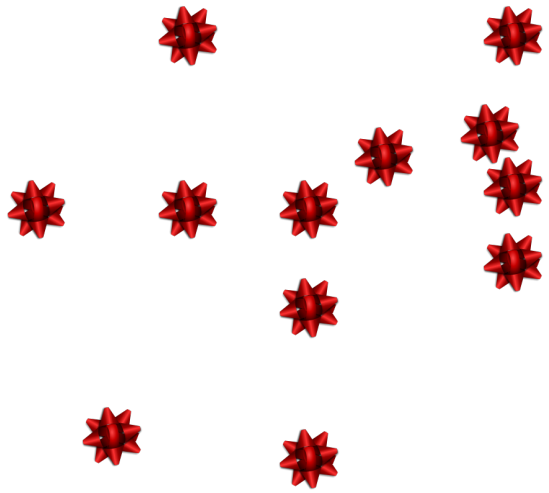

Hay _____ lazos en el grupo.

3.

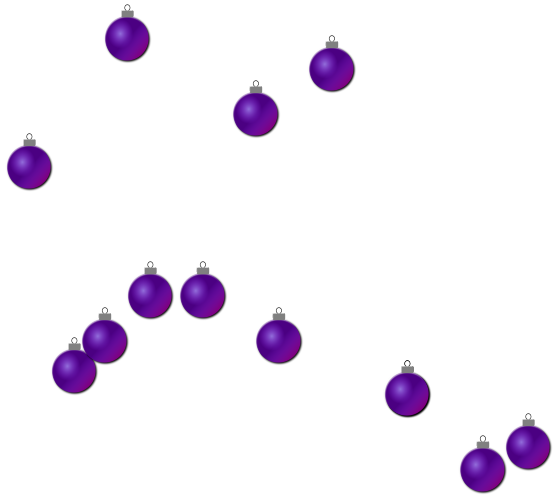

Hay _____ ornamentos en el grupo.

4.

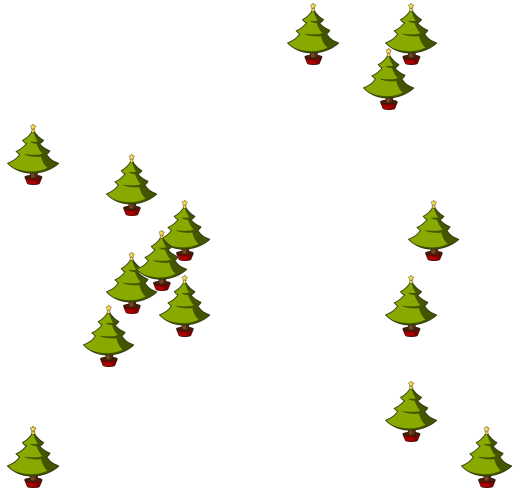

Hay _____ árboles de Navidad en el grupo.

Contar Objetos de Navidad (I) Respuestas

Nombre: _____ Fecha: _____

Cuenten cuántos objetos hay en cada grupo.

1.

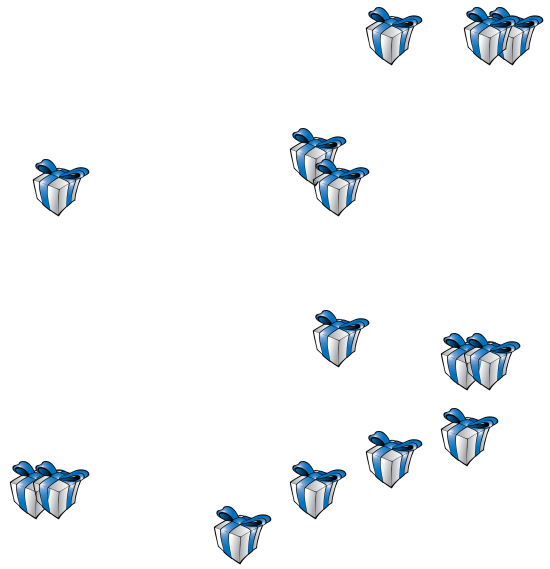

Hay __15__ regalos en el grupo.

2.

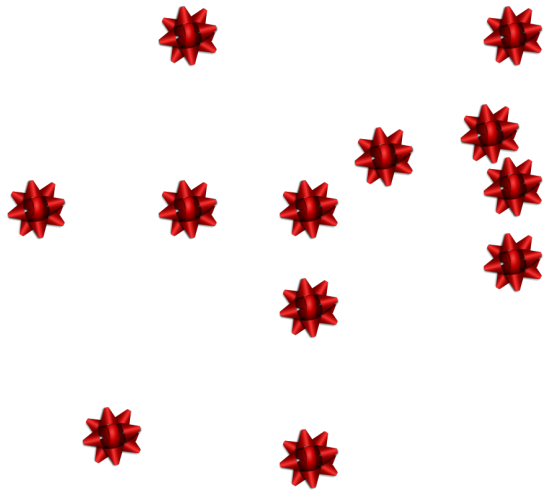

Hay __12__ lazos en el grupo.

3.

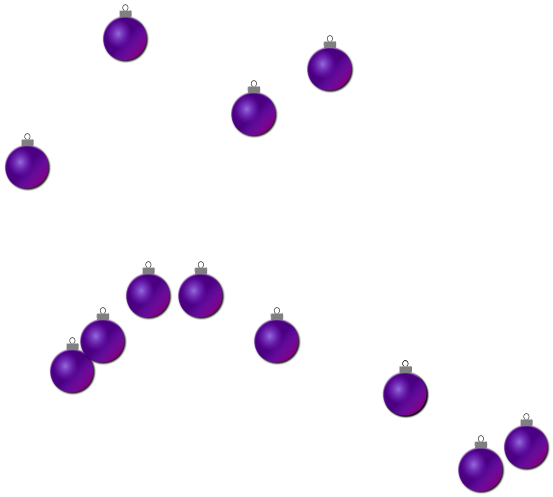

Hay __13__ ornamentos en el grupo.

4.

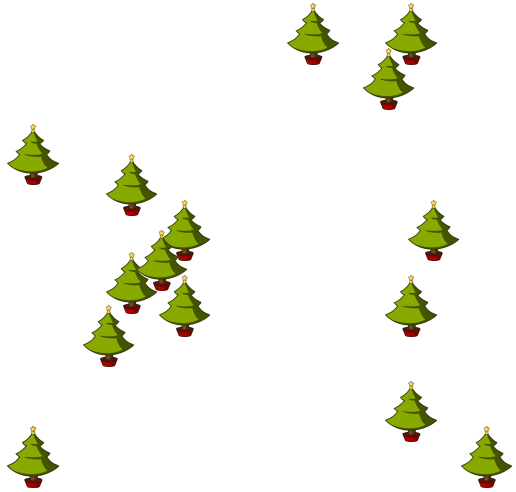

Hay __16__ árboles de Navidad en el grupo.

Contar Objetos de Navidad (J)

Nombre: _____ Fecha: _____

Cuenten cuántos objetos hay en cada grupo.

1.

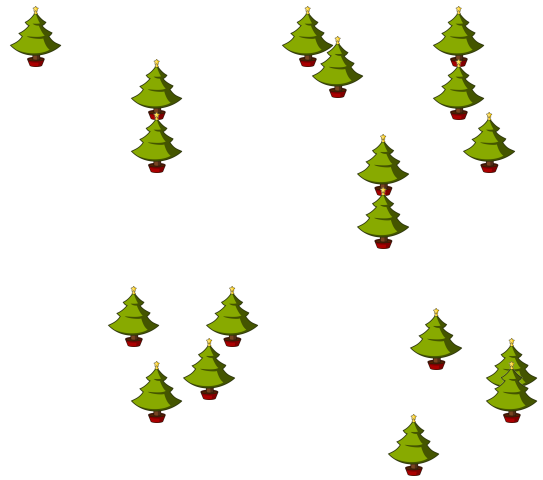

Hay _____ árboles de Navidad en el grupo.

2.

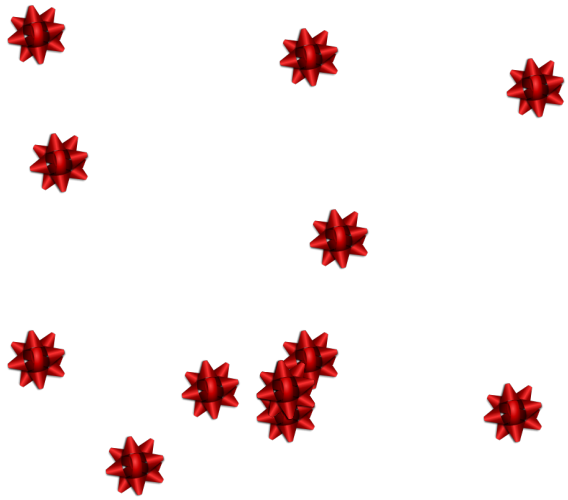

Hay _____ lazos en el grupo.

3.

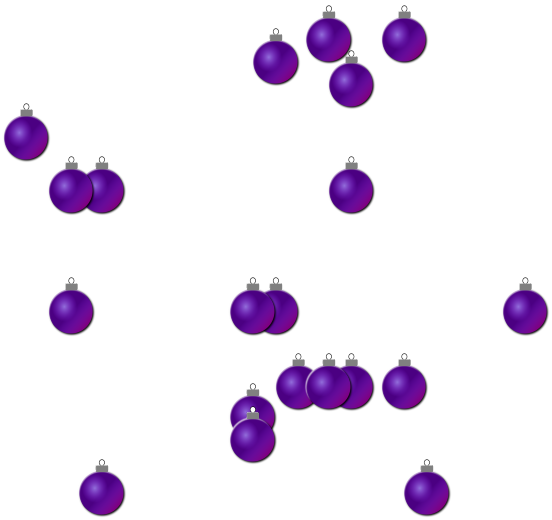

Hay _____ ornamentos en el grupo.

4.

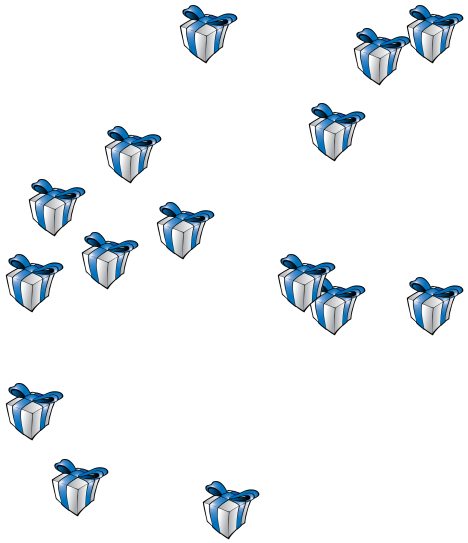

Hay _____ regalos en el grupo.

Contar Objetos de Navidad (J) Respuestas

Nombre: _____ Fecha: _____

Cuenten cuántos objetos hay en cada grupo.

1.

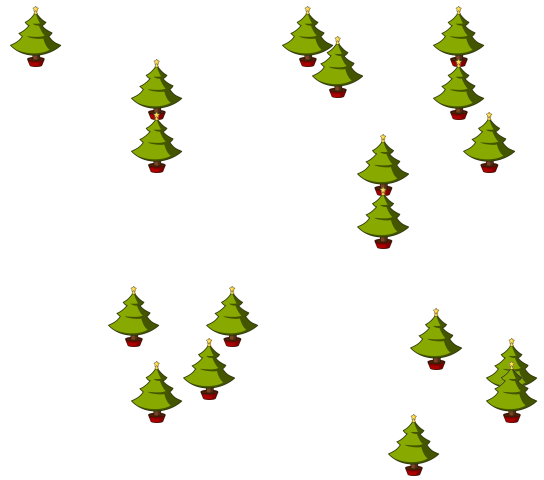

Hay 18 árboles de Navidad en el grupo.

2.

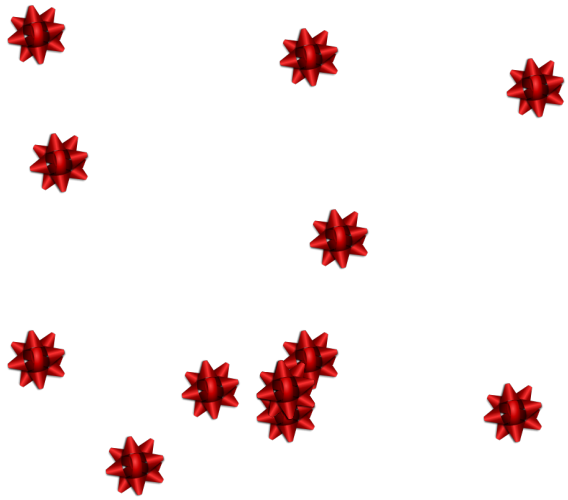

Hay 13 lazos en el grupo.

3.

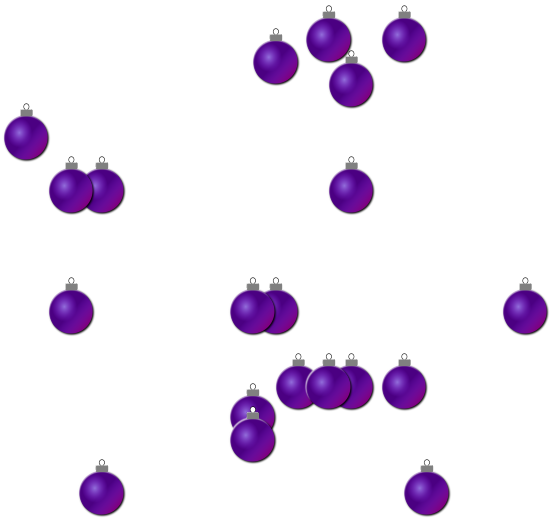

Hay 20 ornamentos en el grupo.

4.

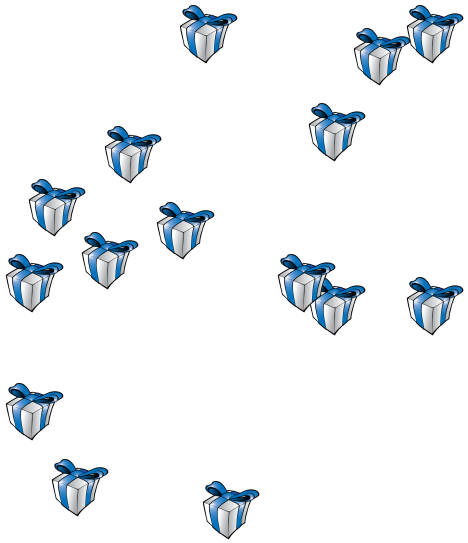

Hay 15 regalos en el grupo.