Contar Objetos de Navidad (C)

Nombre: _____ Fecha: _____

Cuenten cuántos objetos hay en cada grupo.

1.

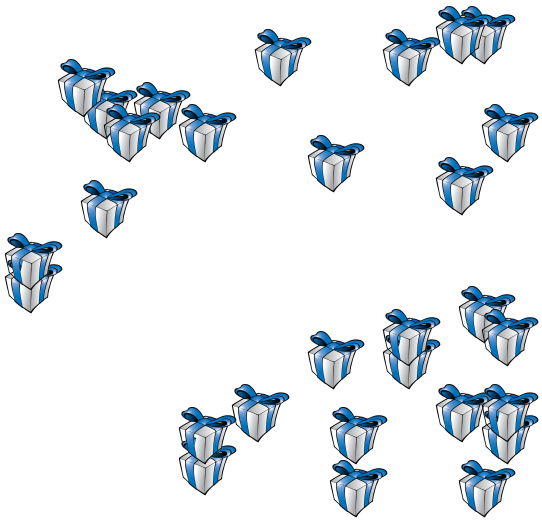

Hay _____ regalos en el grupo.

2.

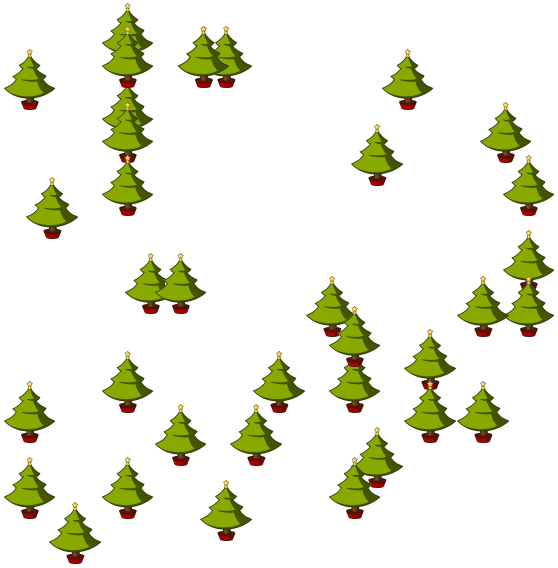

Hay _____ árboles de Navidad en el grupo.

3.

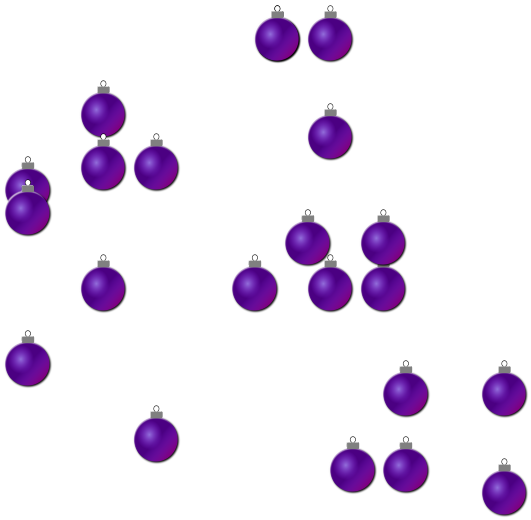

Hay _____ ornamentos en el grupo.

4.

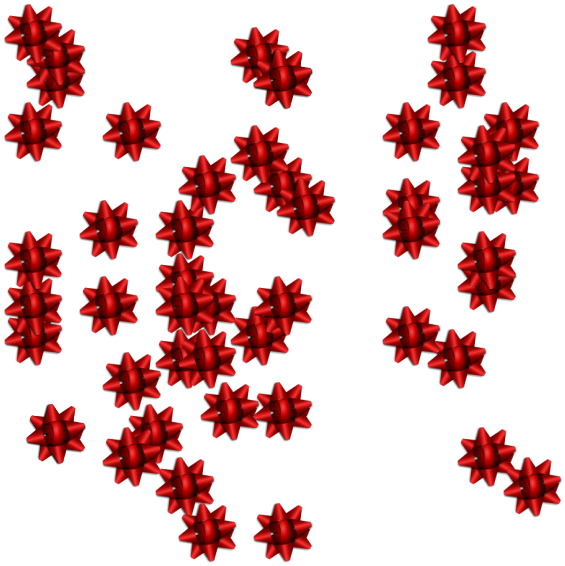

Hay _____ lazos en el grupo.

Contar Objetos de Navidad (C) Respuestas

Nombre: _____ Fecha: _____

Cuenten cuántos objetos hay en cada grupo.

1.

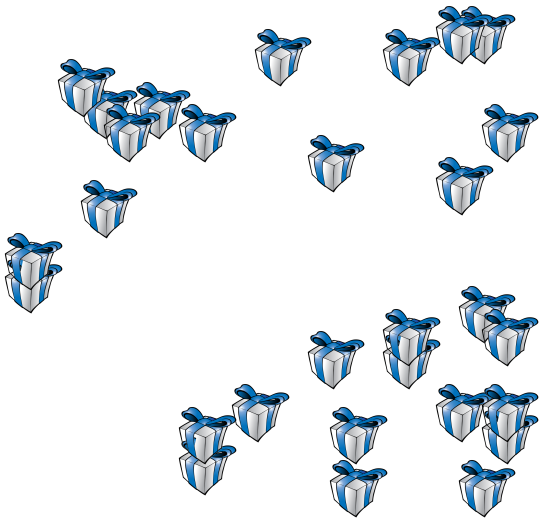

Hay 29 regalos en el grupo.

2.

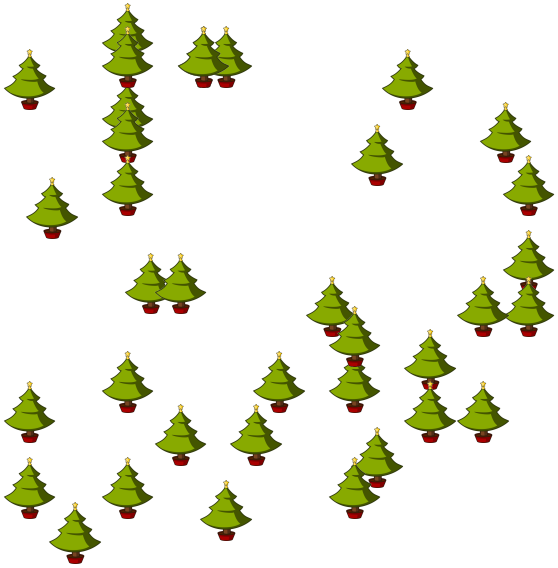

Hay 35 árboles de Navidad en el grupo.

3.

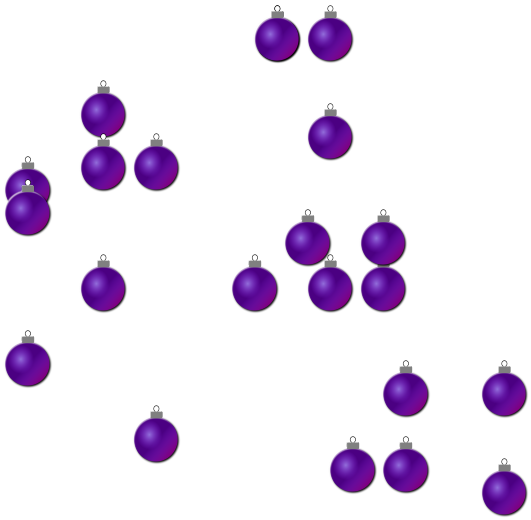

Hay 21 ornamentos en el grupo.

4.

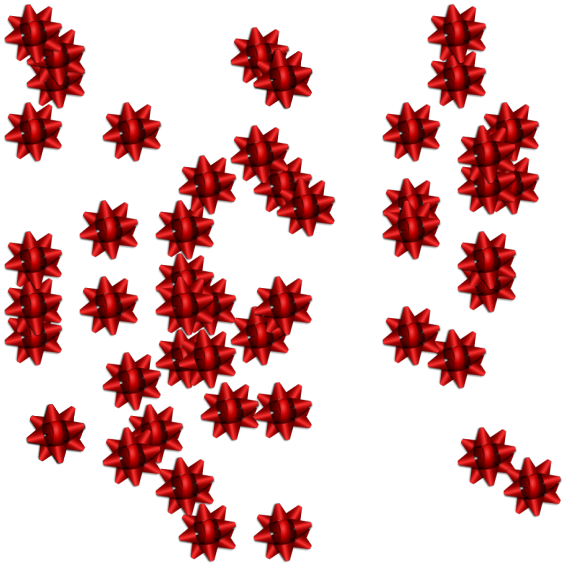

Hay 48 lazos en el grupo.