Frecuencias de Huevos de Pascuas (A)

Nombre: _____ Fecha: _____ Puntuación: _____

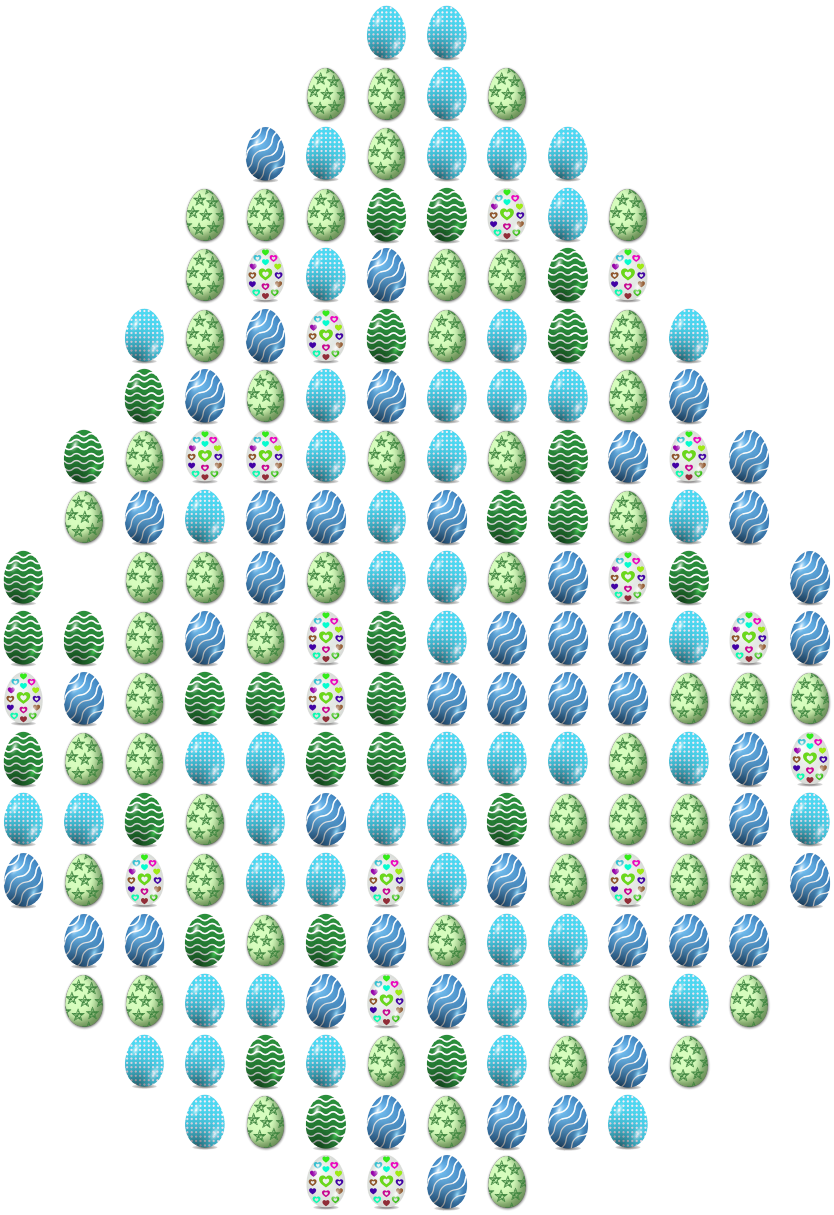

Determinen la frecuencia, la frecuencia relativa, y el porcentaje (hasta un lugar decimal) de cada elemento.

Objeto	Frecuencia	Frecuencia Relativa	Porcentaje

Frecuencias de Huevos de Pascuas (A) Respuestas

Nombre: _____ Fecha: _____ Puntuación: _____

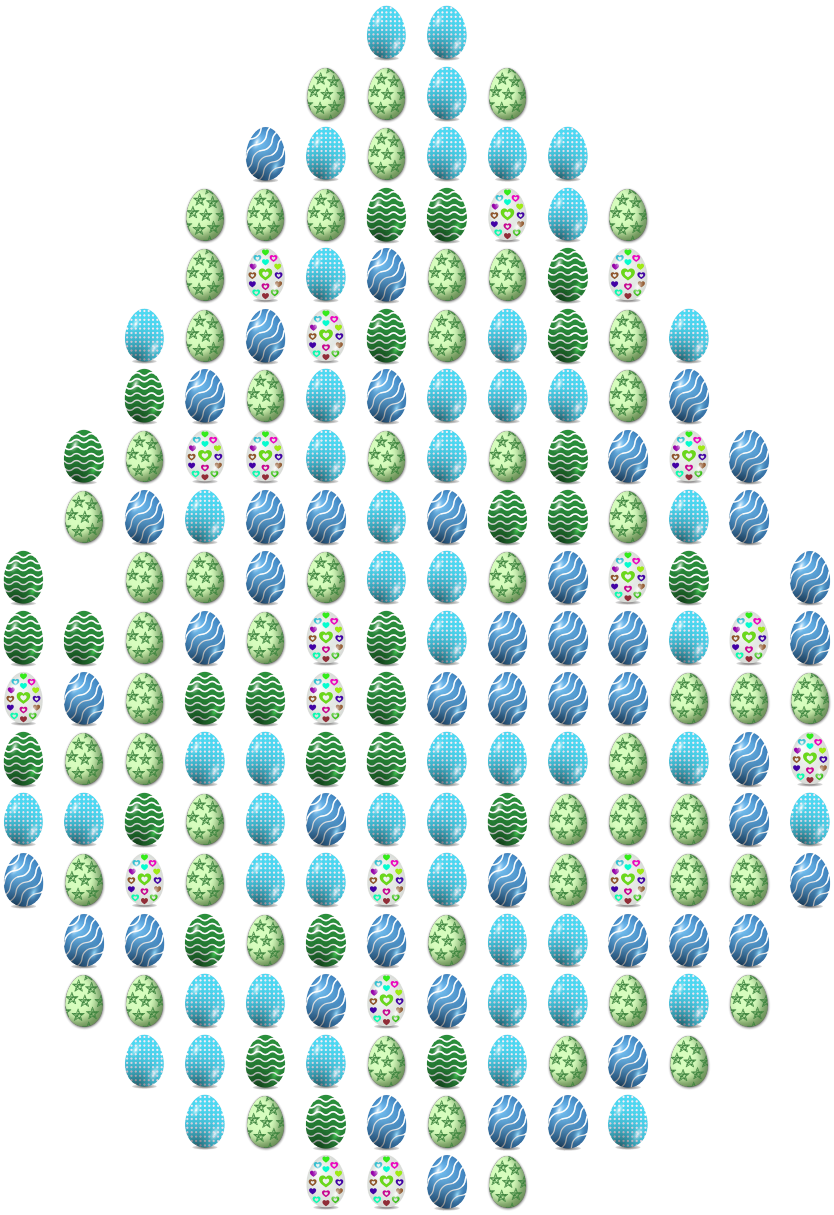

Determinen la frecuencia, la frecuencia relativa, y el porcentaje (hasta un lugar decimal) de cada elemento.

Objeto	Frecuencia	Frecuencia Relativa	Porcentaje
	55	$55/200 = 11/40$	27.5%
	28	$28/200 = 7/50$	14%
	45	$45/200 = 9/40$	22.5%
	53	$53/200$	26.5%
	19	$19/200$	9.5%