# Frecuencias de Huevos de Pascuas (D)

Nombre: _____ Fecha: _____ Puntuación: _____

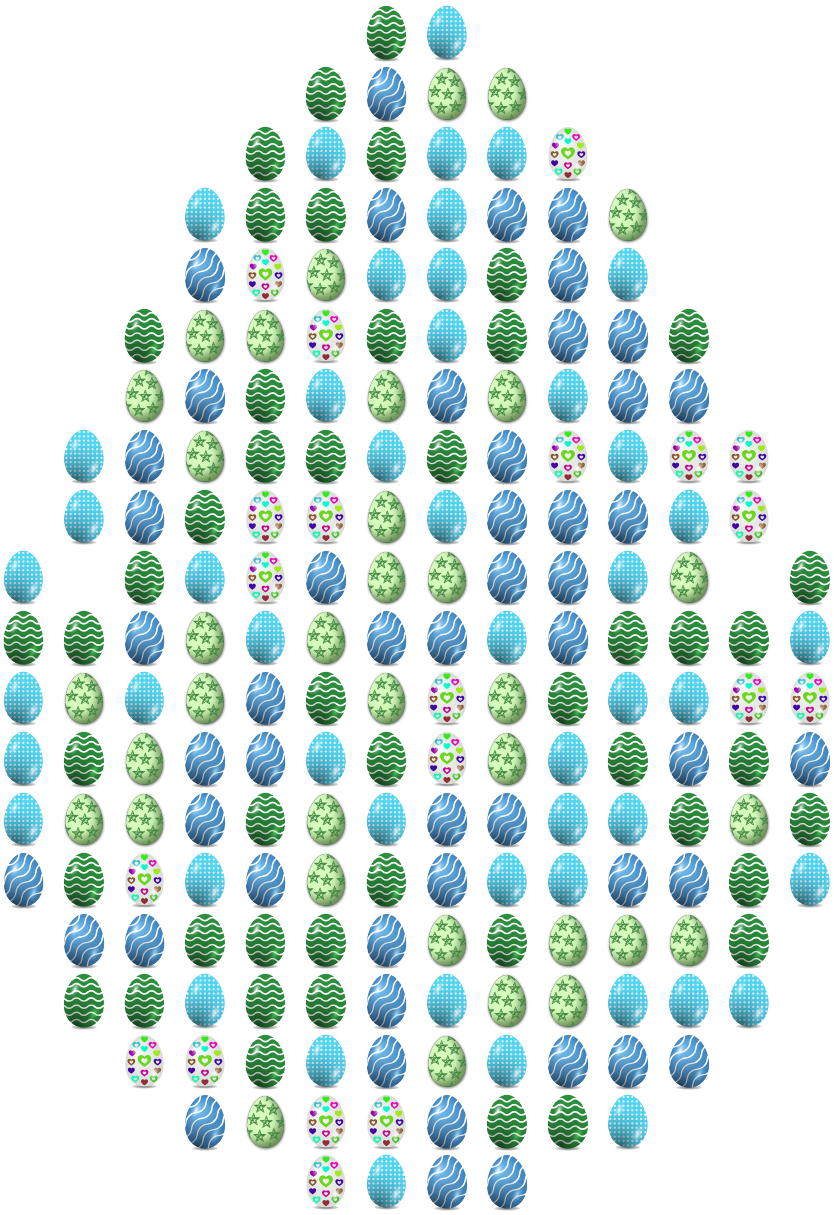

Determinen la frecuencia, la frecuencia relativa, y el porcentaje (hasta un lugar decimal) de cada elemento.

| Objeto | Frecuencia | Frecuencia Relativa | Porcentaje |
|---|---|---|---|
| | | | |
| | | | |
| | | | |
| | | | |
| | | | |

# Frecuencias de Huevos de Pascuas (D) Respuestas

Nombre: _____ Fecha: _____ Puntuación: _____

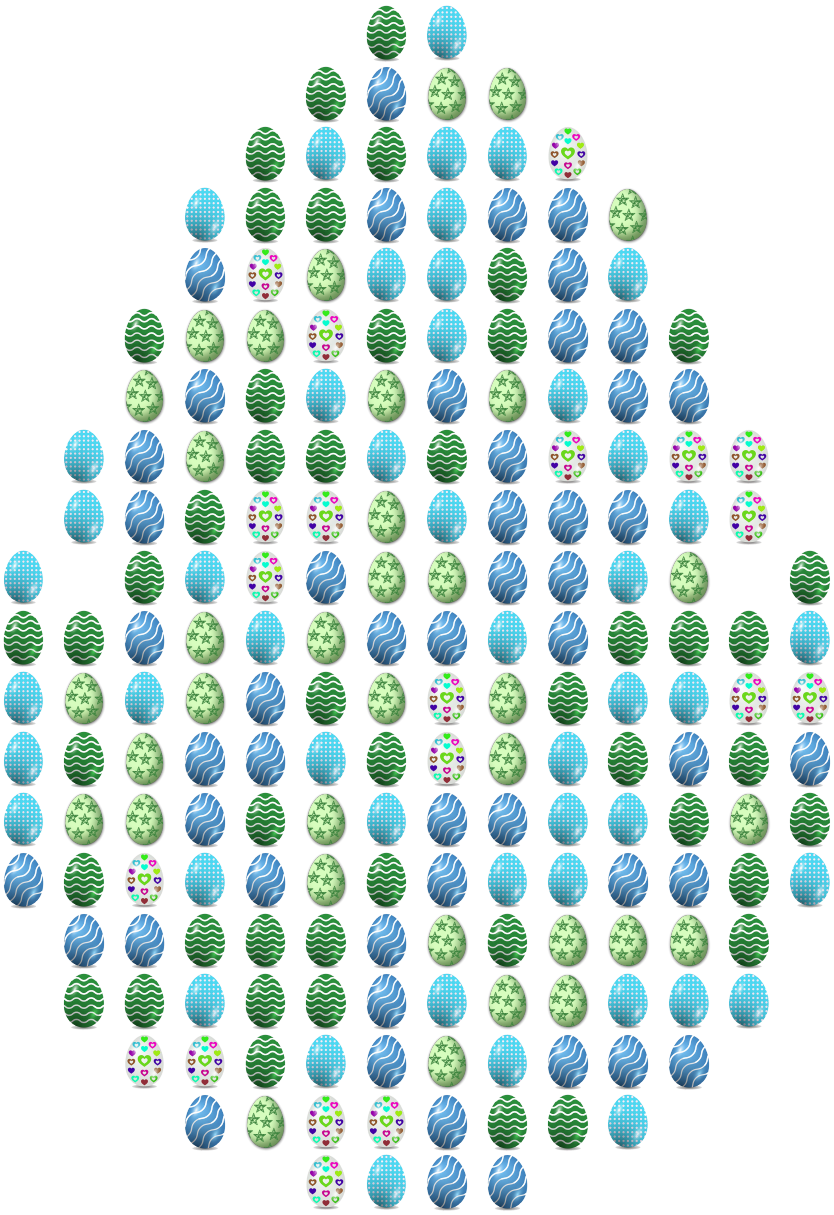

Determinen la frecuencia, la frecuencia relativa, y el porcentaje (hasta un lugar decimal) de cada elemento.

| Objeto | Frecuencia | Frecuencia Relativa | Porcentaje |
|---|---|---|---|
| | 35 | $35/200 = 7/40$ | 17.5% |
| | 47 | $47/200$ | 23.5% |
| | 50 | $50/200 = 1/4$ | 25% |
| | 48 | $48/200 = 6/25$ | 24% |
| | 20 | $20/200 = 1/10$ | 10% |