Frecuencias de Huevos de Pascuas (F)

Nombre: _____ Fecha: _____ Puntuación: _____

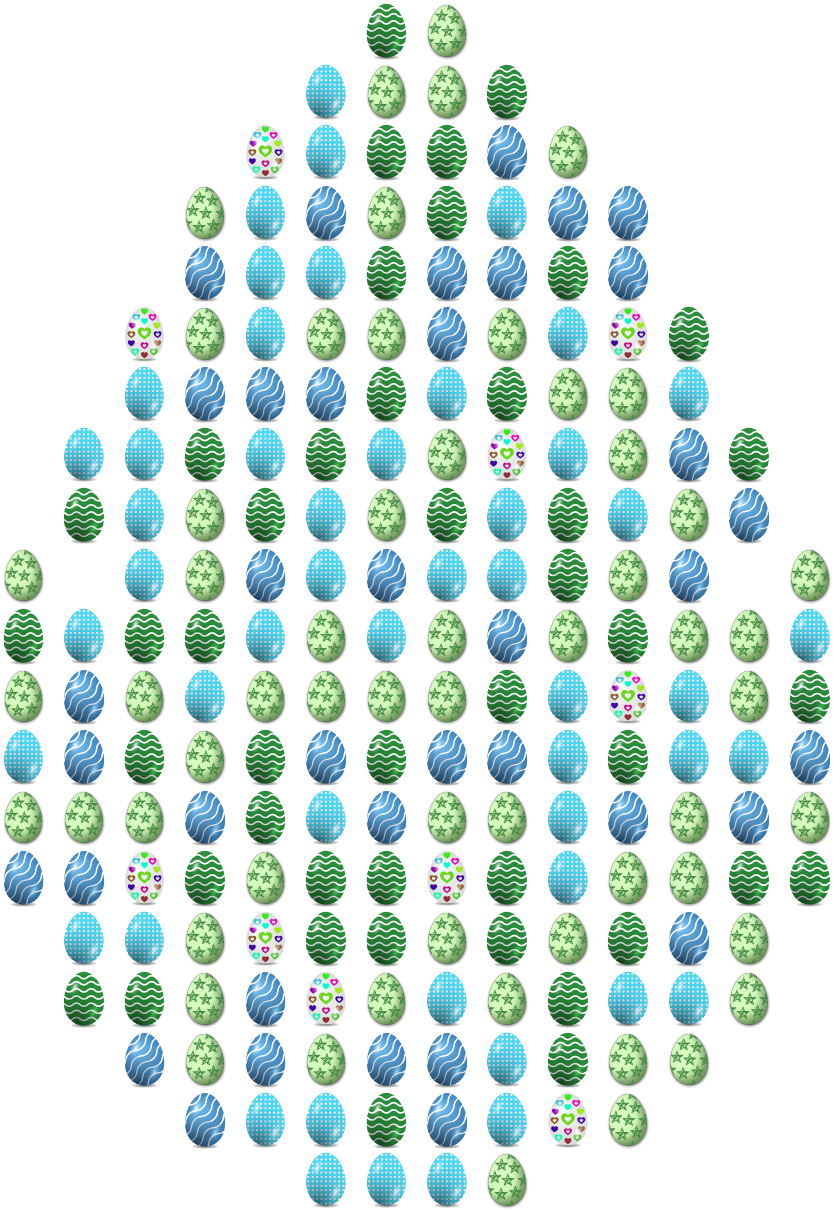

Determinen la frecuencia, la frecuencia relativa, y el porcentaje (hasta un lugar decimal) de cada elemento.

Objeto	Frecuencia	Frecuencia Relativa	Porcentaje

Frecuencias de Huevos de Pascuas (F) Respuestas

Nombre: _____ Fecha: _____ Puntuación: _____

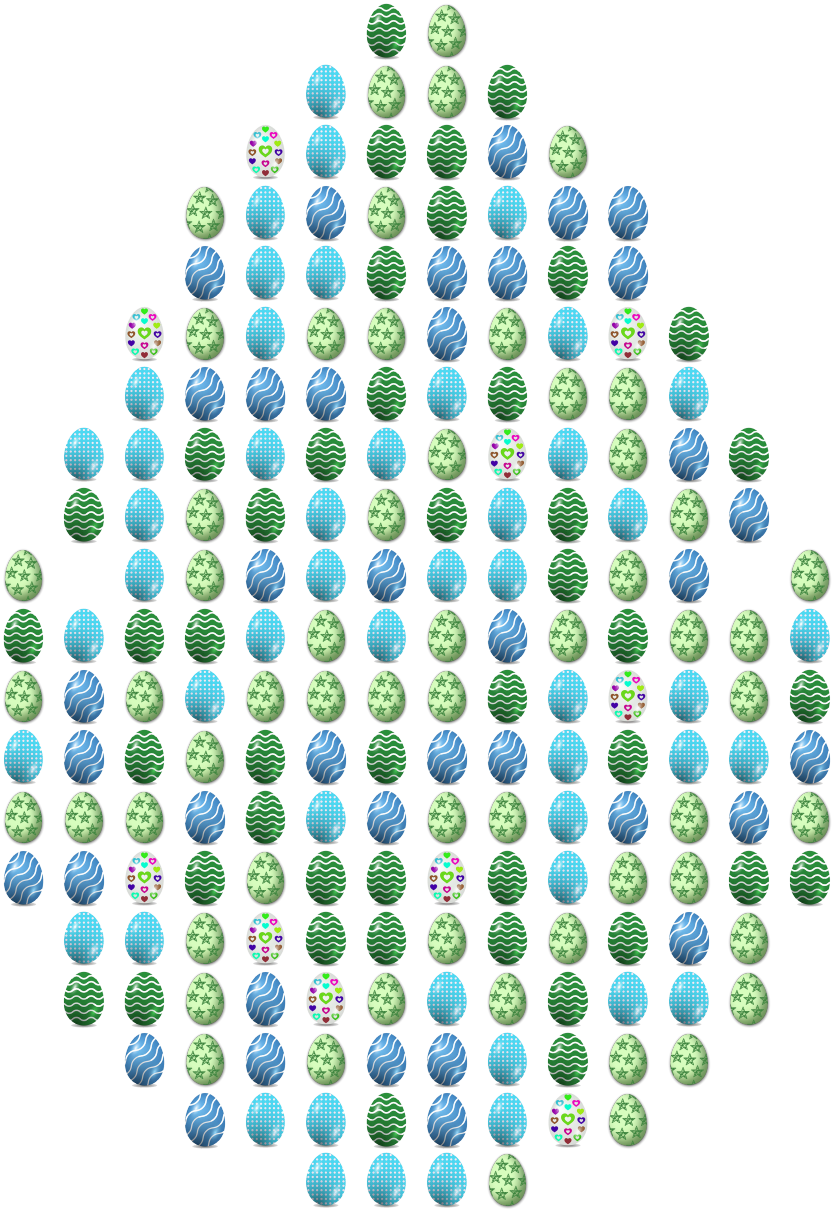

Determinen la frecuencia, la frecuencia relativa, y el porcentaje (hasta un lugar decimal) de cada elemento.

Objeto	Frecuencia	Frecuencia Relativa	Porcentaje
	58	$58/200 = 29/100$	29%
	44	$44/200 = 11/50$	22%
	38	$38/200 = 19/100$	19%
	50	$50/200 = 1/4$	25%
	10	$10/200 = 1/20$	5%