Frecuencias de Huevos de Pascuas (H)

Nombre: _____ Fecha: _____ Puntuación: _____

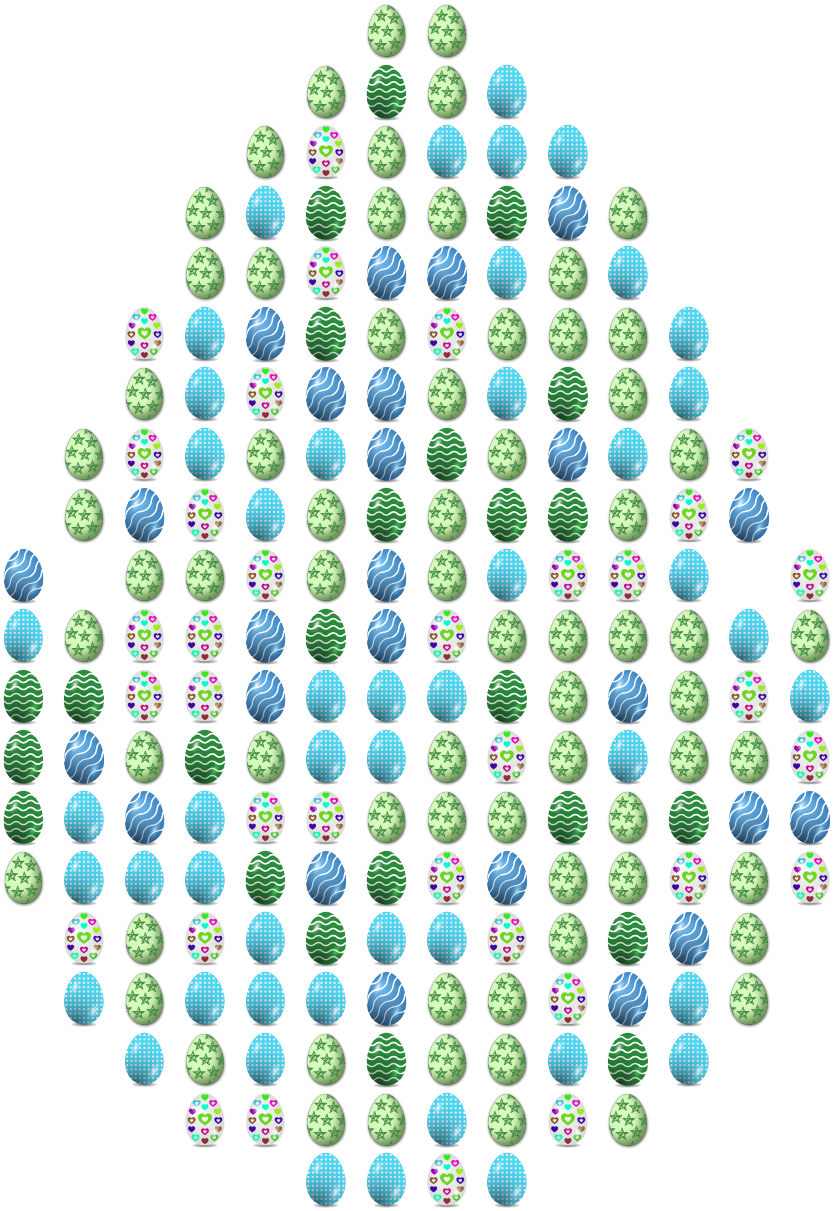

Determinen la frecuencia, la frecuencia relativa, y el porcentaje (hasta un lugar decimal) de cada elemento.

Objeto	Frecuencia	Frecuencia Relativa	Porcentaje

Frecuencias de Huevos de Pascuas (H) Respuestas

Nombre: _____ Fecha: _____ Puntuación: _____

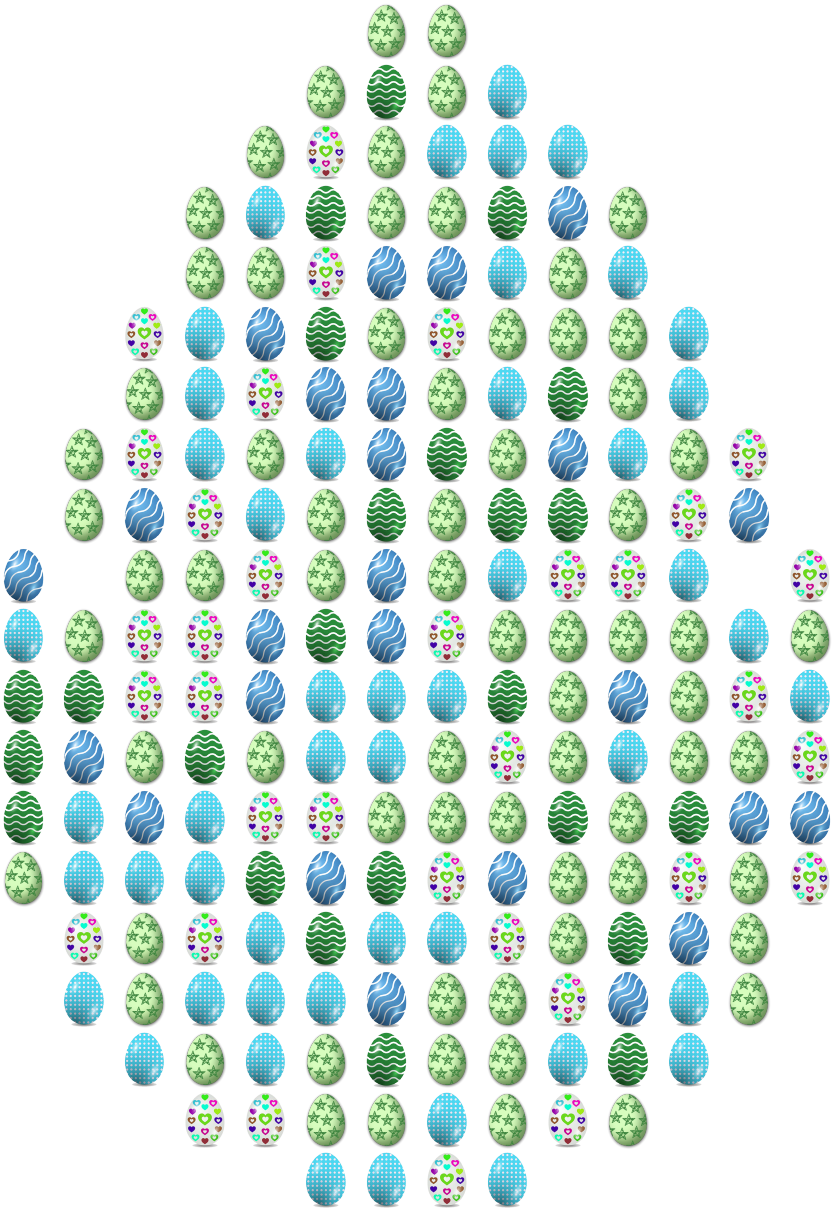

Determinen la frecuencia, la frecuencia relativa, y el porcentaje (hasta un lugar decimal) de cada elemento.

Objeto	Frecuencia	Frecuencia Relativa	Porcentaje
	69	$69/200$	34.5%
	24	$24/200 = 3/25$	12%
	25	$25/200 = 1/8$	12.5%
	48	$48/200 = 6/25$	24%
	34	$34/200 = 17/100$	17%