Frecuencias de Huevos de Pascuas (I)

Nombre: _____ Fecha: _____ Puntuación: _____

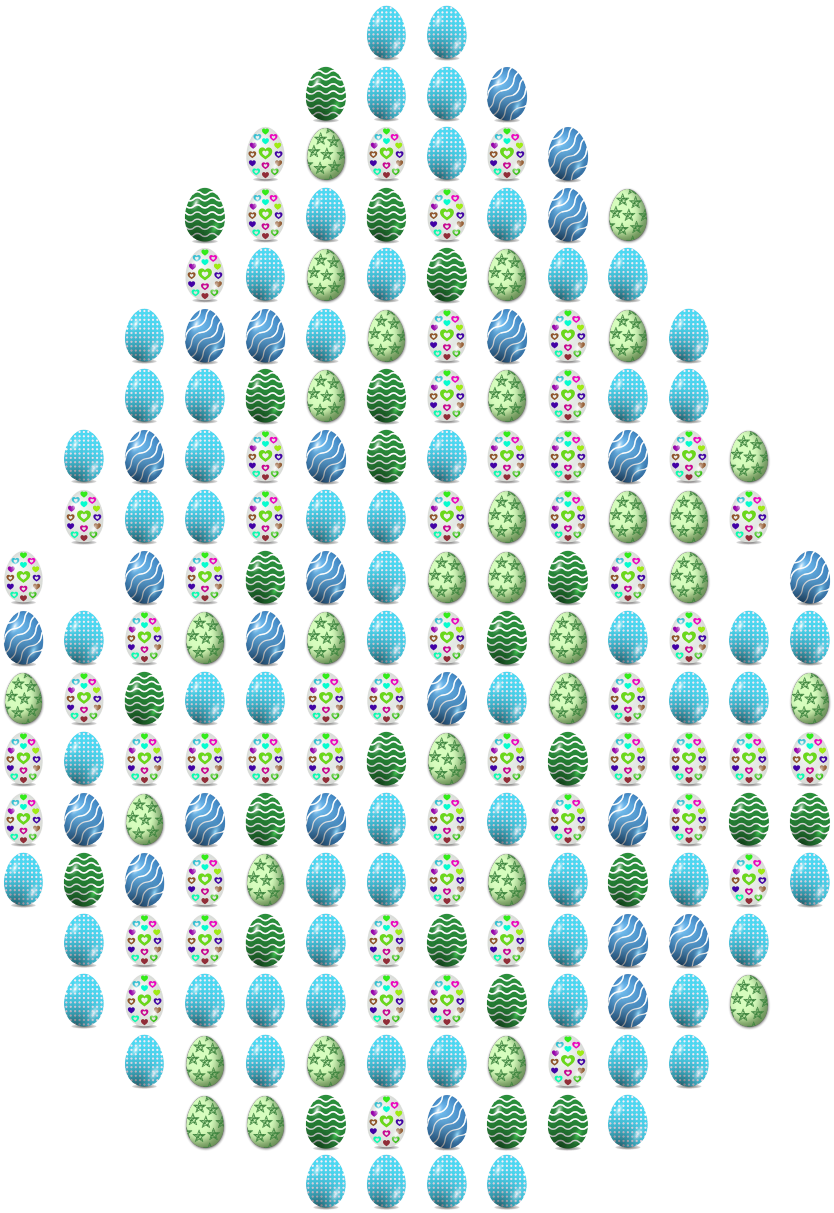

Determinen la frecuencia, la frecuencia relativa, y el porcentaje (hasta un lugar decimal) de cada elemento.

Objeto	Frecuencia	Frecuencia Relativa	Porcentaje

Frecuencias de Huevos de Pascuas (I) Respuestas

Nombre: _____ Fecha: _____ Puntuación: _____

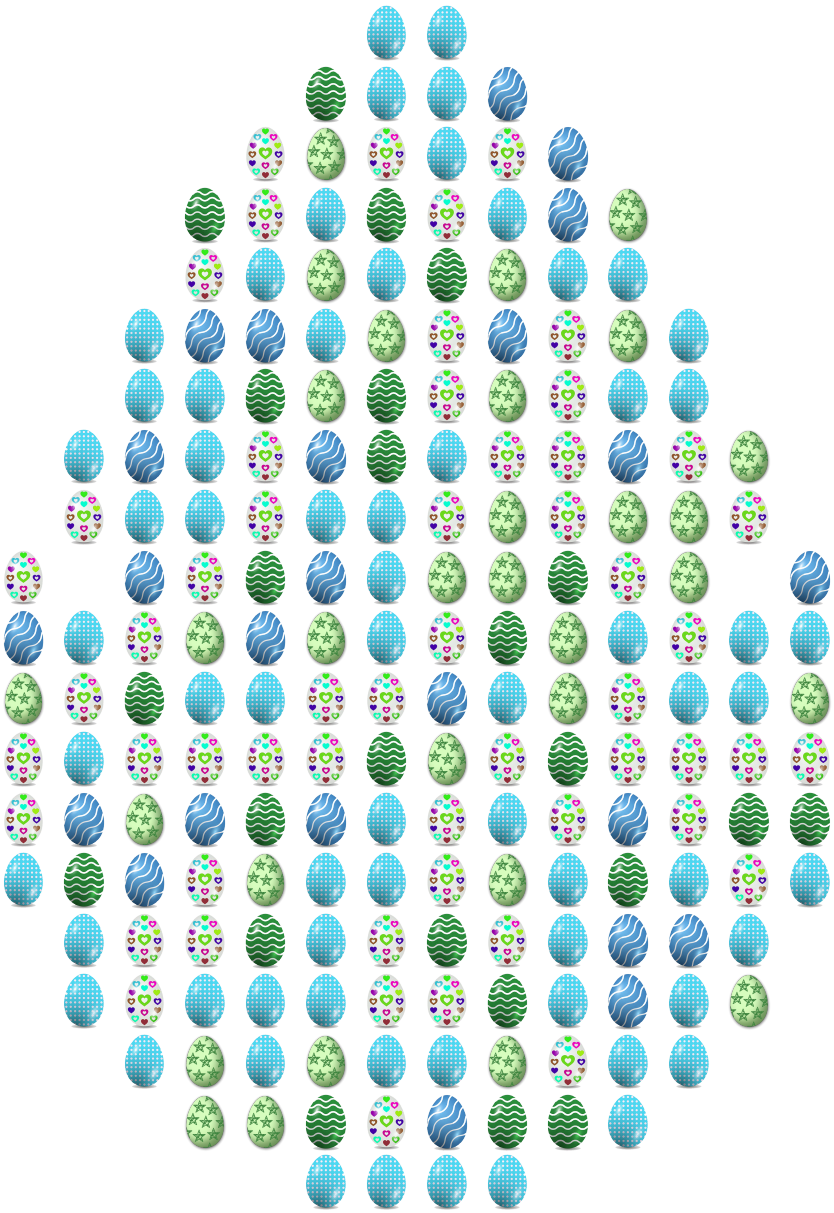

Determinen la frecuencia, la frecuencia relativa, y el porcentaje (hasta un lugar decimal) de cada elemento.

Objeto	Frecuencia	Frecuencia Relativa	Porcentaje
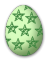	31	$^{31}/_{200}$	15.5%
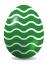	24	$^{24}/_{200} = {}^{3}/_{25}$	12%
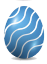	24	$^{24}/_{200} = {}^{3}/_{25}$	12%
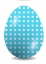	66	$^{66}/_{200} = {}^{33}/_{100}$	33%
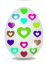	55	$^{55}/_{200} = {}^{11}/_{40}$	27.5%