Frecuencias de Huevos de Pascuas (A)

Nombre: _____ Fecha: _____ Puntuación: _____

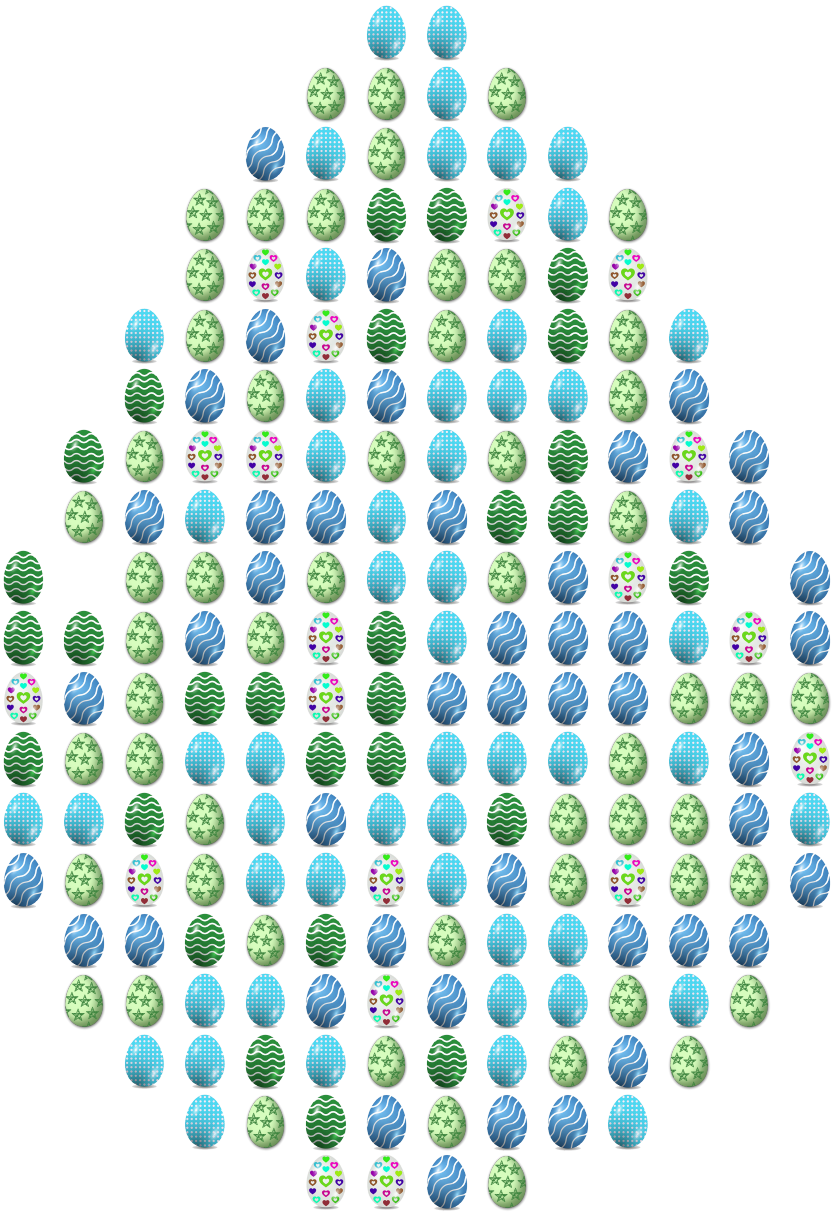

Determinen la frecuencia, la frecuencia relativa, y el porcentaje (hasta un lugar decimal) de cada elemento.

Objeto	Frecuencia	Frecuencia Relativa	Porcentaje

Frecuencias de Huevos de Pascuas (A) Respuestas

Nombre: _____ Fecha: _____ Puntuación: _____

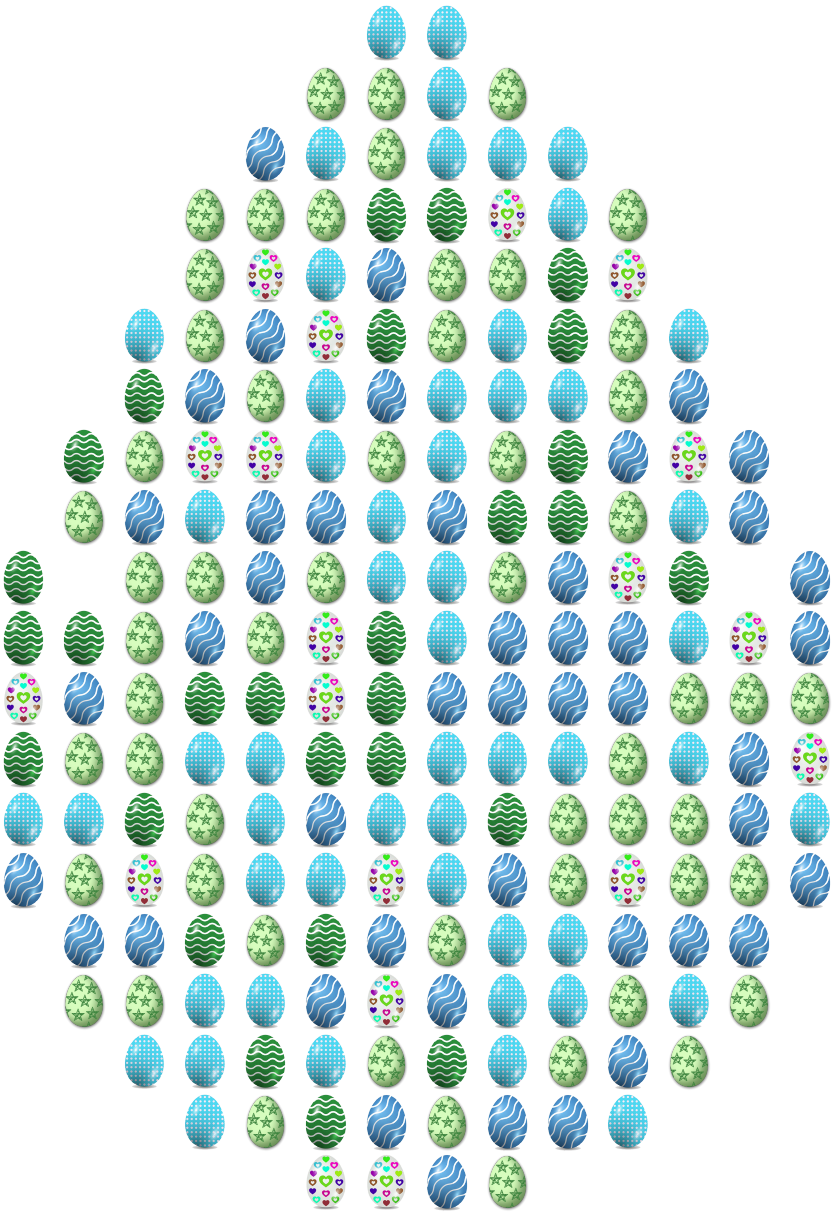

Determinen la frecuencia, la frecuencia relativa, y el porcentaje (hasta un lugar decimal) de cada elemento.

Objeto	Frecuencia	Frecuencia Relativa	Porcentaje
	55	$55/200 = 11/40$	27.5%
	28	$28/200 = 7/50$	14%
	45	$45/200 = 9/40$	22.5%
	53	$53/200$	26.5%
	19	$19/200$	9.5%

Frecuencias de Huevos de Pascuas (B)

Nombre: _____ Fecha: _____ Puntuación: _____

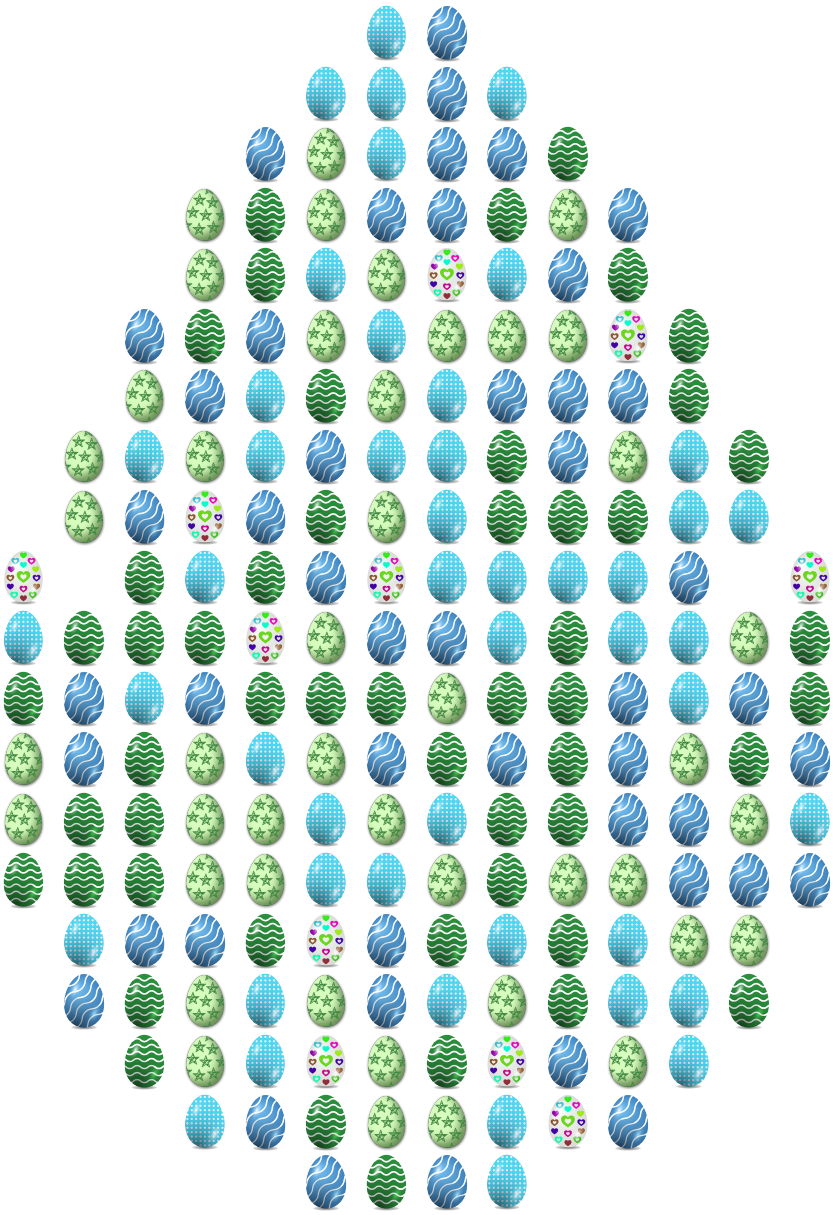

Determinen la frecuencia, la frecuencia relativa, y el porcentaje (hasta un lugar decimal) de cada elemento.

Objeto	Frecuencia	Frecuencia Relativa	Porcentaje

Frecuencias de Huevos de Pascuas (B) Respuestas

Nombre: _____ Fecha: _____ Puntuación: _____

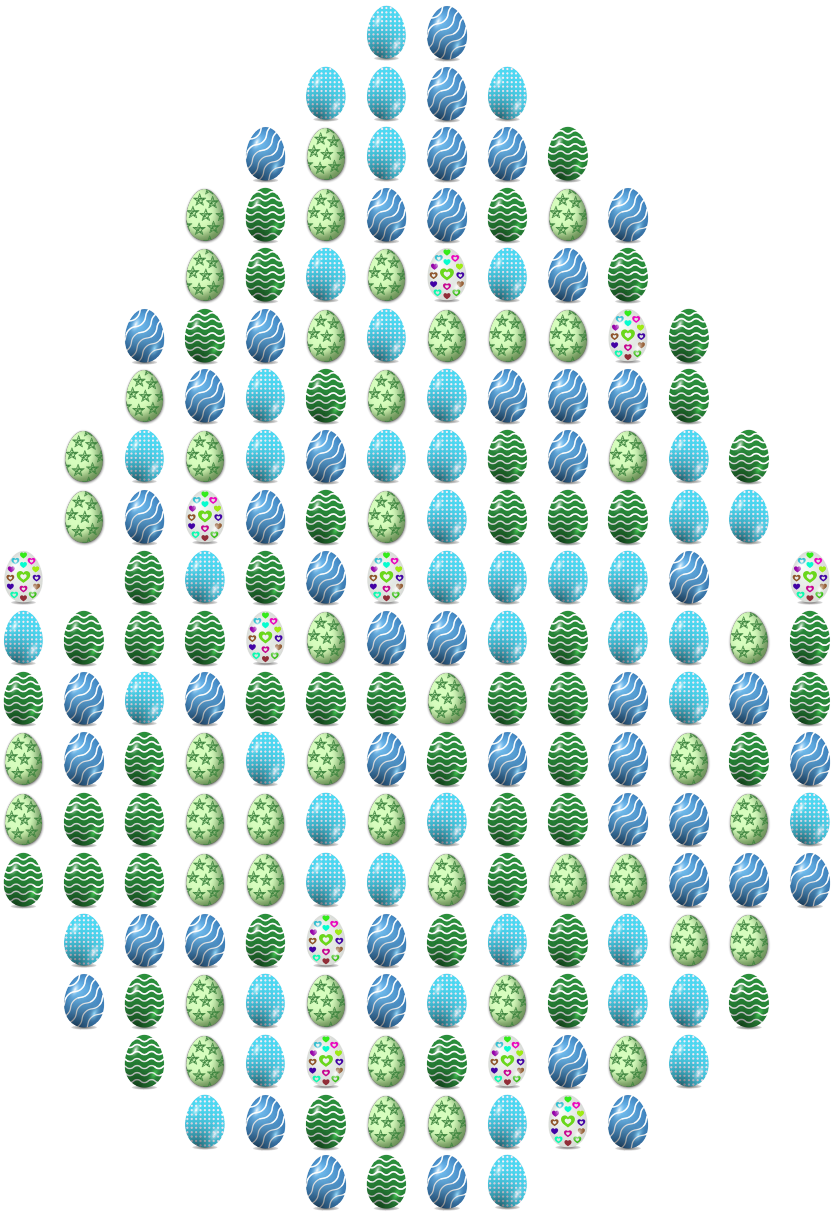

Determinen la frecuencia, la frecuencia relativa, y el porcentaje (hasta un lugar decimal) de cada elemento.

Objeto	Frecuencia	Frecuencia Relativa	Porcentaje
	44	$44/200 = 11/50$	22%
	51	$51/200$	25.5%
	47	$47/200$	23.5%
	47	$47/200$	23.5%
	11	$11/200$	5.5%

Frecuencias de Huevos de Pascuas (C)

Nombre: _____ Fecha: _____ Puntuación: _____

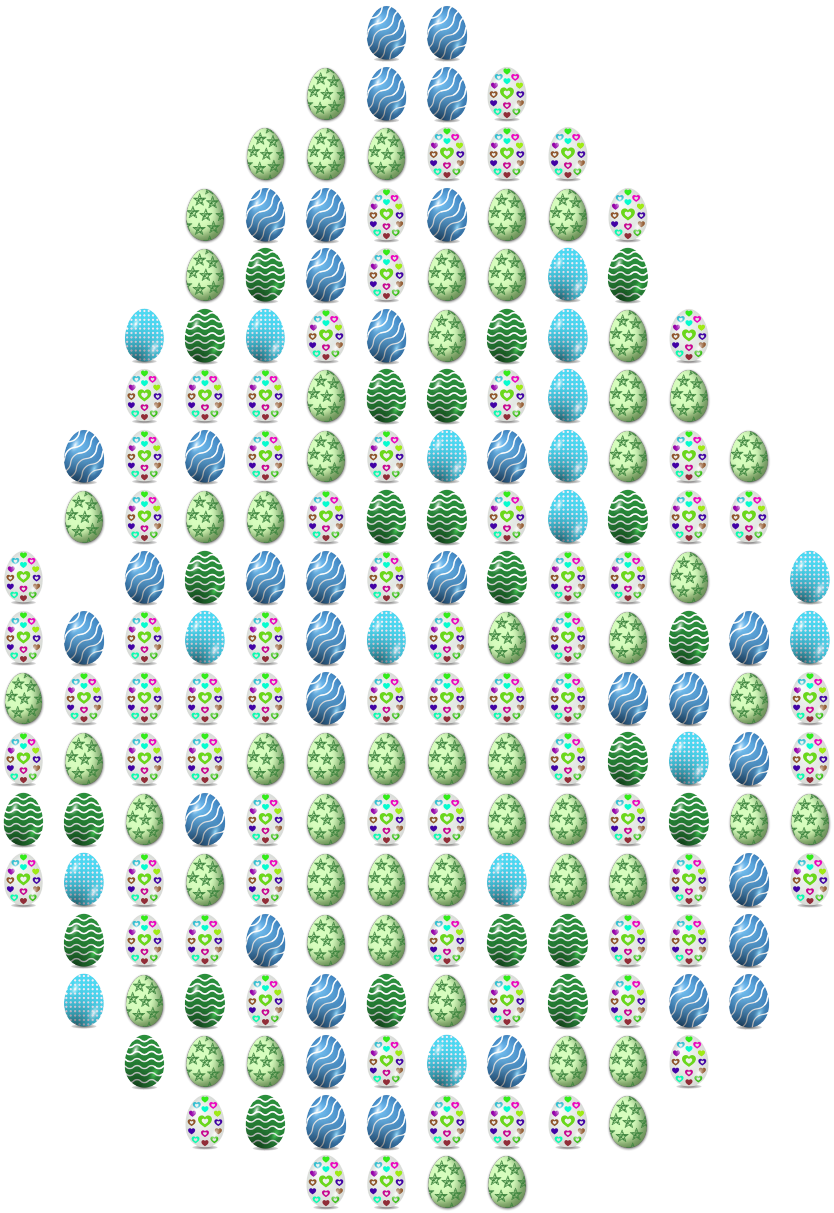

Determinen la frecuencia, la frecuencia relativa, y el porcentaje (hasta un lugar decimal) de cada elemento.

Objeto	Frecuencia	Frecuencia Relativa	Porcentaje

Frecuencias de Huevos de Pascuas (C) Respuestas

Nombre: _____ Fecha: _____ Puntuación: _____

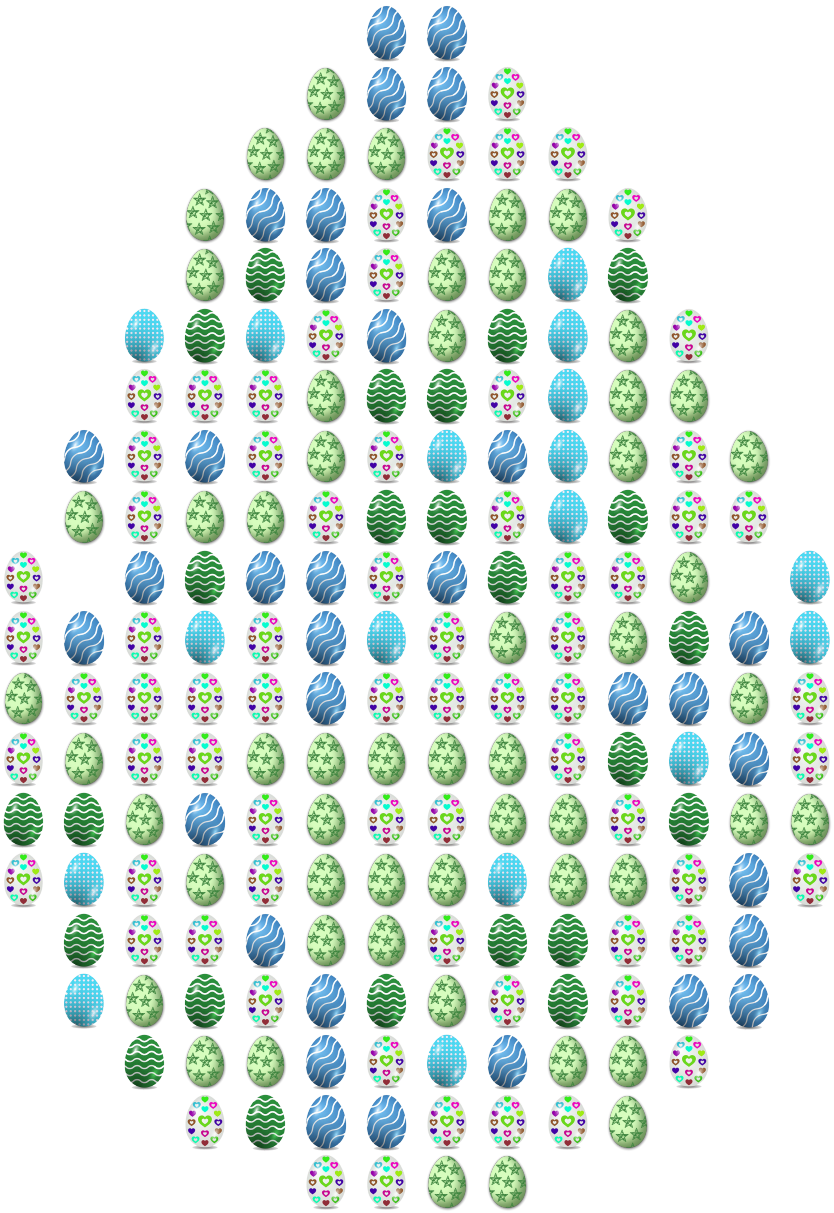

Determinen la frecuencia, la frecuencia relativa, y el porcentaje (hasta un lugar decimal) de cada elemento.

Objeto	Frecuencia	Frecuencia Relativa	Porcentaje
	55	$55/200 = 11/40$	27.5%
	24	$24/200 = 3/25$	12%
	34	$34/200 = 17/100$	17%
	17	$17/200$	8.5%
	70	$70/200 = 7/20$	35%

Frecuencias de Huevos de Pascuas (D)

Nombre: _____ Fecha: _____ Puntuación: _____

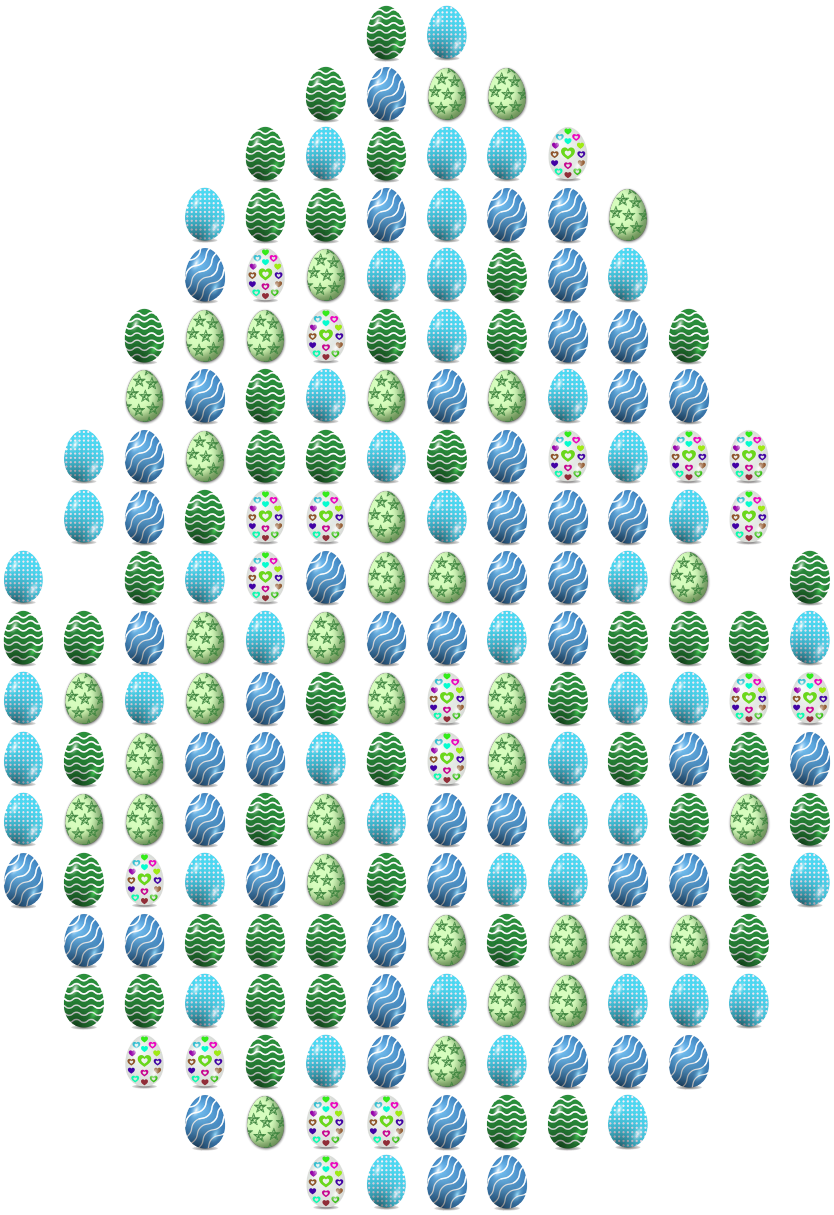

Determinen la frecuencia, la frecuencia relativa, y el porcentaje (hasta un lugar decimal) de cada elemento.

Objeto	Frecuencia	Frecuencia Relativa	Porcentaje

Frecuencias de Huevos de Pascuas (D) Respuestas

Nombre: _____ Fecha: _____ Puntuación: _____

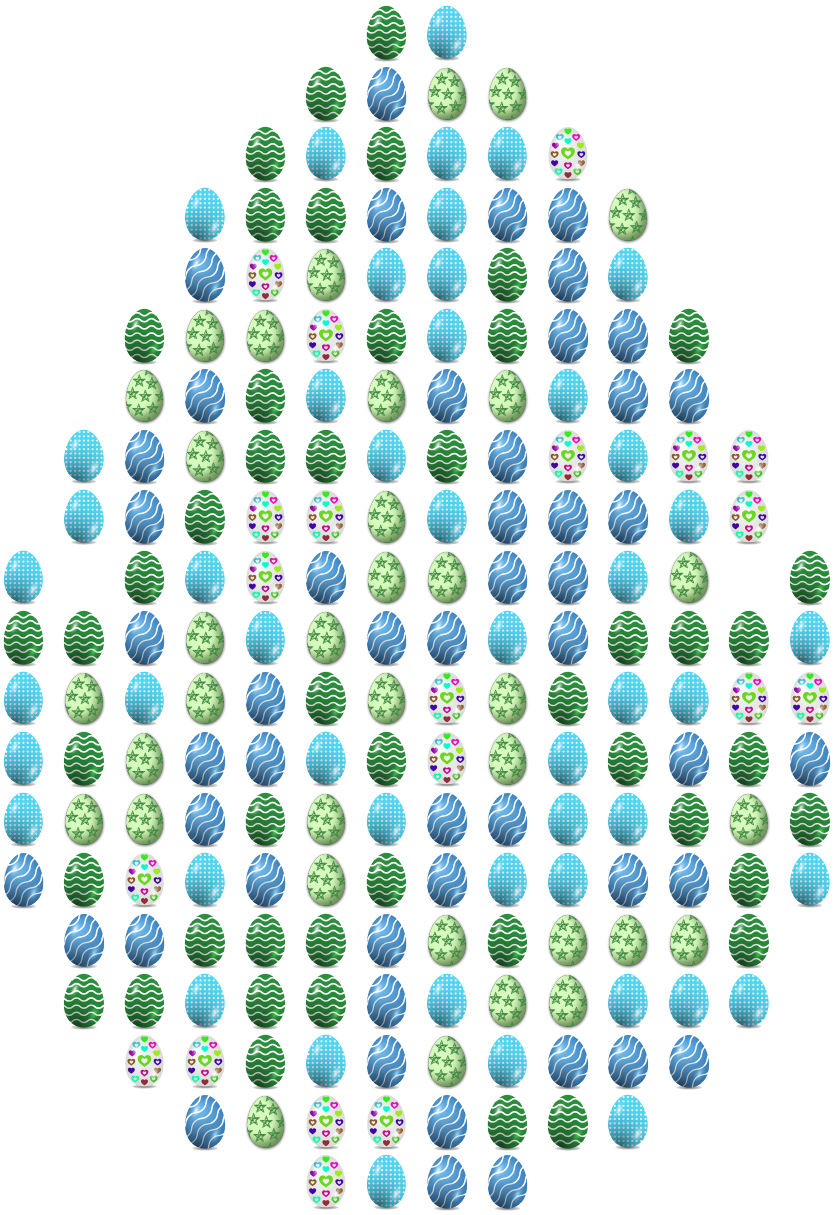

Determinen la frecuencia, la frecuencia relativa, y el porcentaje (hasta un lugar decimal) de cada elemento.

Objeto	Frecuencia	Frecuencia Relativa	Porcentaje
	35	$35/200 = 7/40$	17.5%
	47	$47/200$	23.5%
	50	$50/200 = 1/4$	25%
	48	$48/200 = 6/25$	24%
	20	$20/200 = 1/10$	10%

Frecuencias de Huevos de Pascuas (E)

Nombre: _____ Fecha: _____ Puntuación: _____

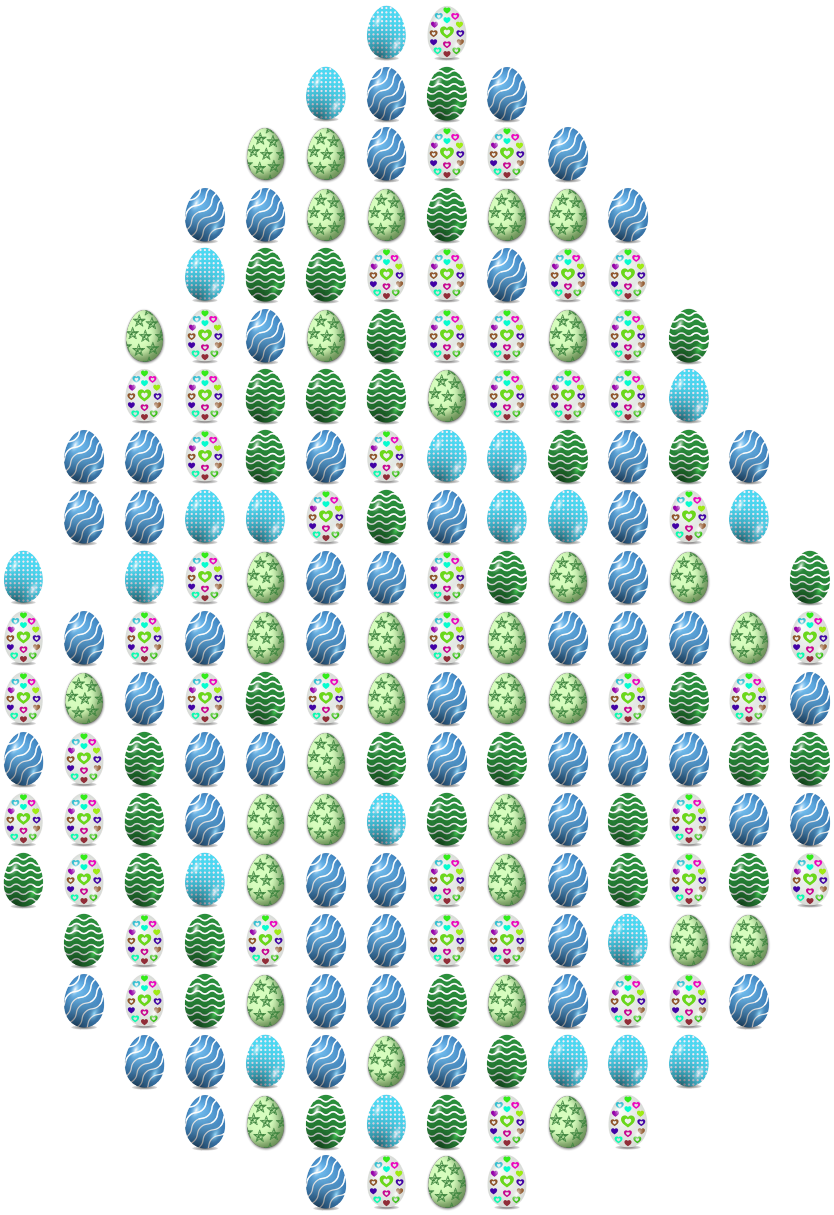

Determinen la frecuencia, la frecuencia relativa, y el porcentaje (hasta un lugar decimal) de cada elemento.

Objeto	Frecuencia	Frecuencia Relativa	Porcentaje
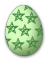			
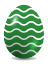			
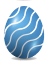			
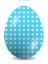			
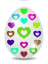			

Frecuencias de Huevos de Pascuas (E) Respuestas

Nombre: _____ Fecha: _____ Puntuación: _____

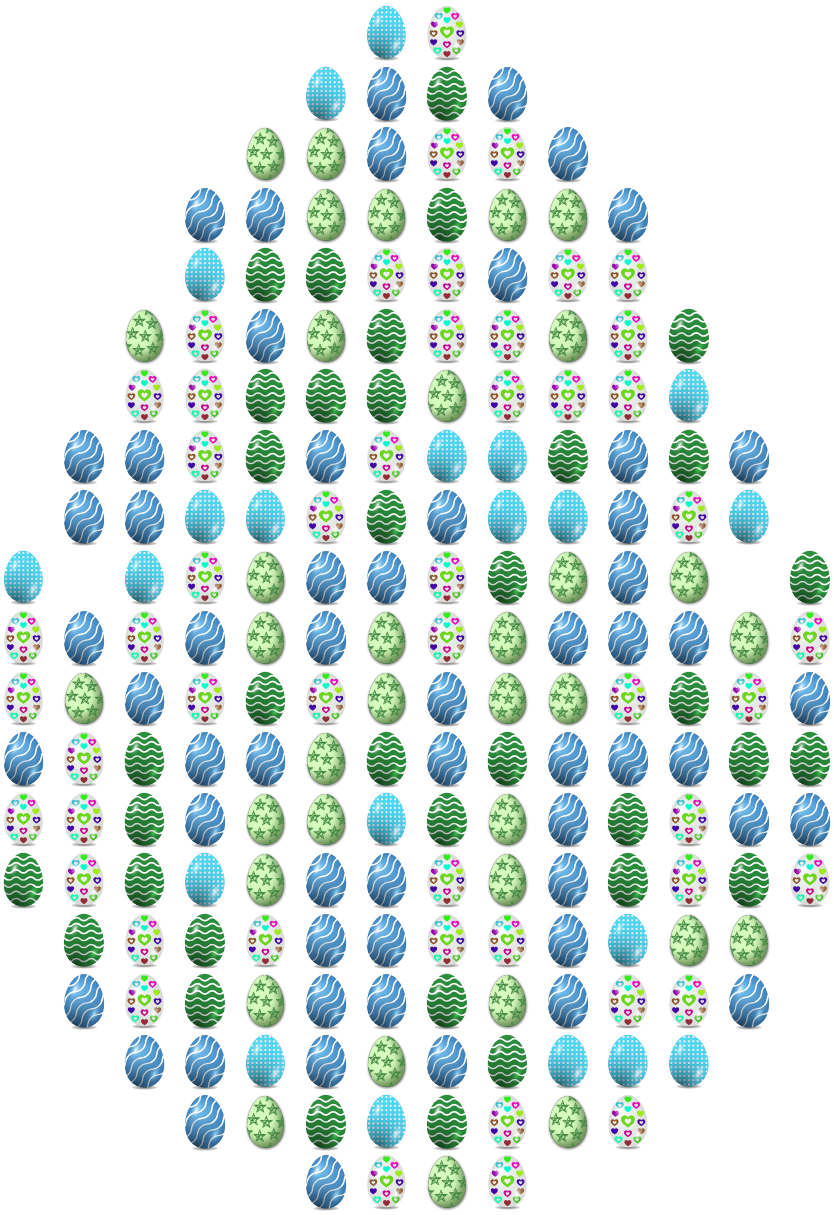

Determinen la frecuencia, la frecuencia relativa, y el porcentaje (hasta un lugar decimal) de cada elemento.

Objeto	Frecuencia	Frecuencia Relativa	Porcentaje
	35	$35/200 = 7/40$	17.5%
	36	$36/200 = 9/50$	18%
	58	$58/200 = 29/100$	29%
	21	$21/200$	10.5%
	50	$50/200 = 1/4$	25%

Frecuencias de Huevos de Pascuas (F)

Nombre: _____ Fecha: _____ Puntuación: _____

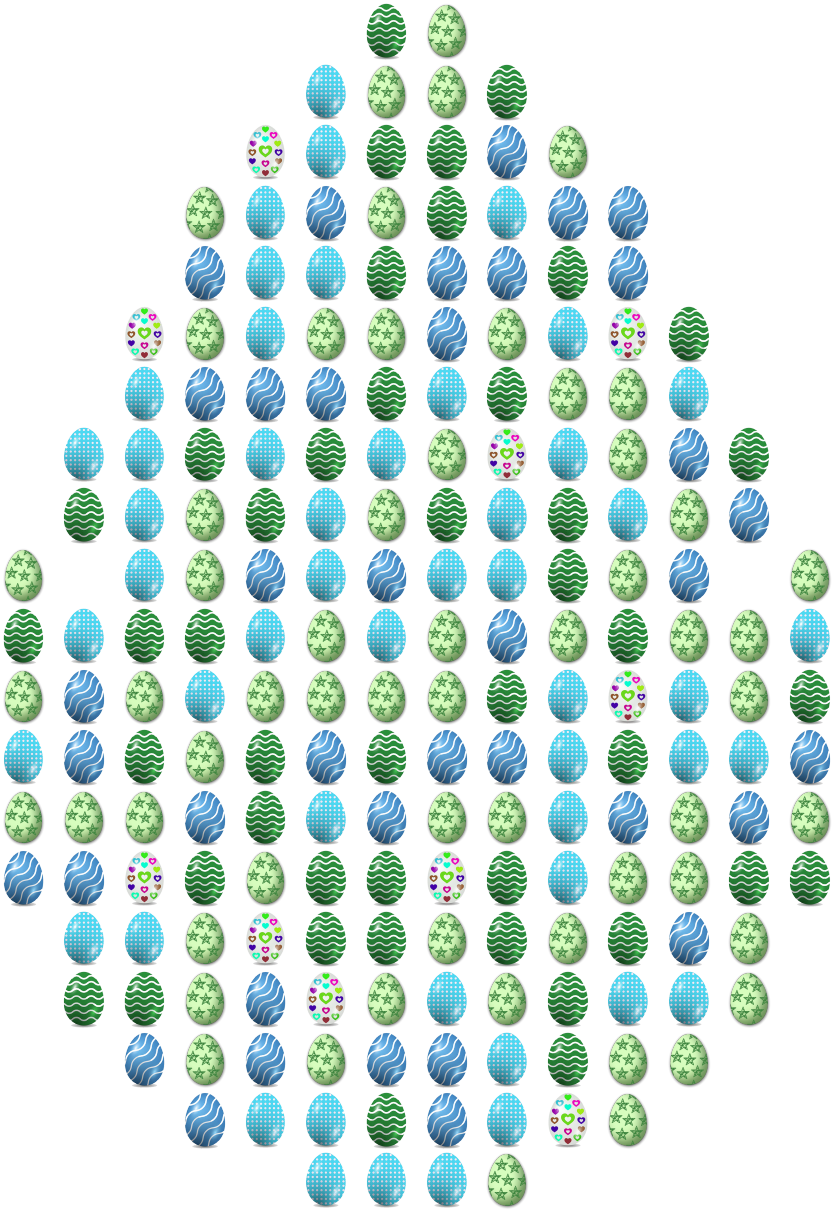

Determinen la frecuencia, la frecuencia relativa, y el porcentaje (hasta un lugar decimal) de cada elemento.

Objeto	Frecuencia	Frecuencia Relativa	Porcentaje

Frecuencias de Huevos de Pascuas (F) Respuestas

Nombre: _____ Fecha: _____ Puntuación: _____

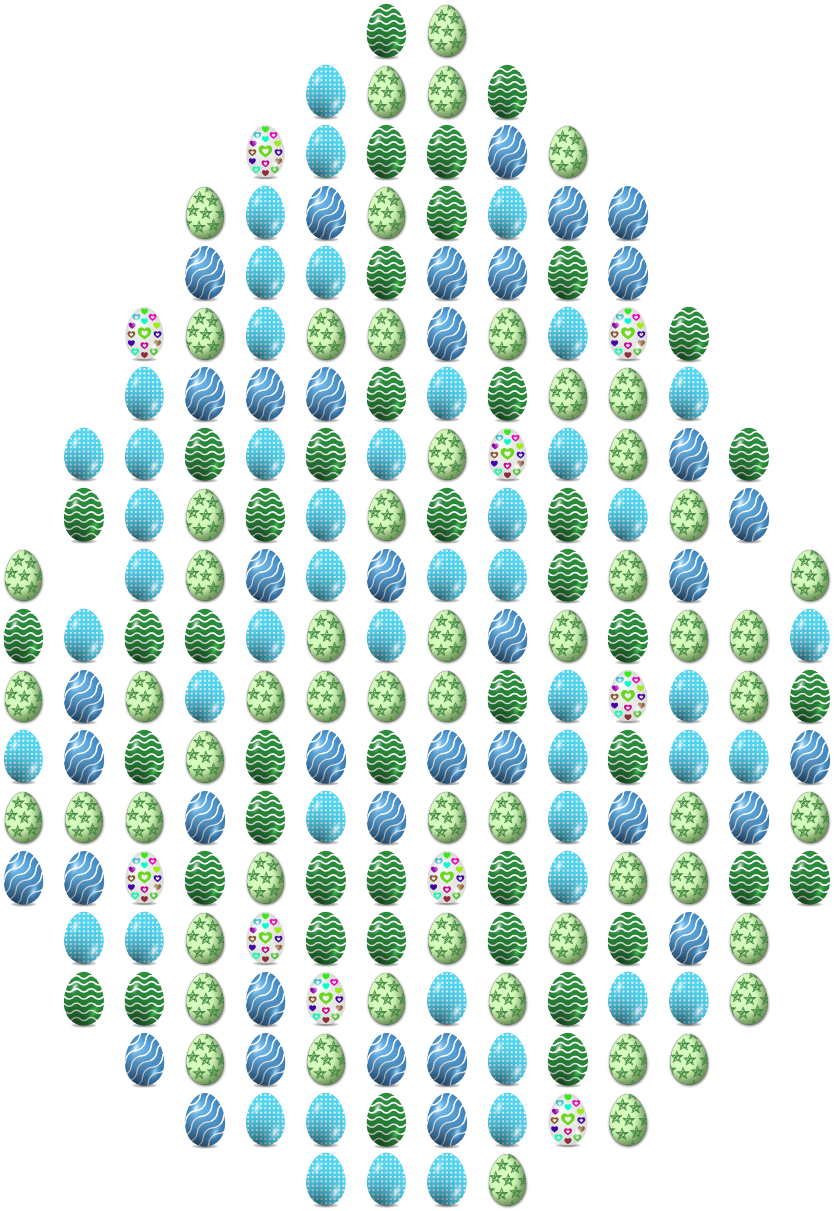

Determinen la frecuencia, la frecuencia relativa, y el porcentaje (hasta un lugar decimal) de cada elemento.

Objeto	Frecuencia	Frecuencia Relativa	Porcentaje
	58	$58/200 = 29/100$	29%
	44	$44/200 = 11/50$	22%
	38	$38/200 = 19/100$	19%
	50	$50/200 = 1/4$	25%
	10	$10/200 = 1/20$	5%

Frecuencias de Huevos de Pascuas (G)

Nombre: _____ Fecha: _____ Puntuación: _____

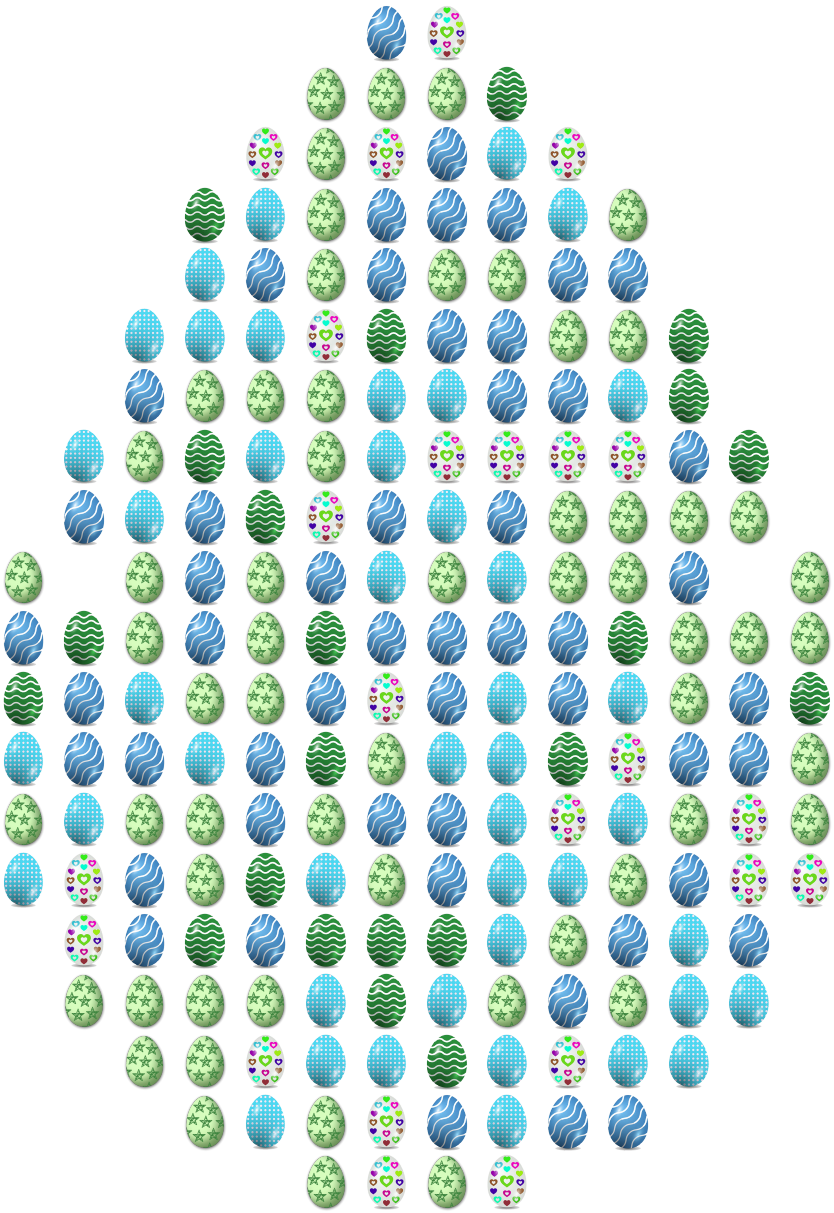

Determinen la frecuencia, la frecuencia relativa, y el porcentaje (hasta un lugar decimal) de cada elemento.

Objeto	Frecuencia	Frecuencia Relativa	Porcentaje

Frecuencias de Huevos de Pascuas (G) Respuestas

Nombre: _____ Fecha: _____ Puntuación: _____

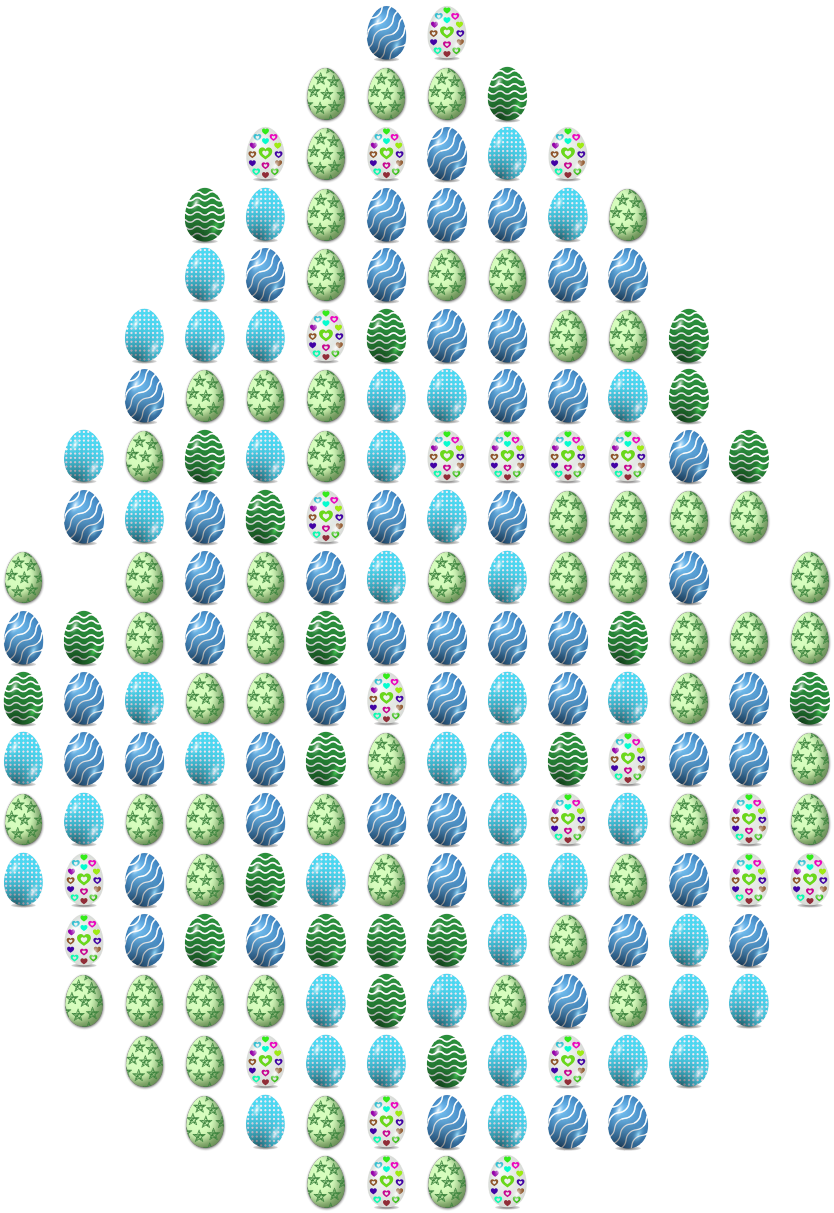

Determinen la frecuencia, la frecuencia relativa, y el porcentaje (hasta un lugar decimal) de cada elemento.

Objeto	Frecuencia	Frecuencia Relativa	Porcentaje
	59	$59/200$	29.5%
	22	$22/200 = 11/100$	11%
	52	$52/200 = 13/50$	26%
	44	$44/200 = 11/50$	22%
	23	$23/200$	11.5%

Frecuencias de Huevos de Pascuas (H)

Nombre: _____ Fecha: _____ Puntuación: _____

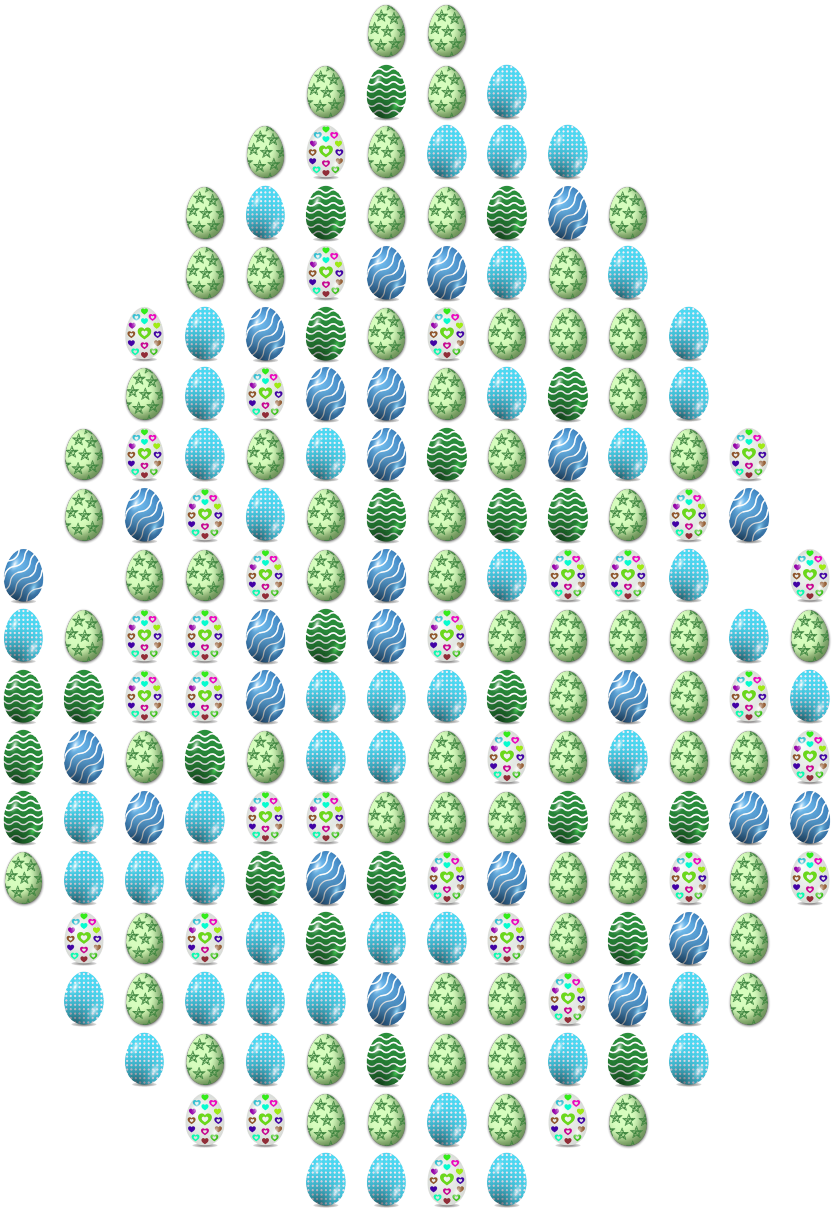

Determinen la frecuencia, la frecuencia relativa, y el porcentaje (hasta un lugar decimal) de cada elemento.

Objeto	Frecuencia	Frecuencia Relativa	Porcentaje

Frecuencias de Huevos de Pascuas (H) Respuestas

Nombre: _____ Fecha: _____ Puntuación: _____

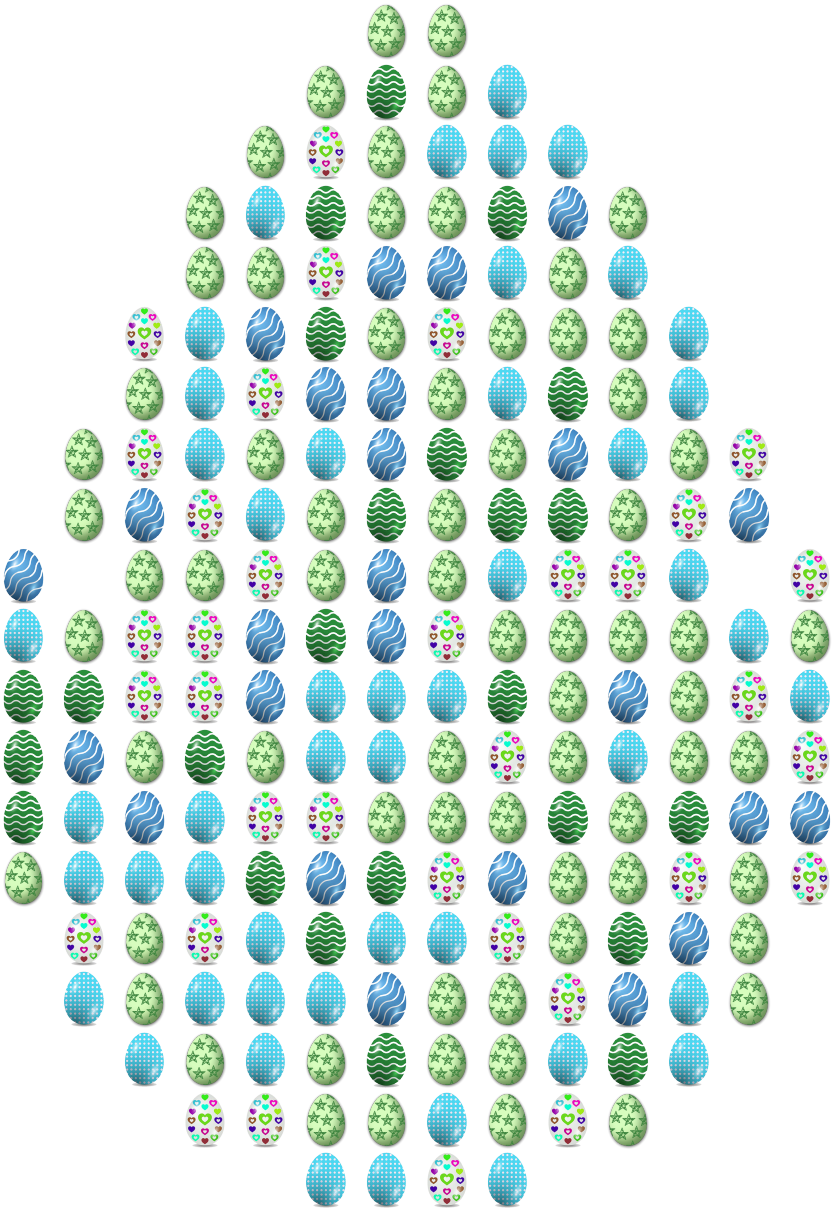

Determinen la frecuencia, la frecuencia relativa, y el porcentaje (hasta un lugar decimal) de cada elemento.

Objeto	Frecuencia	Frecuencia Relativa	Porcentaje
	69	$69/200$	34.5%
	24	$24/200 = 3/25$	12%
	25	$25/200 = 1/8$	12.5%
	48	$48/200 = 6/25$	24%
	34	$34/200 = 17/100$	17%

Frecuencias de Huevos de Pascuas (I)

Nombre: _____ Fecha: _____ Puntuación: _____

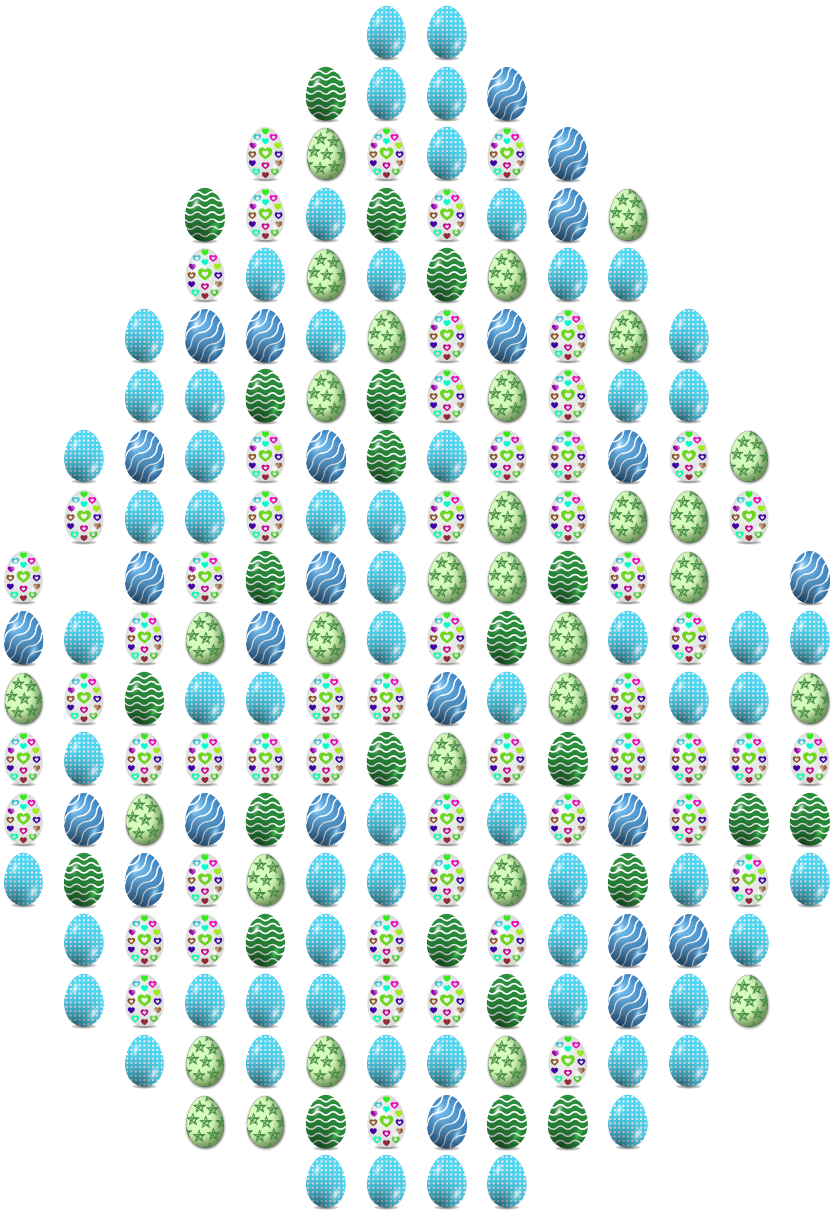

Determinen la frecuencia, la frecuencia relativa, y el porcentaje (hasta un lugar decimal) de cada elemento.

Objeto	Frecuencia	Frecuencia Relativa	Porcentaje

Frecuencias de Huevos de Pascuas (I) Respuestas

Nombre: _____ Fecha: _____ Puntuación: _____

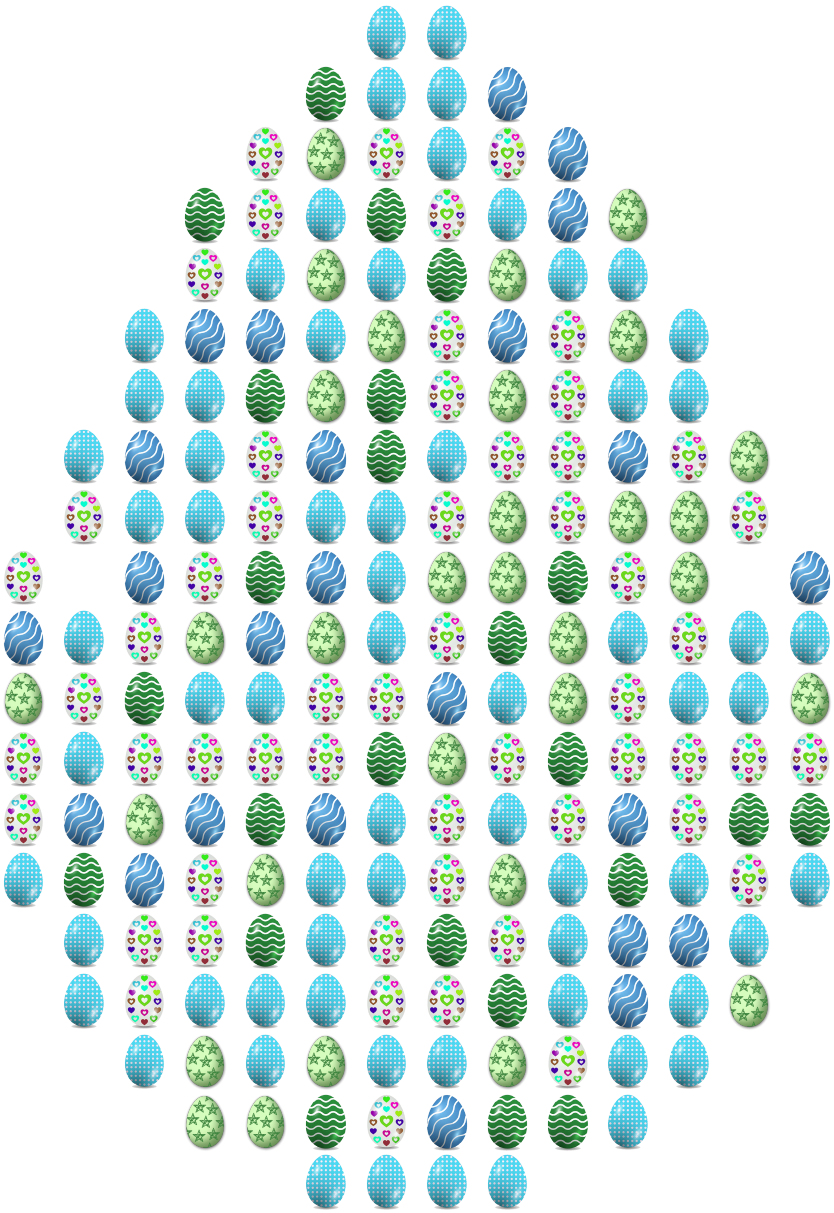

Determinen la frecuencia, la frecuencia relativa, y el porcentaje (hasta un lugar decimal) de cada elemento.

Objeto	Frecuencia	Frecuencia Relativa	Porcentaje
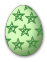	31	$^{31}/_{200}$	15.5%
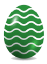	24	$^{24}/_{200} = {}^{3}/_{25}$	12%
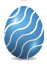	24	$^{24}/_{200} = {}^{3}/_{25}$	12%
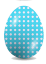	66	$^{66}/_{200} = {}^{33}/_{100}$	33%
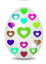	55	$^{55}/_{200} = {}^{11}/_{40}$	27.5%

Frecuencias de Huevos de Pascuas (J)

Nombre: _____ Fecha: _____ Puntuación: _____

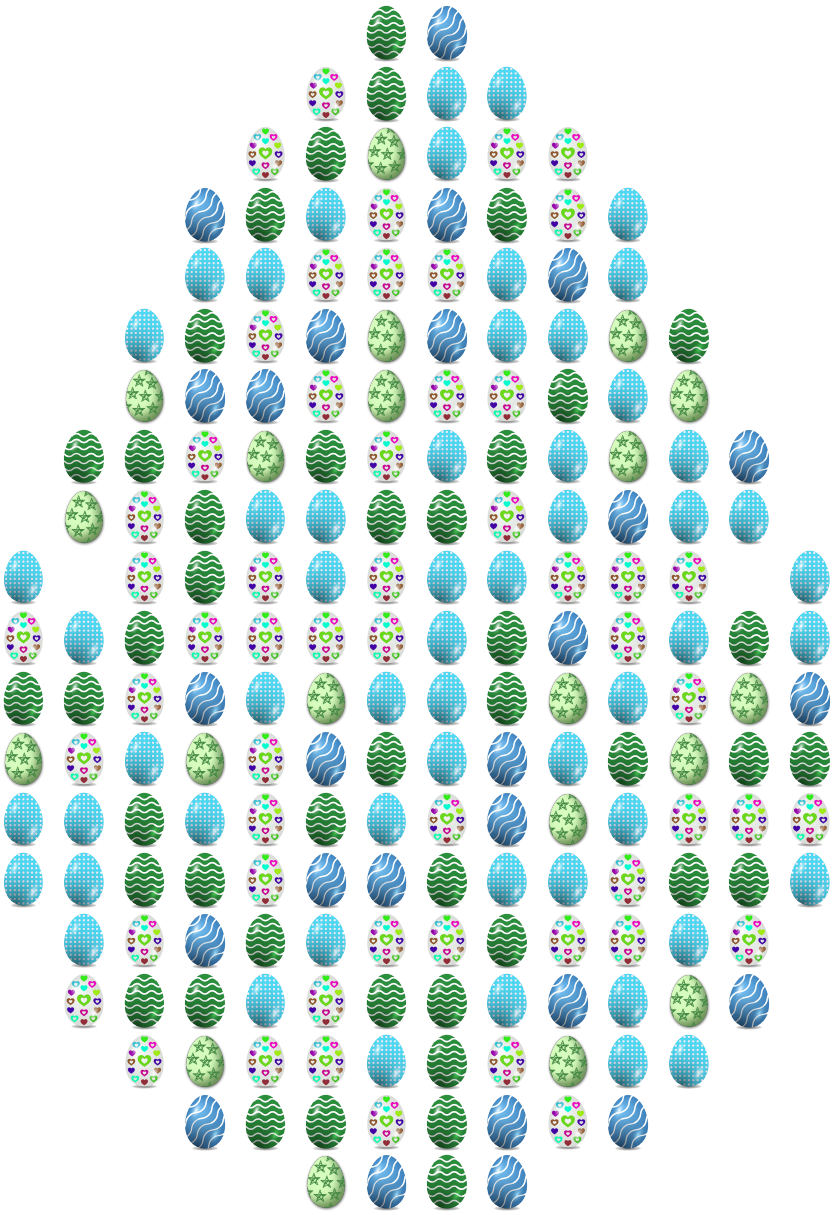

Determinen la frecuencia, la frecuencia relativa, y el porcentaje (hasta un lugar decimal) de cada elemento.

Objeto	Frecuencia	Frecuencia Relativa	Porcentaje

Frecuencias de Huevos de Pascuas (J) Respuestas

Nombre: _____ Fecha: _____ Puntuación: _____

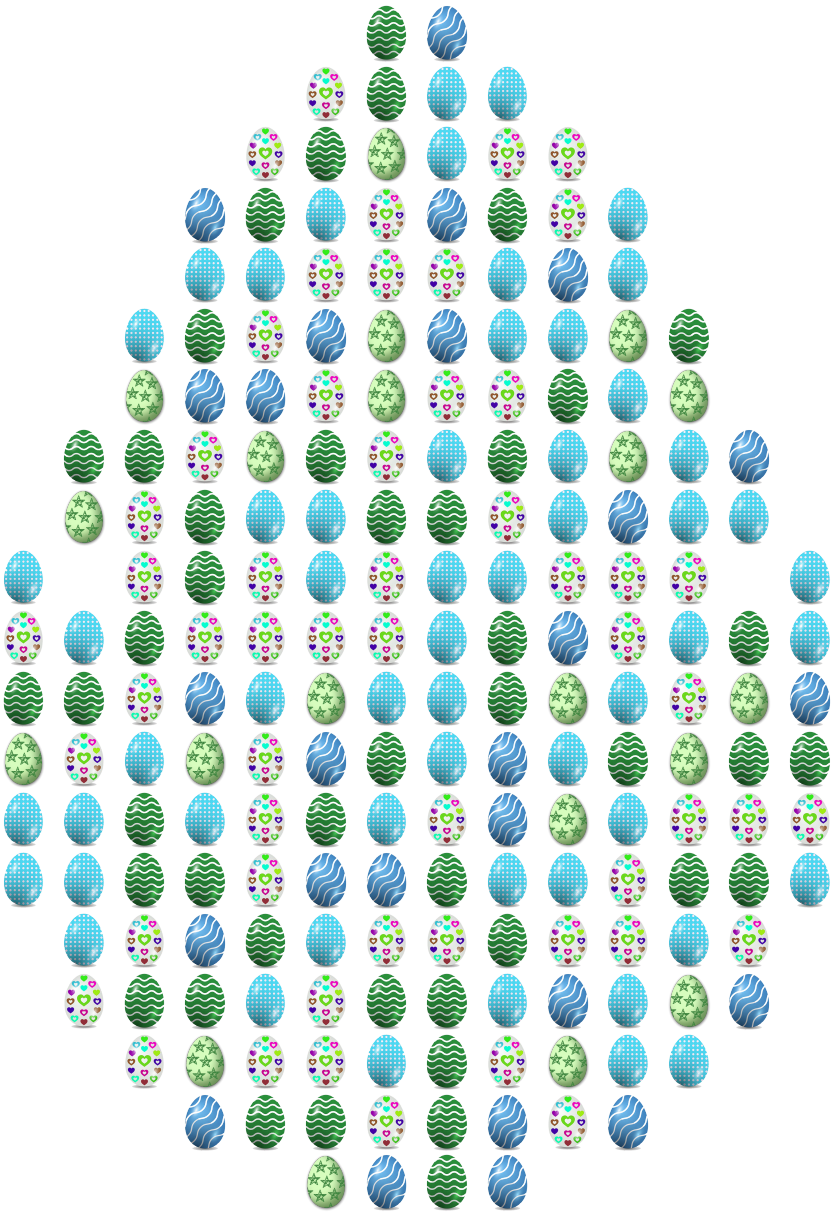

Determinen la frecuencia, la frecuencia relativa, y el porcentaje (hasta un lugar decimal) de cada elemento.

Objeto	Frecuencia	Frecuencia Relativa	Porcentaje
	20	$20/200 = 1/10$	10%
	44	$44/200 = 11/50$	22%
	26	$26/200 = 13/100$	13%
	56	$56/200 = 7/25$	28%
	54	$54/200 = 27/100$	27%