Frecuencias de Objetos de Pascuas (B)

Nombre: _____ Fecha: _____ Puntuación: _____

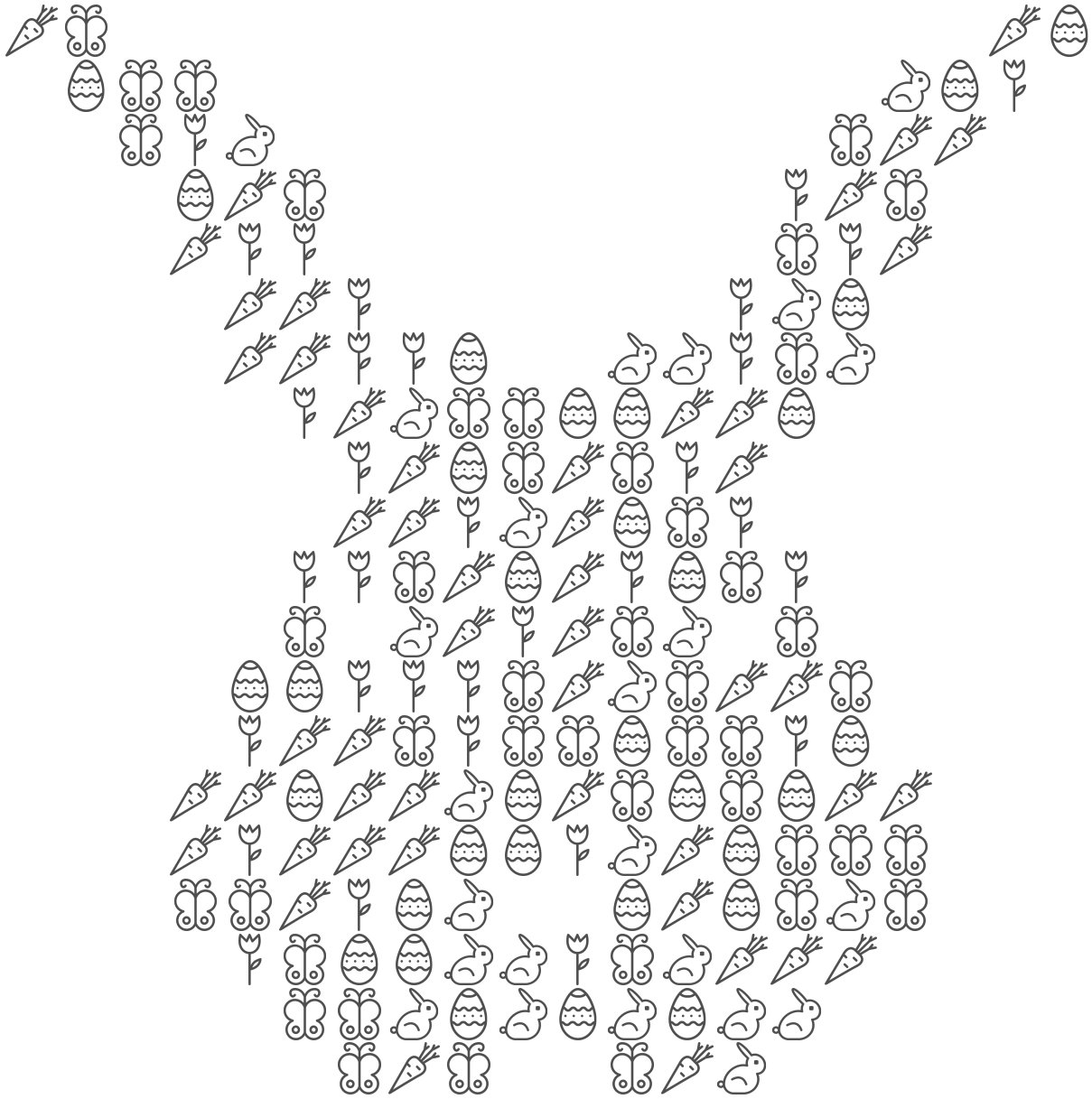

Determinen la frecuencia, la frecuencia relativa, y el porcentaje (hasta un lugar decimal) de cada elemento.

Objeto	Frecuencia	Frecuencia Relativa	Porcentaje

Frecuencias de Objetos de Pascuas (B) Respuestas

Nombre: _____ Fecha: _____ Puntuación: _____

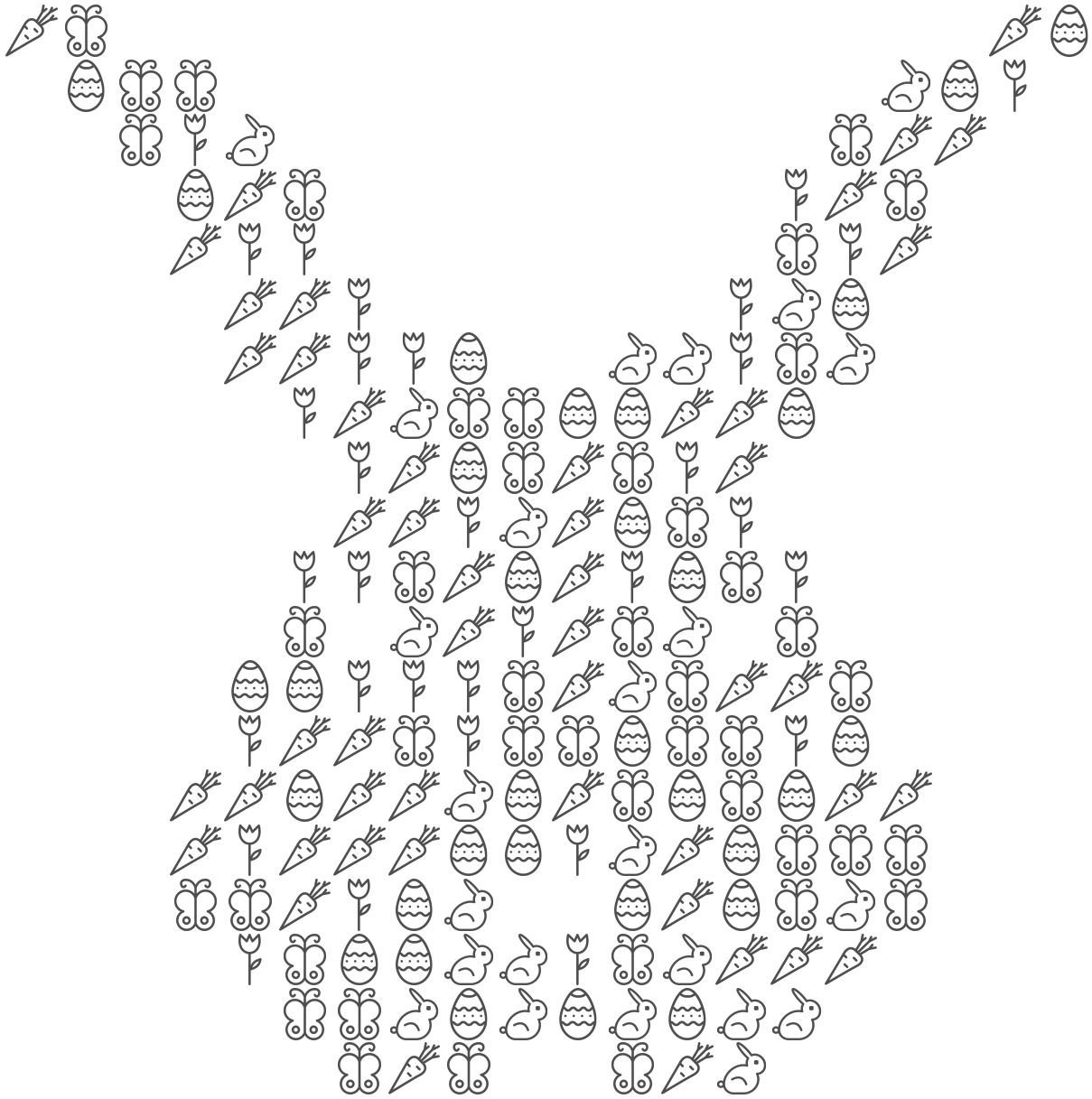

Determinen la frecuencia, la frecuencia relativa, y el porcentaje (hasta un lugar decimal) de cada elemento.

Objeto	Frecuencia	Frecuencia Relativa	Porcentaje
	43	$43/180$	23.9%
	49	$49/180$	27.2%
	32	$32/180 = 8/45$	17.8%
	24	$24/180 = 2/15$	13.3%
	32	$32/180 = 8/45$	17.8%