Frecuencias de Objetos de Pascuas (D)

Nombre: _____ Fecha: _____ Puntuación: _____

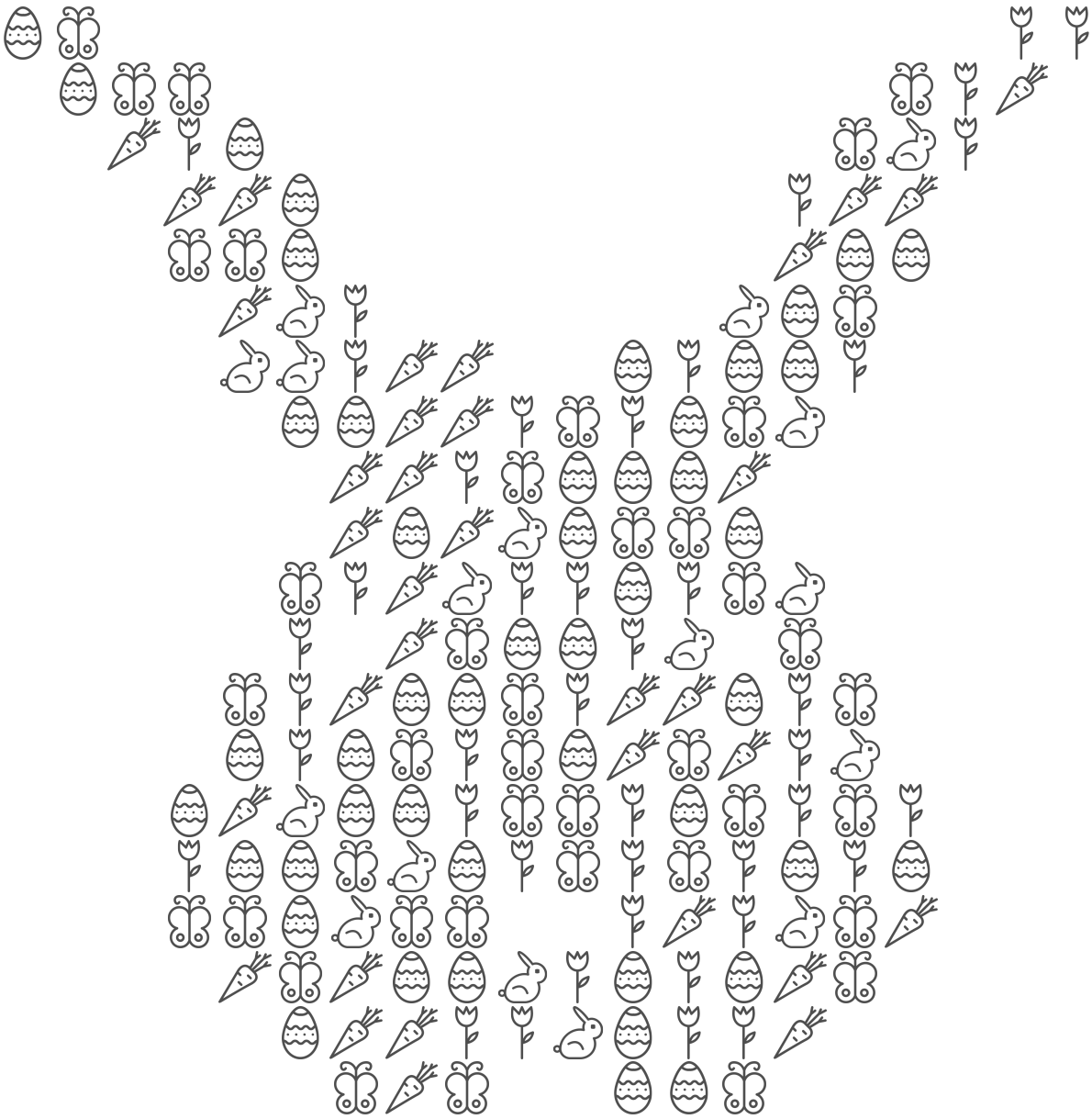

Determinen la frecuencia, la frecuencia relativa, y el porcentaje (hasta un lugar decimal) de cada elemento.

Objeto	Frecuencia	Frecuencia Relativa	Porcentaje

Frecuencias de Objetos de Pascuas (D) Respuestas

Nombre: _____ Fecha: _____ Puntuación: _____

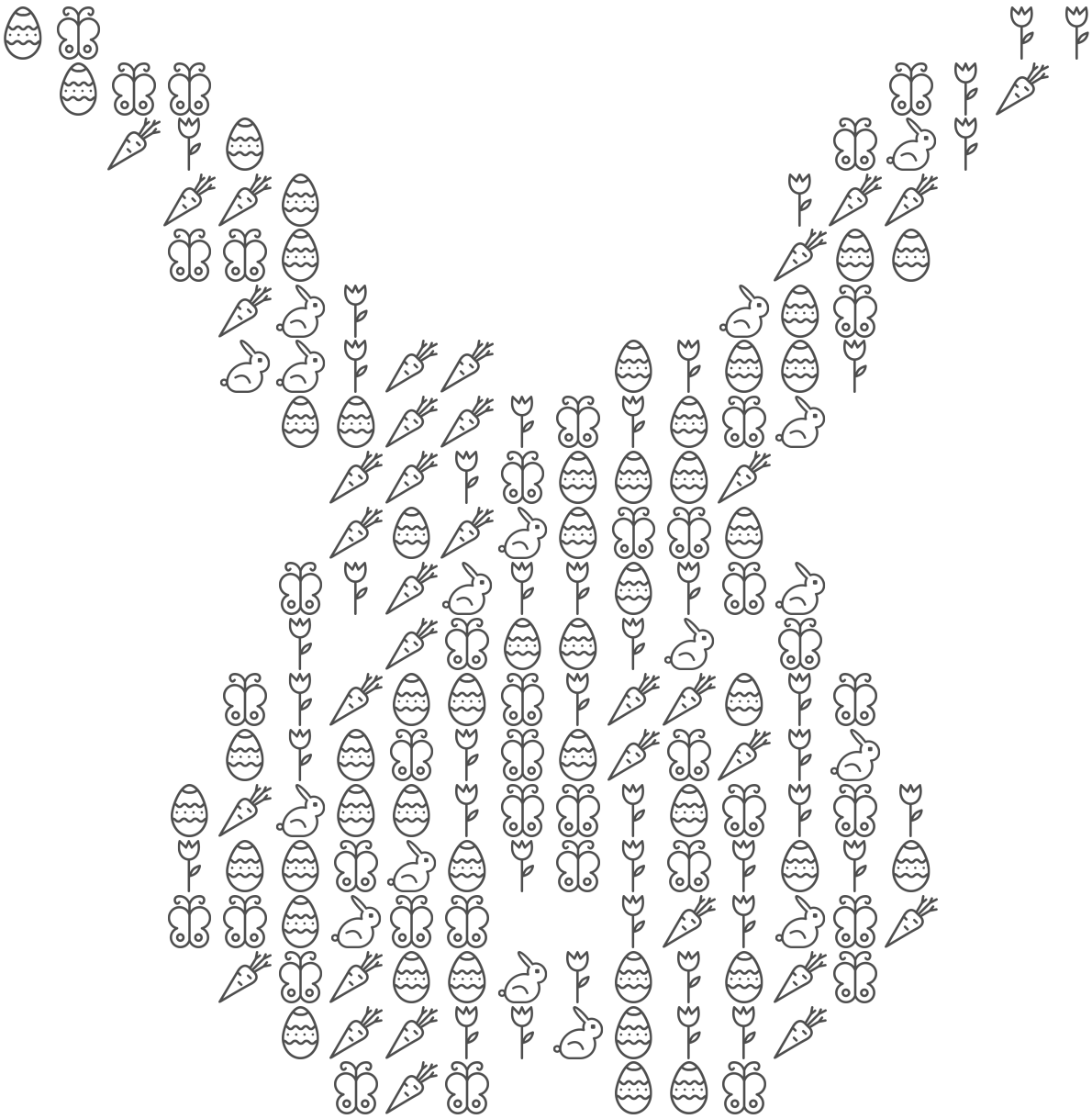

Determinen la frecuencia, la frecuencia relativa, y el porcentaje (hasta un lugar decimal) de cada elemento.

Objeto	Frecuencia	Frecuencia Relativa	Porcentaje
	40	$40/180 = 2/9$	22.2%
	34	$34/180 = 17/90$	18.9%
	47	$47/180$	26.1%
	17	$17/180$	9.4%
	42	$42/180 = 7/30$	23.3%