Frecuencias de Objetos de Pascuas (E)

Nombre: _____ Fecha: _____ Puntuación: _____

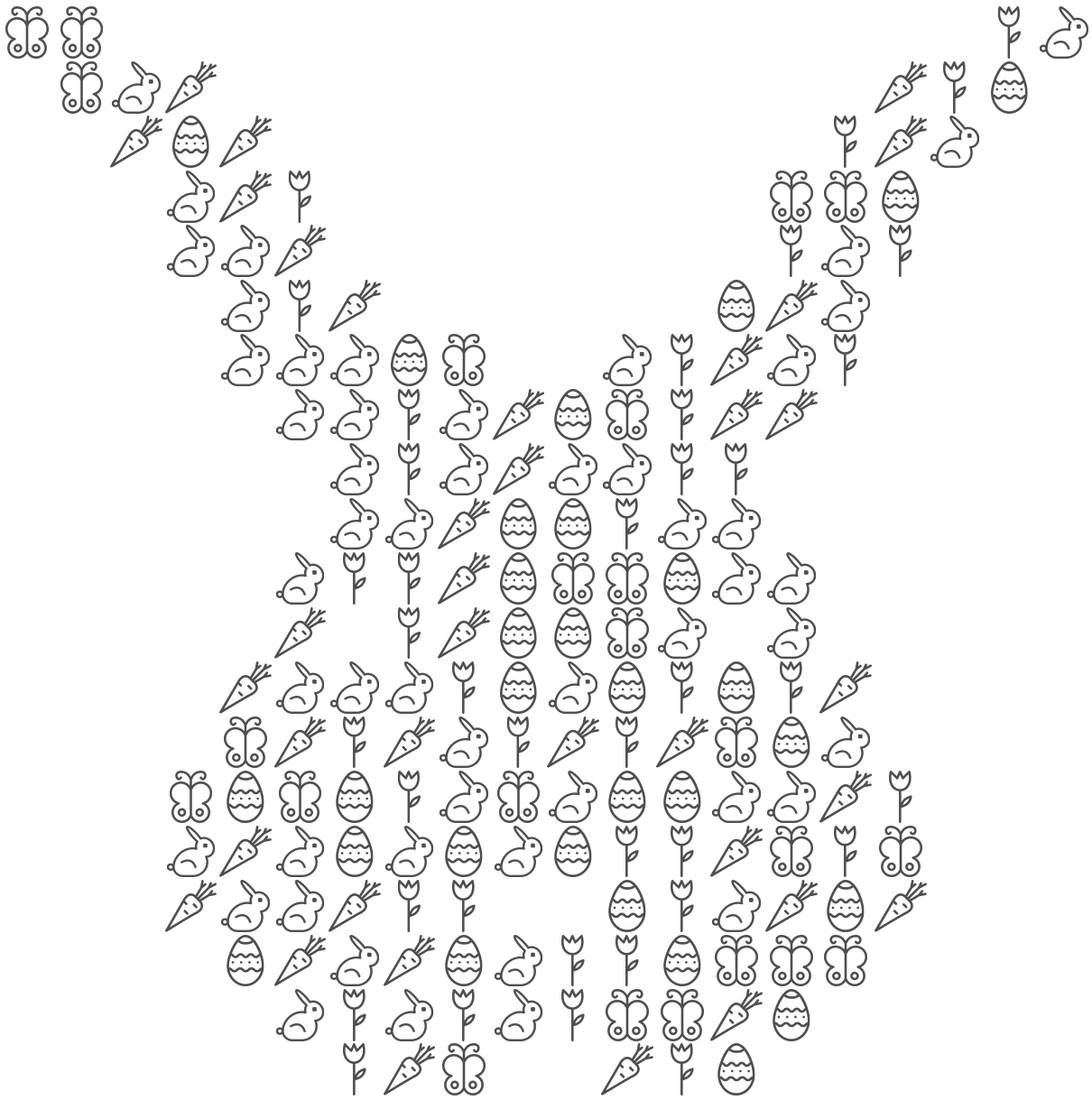

Determinen la frecuencia, la frecuencia relativa, y el porcentaje (hasta un lugar decimal) de cada elemento.

Objeto	Frecuencia	Frecuencia Relativa	Porcentaje

Frecuencias de Objetos de Pascuas (E) Respuestas

Nombre: _____ Fecha: _____ Puntuación: _____

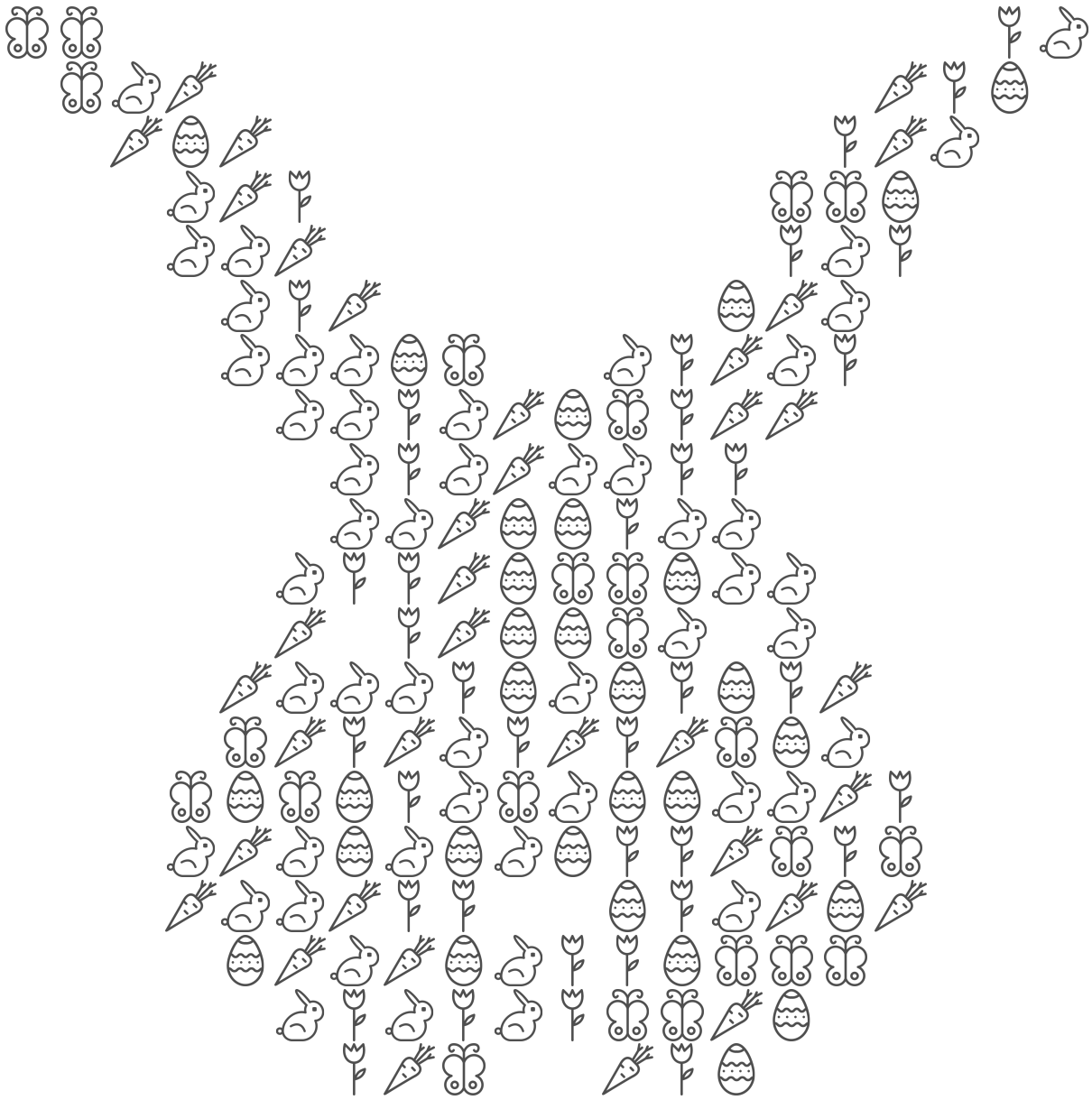

Determinen la frecuencia, la frecuencia relativa, y el porcentaje (hasta un lugar decimal) de cada elemento.

Objeto	Frecuencia	Frecuencia Relativa	Porcentaje
	23	$23/180$	12.8%
	36	$36/180 = 1/5$	20%
	30	$30/180 = 1/6$	16.7%
	52	$52/180 = 13/45$	28.9%
	39	$39/180 = 13/60$	21.7%