Frecuencias de Objetos de Pascuas (F)

Nombre: _____ Fecha: _____ Puntuación: _____

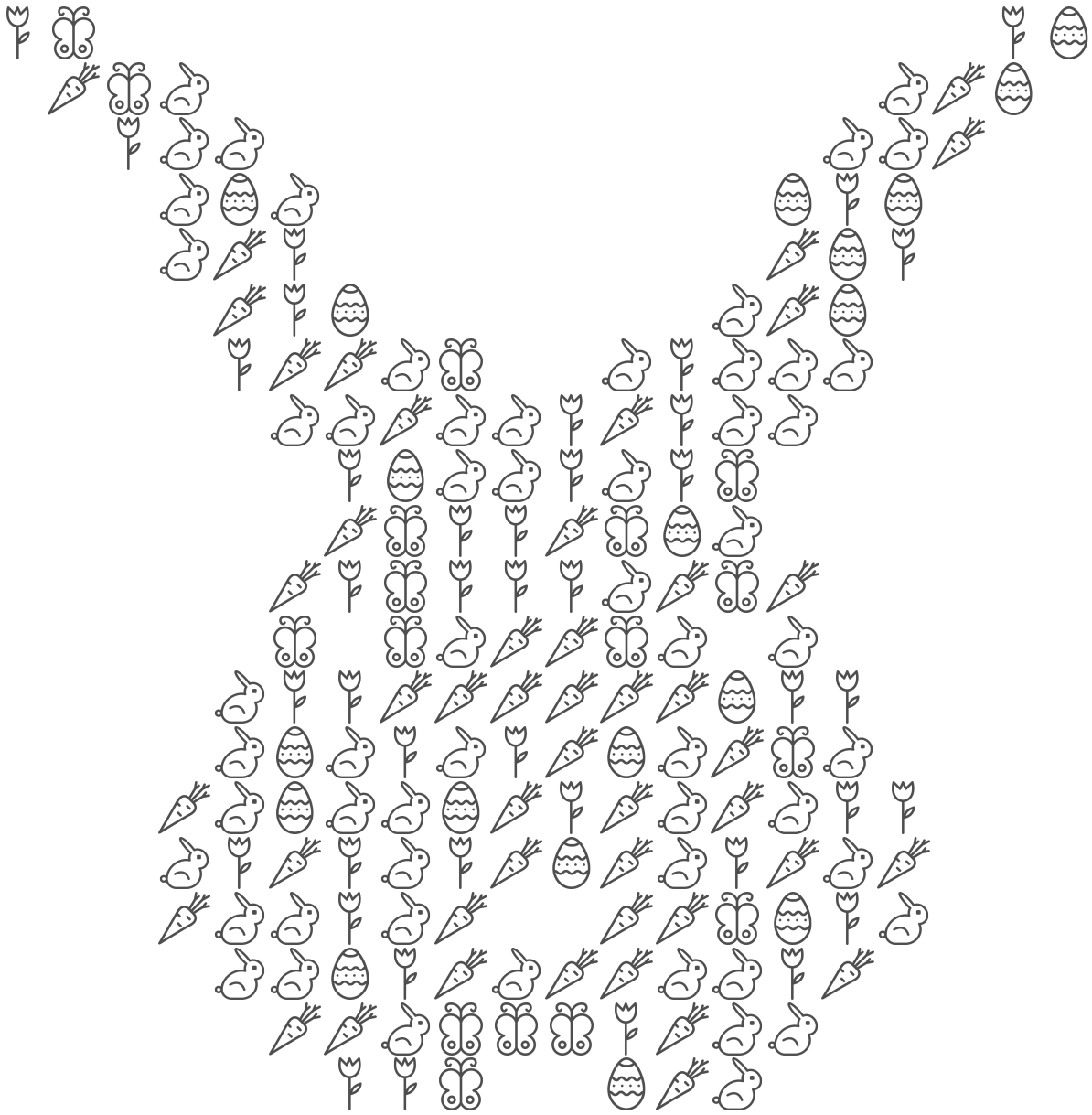

Determinen la frecuencia, la frecuencia relativa, y el porcentaje (hasta un lugar decimal) de cada elemento.

Objeto	Frecuencia	Frecuencia Relativa	Porcentaje

Frecuencias de Objetos de Pascuas (F) Respuestas

Nombre: _____ Fecha: _____ Puntuación: _____

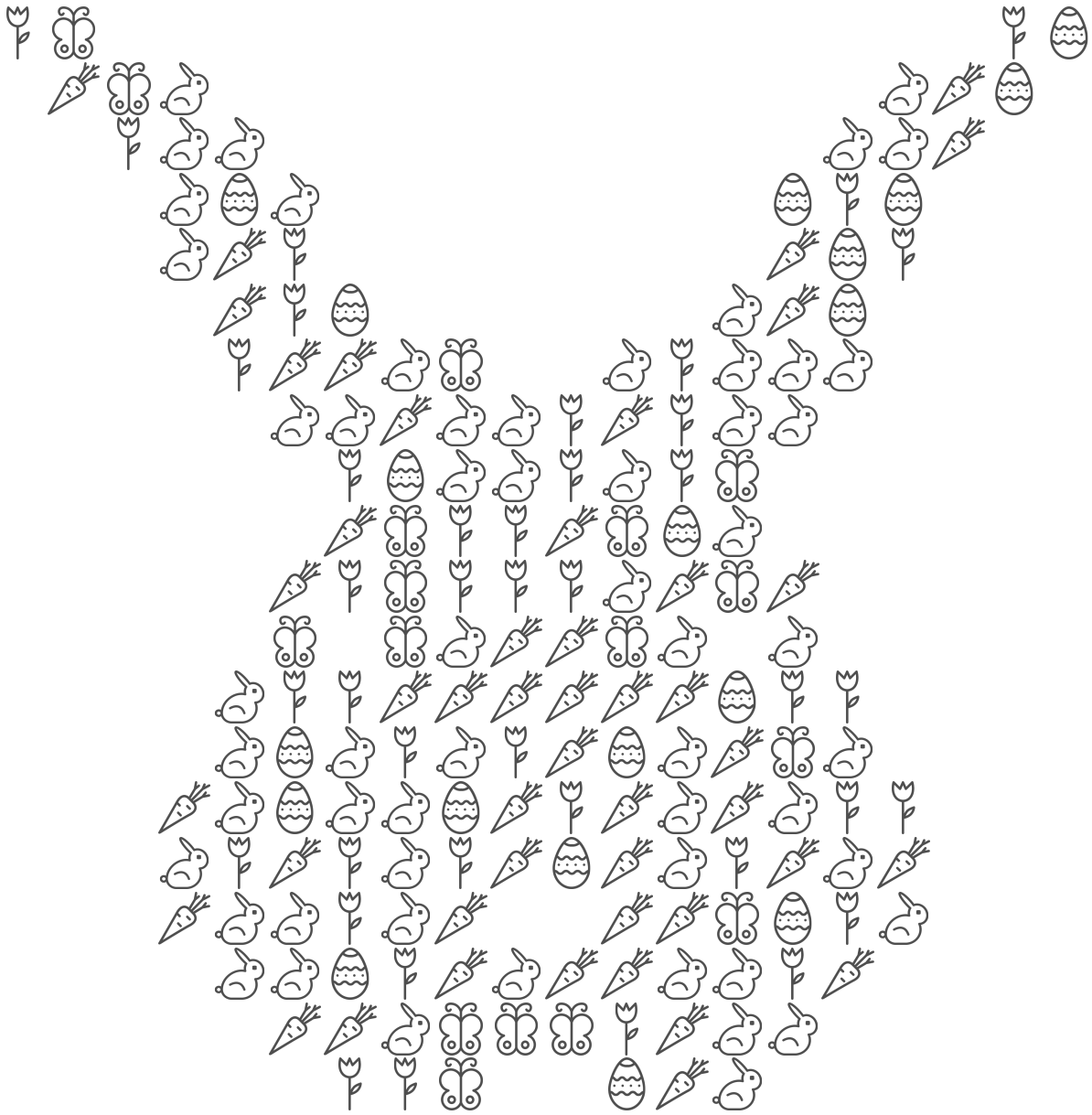

Determinen la frecuencia, la frecuencia relativa, y el porcentaje (hasta un lugar decimal) de cada elemento.

Objeto	Frecuencia	Frecuencia Relativa	Porcentaje
	17	$17/180$	9.4%
	47	$47/180$	26.1%
	19	$19/180$	10.6%
	57	$57/180 = 19/60$	31.7%
	40	$40/180 = 2/9$	22.2%