Frecuencias de Objetos de Pascuas (I)

Nombre: _____ Fecha: _____ Puntuación: _____

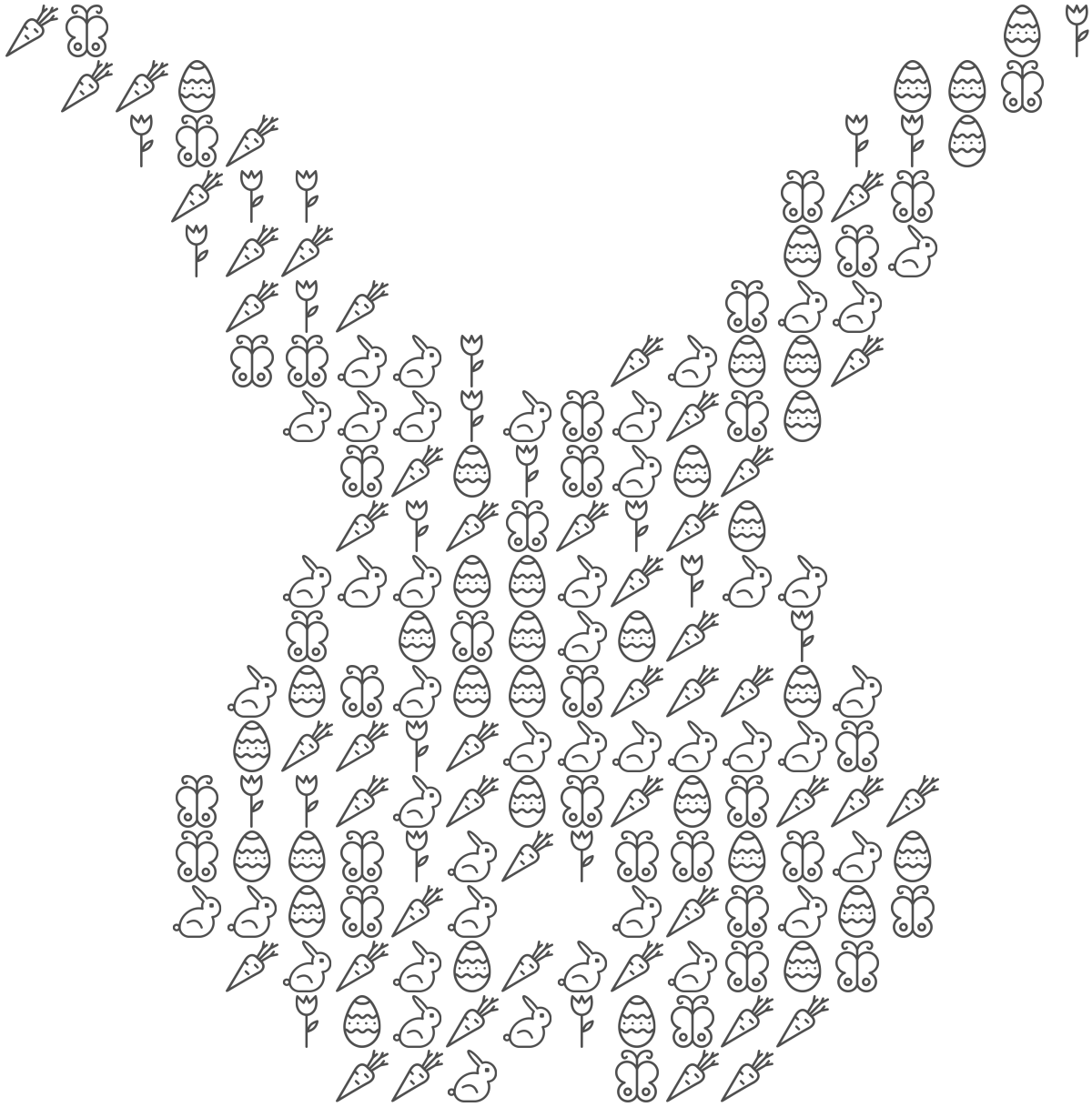

Determinen la frecuencia, la frecuencia relativa, y el porcentaje (hasta un lugar decimal) de cada elemento.

Objeto	Frecuencia	Frecuencia Relativa	Porcentaje

Frecuencias de Objetos de Pascuas (I) Respuestas

Nombre: _____ Fecha: _____ Puntuación: _____

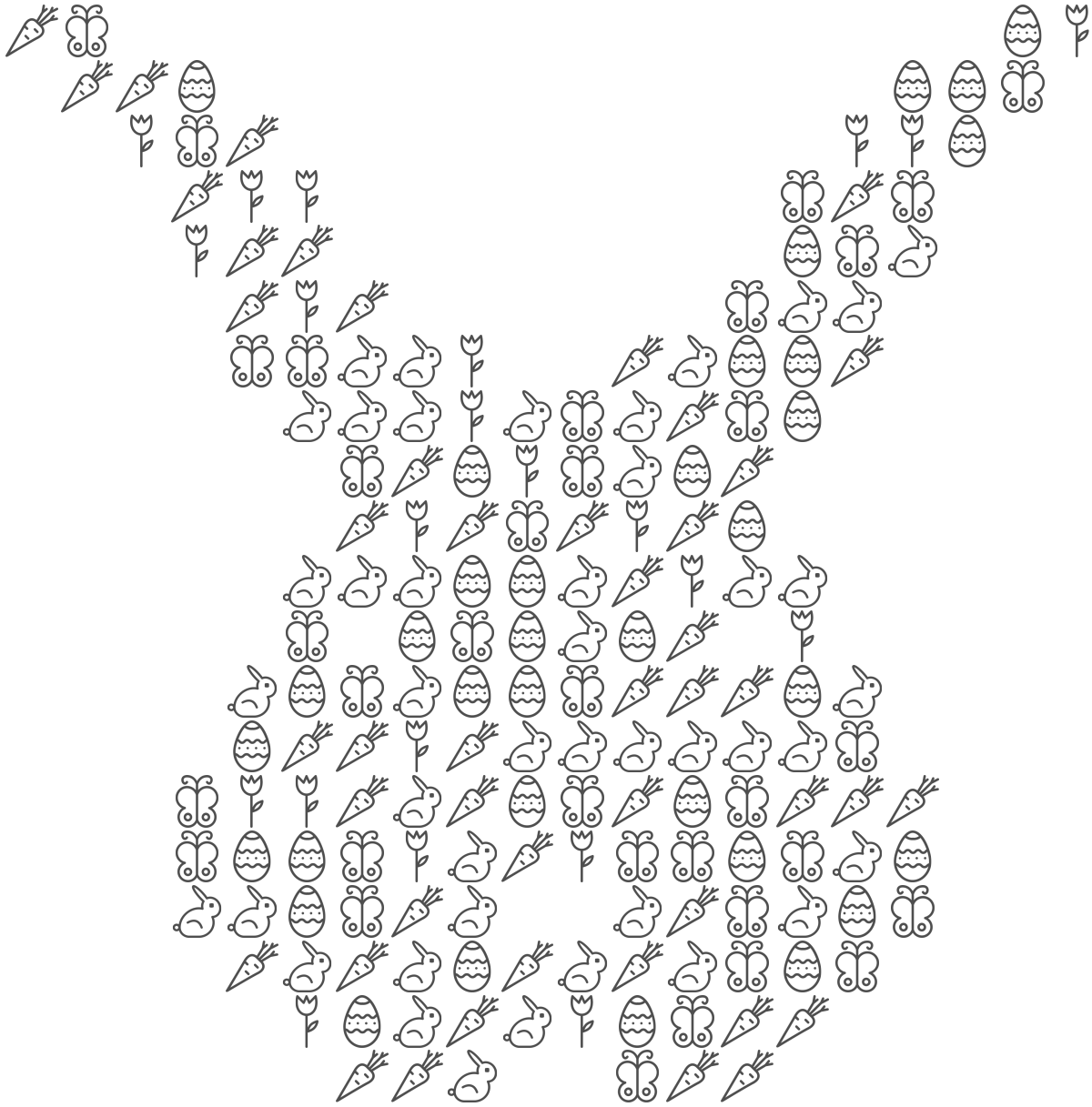

Determinen la frecuencia, la frecuencia relativa, y el porcentaje (hasta un lugar decimal) de cada elemento.

Objeto	Frecuencia	Frecuencia Relativa	Porcentaje
	34	$34/180 = 17/90$	18.9%
	47	$47/180$	26.1%
	34	$34/180 = 17/90$	18.9%
	43	$43/180$	23.9%
	22	$22/180 = 11/90$	12.2%