Frecuencias de Objetos de Pascuas (A)

Nombre: _____ Fecha: _____ Puntuación: _____

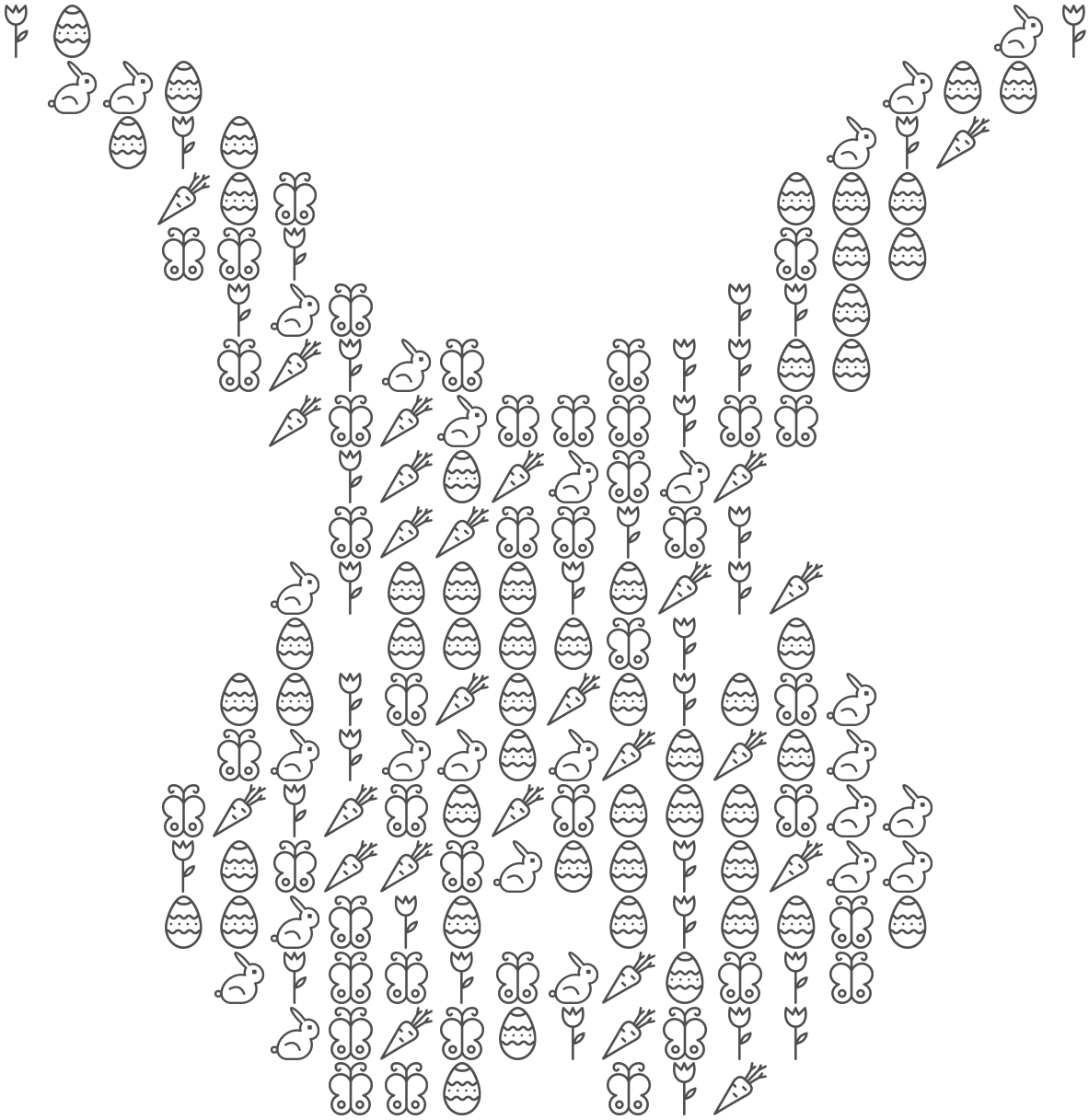

Determinen la frecuencia, la frecuencia relativa, y el porcentaje (hasta un lugar decimal) de cada elemento.

Objeto	Frecuencia	Frecuencia Relativa	Porcentaje

Frecuencias de Objetos de Pascuas (A) Respuestas

Nombre: _____ Fecha: _____ Puntuación: _____

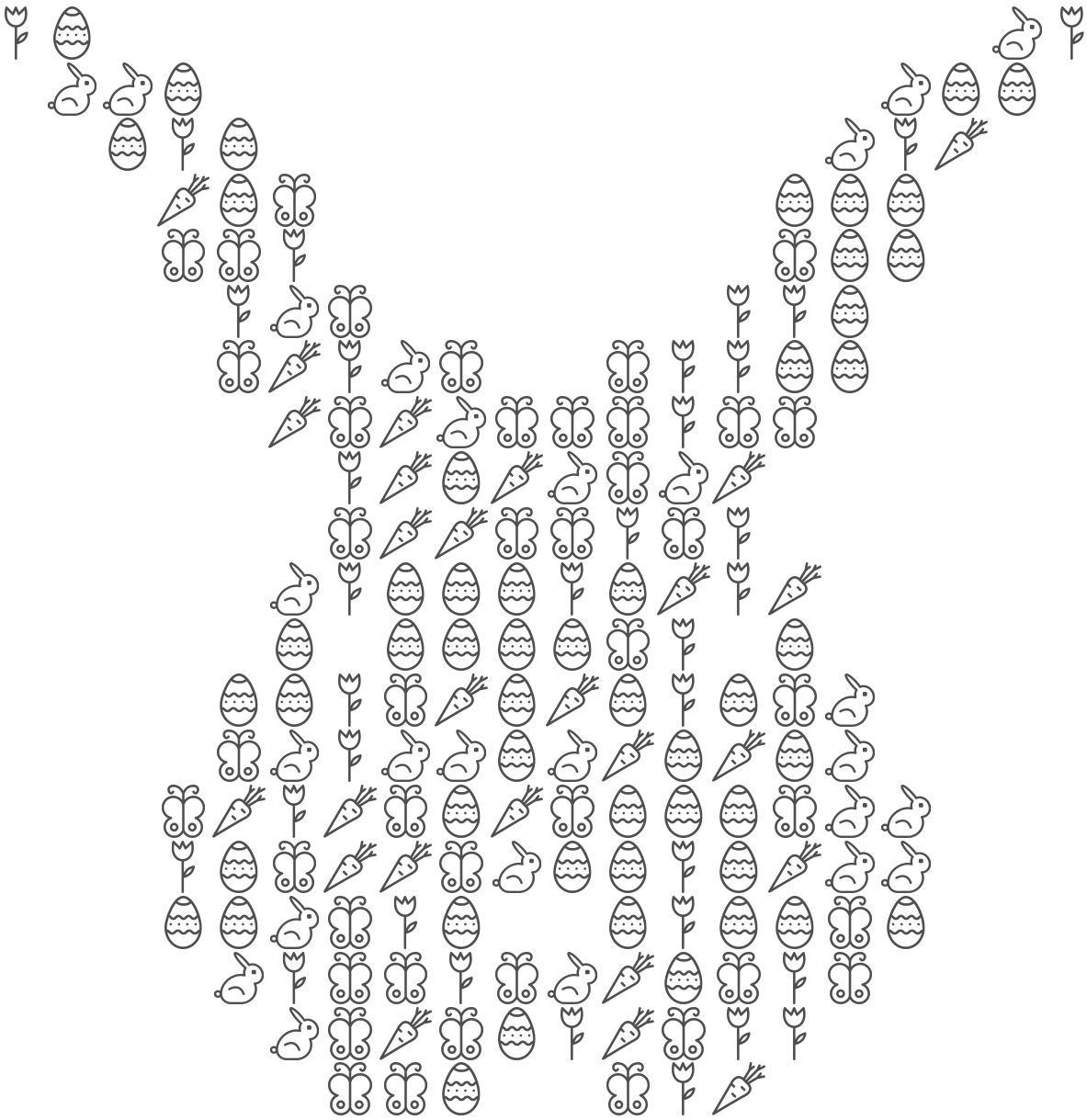

Determinen la frecuencia, la frecuencia relativa, y el porcentaje (hasta un lugar decimal) de cada elemento.

Objeto	Frecuencia	Frecuencia Relativa	Porcentaje
	42	$42/180 = 7/30$	23.3%
	26	$26/180 = 13/90$	14.4%
	52	$52/180 = 13/45$	28.9%
	26	$26/180 = 13/90$	14.4%
	34	$34/180 = 17/90$	18.9%

Frecuencias de Objetos de Pascuas (B)

Nombre: _____ Fecha: _____ Puntuación: _____

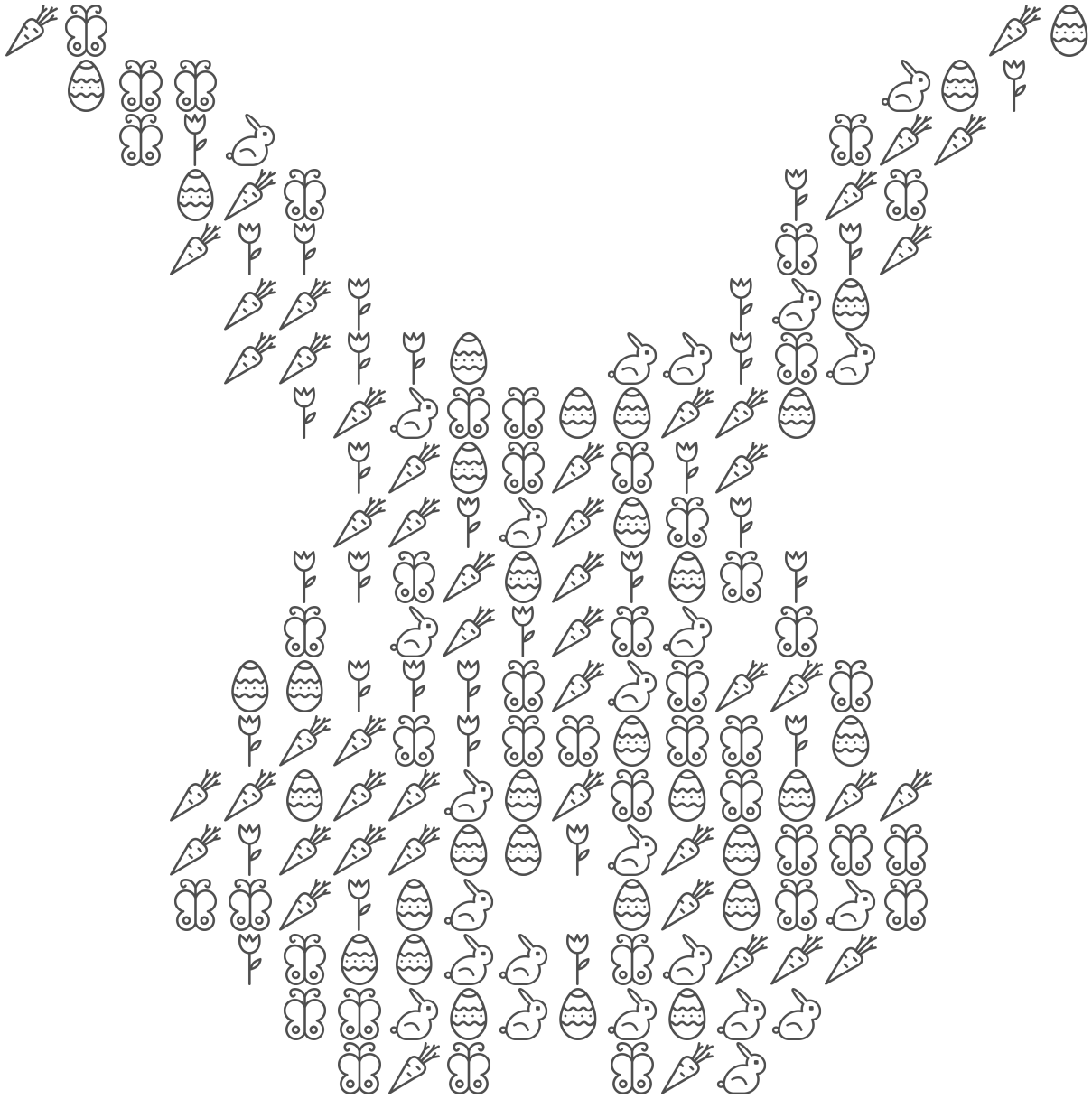

Determinen la frecuencia, la frecuencia relativa, y el porcentaje (hasta un lugar decimal) de cada elemento.

Objeto	Frecuencia	Frecuencia Relativa	Porcentaje

Frecuencias de Objetos de Pascuas (B) Respuestas

Nombre: _____ Fecha: _____ Puntuación: _____

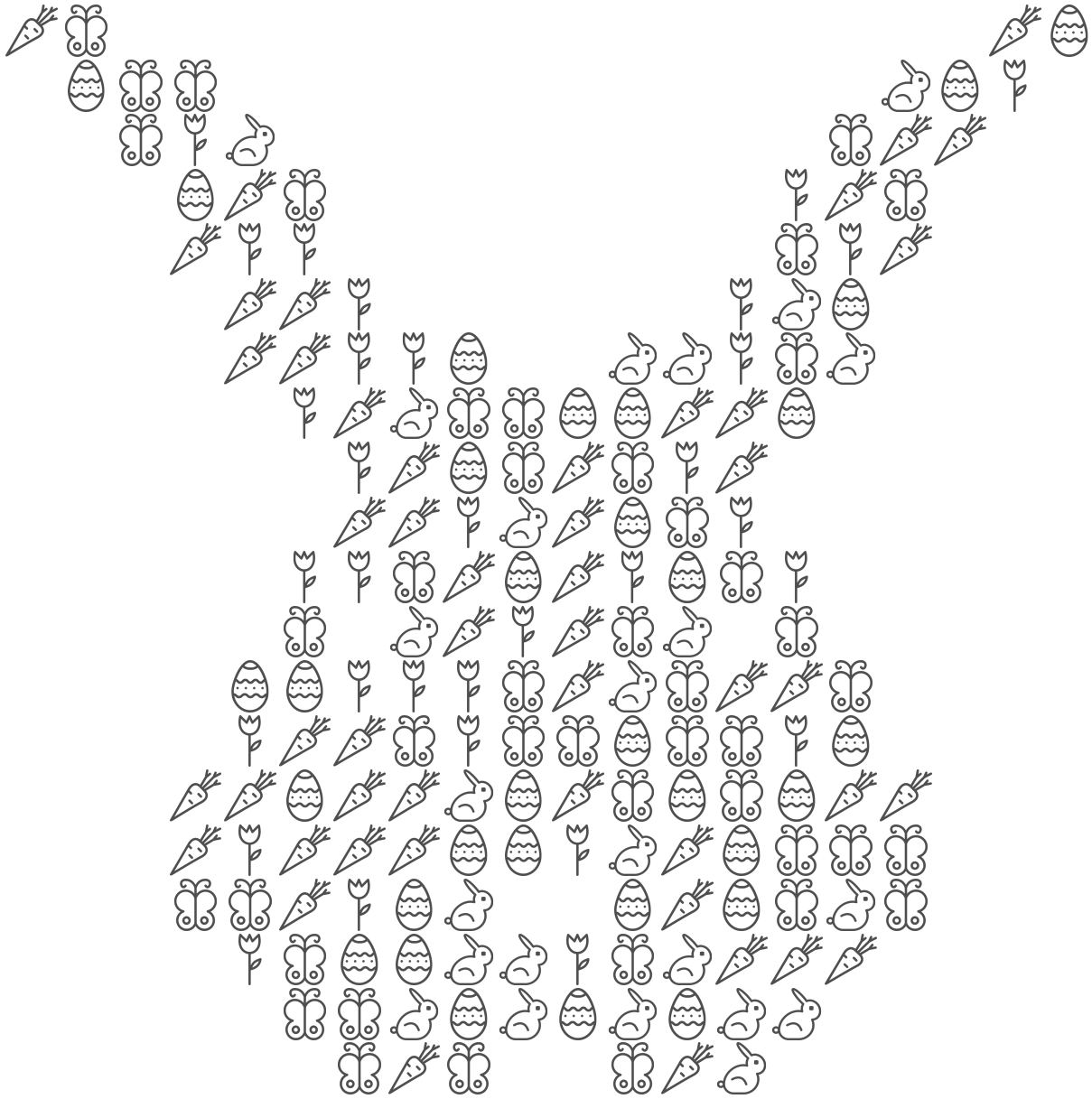

Determinen la frecuencia, la frecuencia relativa, y el porcentaje (hasta un lugar decimal) de cada elemento.

Objeto	Frecuencia	Frecuencia Relativa	Porcentaje
	43	$43/180$	23.9%
	49	$49/180$	27.2%
	32	$32/180 = 8/45$	17.8%
	24	$24/180 = 2/15$	13.3%
	32	$32/180 = 8/45$	17.8%

Frecuencias de Objetos de Pascuas (C)

Nombre: _____ Fecha: _____ Puntuación: _____

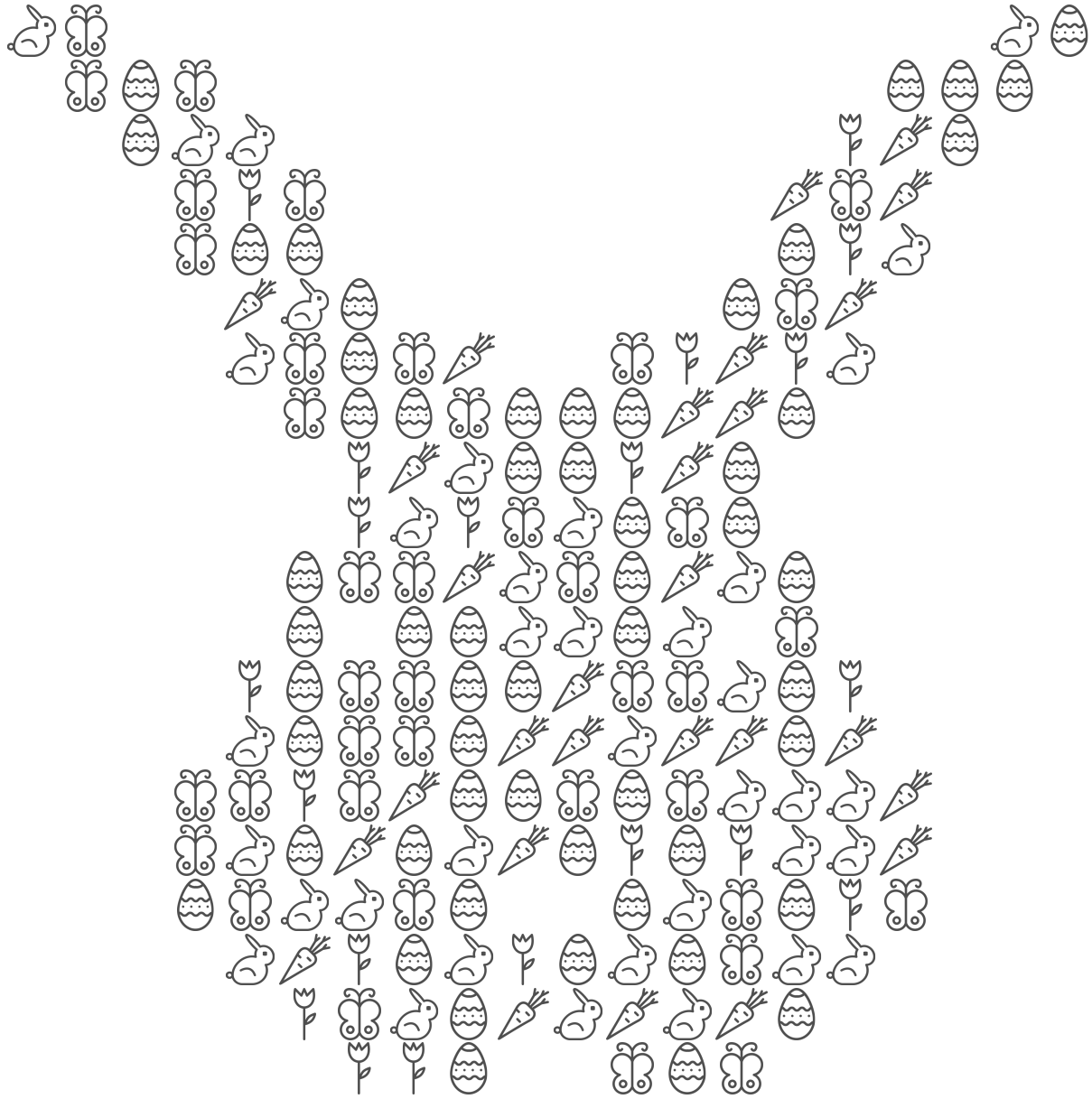

Determinen la frecuencia, la frecuencia relativa, y el porcentaje (hasta un lugar decimal) de cada elemento.

Objeto	Frecuencia	Frecuencia Relativa	Porcentaje

Frecuencias de Objetos de Pascuas (C) Respuestas

Nombre: _____ Fecha: _____ Puntuación: _____

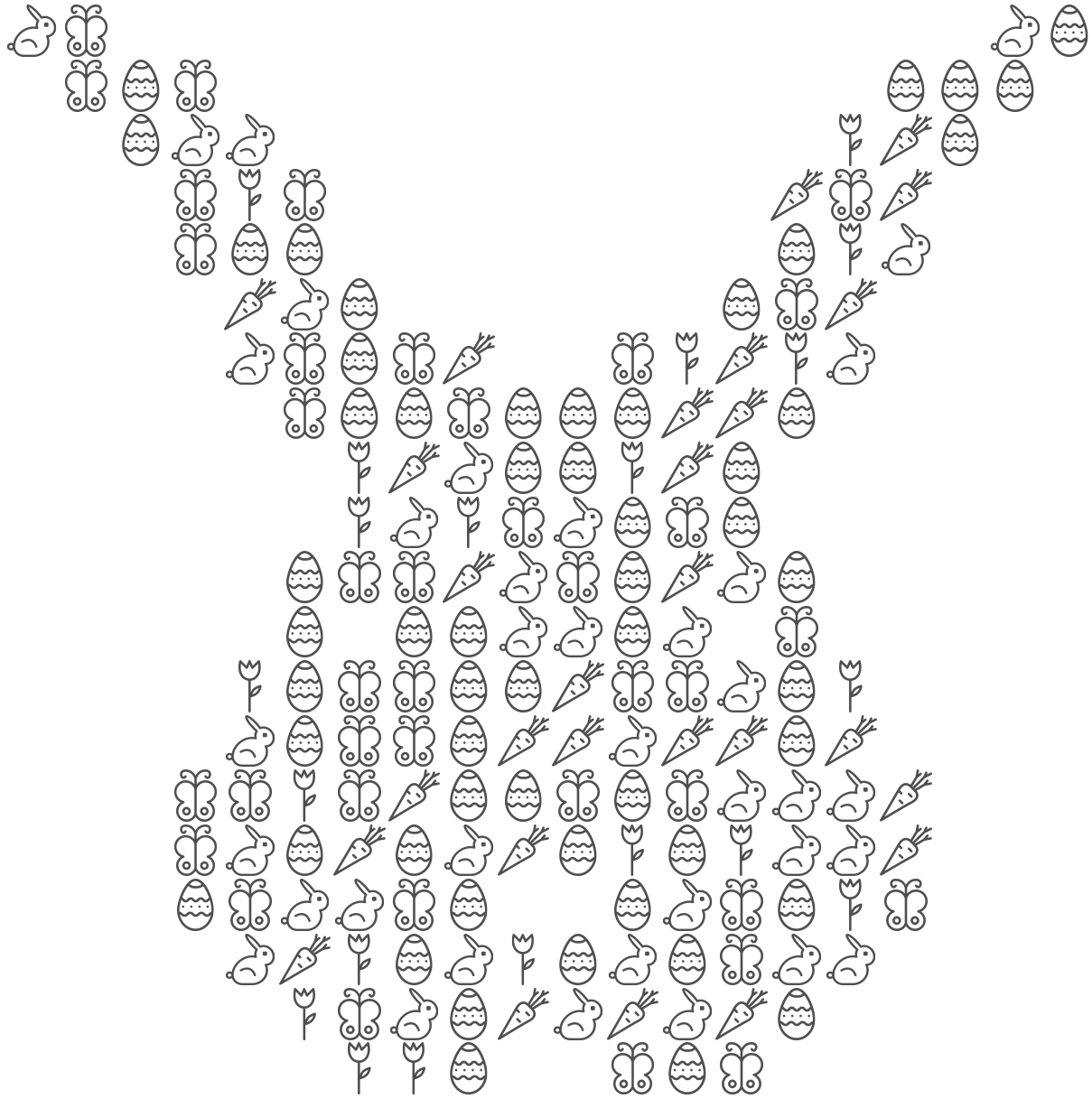

Determinen la frecuencia, la frecuencia relativa, y el porcentaje (hasta un lugar decimal) de cada elemento.

Objeto	Frecuencia	Frecuencia Relativa	Porcentaje
	39	$39/180 = 13/60$	21.7%
	28	$28/180 = 7/45$	15.6%
	56	$56/180 = 14/45$	31.1%
	37	$37/180$	20.6%
	20	$20/180 = 1/9$	11.1%

Frecuencias de Objetos de Pascuas (D)

Nombre: _____ Fecha: _____ Puntuación: _____

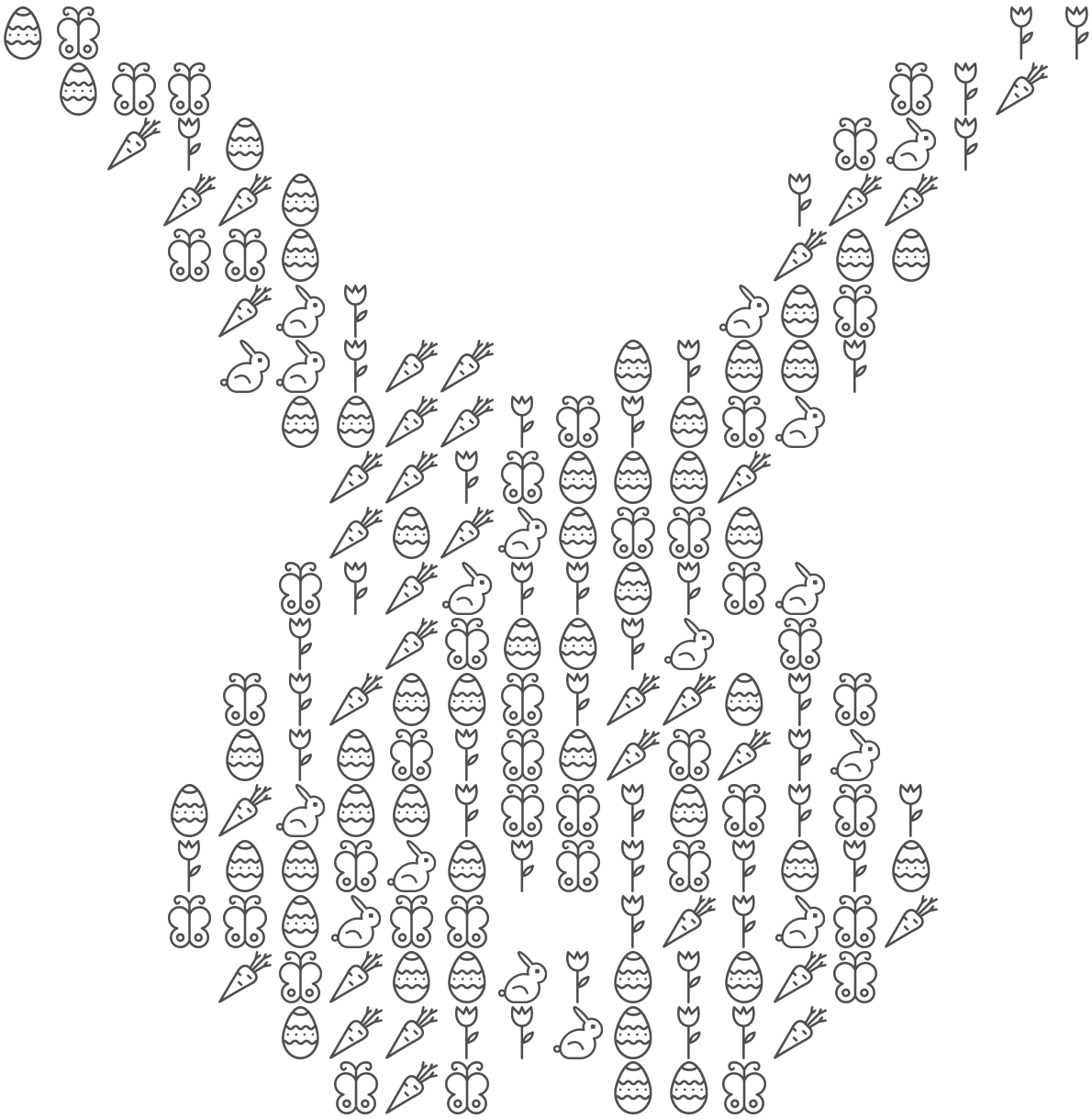

Determinen la frecuencia, la frecuencia relativa, y el porcentaje (hasta un lugar decimal) de cada elemento.

Objeto	Frecuencia	Frecuencia Relativa	Porcentaje

Frecuencias de Objetos de Pascuas (D) Respuestas

Nombre: _____ Fecha: _____ Puntuación: _____

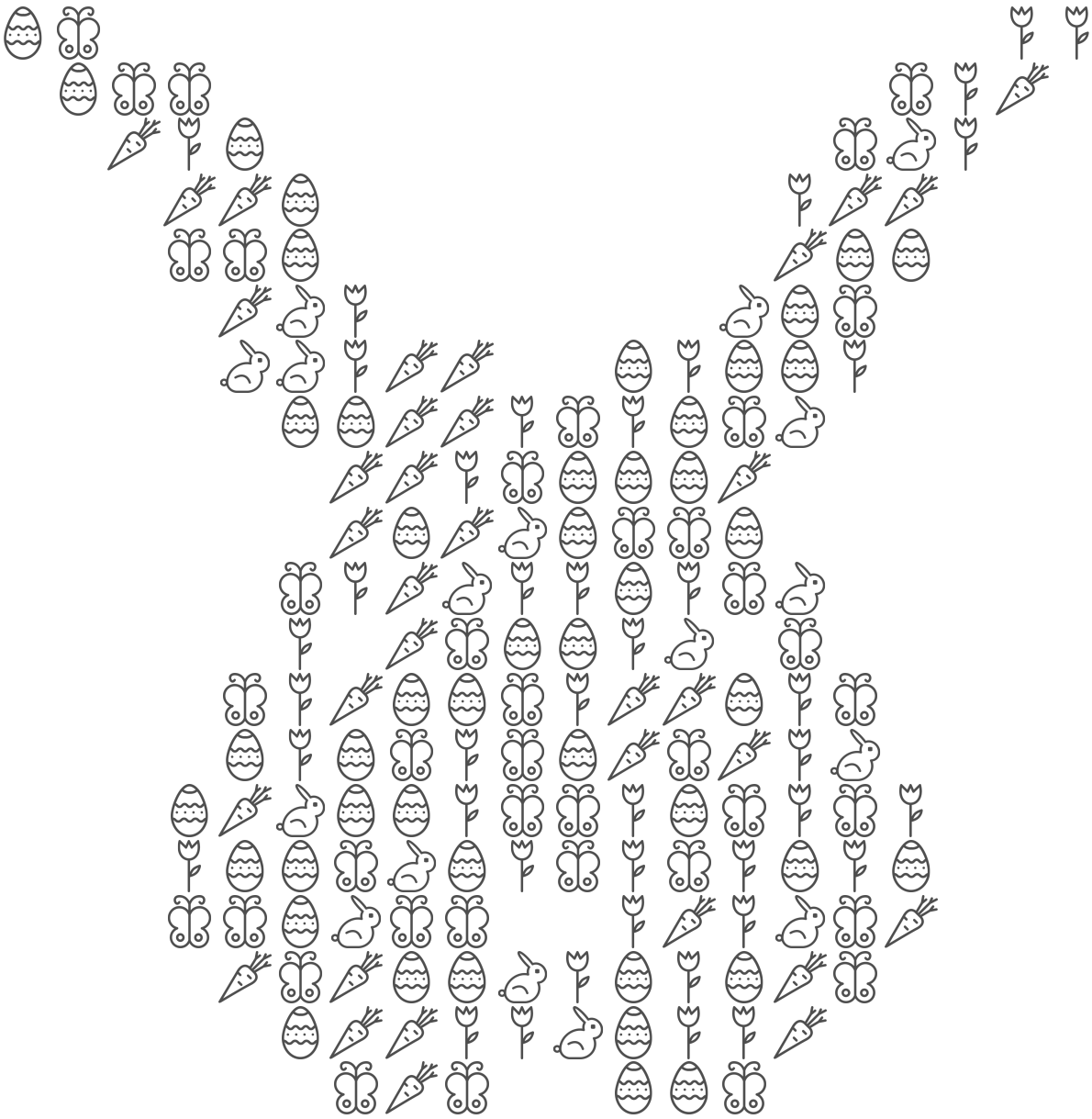

Determinen la frecuencia, la frecuencia relativa, y el porcentaje (hasta un lugar decimal) de cada elemento.

Objeto	Frecuencia	Frecuencia Relativa	Porcentaje
	40	$40/180 = 2/9$	22.2%
	34	$34/180 = 17/90$	18.9%
	47	$47/180$	26.1%
	17	$17/180$	9.4%
	42	$42/180 = 7/30$	23.3%

Frecuencias de Objetos de Pascuas (E)

Nombre: _____ Fecha: _____ Puntuación: _____

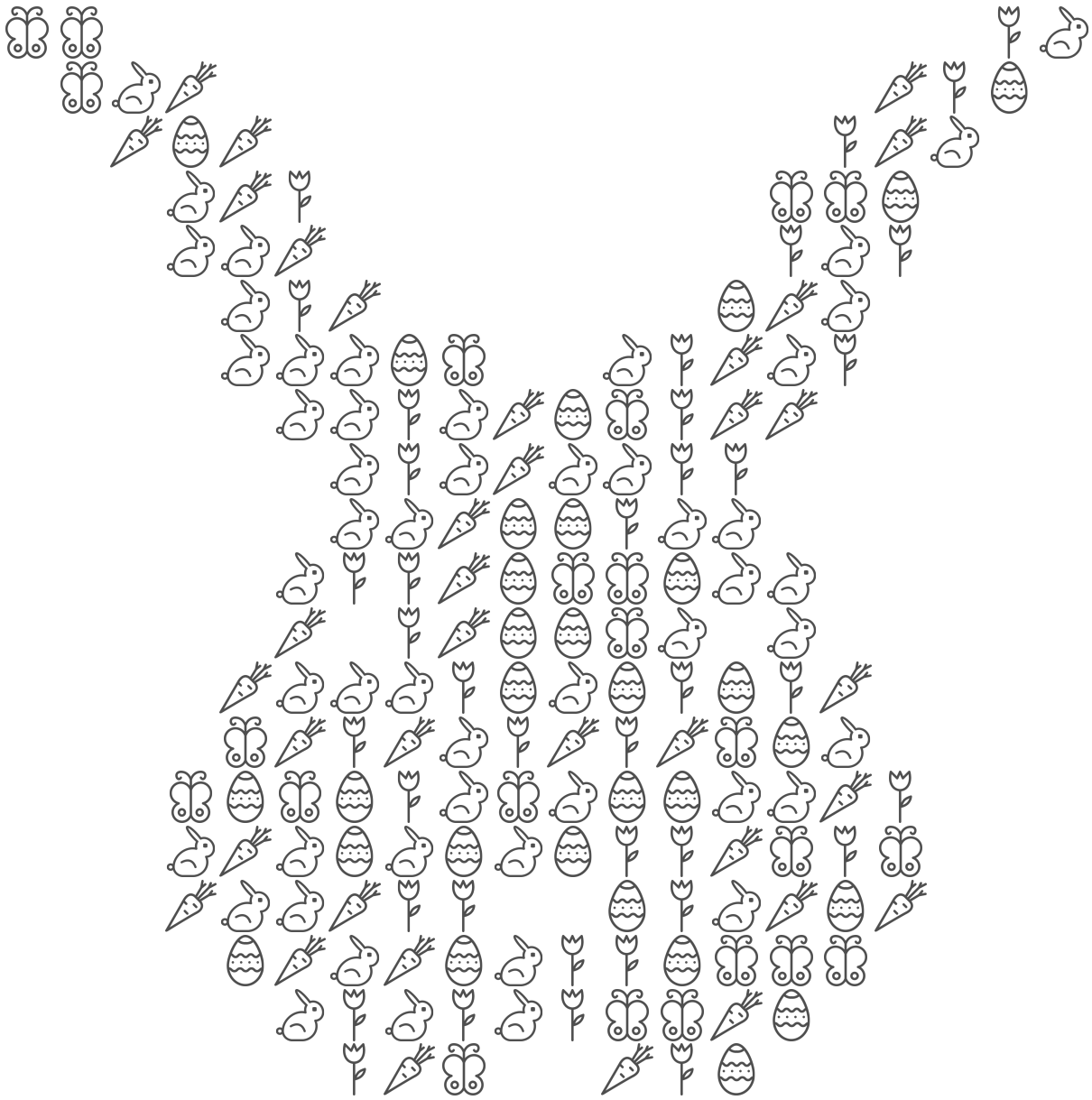

Determinen la frecuencia, la frecuencia relativa, y el porcentaje (hasta un lugar decimal) de cada elemento.

Objeto	Frecuencia	Frecuencia Relativa	Porcentaje

Frecuencias de Objetos de Pascuas (E) Respuestas

Nombre: _____ Fecha: _____ Puntuación: _____

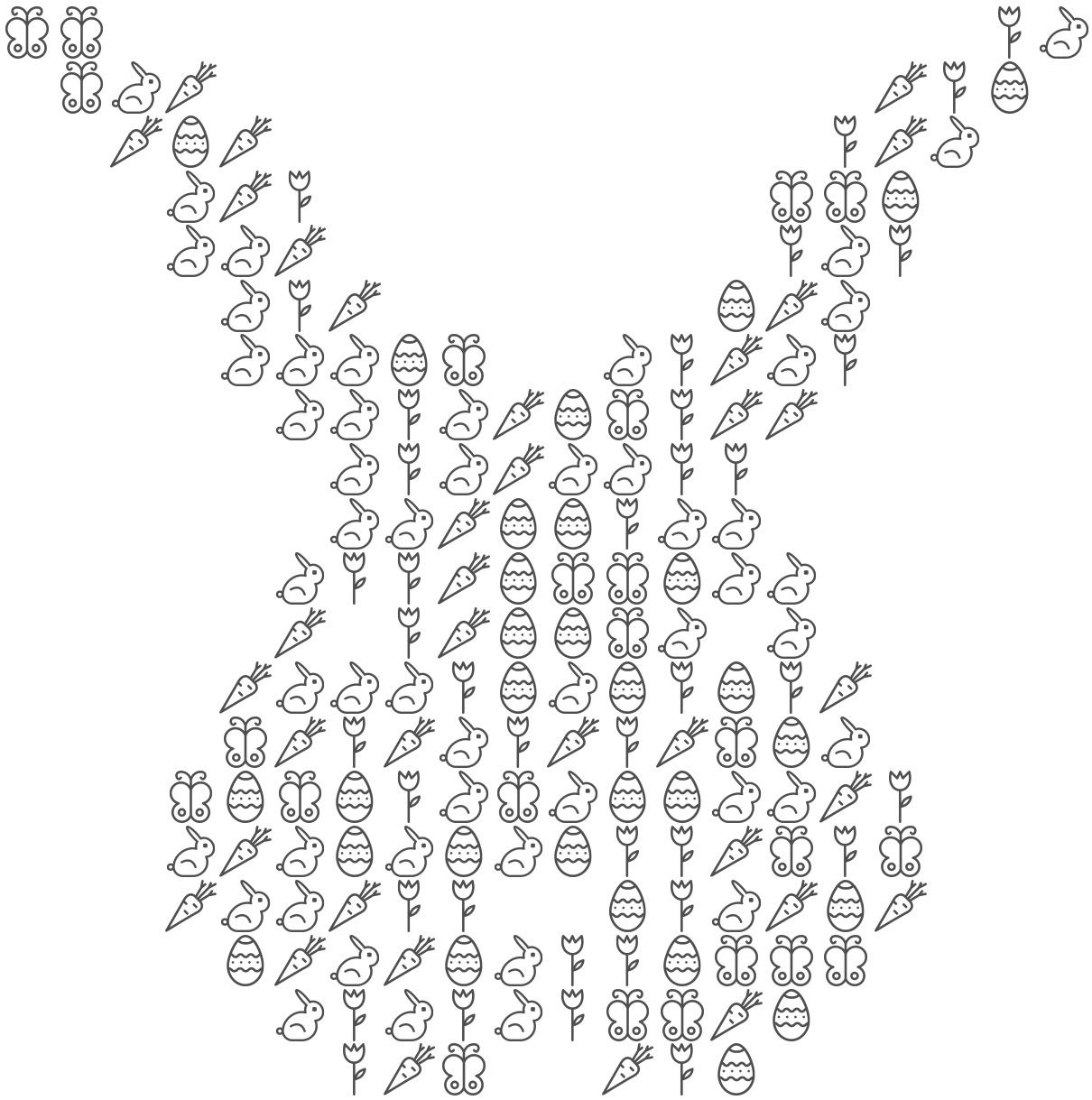

Determinen la frecuencia, la frecuencia relativa, y el porcentaje (hasta un lugar decimal) de cada elemento.

Objeto	Frecuencia	Frecuencia Relativa	Porcentaje
	23	$23/180$	12.8%
	36	$36/180 = 1/5$	20%
	30	$30/180 = 1/6$	16.7%
	52	$52/180 = 13/45$	28.9%
	39	$39/180 = 13/60$	21.7%

Frecuencias de Objetos de Pascuas (F)

Nombre: _____ Fecha: _____ Puntuación: _____

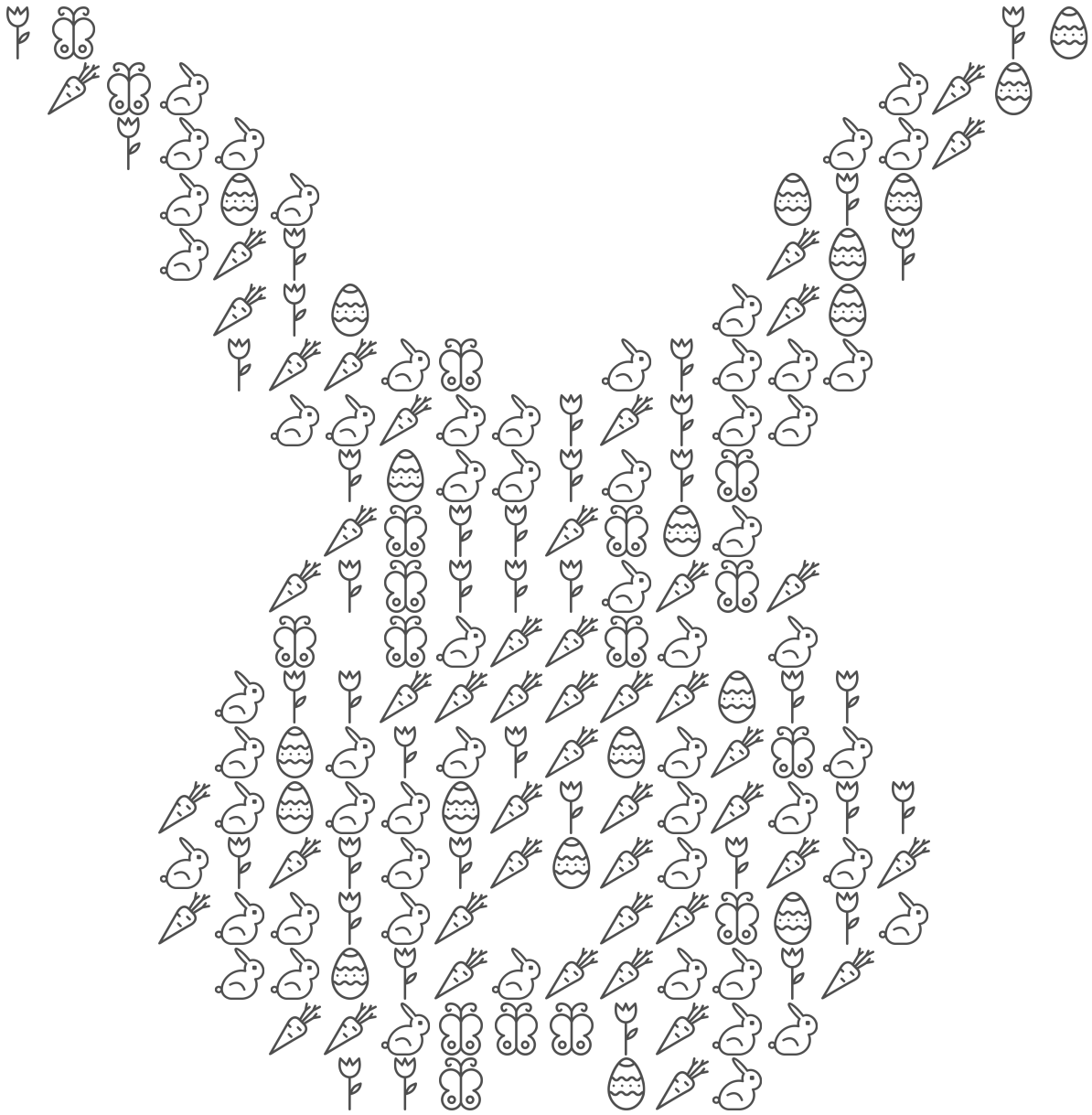

Determinen la frecuencia, la frecuencia relativa, y el porcentaje (hasta un lugar decimal) de cada elemento.

Objeto	Frecuencia	Frecuencia Relativa	Porcentaje

Frecuencias de Objetos de Pascuas (F) Respuestas

Nombre: _____ Fecha: _____ Puntuación: _____

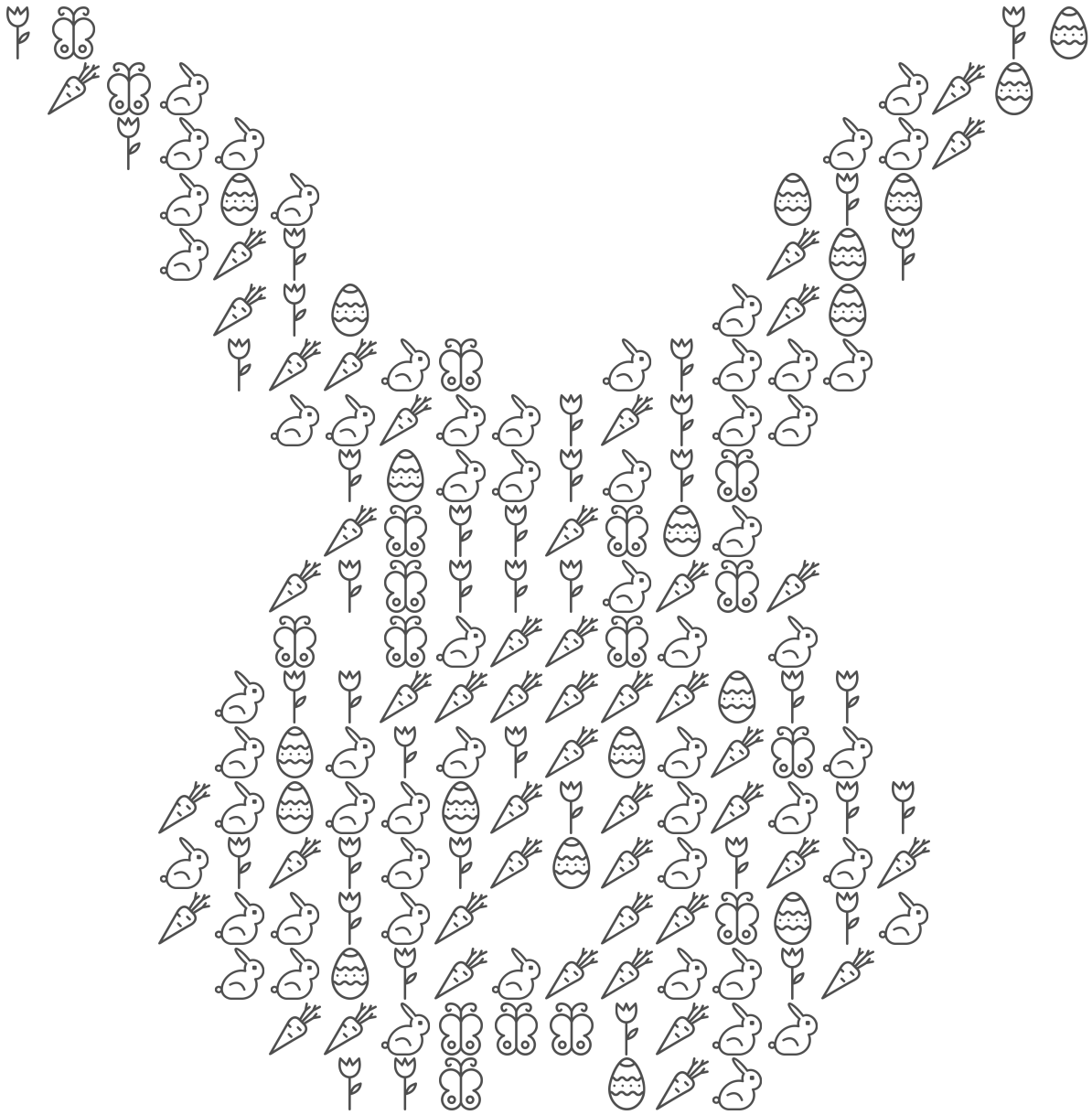

Determinen la frecuencia, la frecuencia relativa, y el porcentaje (hasta un lugar decimal) de cada elemento.

Objeto	Frecuencia	Frecuencia Relativa	Porcentaje
	17	$17/180$	9.4%
	47	$47/180$	26.1%
	19	$19/180$	10.6%
	57	$57/180 = 19/60$	31.7%
	40	$40/180 = 2/9$	22.2%

Frecuencias de Objetos de Pascuas (G)

Nombre: _____ Fecha: _____ Puntuación: _____

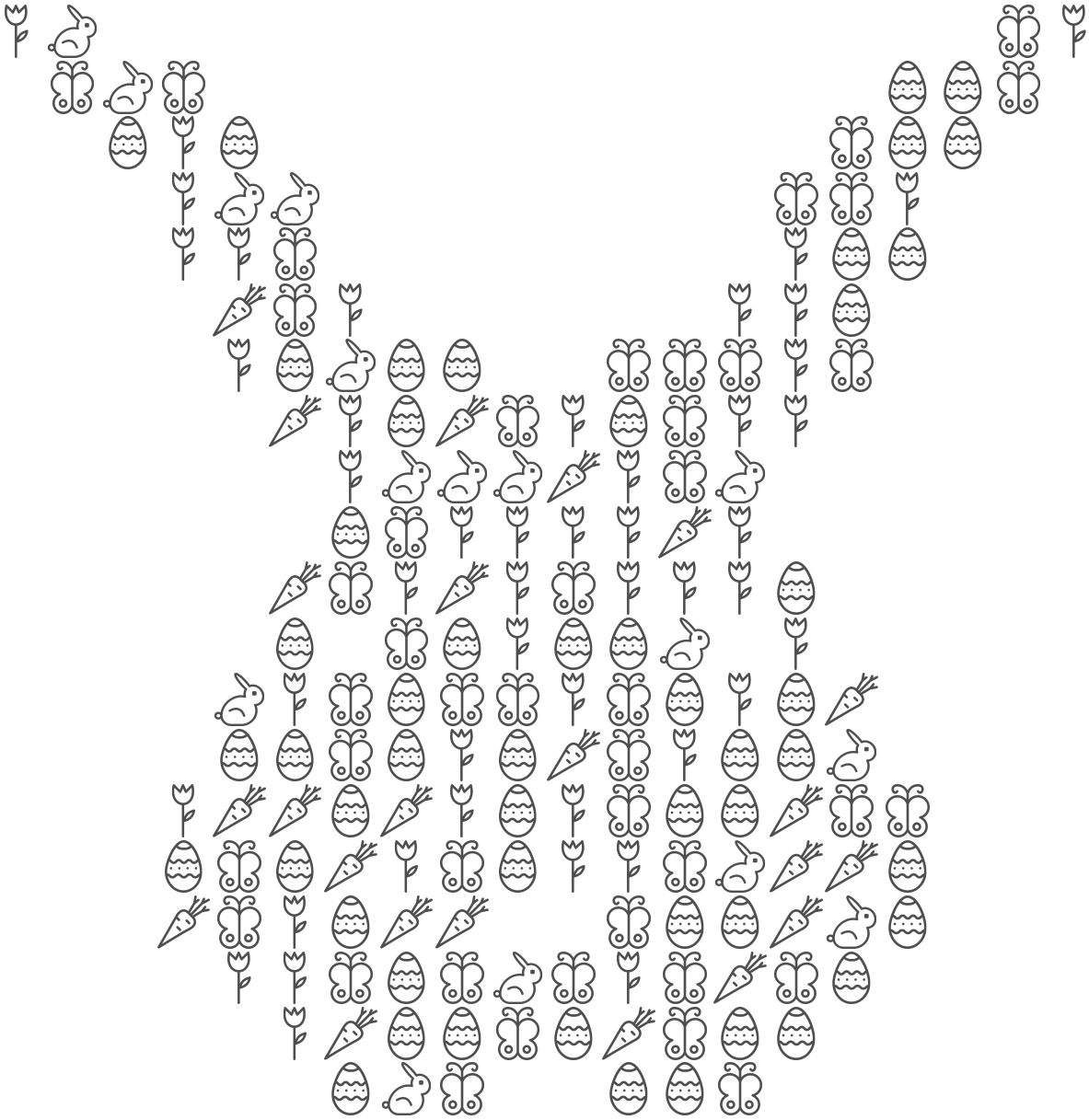

Determinen la frecuencia, la frecuencia relativa, y el porcentaje (hasta un lugar decimal) de cada elemento.

Objeto	Frecuencia	Frecuencia Relativa	Porcentaje

Frecuencias de Objetos de Pascuas (G) Respuestas

Nombre: _____ Fecha: _____ Puntuación: _____

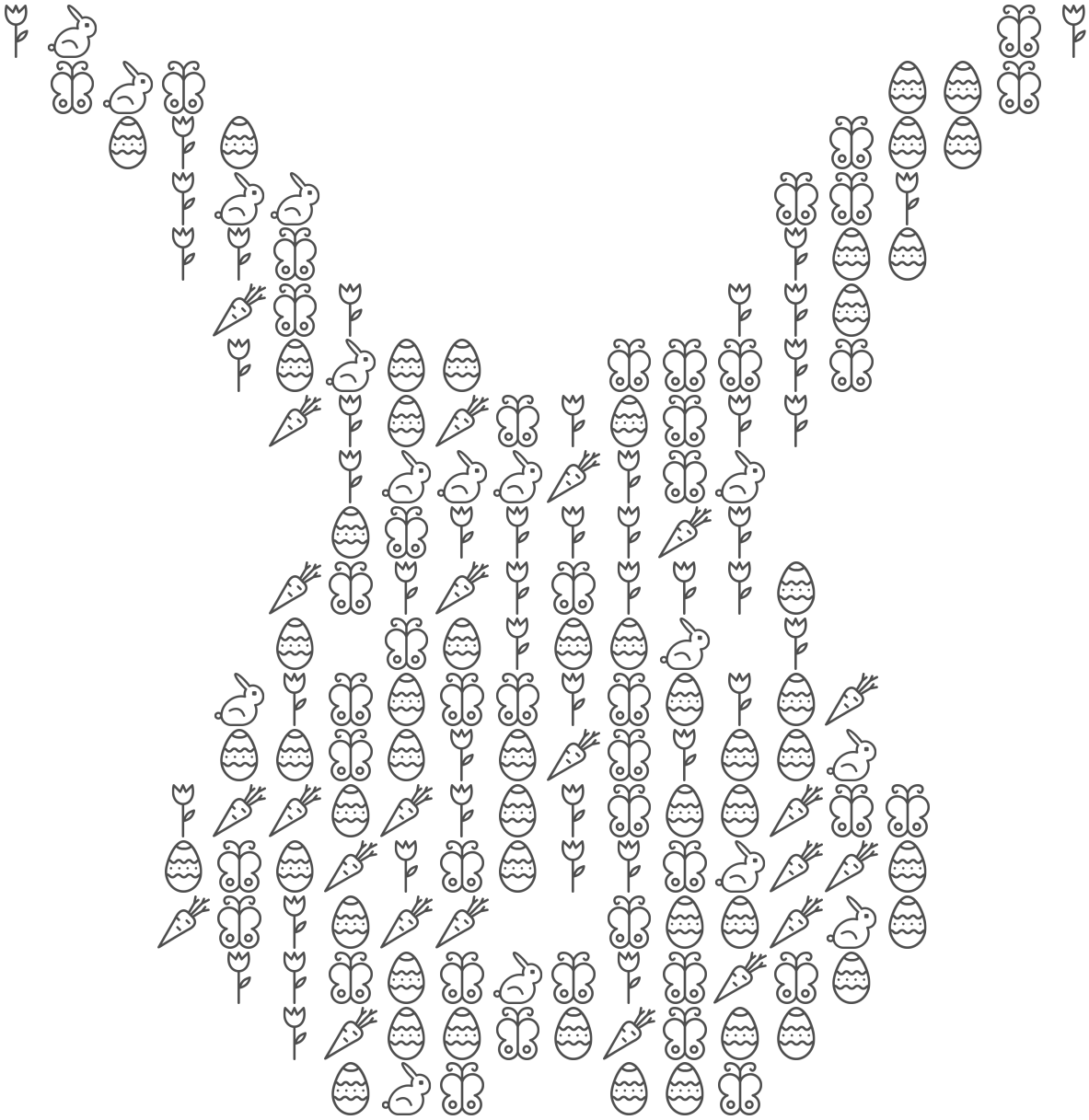

Determinen la frecuencia, la frecuencia relativa, y el porcentaje (hasta un lugar decimal) de cada elemento.

Objeto	Frecuencia	Frecuencia Relativa	Porcentaje
	43	$43/180$	23.9%
	23	$23/180$	12.8%
	51	$51/180 = 17/60$	28.3%
	16	$16/180 = 4/45$	8.9%
	47	$47/180$	26.1%

Frecuencias de Objetos de Pascuas (H)

Nombre: _____ Fecha: _____ Puntuación: _____

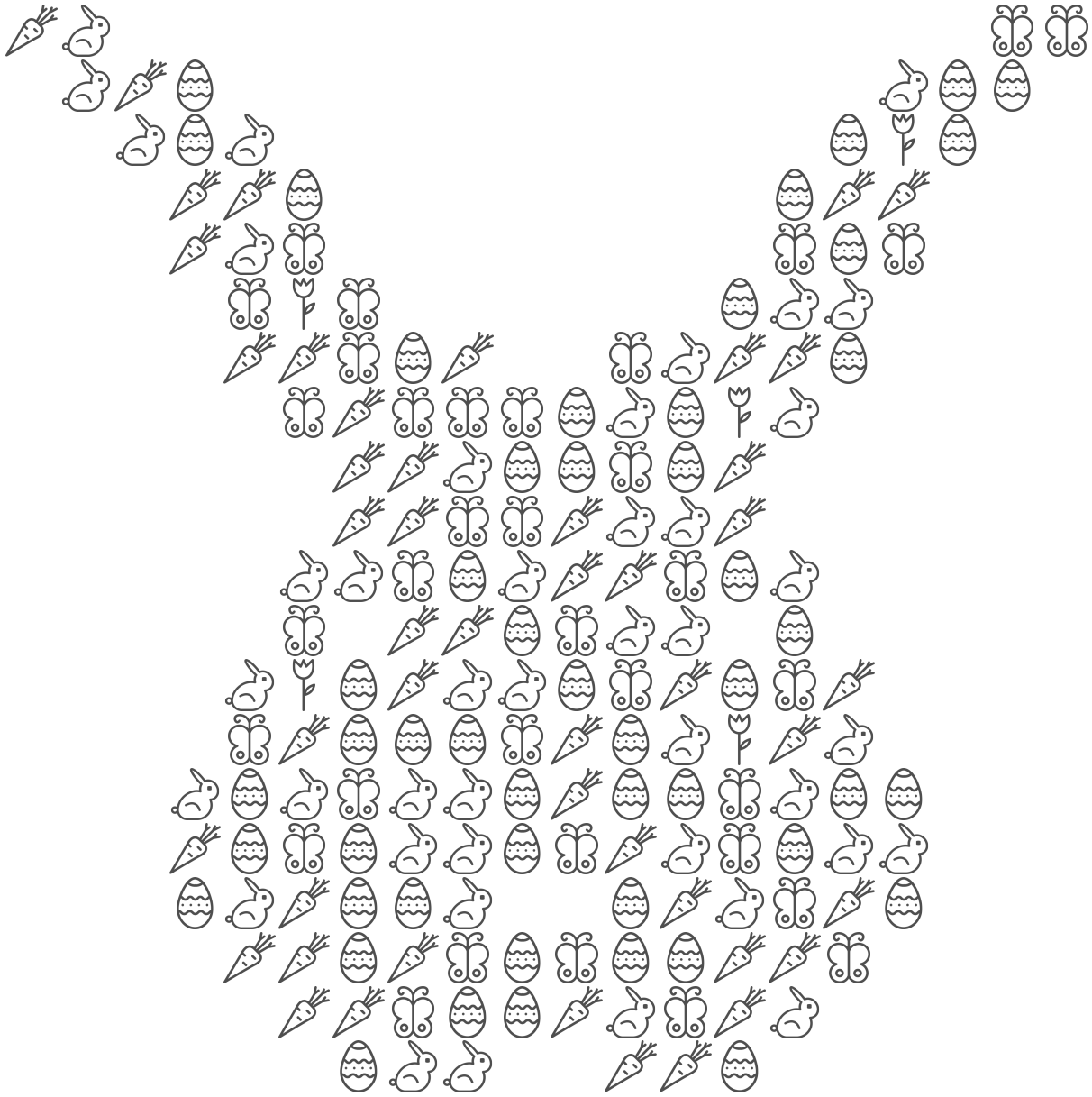

Determinen la frecuencia, la frecuencia relativa, y el porcentaje (hasta un lugar decimal) de cada elemento.

Objeto	Frecuencia	Frecuencia Relativa	Porcentaje

Frecuencias de Objetos de Pascuas (H) Respuestas

Nombre: _____ Fecha: _____ Puntuación: _____

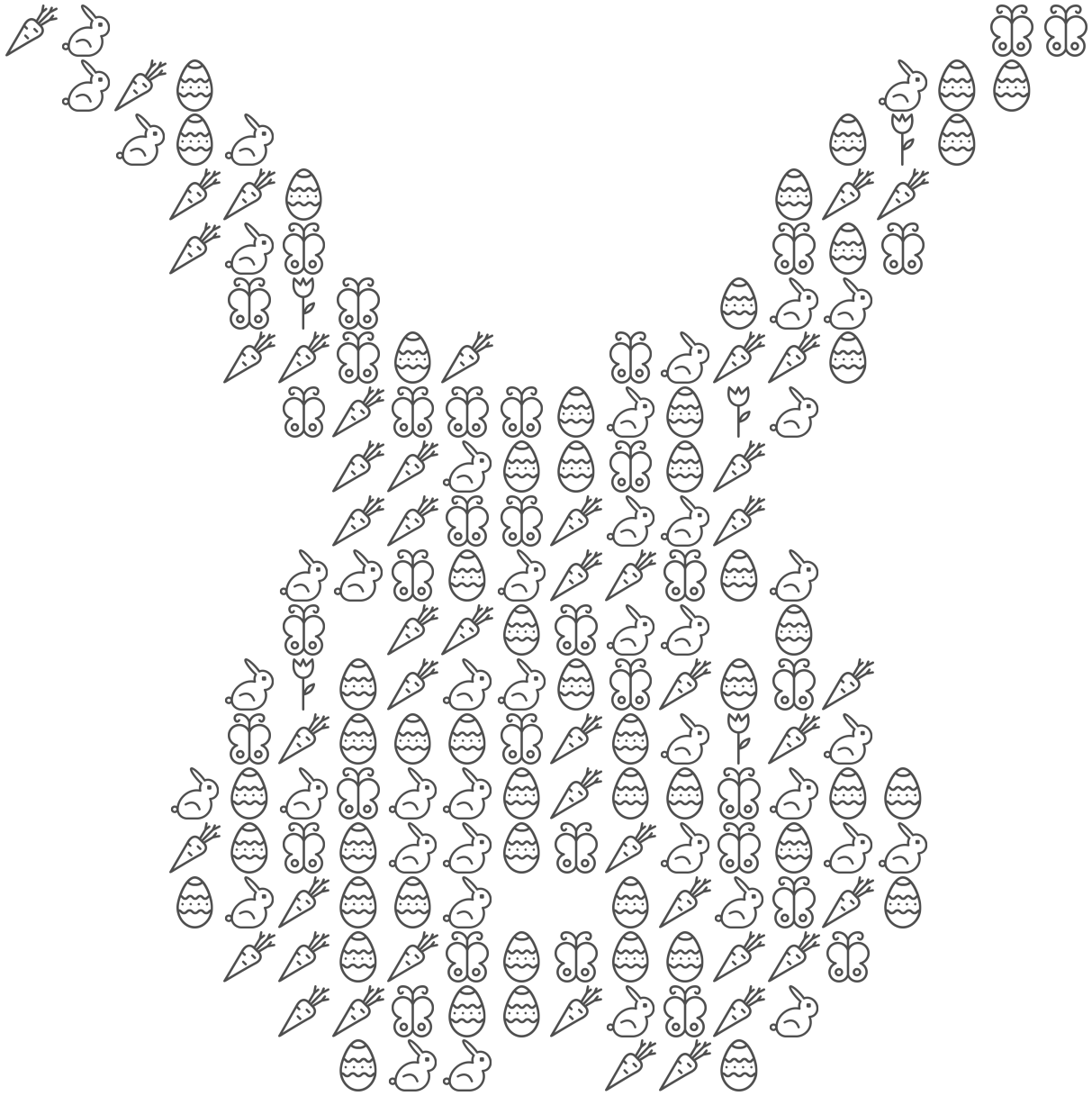

Determinen la frecuencia, la frecuencia relativa, y el porcentaje (hasta un lugar decimal) de cada elemento.

Objeto	Frecuencia	Frecuencia Relativa	Porcentaje
	35	$35/180 = 7/36$	19.4%
	47	$47/180$	26.1%
	51	$51/180 = 17/60$	28.3%
	42	$42/180 = 7/30$	23.3%
	5	$5/180 = 1/36$	2.8%

Frecuencias de Objetos de Pascuas (I)

Nombre: _____ Fecha: _____ Puntuación: _____

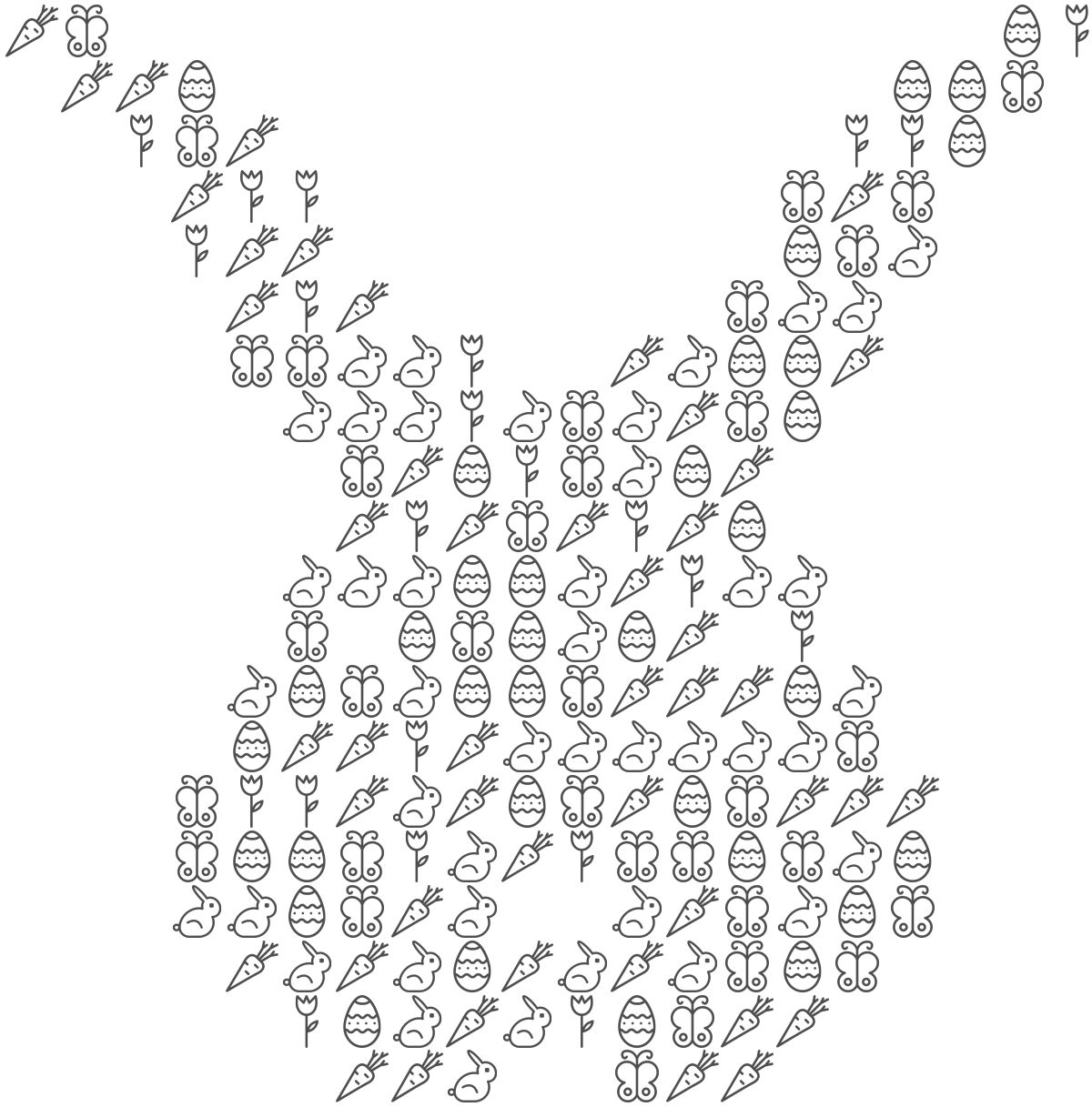

Determinen la frecuencia, la frecuencia relativa, y el porcentaje (hasta un lugar decimal) de cada elemento.

Objeto	Frecuencia	Frecuencia Relativa	Porcentaje

Frecuencias de Objetos de Pascuas (I) Respuestas

Nombre: _____ Fecha: _____ Puntuación: _____

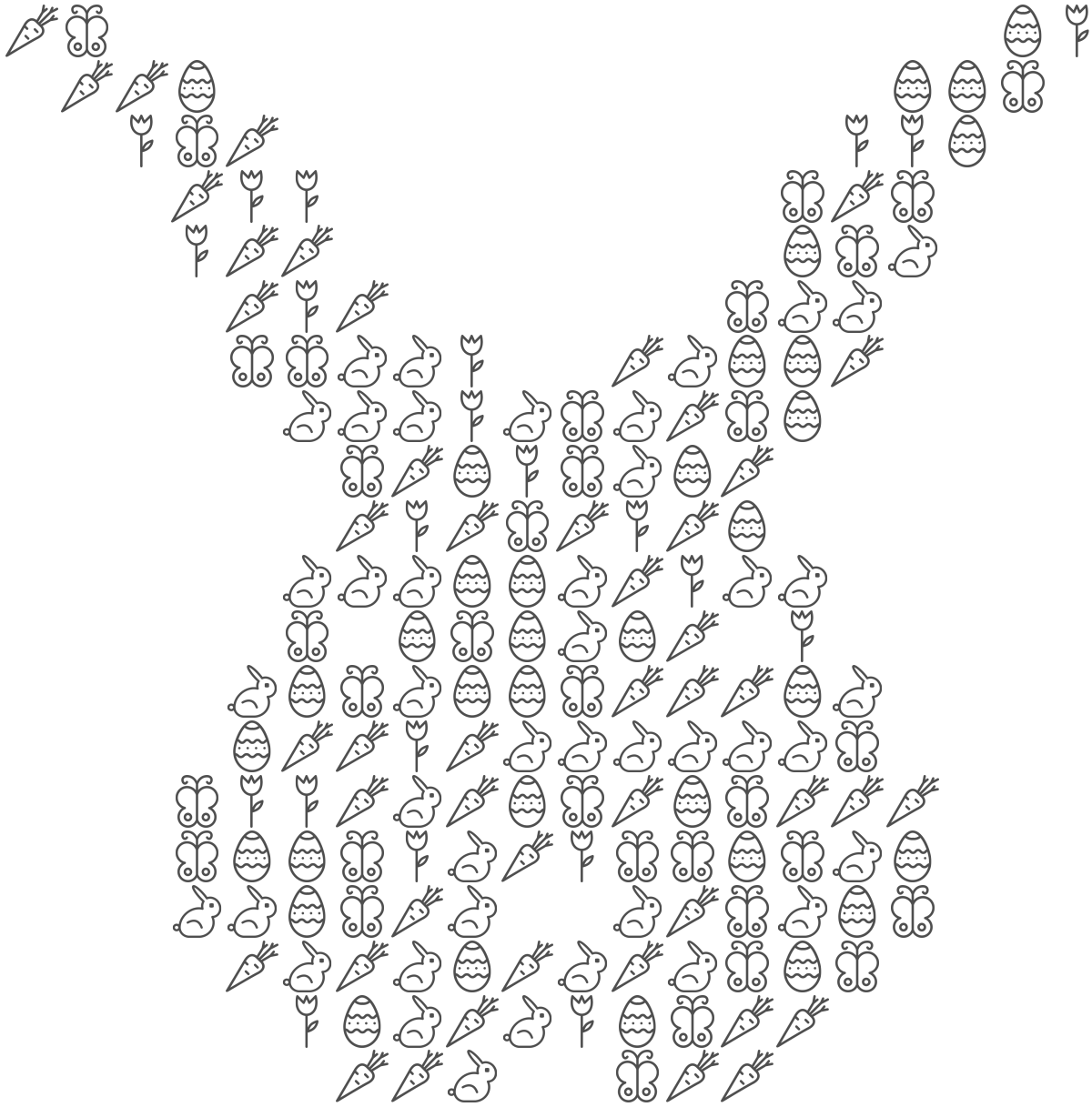

Determinen la frecuencia, la frecuencia relativa, y el porcentaje (hasta un lugar decimal) de cada elemento.

Objeto	Frecuencia	Frecuencia Relativa	Porcentaje
	34	$34/180 = 17/90$	18.9%
	47	$47/180$	26.1%
	34	$34/180 = 17/90$	18.9%
	43	$43/180$	23.9%
	22	$22/180 = 11/90$	12.2%

Frecuencias de Objetos de Pascuas (J)

Nombre: _____ Fecha: _____ Puntuación: _____

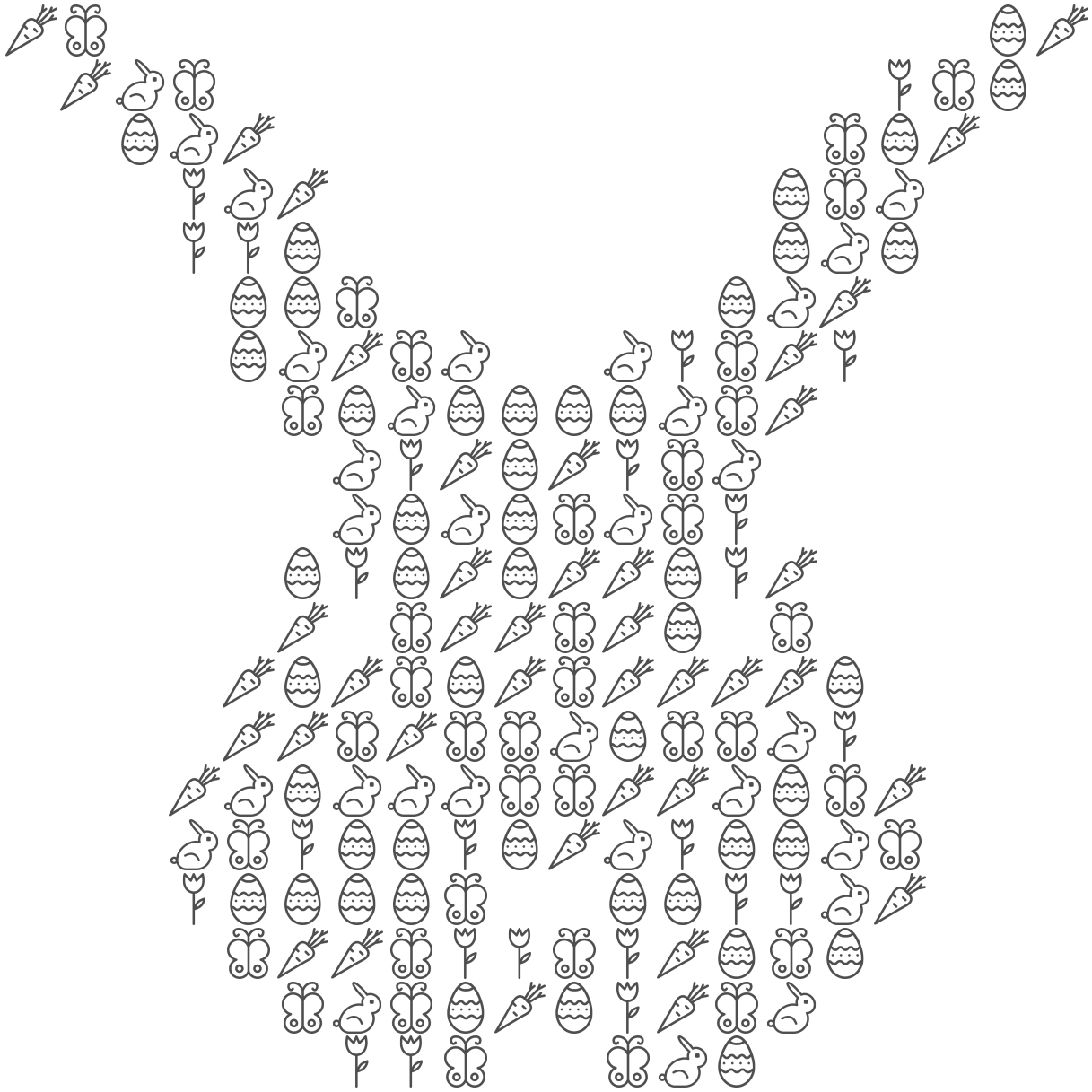

Determinen la frecuencia, la frecuencia relativa, y el porcentaje (hasta un lugar decimal) de cada elemento.

Objeto	Frecuencia	Frecuencia Relativa	Porcentaje

Frecuencias de Objetos de Pascuas (J) Respuestas

Nombre: _____ Fecha: _____ Puntuación: _____

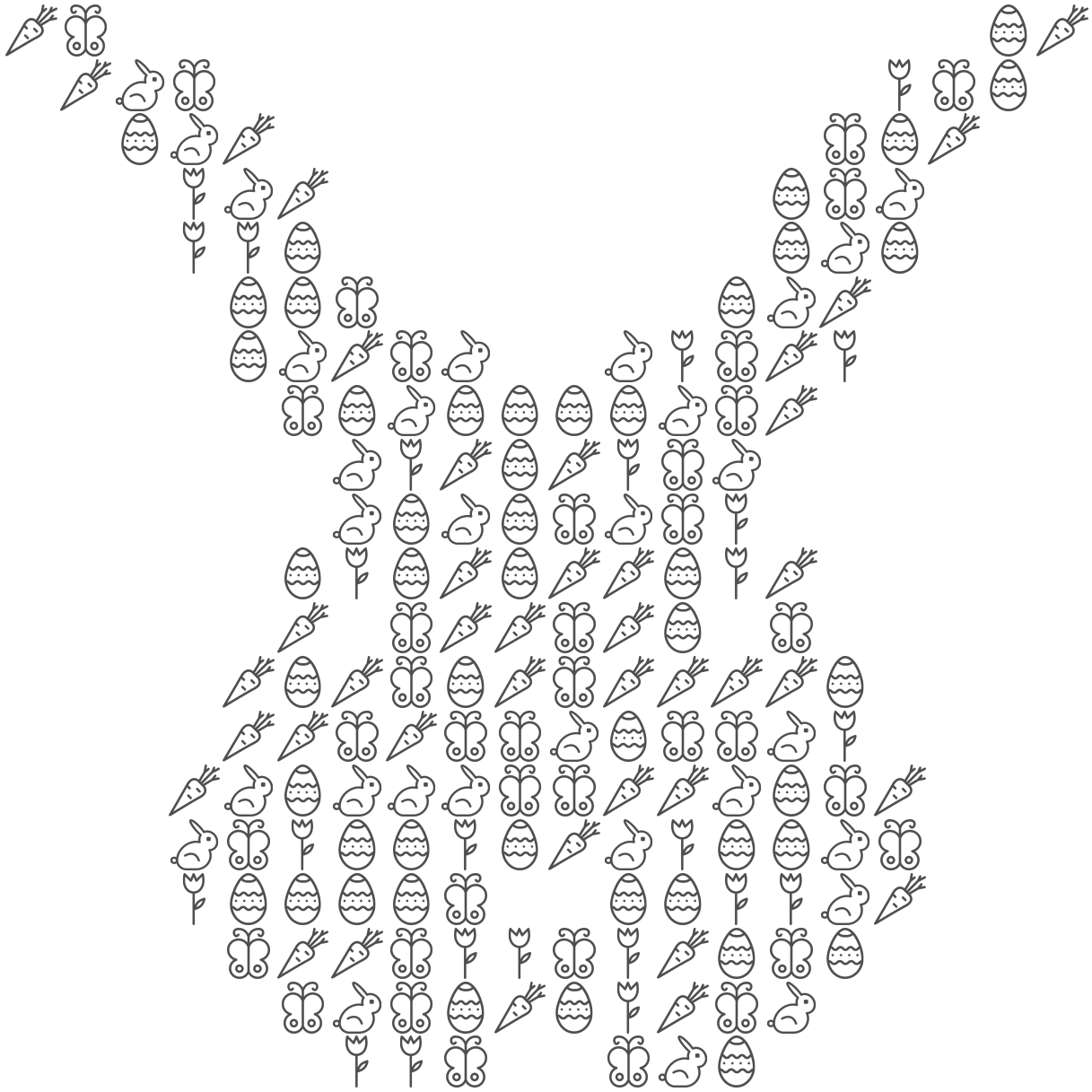

Determinen la frecuencia, la frecuencia relativa, y el porcentaje (hasta un lugar decimal) de cada elemento.

Objeto	Frecuencia	Frecuencia Relativa	Porcentaje
	38	$38/180 = 19/90$	21.1%
	41	$41/180$	22.8%
	47	$47/180$	26.1%
	30	$30/180 = 1/6$	16.7%
	24	$24/180 = 2/15$	13.3%