Super Desorden de San Valentin (A)

Nombre: _____ Fecha: _____

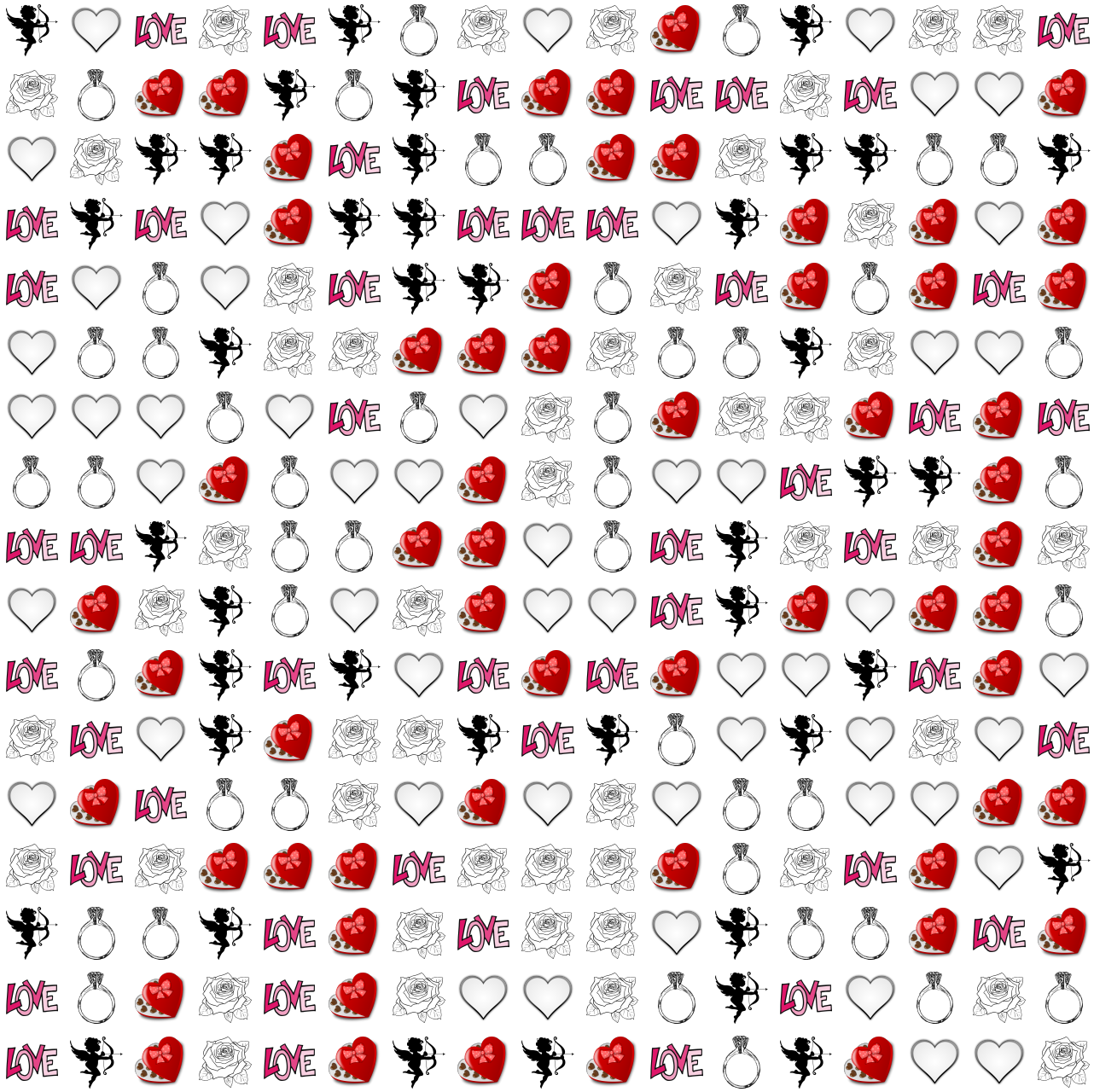

Cuente cuántos hay de cada artículo.

	Rosas		Palabras de Amor
	Cupidos		Cajas de Dulces
	Corazones		
	Anillos de Diamante		

Super Desorden de San Valentin (A) Respuestas

Nombre: _____ Fecha: _____

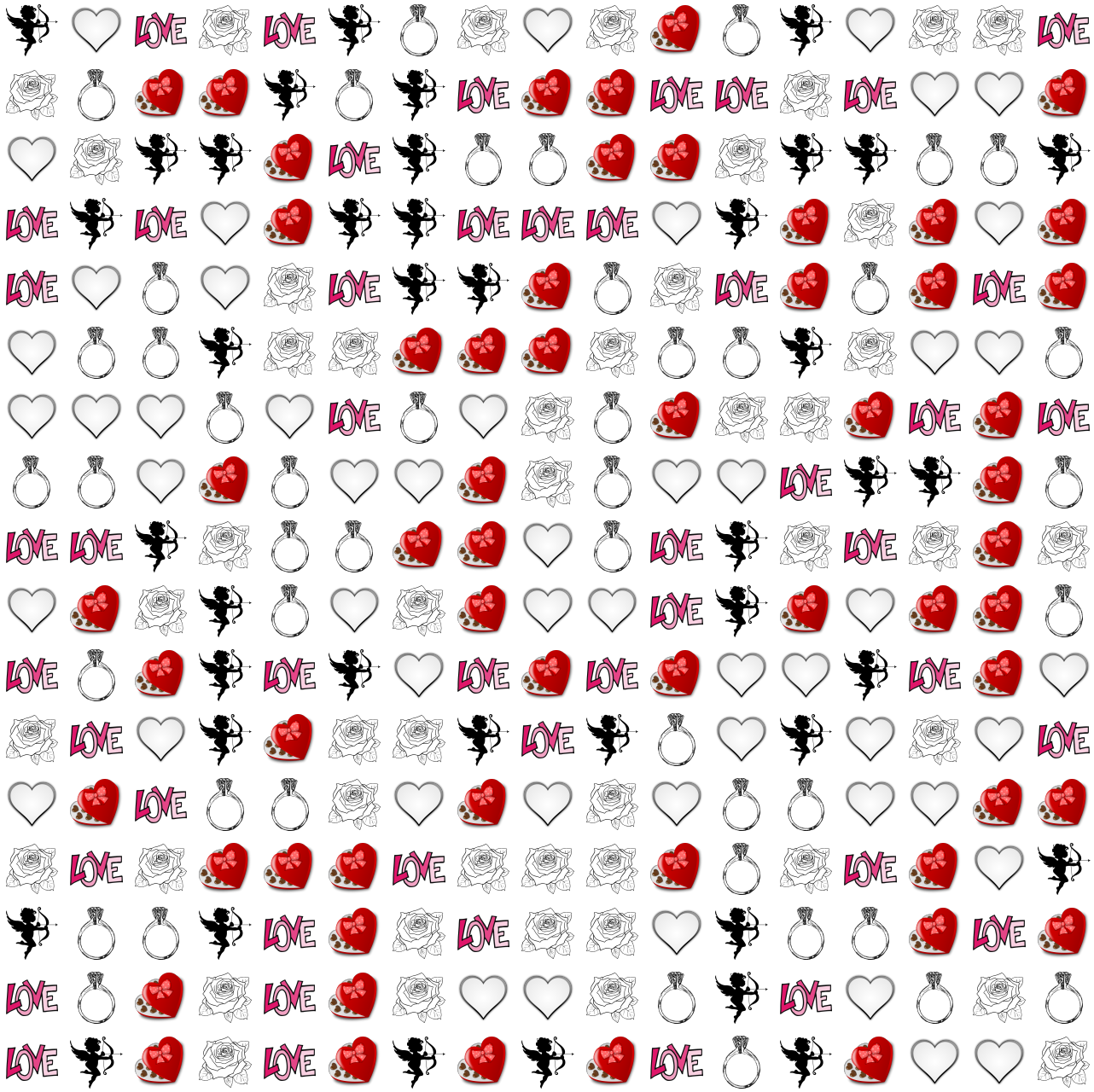

Cuente cuántos hay de cada artículo.

47	Rosas	47	Palabras de Amor
41	Cupidos	58	Cajas de Dulces
51	Corazones		
45	Anillos de Diamante		

Super Desorden de San Valentin (B)

Nombre: _____ Fecha: _____

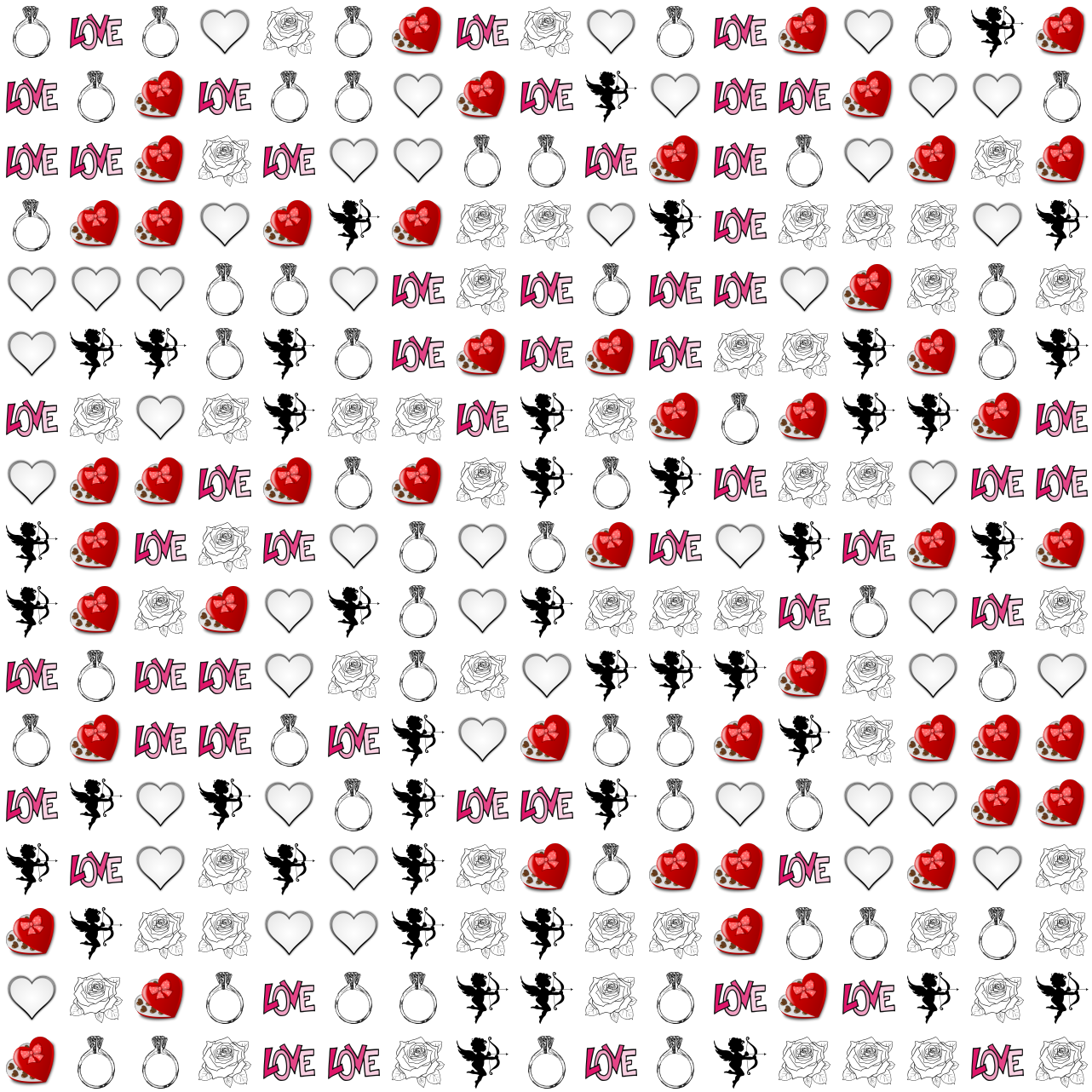

Cuente cuántos hay de cada artículo.

	Rosas		Palabras de Amor
	Cupidos		Cajas de Dulces
	Corazones		
	Anillos de Diamante		

Super Des♥rden de San Valentín (B) Respuestas

Nombre: _____ Fecha: _____

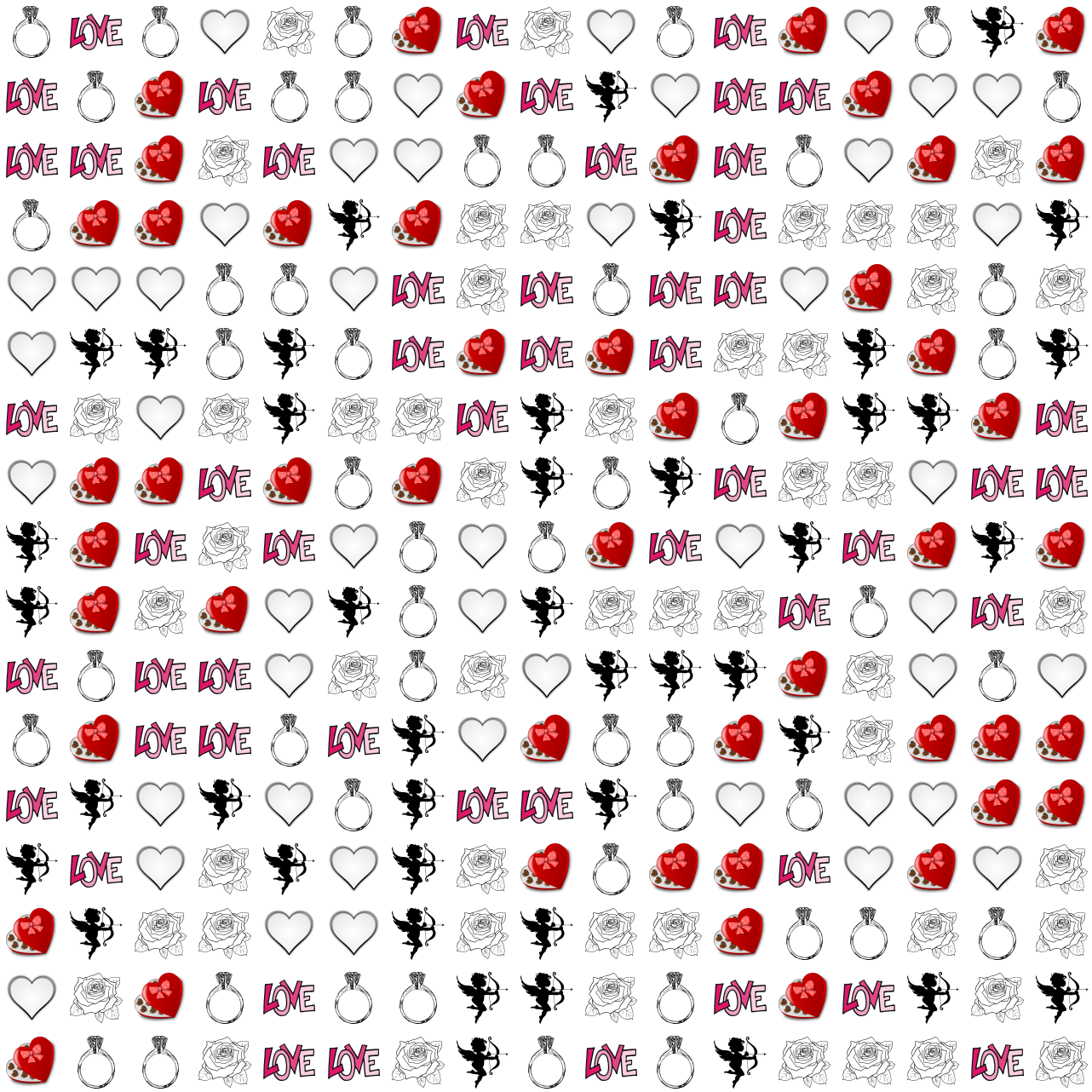

Cuente cuántos hay de cada artículo.

51	Rosas	52	Palabras de Amor
43	Cupidos	49	Cajas de Dulces
45	Corazones		
49	Anillos de Diamante		

Super Desorden de San Valentin (C)

Nombre: _____ Fecha: _____

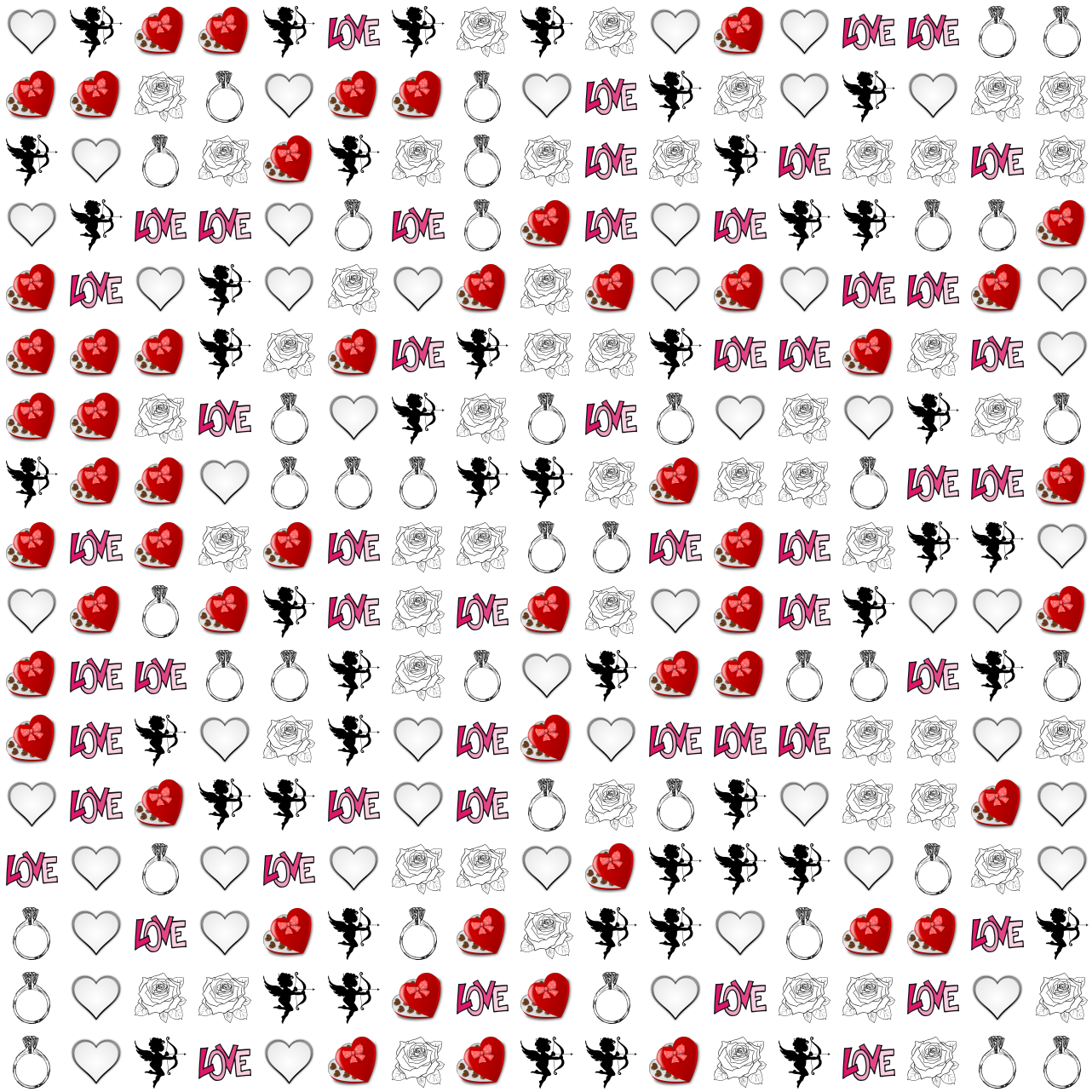

Cuente cuántos hay de cada artículo.

	Rosas		Palabras de Amor
	Cupidos		Cajas de Dulces
	Corazones		
	Anillos de Diamante		

Super Des♥rden de San Valentín (C) Respuestas

Nombre: _____ Fecha: _____

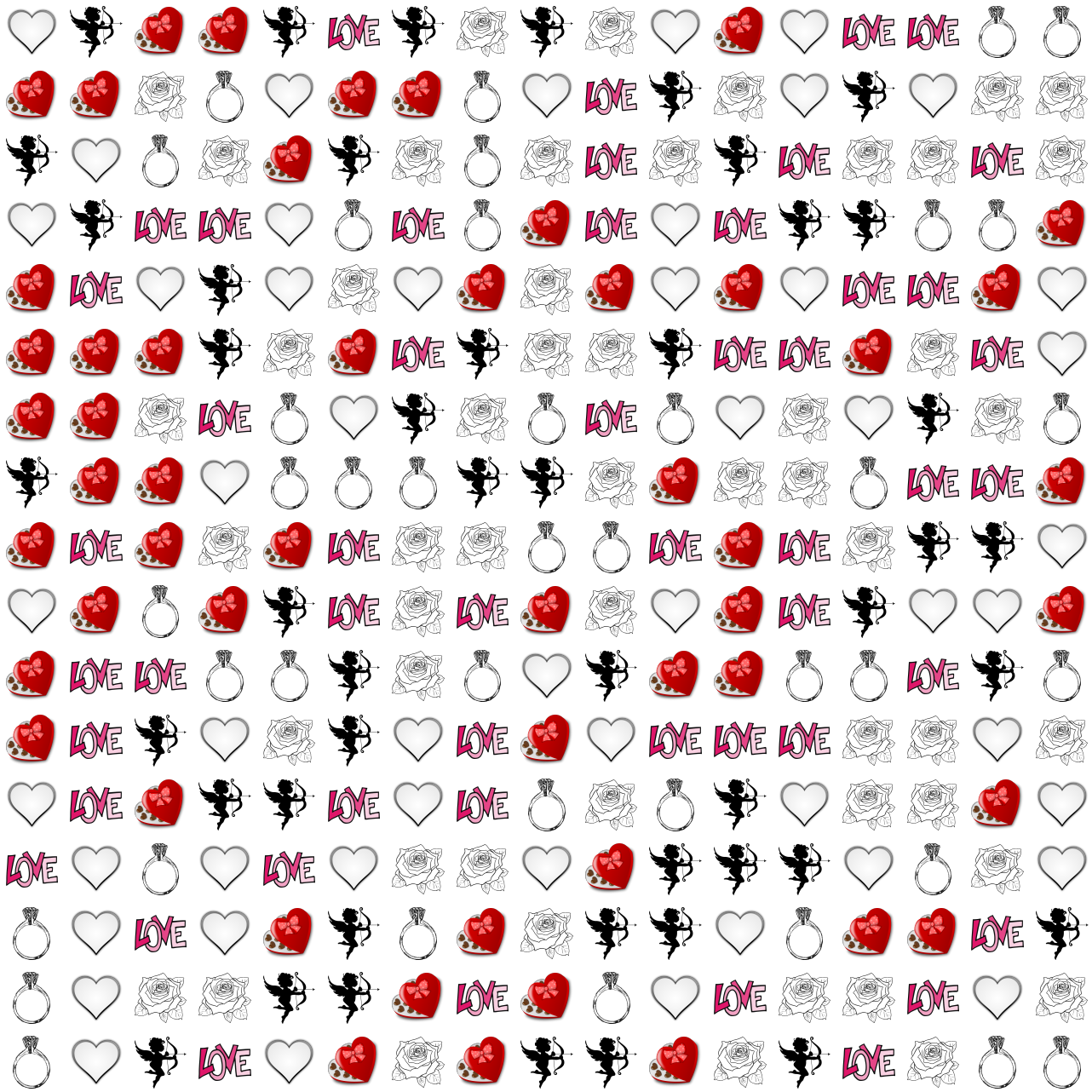

Cuente cuántos hay de cada artículo.

52	Rosas	50	Palabras de Amor
46	Cupidos	52	Cajas de Dulces
50	Corazones		
39	Anillos de Diamante		

Super Desorden de San Valentin (D)

Nombre: _____ Fecha: _____

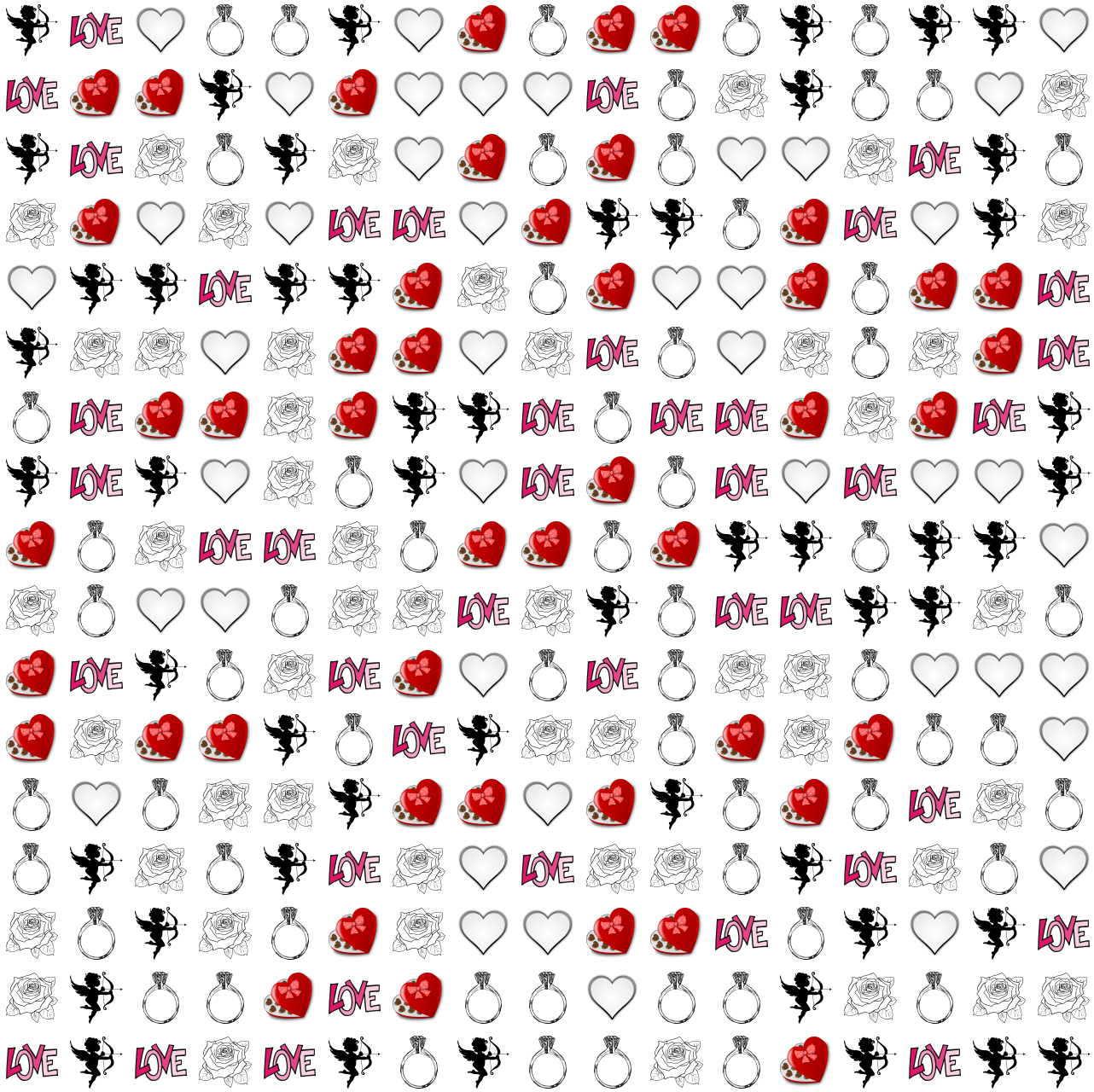

Cuente cuántos hay de cada artículo.

[ ]	Rosas	[ ]	Palabras de Amor
[ ]	Cupidos	[ ]	Cajas de Dulces
[ ]	Corazones		
[ ]	Anillos de Diamante		

Super Des♥rden de San Valentín (D) Respuestas

Nombre: _____ Fecha: _____

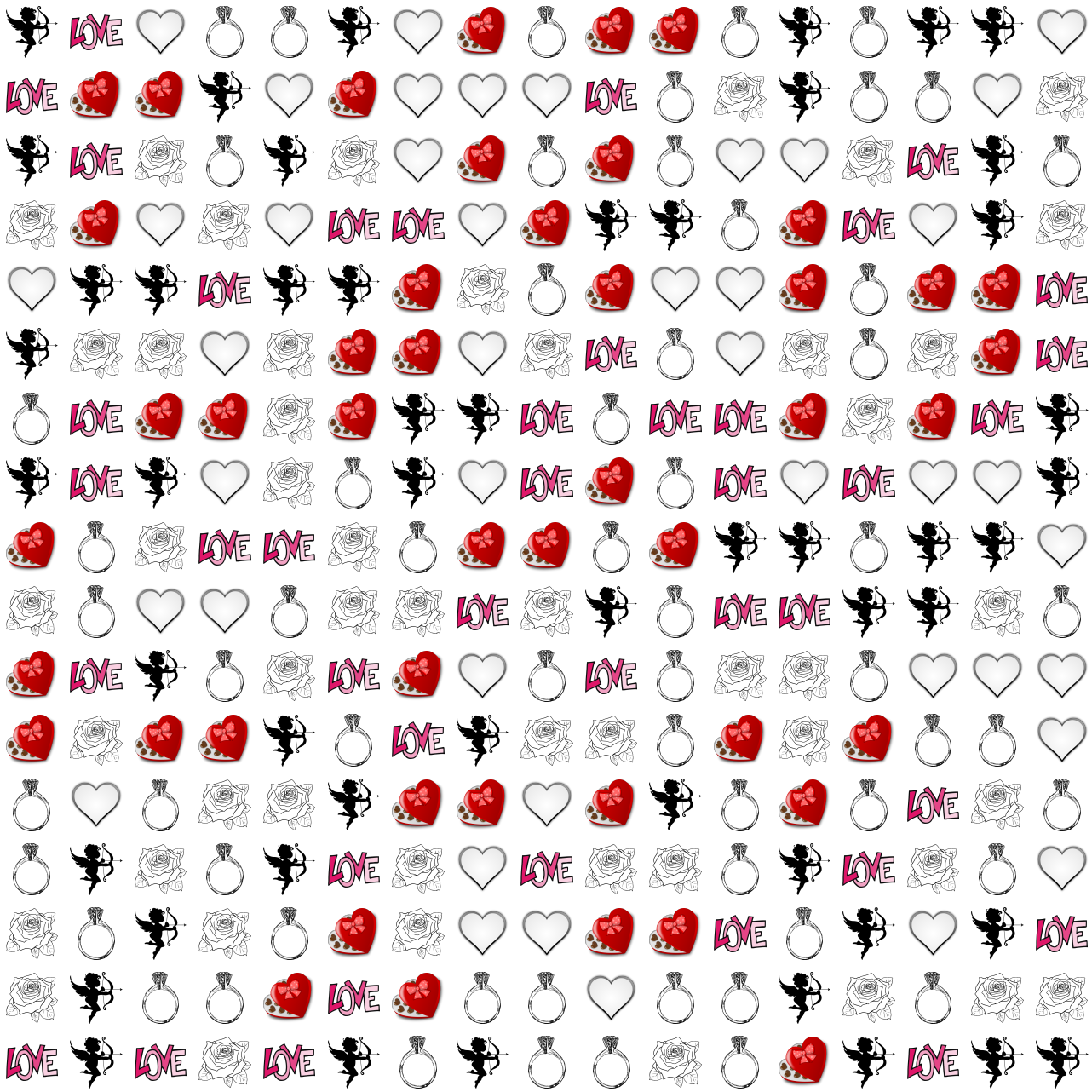

Cuente cuántos hay de cada artículo.

49	Rosas	41	Palabras de Amor
51	Cupidos	46	Cajas de Dulces
42	Corazones		
60	Anillos de Diamante		

Super Desorden de San Valentin (E)

Nombre: _____ Fecha: _____

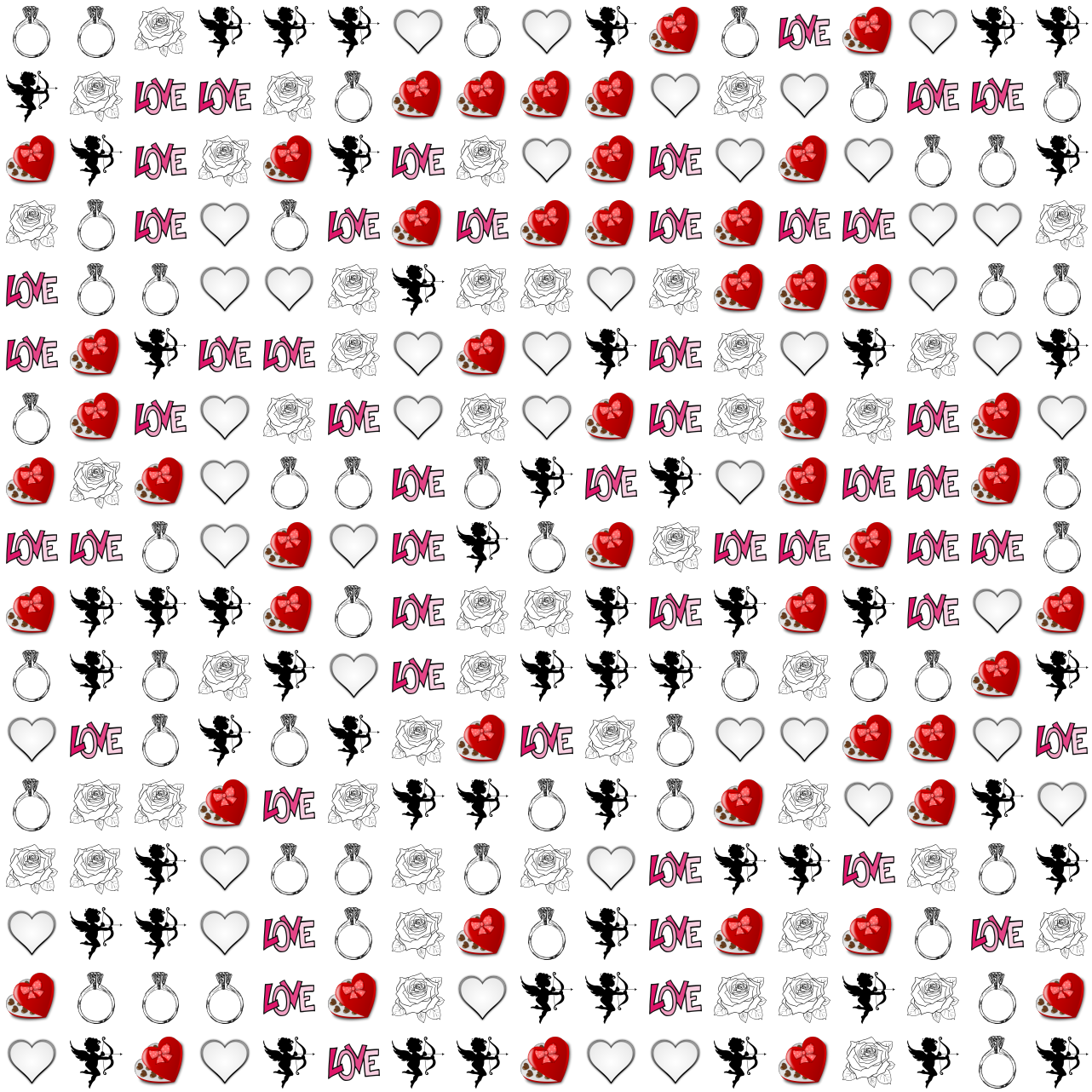

Cuente cuántos hay de cada artículo.

	Rosas		Palabras de Amor
	Cupidos		Cajas de Dulces
	Corazones		
	Anillos de Diamante		

Super Des♥rden de San Valentín (E) Respuestas

Nombre: _____ Fecha: _____

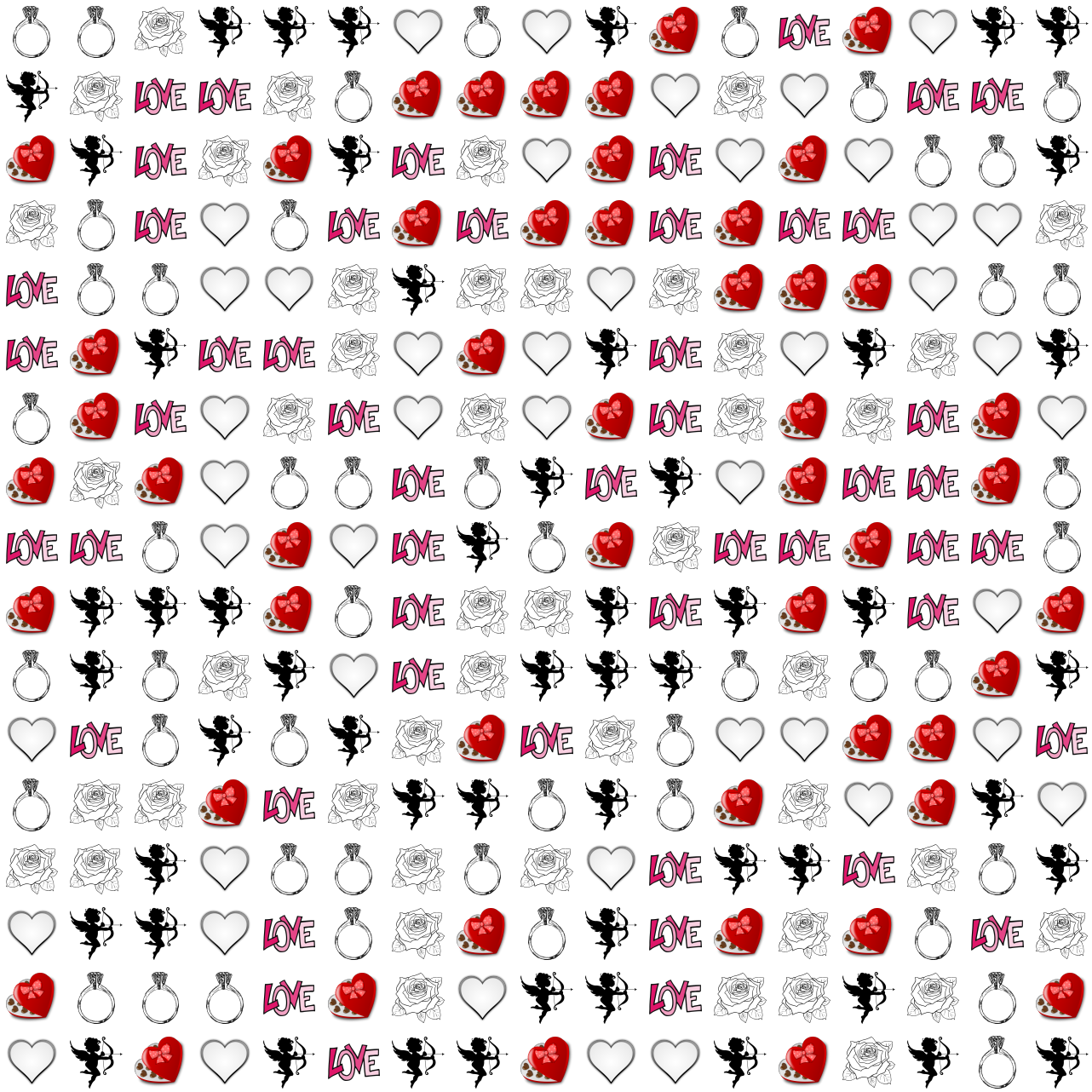

Cuente cuántos hay de cada artículo.

45	Rosas	50	Palabras de Amor
53	Cupidos	50	Cajas de Dulces
44	Corazones		
47	Anillos de Diamante		

Super Desorden de San Valentin (F)

Nombre: _____ Fecha: _____

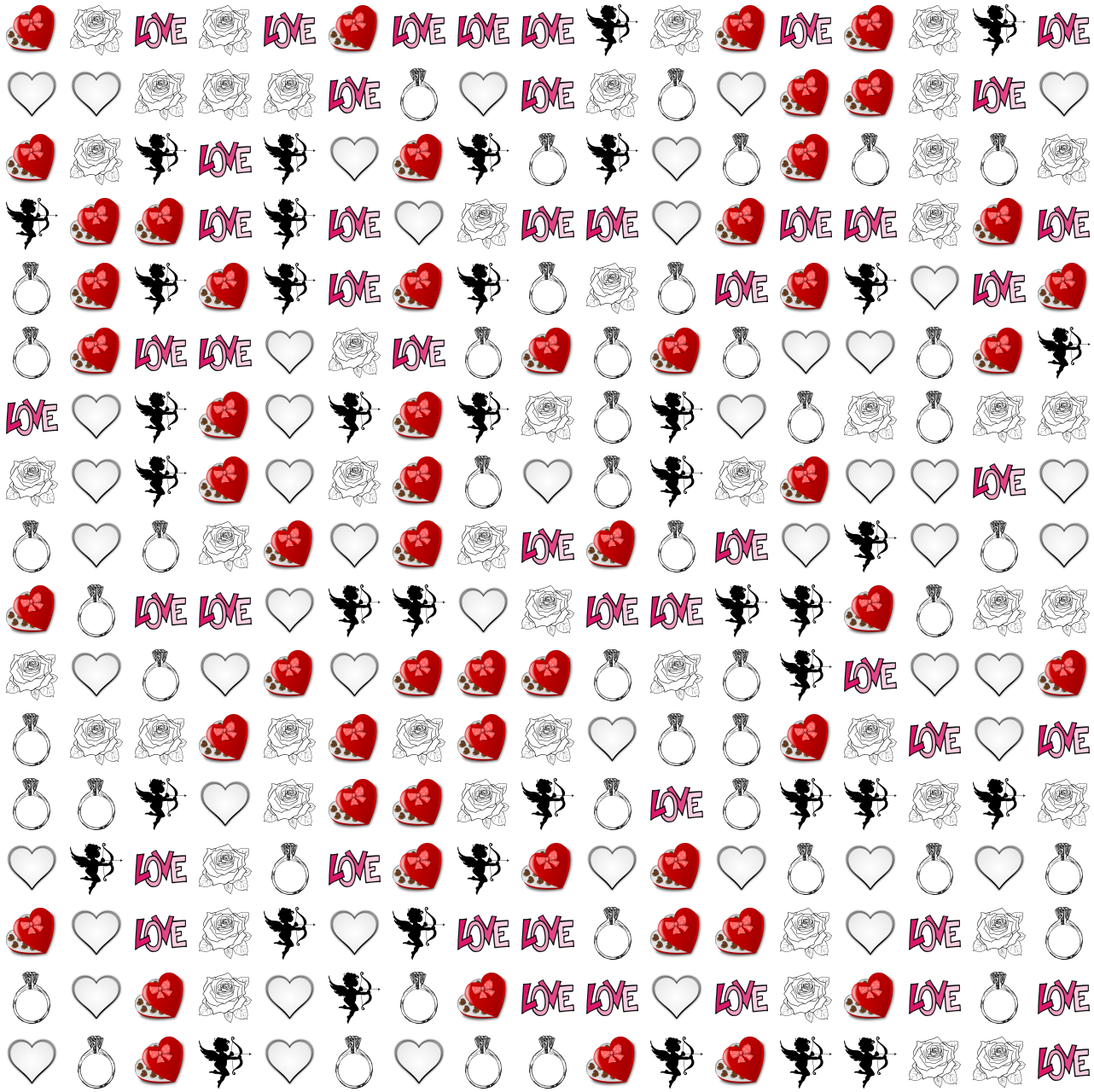

Cuente cuántos hay de cada artículo.

	Rosas		Palabras de Amor
	Cupidos		Cajas de Dulces
	Corazones		
	Anillos de Diamante		

Super Des♥rden de San Valentín (F) Respuestas

Nombre: _____ Fecha: _____

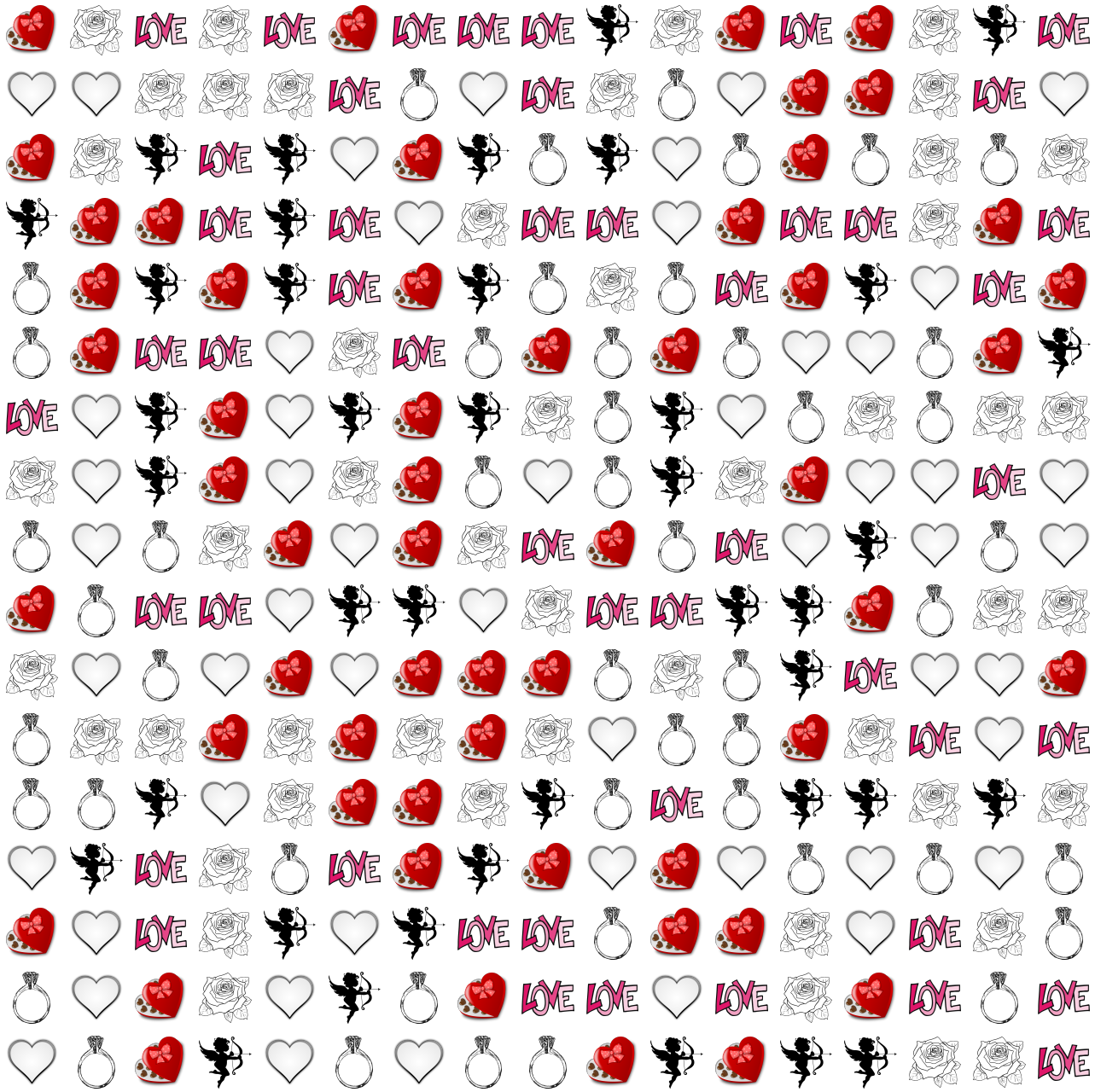

Cuente cuántos hay de cada artículo.

48	Rosas	48	Palabras de Amor
39	Cupidos	55	Cajas de Dulces
51	Corazones		
48	Anillos de Diamante		

Super Des♥rden de San Valentín (G)

Nombre: _____ Fecha: _____

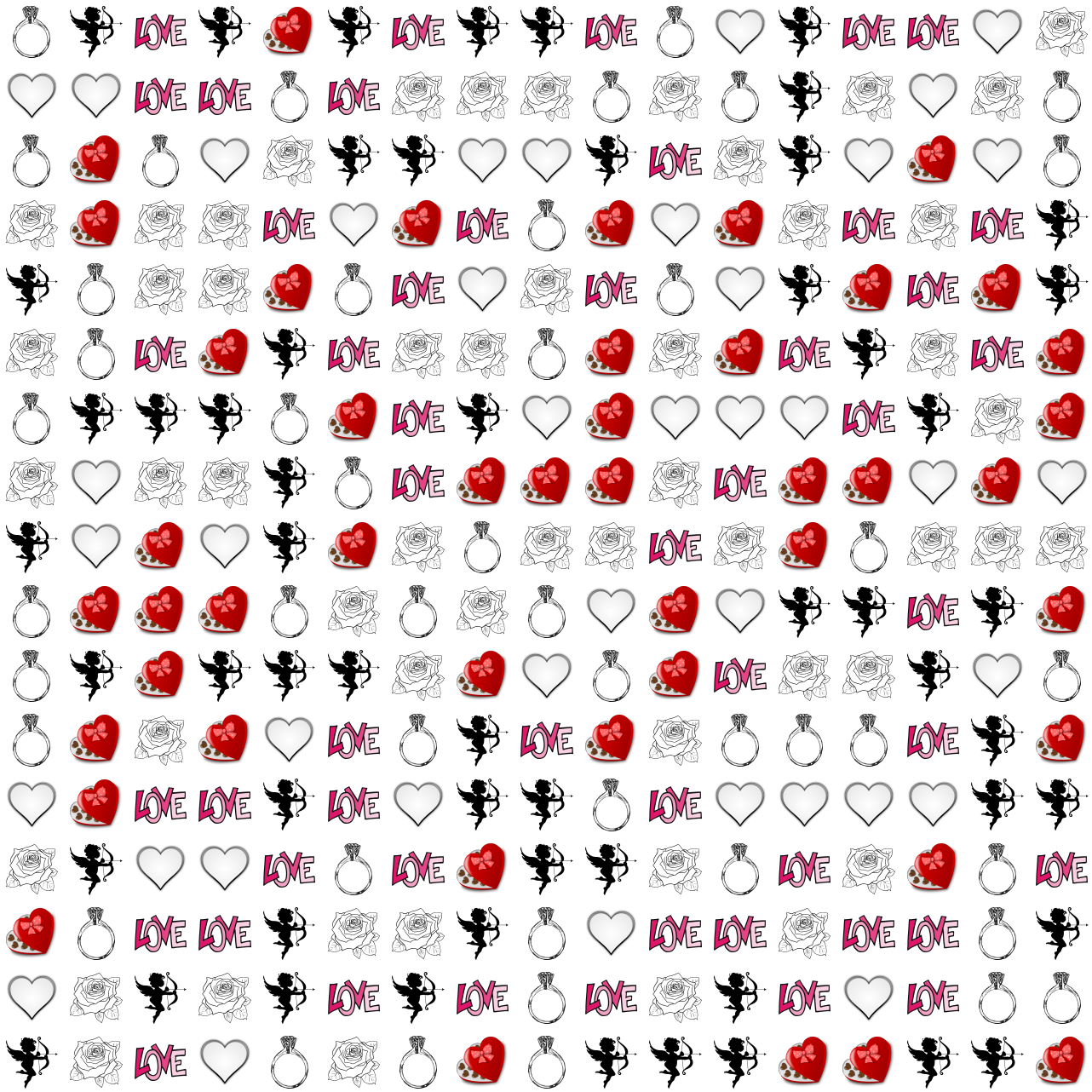

Cuente cuántos hay de cada artículo.

	Rosas		Palabras de Amor
	Cupidos		Cajas de Dulces
	Corazones		
	Anillos de Diamante		

Super Des♥rden de San Valentín (G) Respuestas

Nombre: _____ Fecha: _____

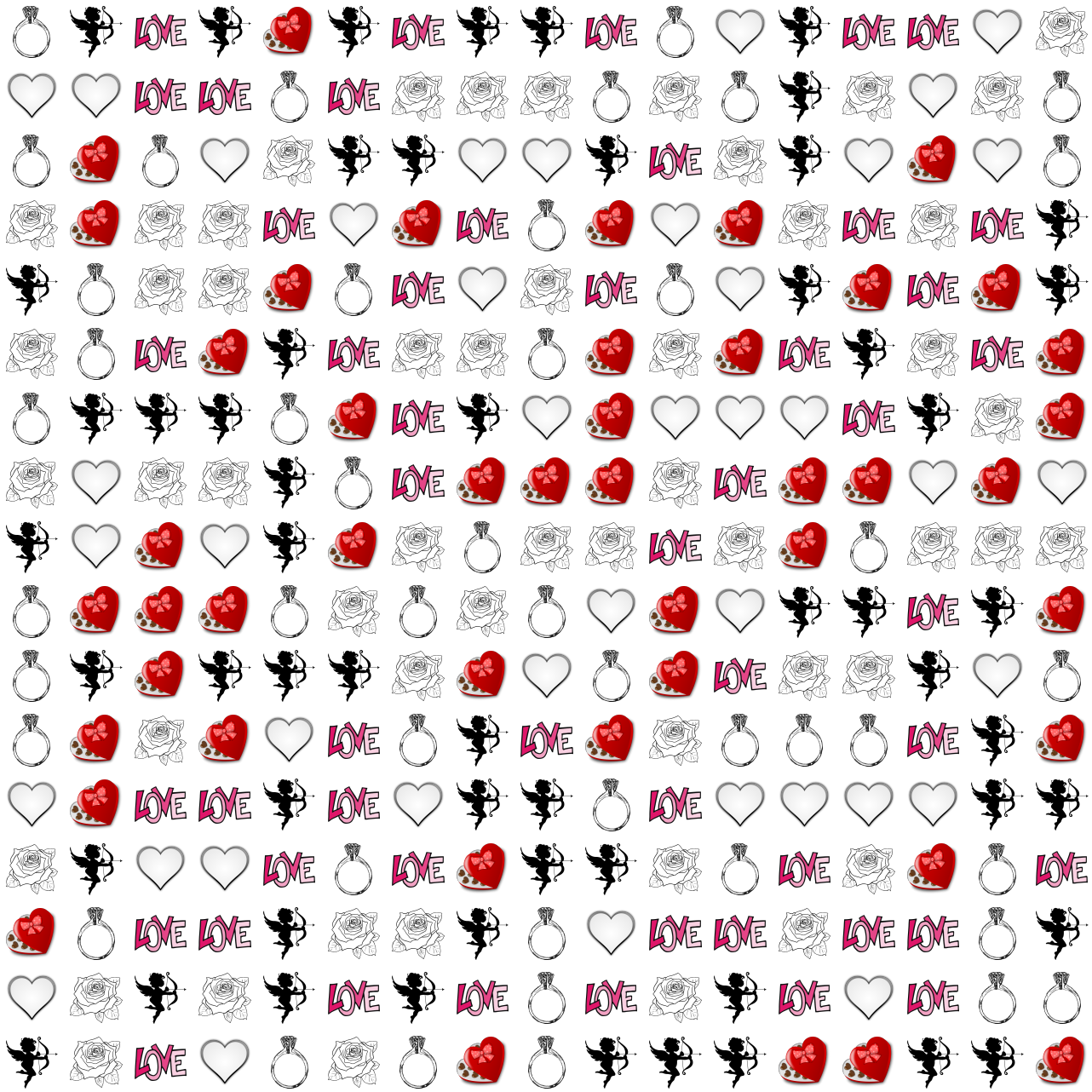

Cuente cuántos hay de cada artículo.

52	Rosas	50	Palabras de Amor
56	Cupidos	46	Cajas de Dulces
40	Corazones		
45	Anillos de Diamante		

Super Desorden de San Valentin (H)

Nombre: _____ Fecha: _____

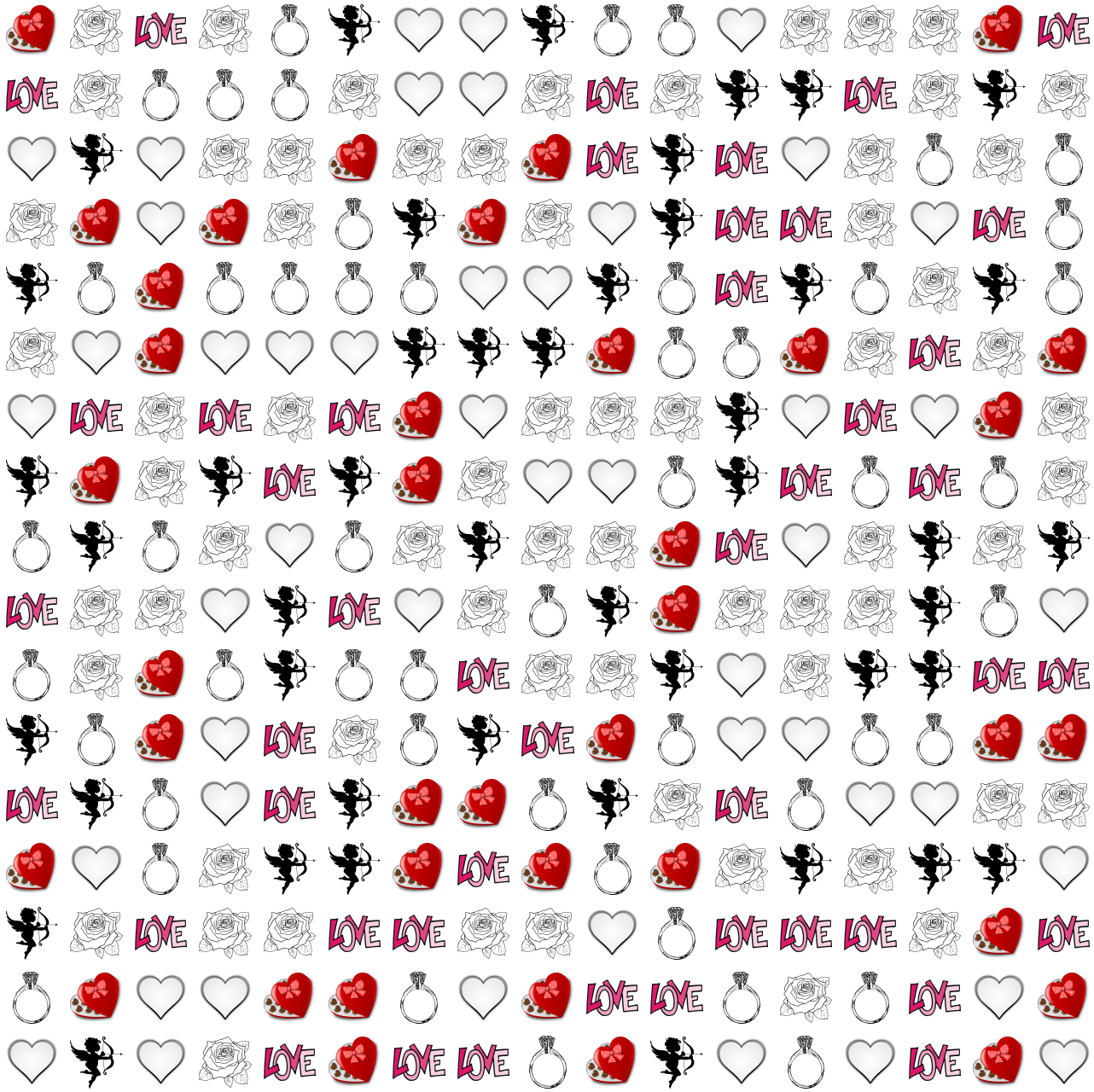

Cuente cuántos hay de cada artículo.

	Rosas		Palabras de Amor
	Cupidos		Cajas de Dulces
	Corazones		
	Anillos de Diamante		

Super Des♥rden de San Valentín (H) Respuestas

Nombre: _____ Fecha: _____

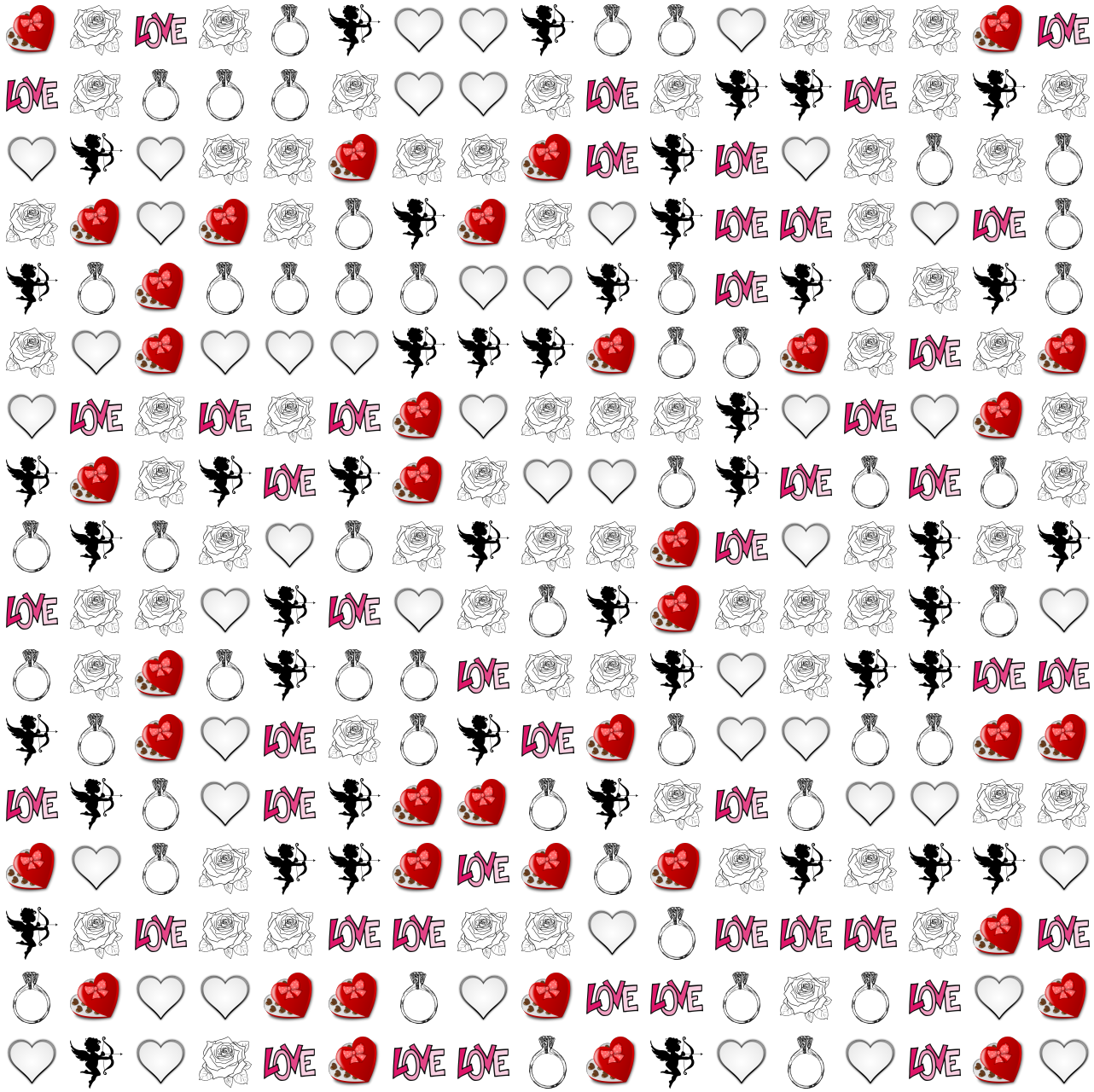

Cuente cuántos hay de cada artículo.

65	Rosas	45	Palabras de Amor
45	Cupidos	38	Cajas de Dulces
47	Corazones		
49	Anillos de Diamante		

Super Des♥rden de San Valentín (I)

Nombre: _____ Fecha: _____

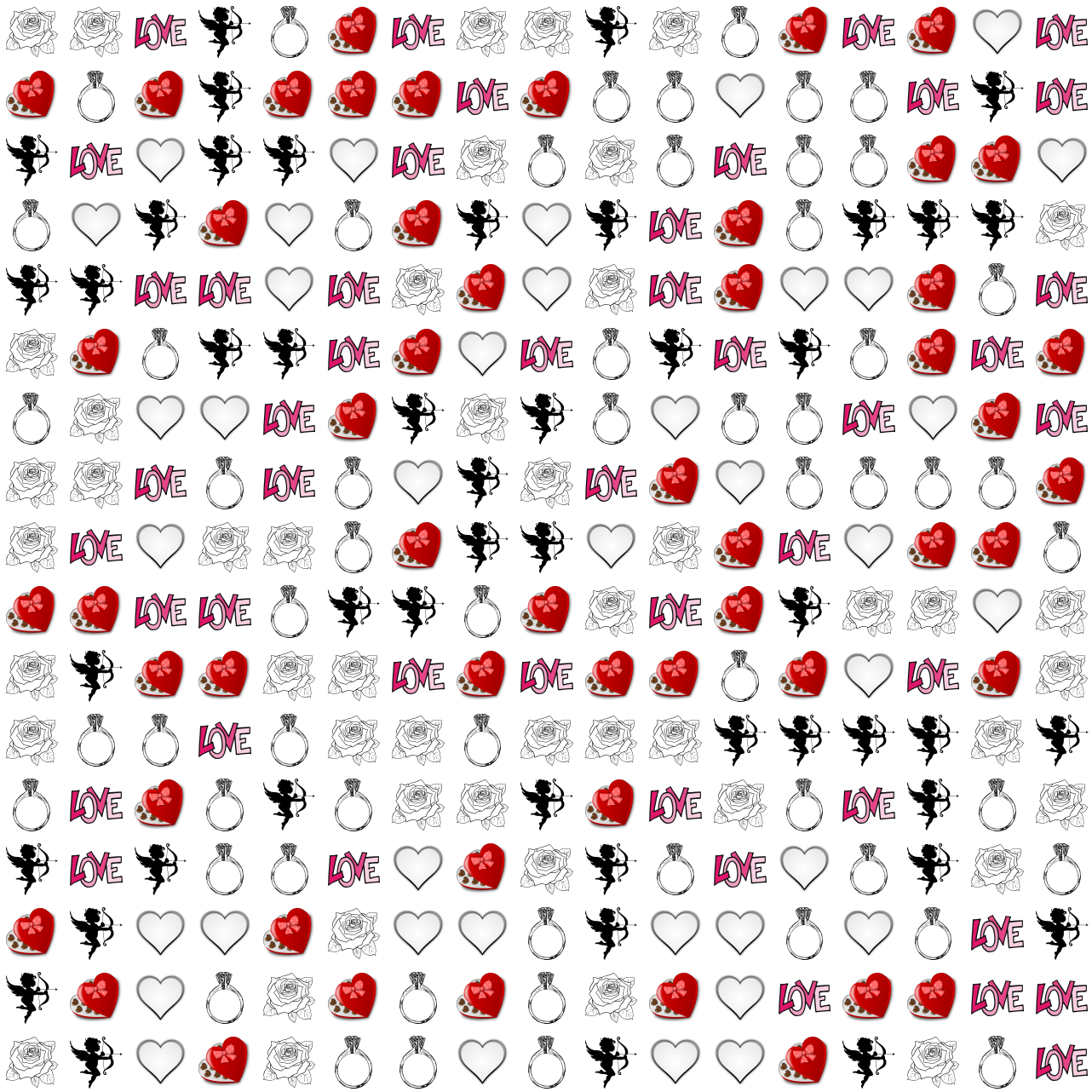

Cuente cuántos hay de cada artículo.

	Rosas		Palabras de Amor
	Cupidos		Cajas de Dulces
	Corazones		
	Anillos de Diamante		

Super Des♥rden de San Valentín (I) Respuestas

Nombre: _____ Fecha: _____

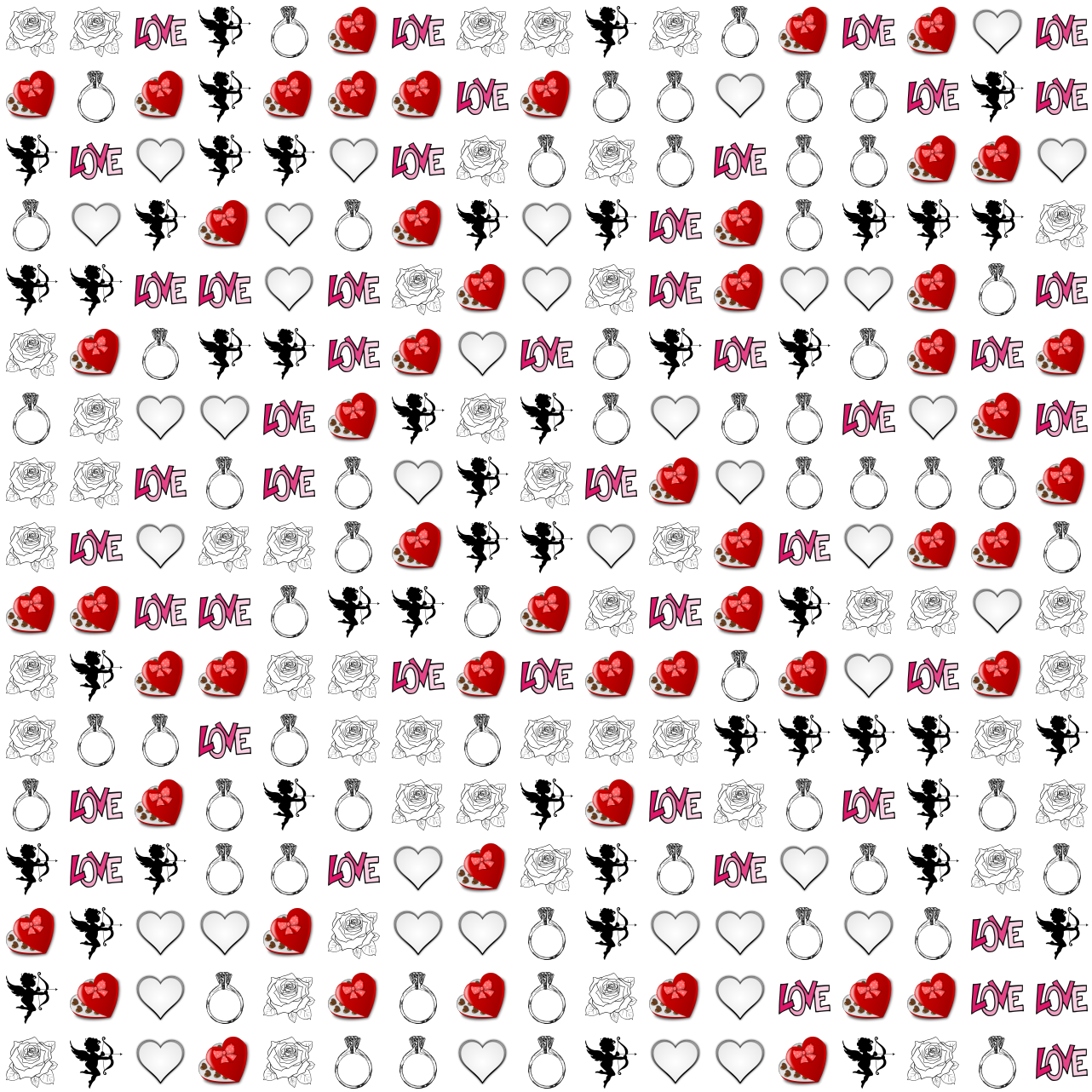

Cuente cuántos hay de cada artículo.

47	Rosas	46	Palabras de Amor
47	Cupidos	53	Cajas de Dulces
39	Corazones		
57	Anillos de Diamante		

Super Desorden de San Valentin (J)

Nombre: _____ Fecha: _____

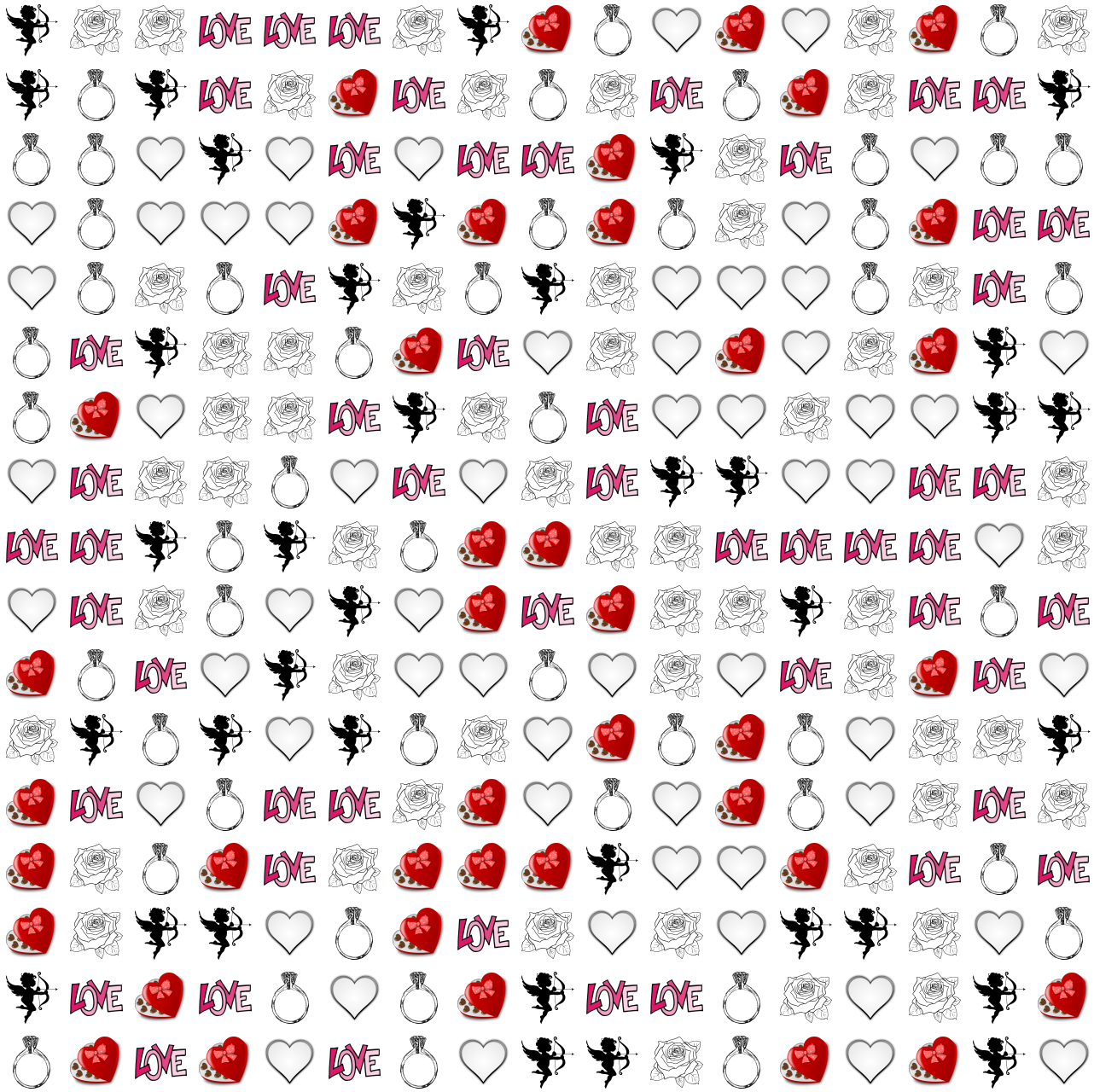

Cuente cuántos hay de cada artículo.

[ ]	Rosas	[ ]	Palabras de Amor
[ ]	Cupidos	[ ]	Cajas de Dulces
[ ]	Corazones		
[ ]	Anillos de Diamante		

Super Des♥rden de San Valentín (J) Respuestas

Nombre: _____ Fecha: _____

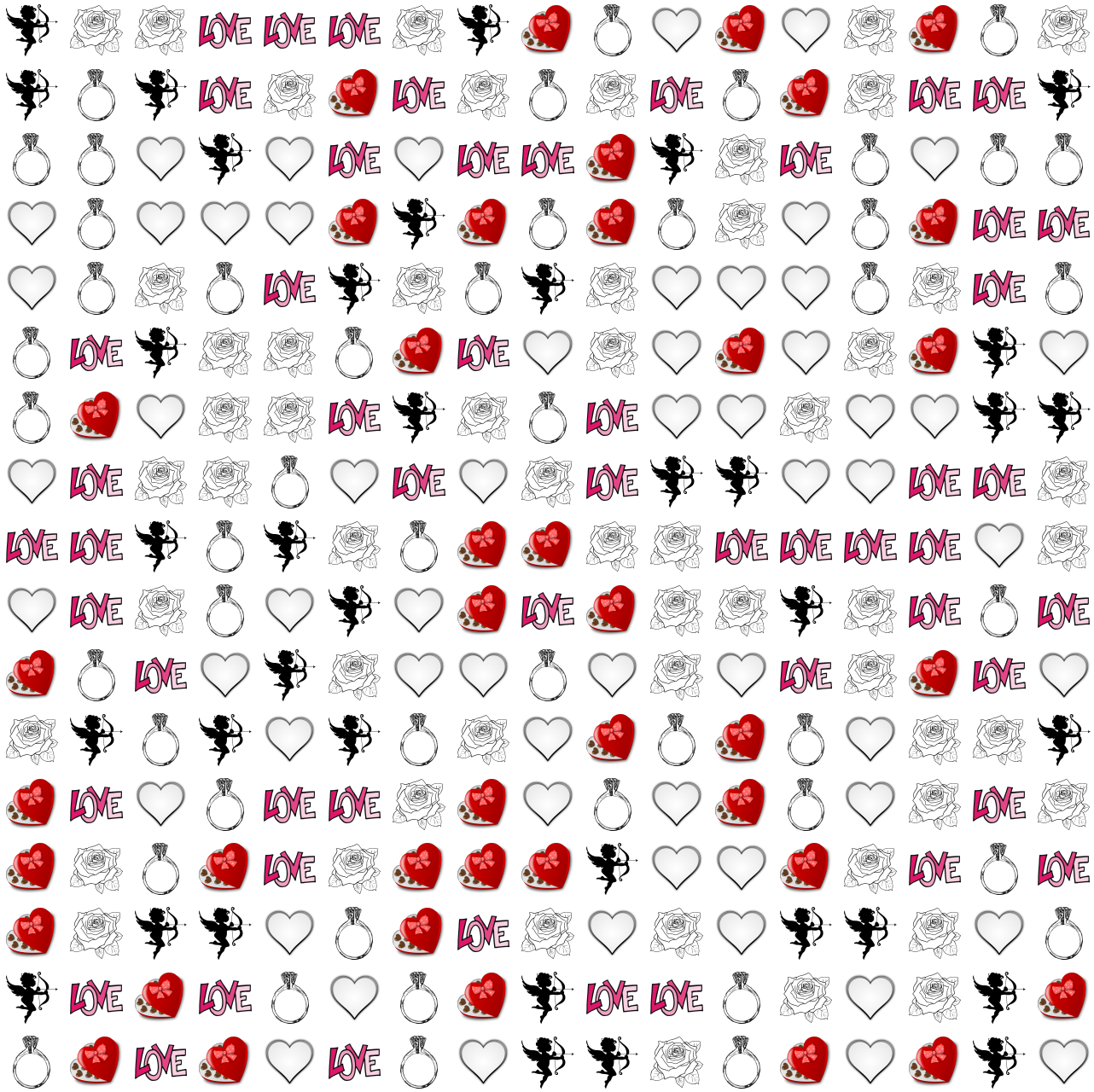

Cuente cuántos hay de cada artículo.

55	Rosas	52	Palabras de Amor
37	Cupidos	40	Cajas de Dulces
58	Corazones		
47	Anillos de Diamante		