Dibujar la Hora en Relojes Analógicos (A)

Nombre: _____ Fecha: _____

Dibuje cada hora en el reloj que tiene encima.

1.

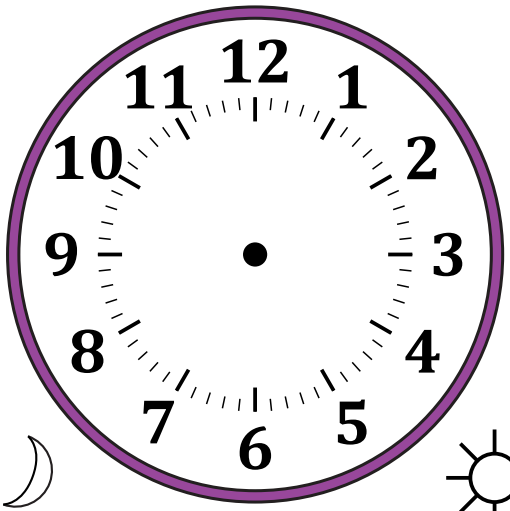

Medianoche Mediodía

9:03 AM

2.

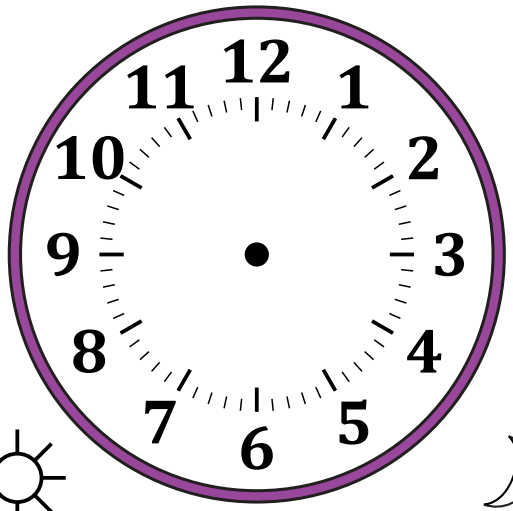

Mediodía Medianoche

1:40 PM

3.

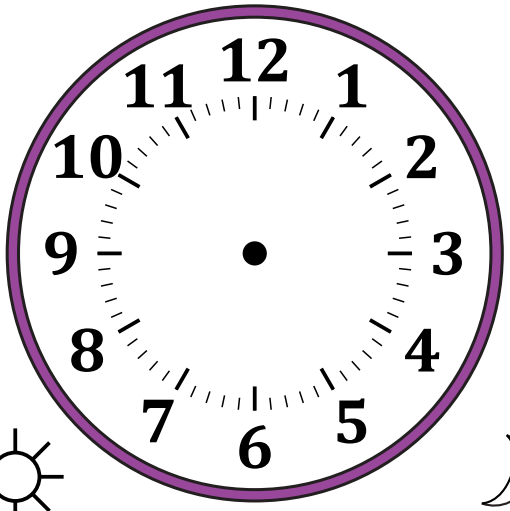

Mediodía Medianoche

6:08 PM

4.

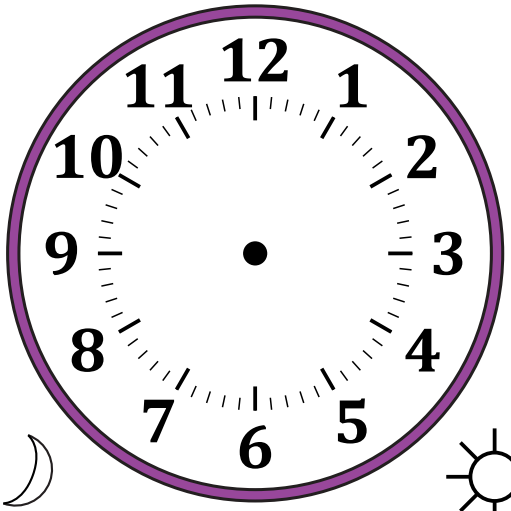

Medianoche Mediodía

3:40 AM

Dibujar la Hora en Relojes Analógicos (A) Respuestas

Nombre: _____ Fecha: _____

Dibuje cada hora en el reloj que tiene encima.

1.

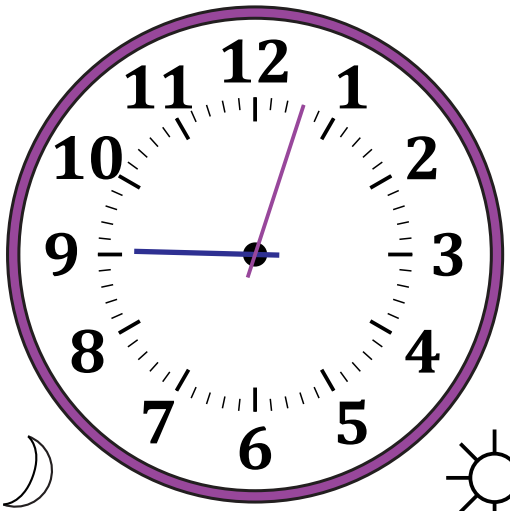

Medianoche Mediodía

9:03 AM

2.

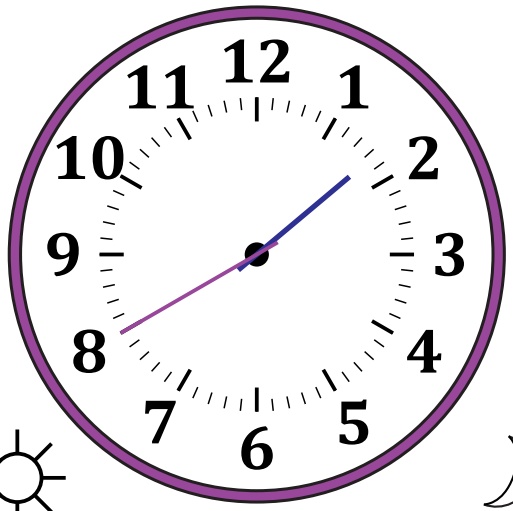

Mediodía Medianoche

1:40 PM

3.

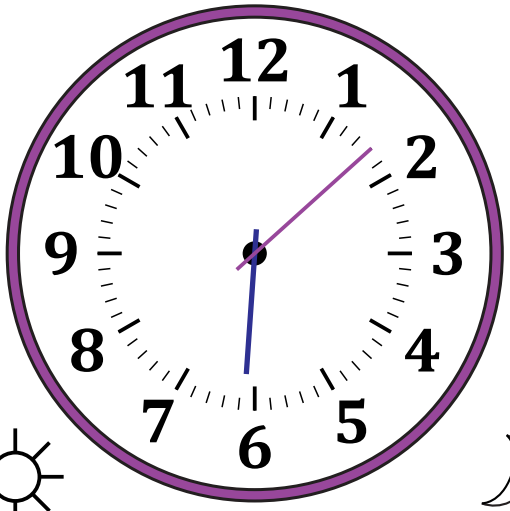

Mediodía Medianoche

6:08 PM

4.

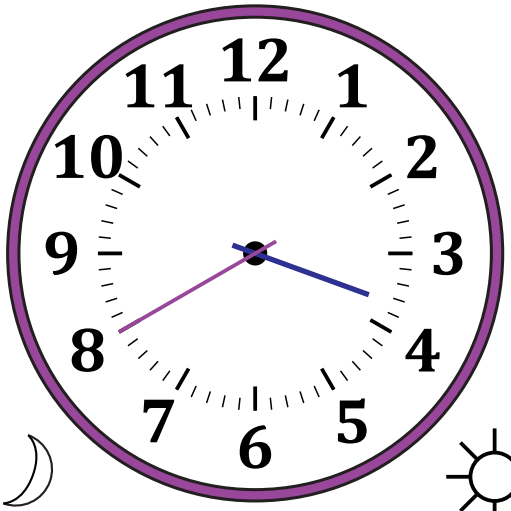

Medianoche Mediodía

3:40 AM