Dibujar la Hora en Relojes Analógicos (F)

Nombre: _____ Fecha: _____

Dibuje cada hora en el reloj que tiene encima.

1.

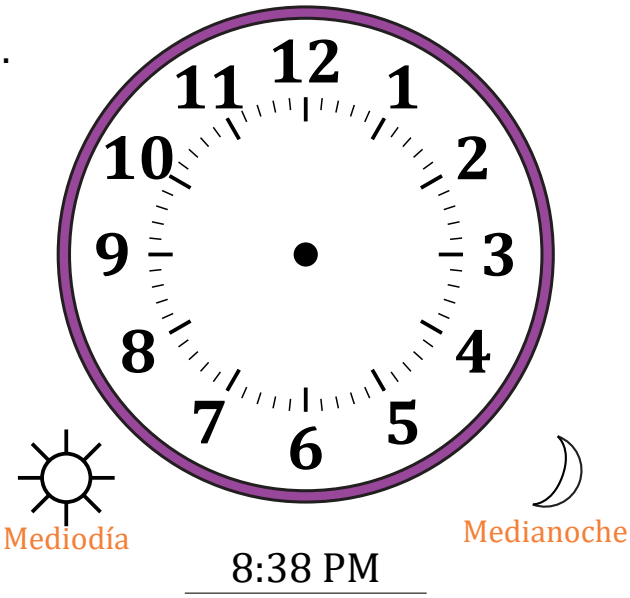

8:38 PM

2.

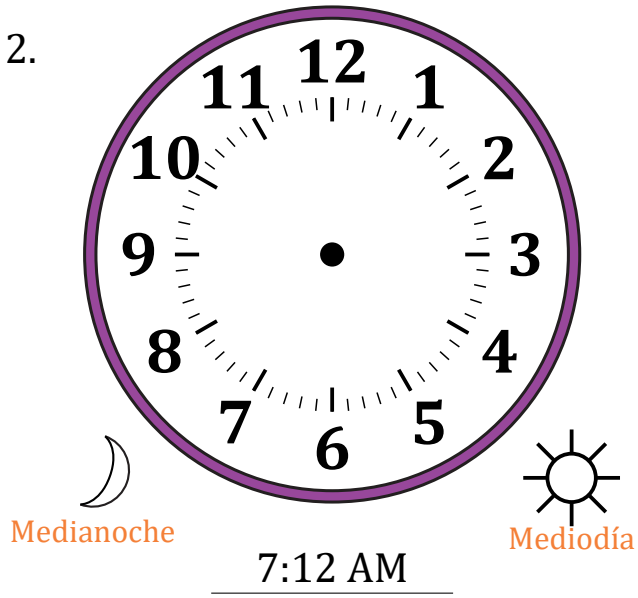

7:12 AM

3.

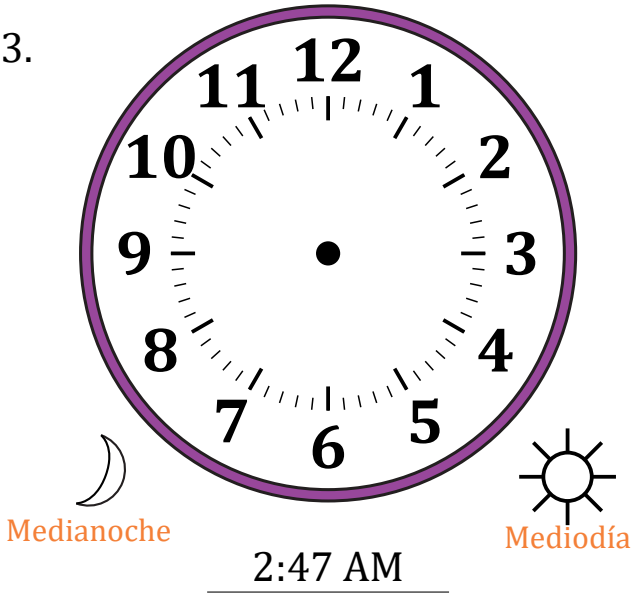

2:47 AM

4.

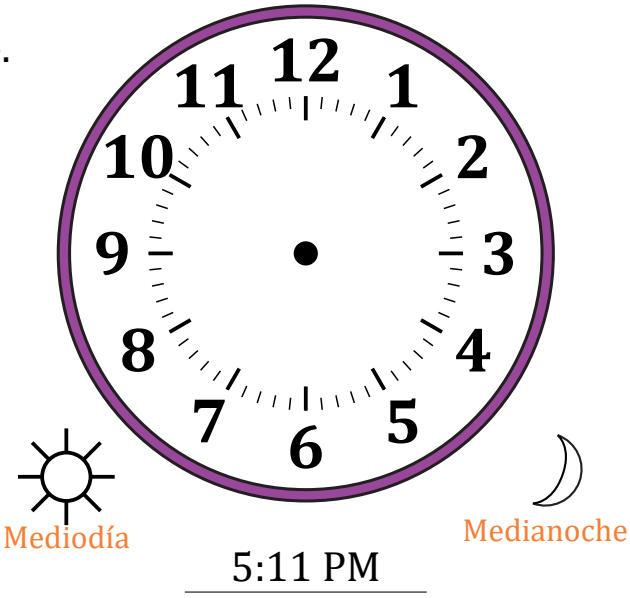

5:11 PM

Dibujar la Hora en Relojes Analógicos (F) Respuestas

Nombre: _____ Fecha: _____

Dibuje cada hora en el reloj que tiene encima.

1.

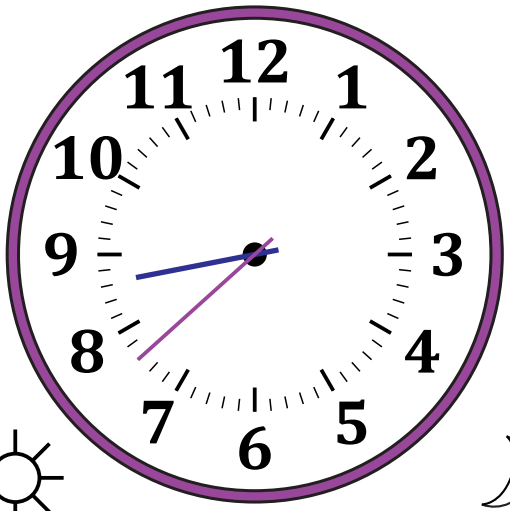

Mediodía Medianoche

8:38 PM

2.

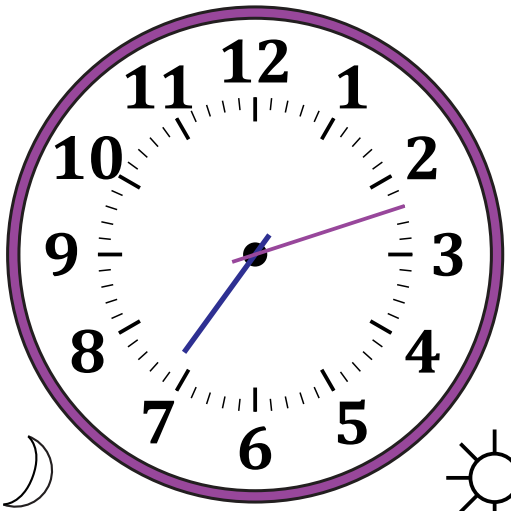

Medianoche Mediodía

7:12 AM

3.

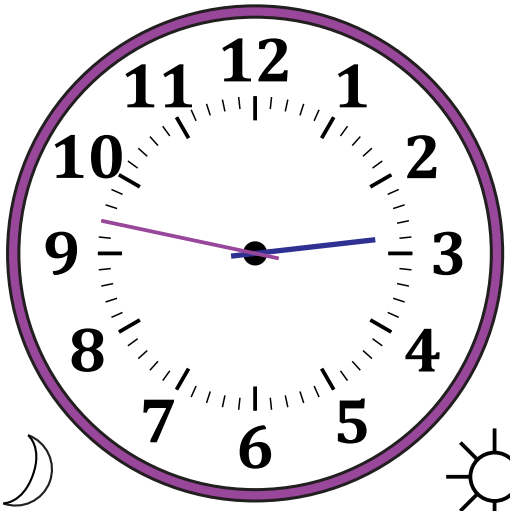

Medianoche Mediodía

2:47 AM

4.

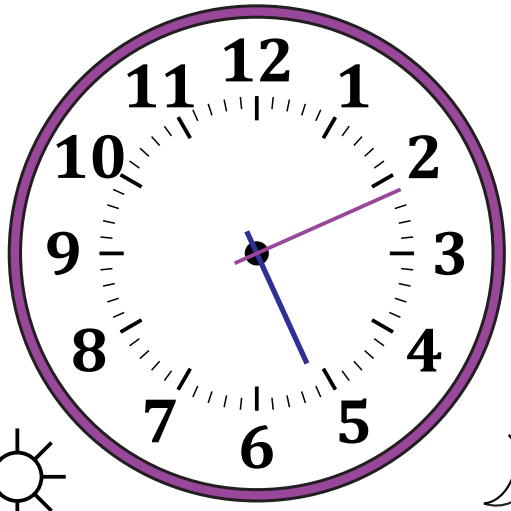

Mediodía Medianoche

5:11 PM