Dibujar la Hora en Relojes Analógicos (G)

Nombre: _____ Fecha: _____

Dibuje cada hora en el reloj que tiene encima.

1.

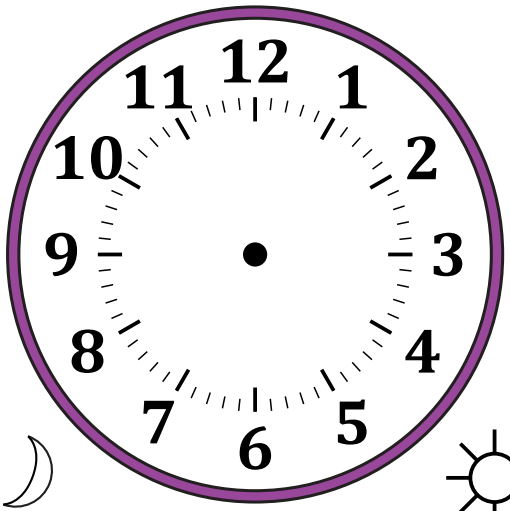

Medianoche Mediodía

3:22 AM

2.

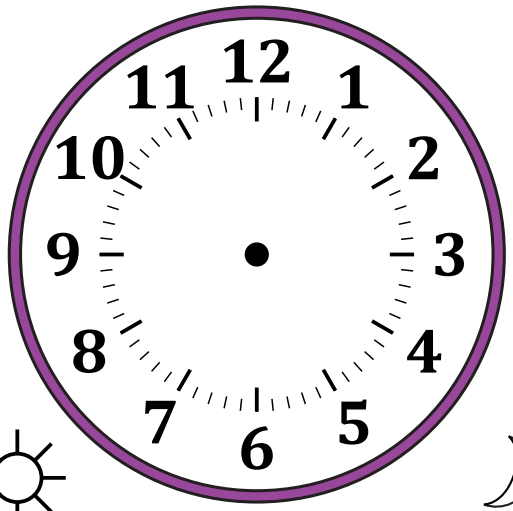

Mediodía Medianoche

9:51 PM

3.

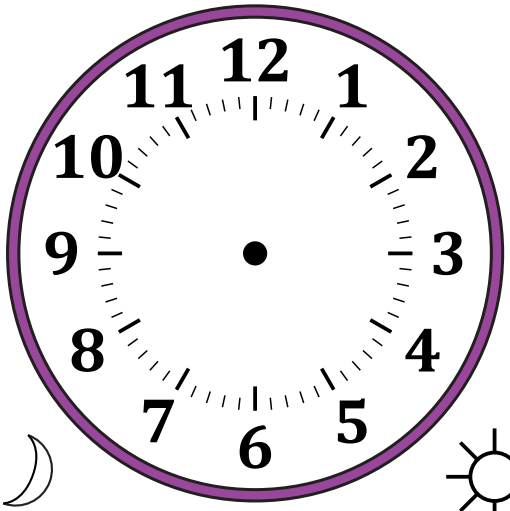

Medianoche Mediodía

10:34 AM

4.

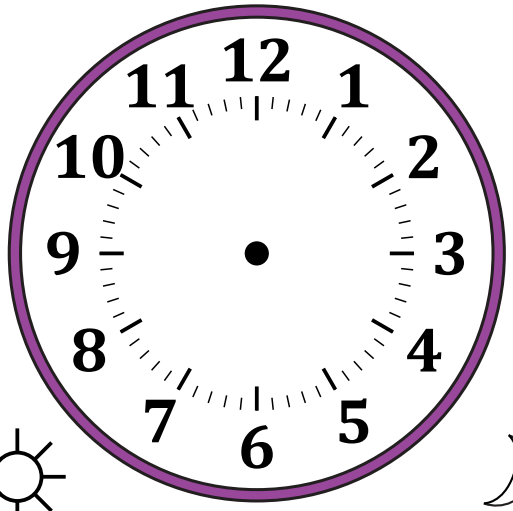

Mediodía Medianoche

4:59 PM

Dibujar la Hora en Relojes Analógicos (G) Respuestas

Nombre: _____ Fecha: _____

Dibuje cada hora en el reloj que tiene encima.

1.

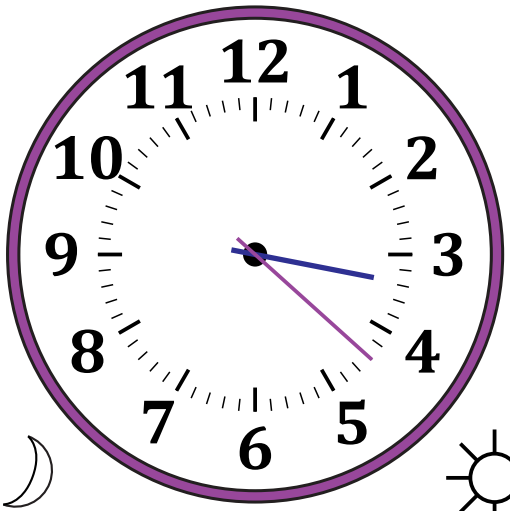

Medianoche Mediodía

3:22 AM

2.

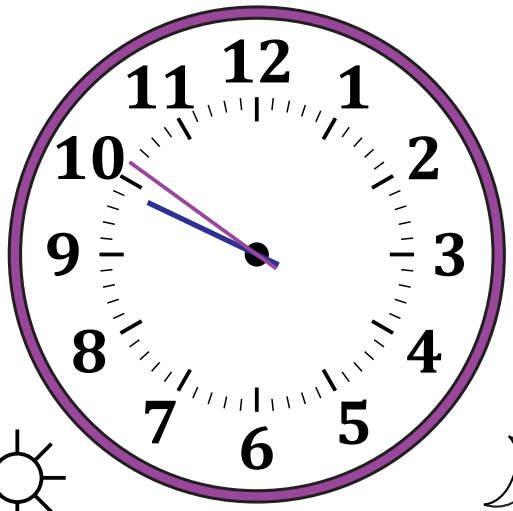

Mediodía Medianoche

9:51 PM

3.

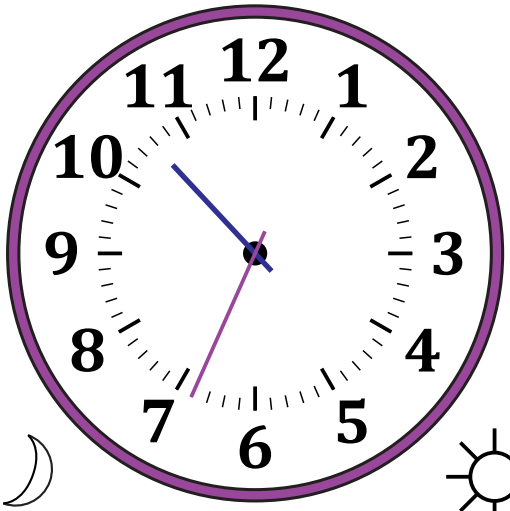

Medianoche Mediodía

10:34 AM

4.

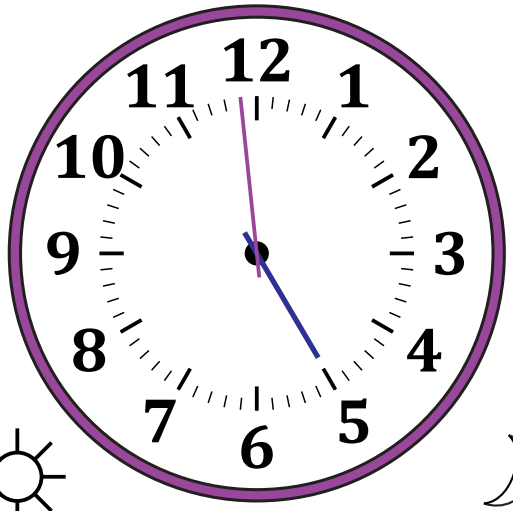

Mediodía Medianoche

4:59 PM