Dibujar la Hora en Relojes Analógicos (I)

Nombre: _____ Fecha: _____

Dibuje cada hora en el reloj que tiene encima.

1.

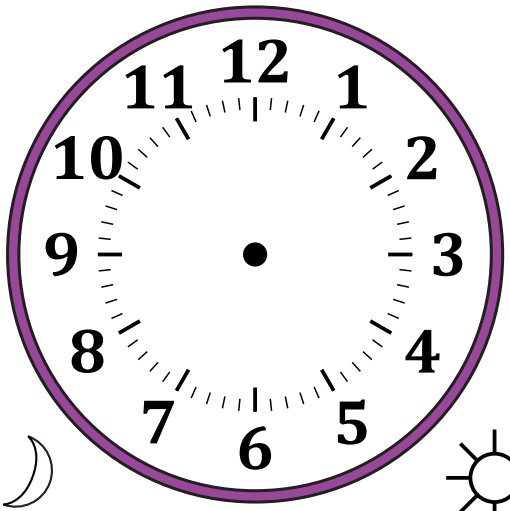

Medianoche Mediodía

2:25 AM

2.

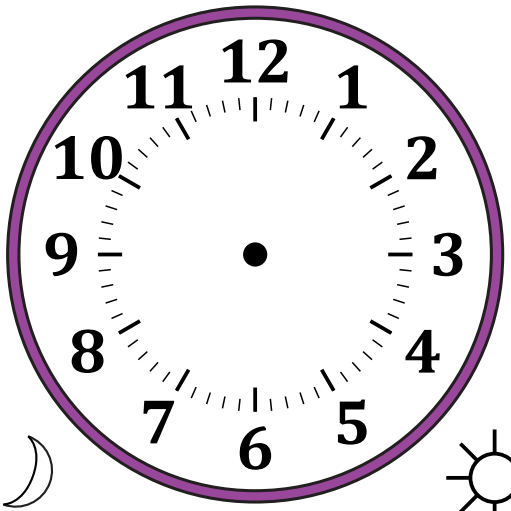

Medianoche Mediodía

6:40 AM

3.

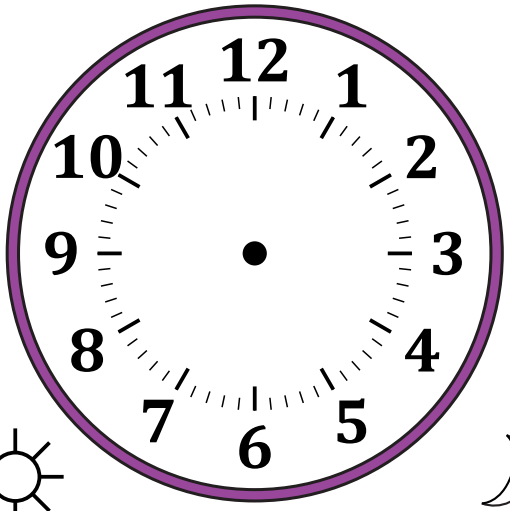

Mediodía Medianoche

8:15 PM

4.

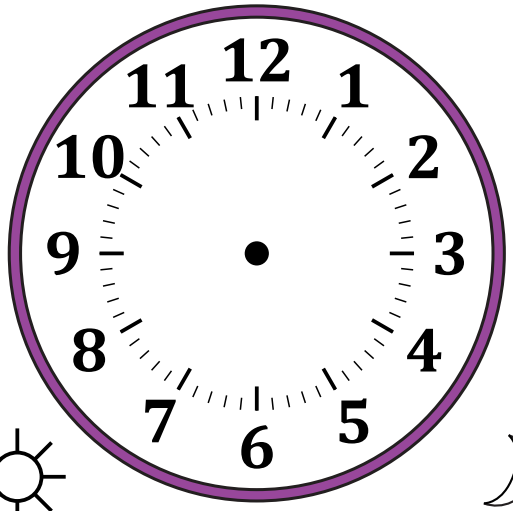

Mediodía Medianoche

12:36 PM

Dibujar la Hora en Relojes Analógicos (I) Respuestas

Nombre: _____ Fecha: _____

Dibuje cada hora en el reloj que tiene encima.

1.

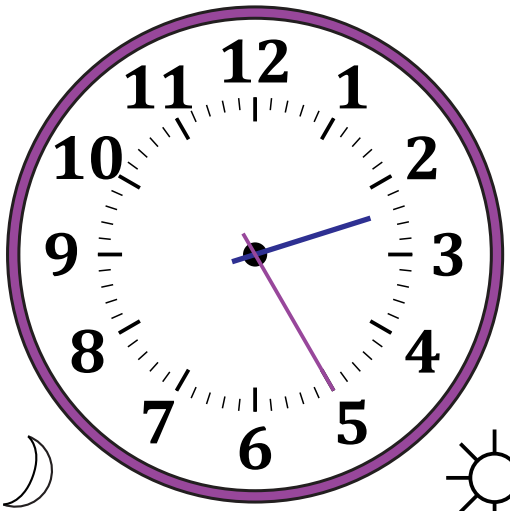

Medianoche Mediodía

2:25 AM

2.

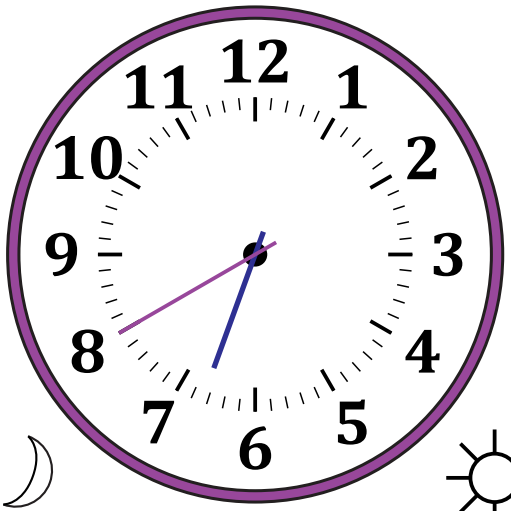

Medianoche Mediodía

6:40 AM

3.

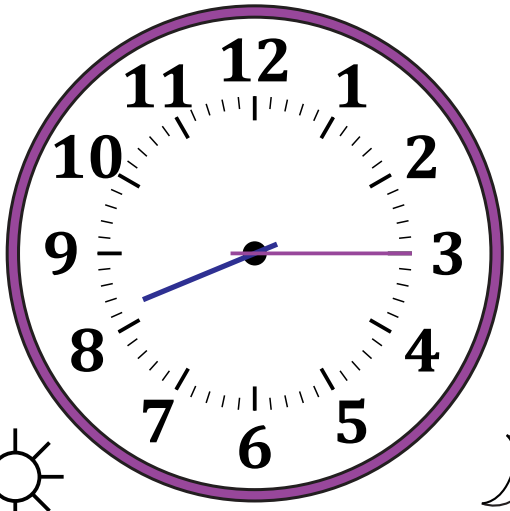

Mediodía Medianoche

8:15 PM

4.

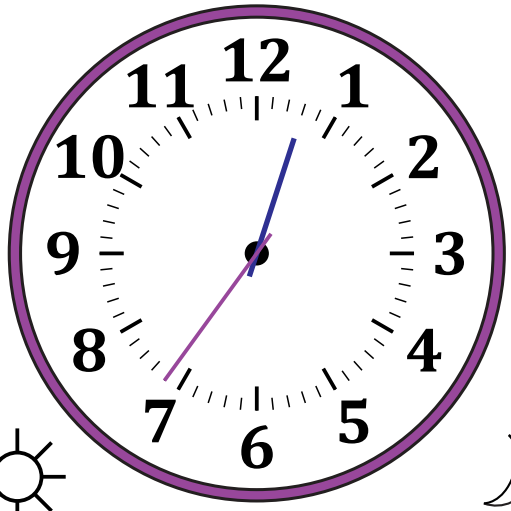

Mediodía Medianoche

12:36 PM