Dibujar la Hora en Relojes Analógicos (H)

Nombre: _____ Fecha: _____

Dibuje cada hora en el reloj que tiene encima.

1.

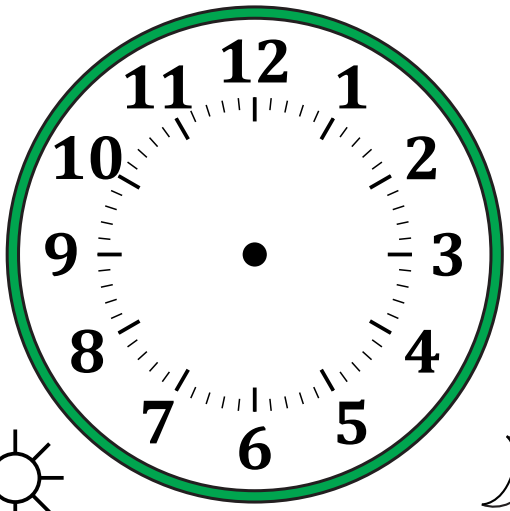

Mediodía Medianoche

1:35:47 PM

2.

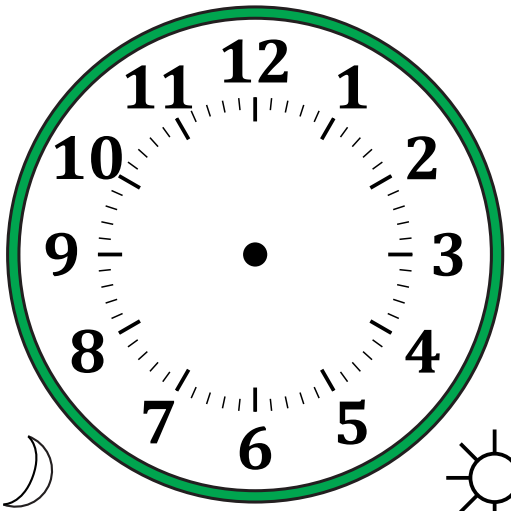

Medianoche Mediodía

8:39:59 AM

3.

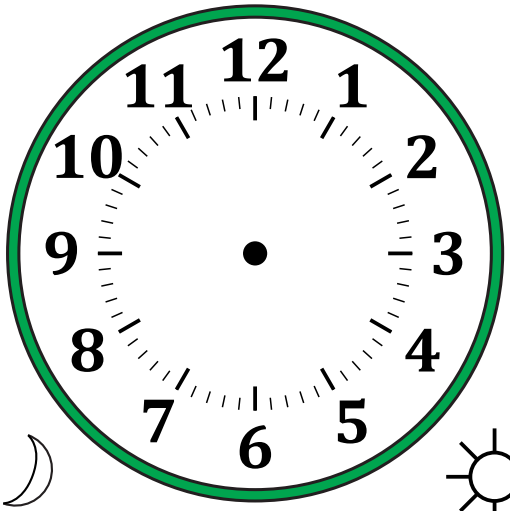

Medianoche Mediodía

4:57:30 AM

4.

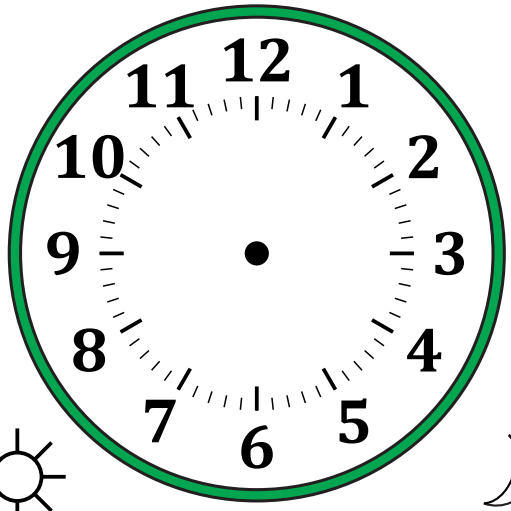

Mediodía Medianoche

11:37:27 PM

Dibujar la Hora en Relojes Analógicos (H) Respuestas

Nombre: _____ Fecha: _____

Dibuje cada hora en el reloj que tiene encima.

1.

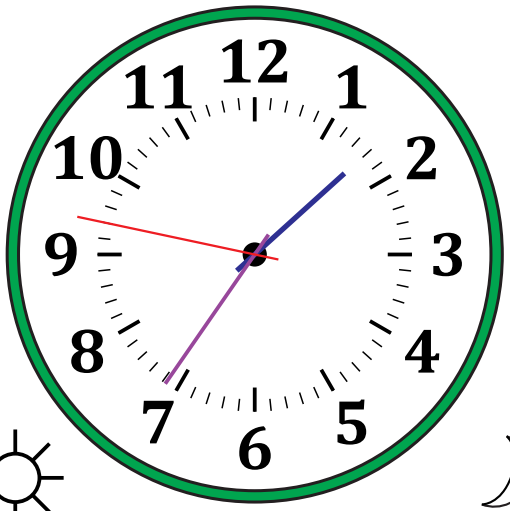

Mediodía Medianoche

1:35:47 PM

2.

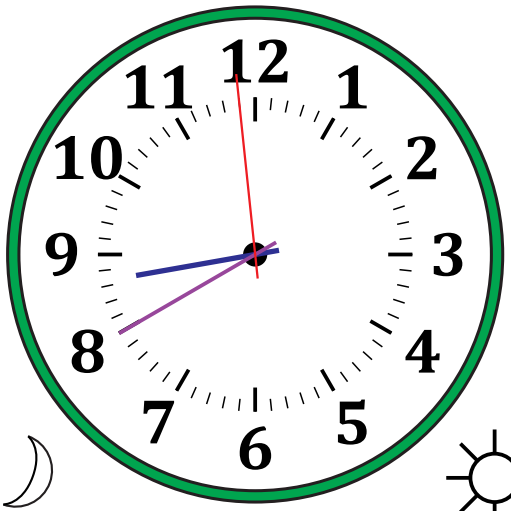

Medianoche Mediodía

8:39:59 AM

3.

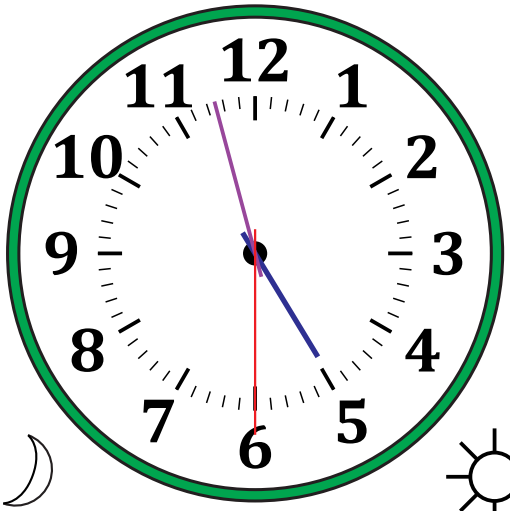

Medianoche Mediodía

4:57:30 AM

4.

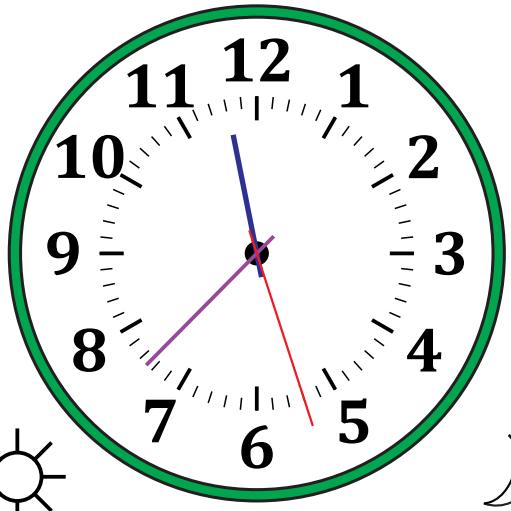

Mediodía Medianoche

11:37:27 PM