Dibujar la Hora en Relojes Analógicos (A)

Nombre: _____ Fecha: _____

Dibuje cada hora en el reloj que tiene encima.

1.

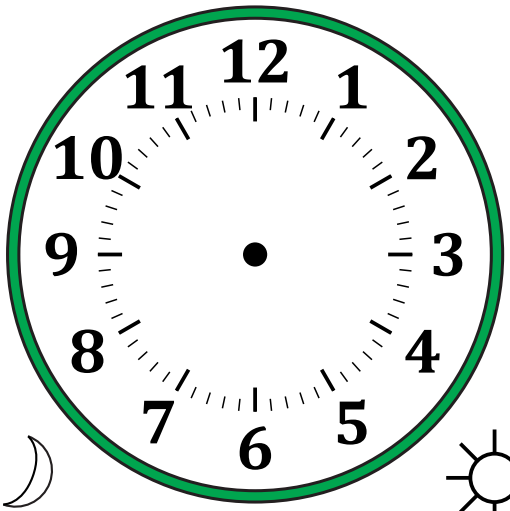

Medianoche Mediodía

1:15:06 AM

2.

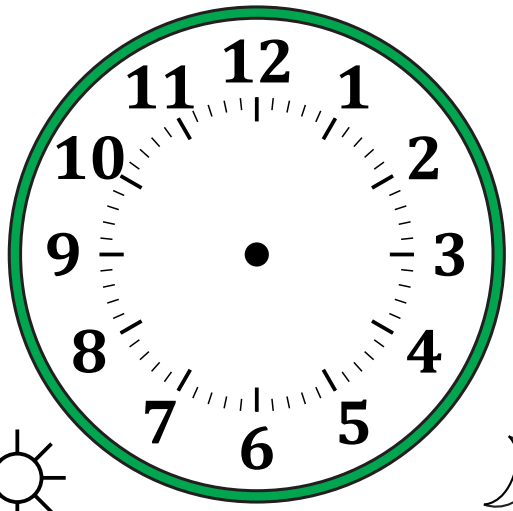

Mediodía Medianoche

10:03:57 PM

3.

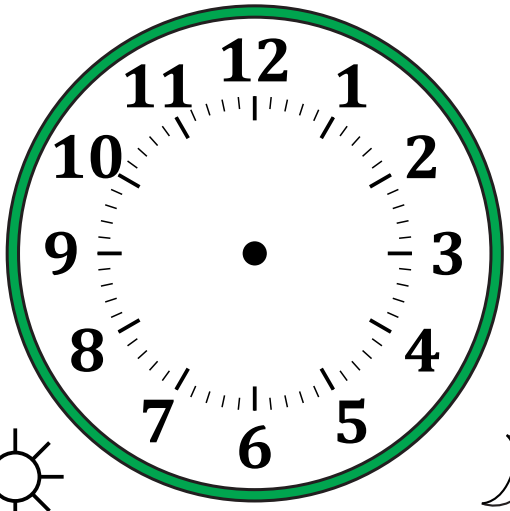

Mediodía Medianoche

1:26:16 PM

4.

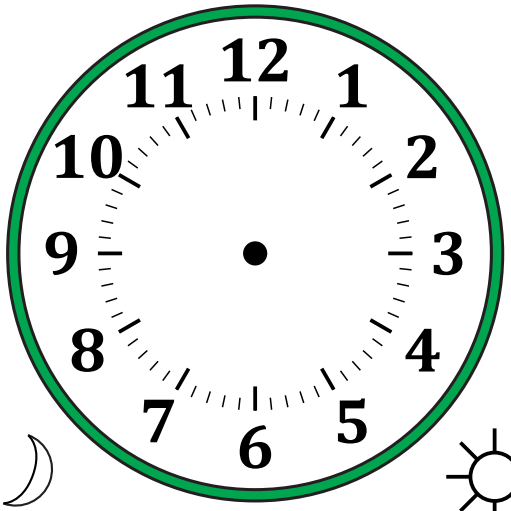

Medianoche Mediodía

7:45:01 AM

Dibujar la Hora en Relojes Analógicos (A) Respuestas

Nombre: _____ Fecha: _____

Dibuje cada hora en el reloj que tiene encima.

1.

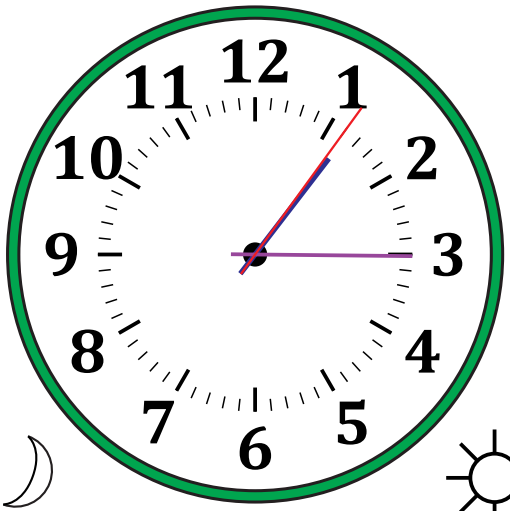

Medianoche Mediodía

1:15:06 AM

2.

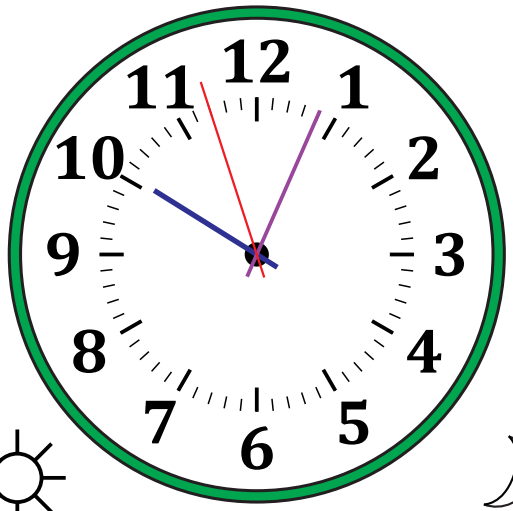

Mediodía Medianoche

10:03:57 PM

3.

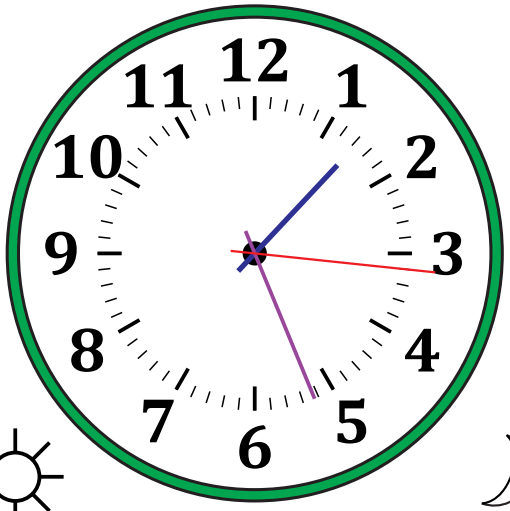

Mediodía Medianoche

1:26:16 PM

4.

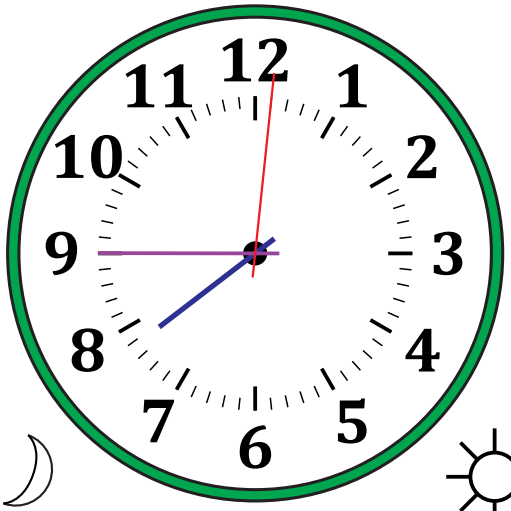

Medianoche Mediodía

7:45:01 AM

Dibujar la Hora en Relojes Analógicos (B)

Nombre: _____ Fecha: _____

Dibuje cada hora en el reloj que tiene encima.

1.

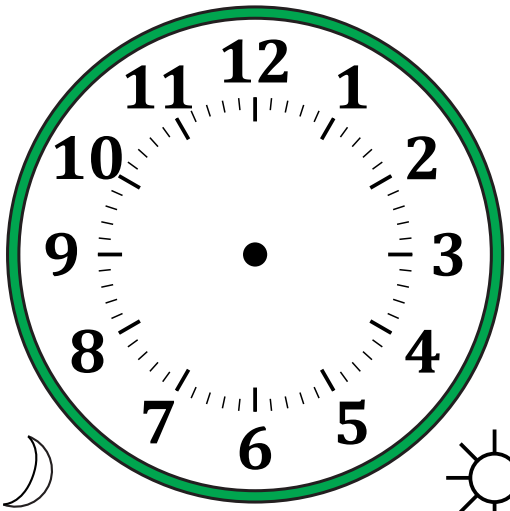

Medianoche Mediodía

4:15:47 AM

2.

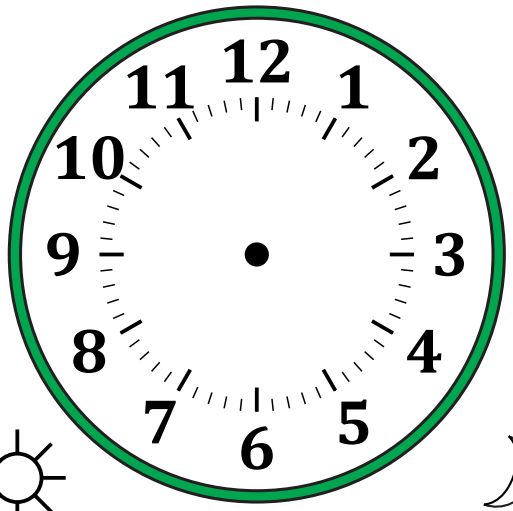

Mediodía Medianoche

2:10:24 PM

3.

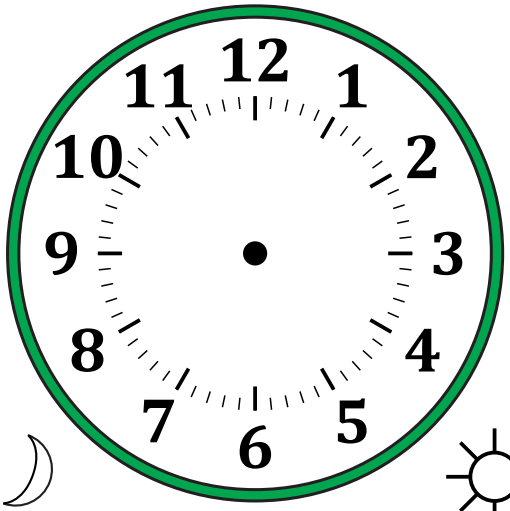

Medianoche Mediodía

9:32:26 AM

4.

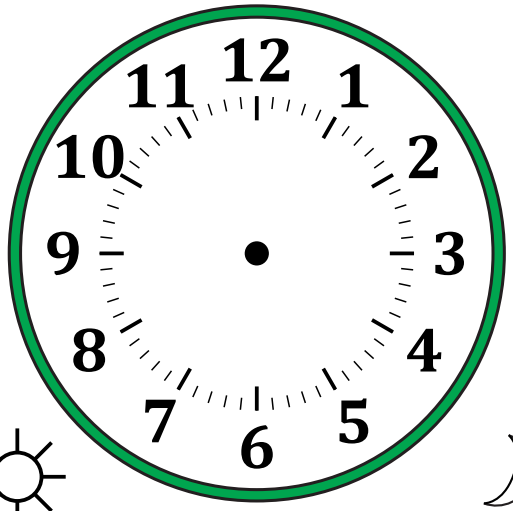

Mediodía Medianoche

11:57:02 PM

Dibujar la Hora en Relojes Analógicos (B) Respuestas

Nombre: _____ Fecha: _____

Dibuje cada hora en el reloj que tiene encima.

1.

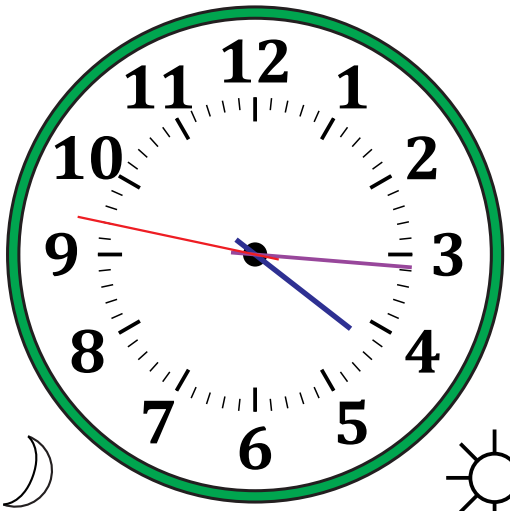

Medianoche Mediodía

4:15:47 AM

2.

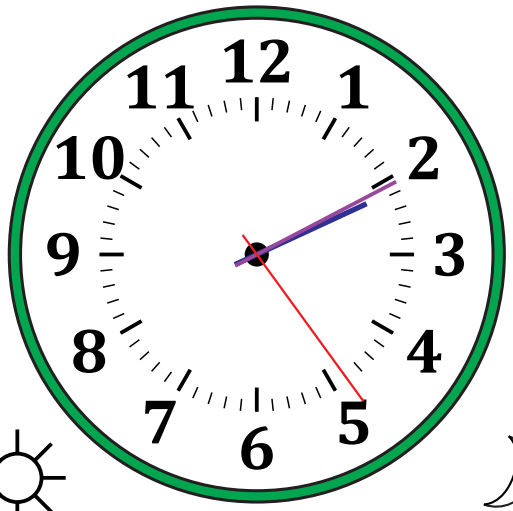

Mediodía Medianoche

2:10:24 PM

3.

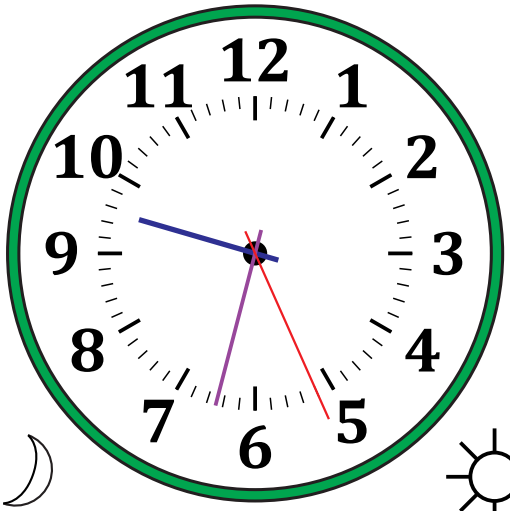

Medianoche Mediodía

9:32:26 AM

4.

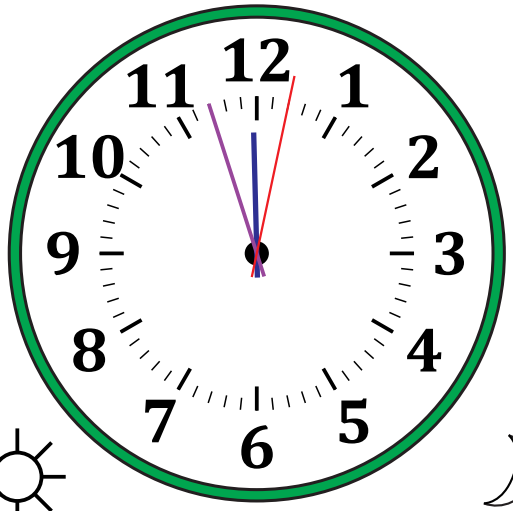

Mediodía Medianoche

11:57:02 PM

Dibujar la Hora en Relojes Analógicos (C)

Nombre: _____ Fecha: _____

Dibuje cada hora en el reloj que tiene encima.

1.

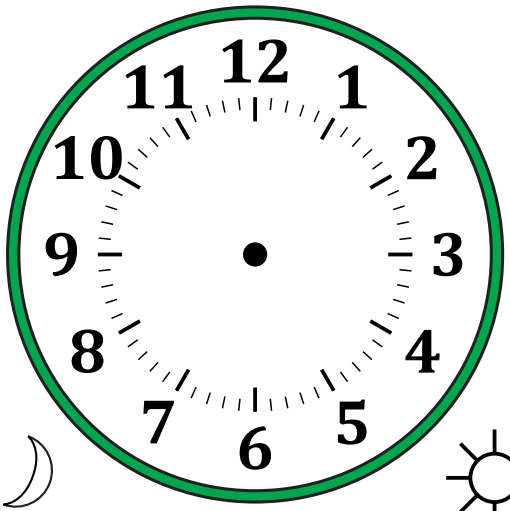

Medianoche Mediodía

7:55:31 AM

2.

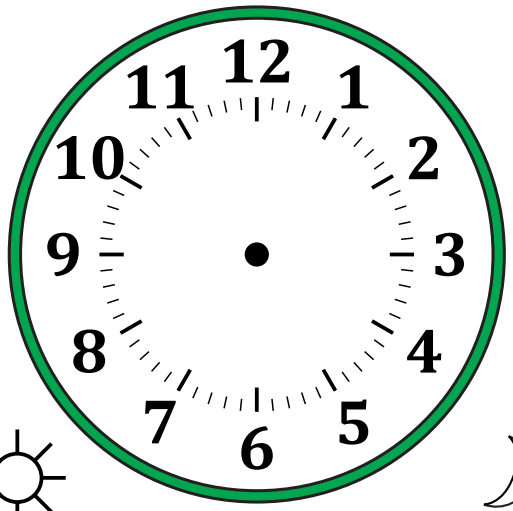

Mediodía Medianoche

1:22:58 PM

3.

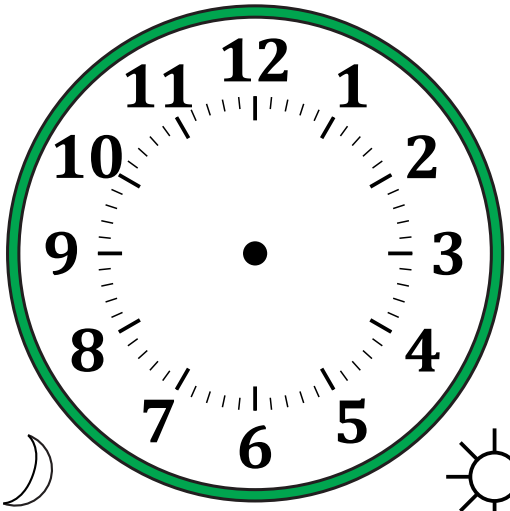

Medianoche Mediodía

3:00:59 AM

4.

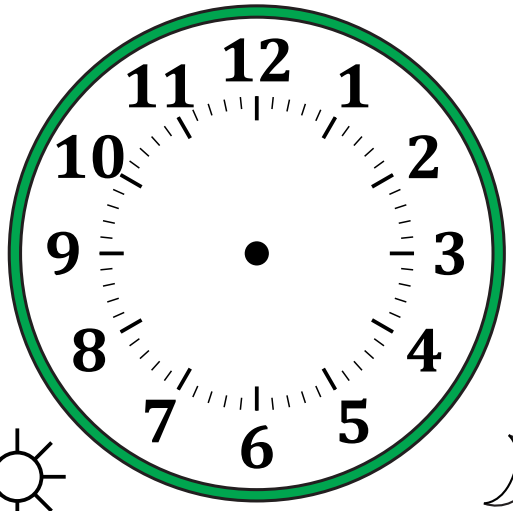

Mediodía Medianoche

11:12:47 PM

Dibujar la Hora en Relojes Analógicos (C) Respuestas

Nombre: _____ Fecha: _____

Dibuje cada hora en el reloj que tiene encima.

1.

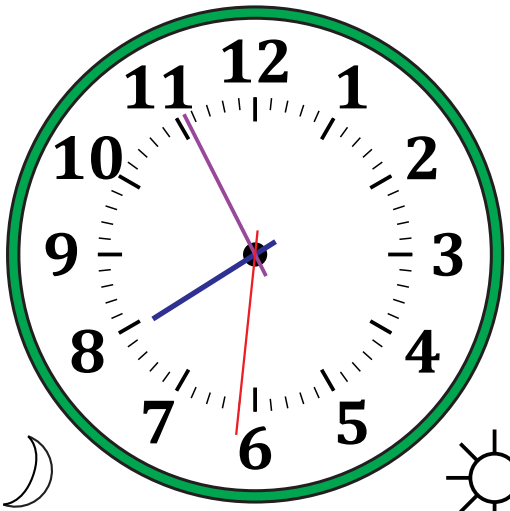

Medianoche Mediodía

7:55:31 AM

2.

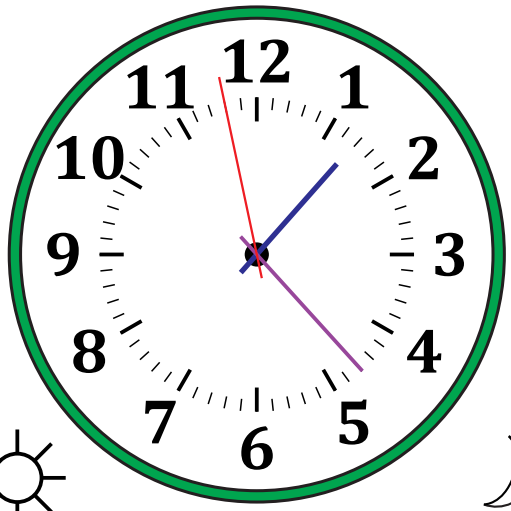

Mediodía Medianoche

1:22:58 PM

3.

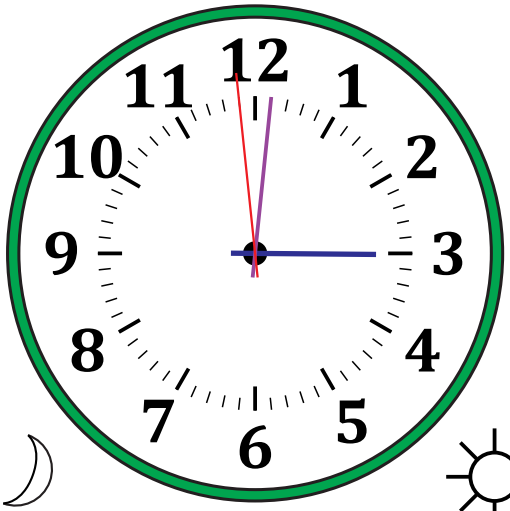

Medianoche Mediodía

3:00:59 AM

4.

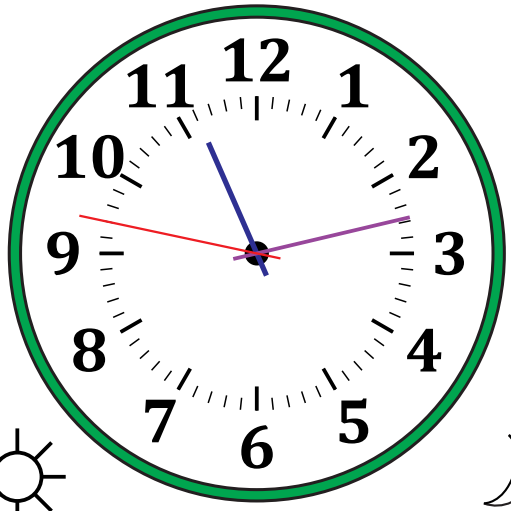

Mediodía Medianoche

11:12:47 PM

Dibujar la Hora en Relojes Analógicos (D)

Nombre: _____ Fecha: _____

Dibuje cada hora en el reloj que tiene encima.

1.

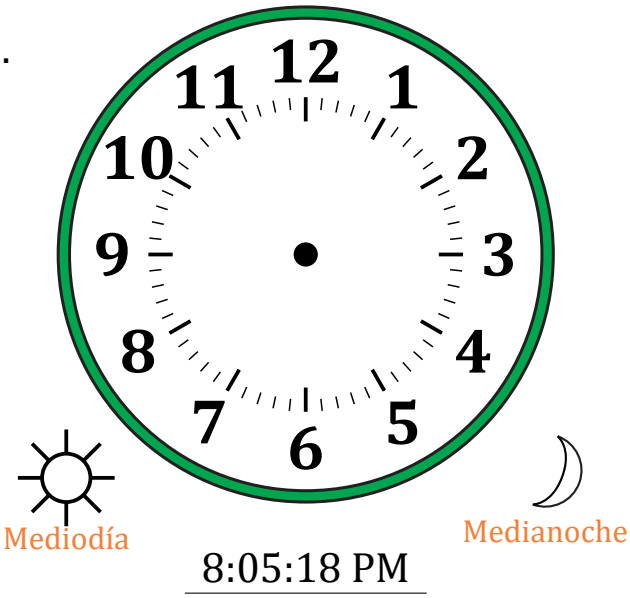

8:05:18 PM

2.

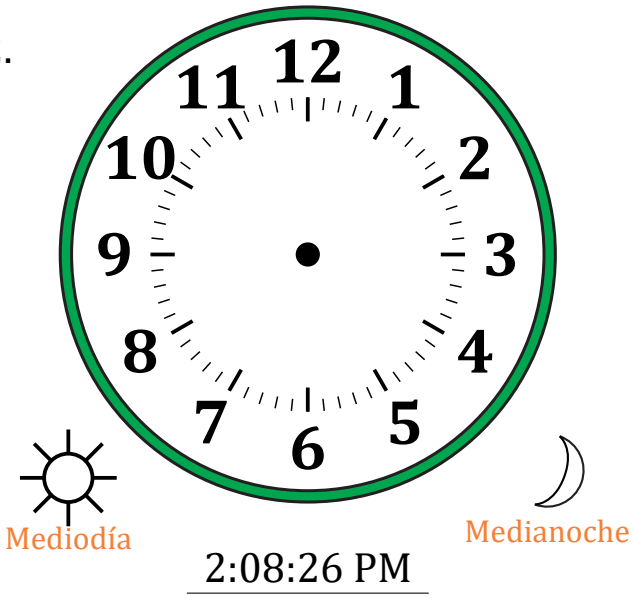

2:08:26 PM

3.

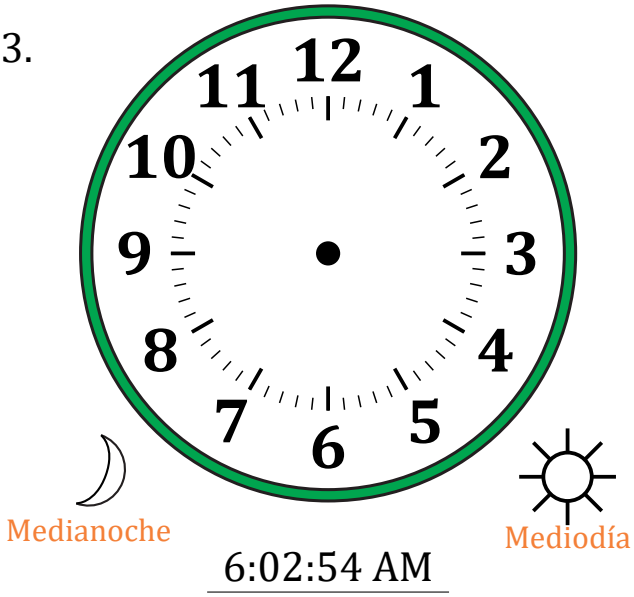

6:02:54 AM

4.

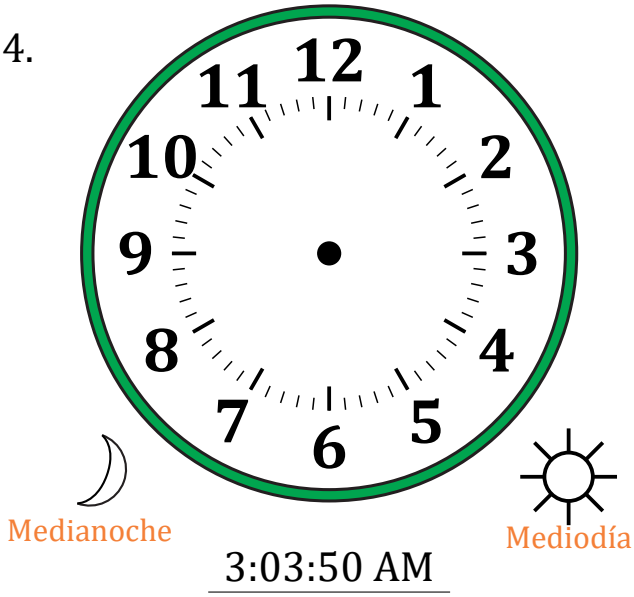

3:03:50 AM

Dibujar la Hora en Relojes Analógicos (D) Respuestas

Nombre: _____ Fecha: _____

Dibuje cada hora en el reloj que tiene encima.

1.

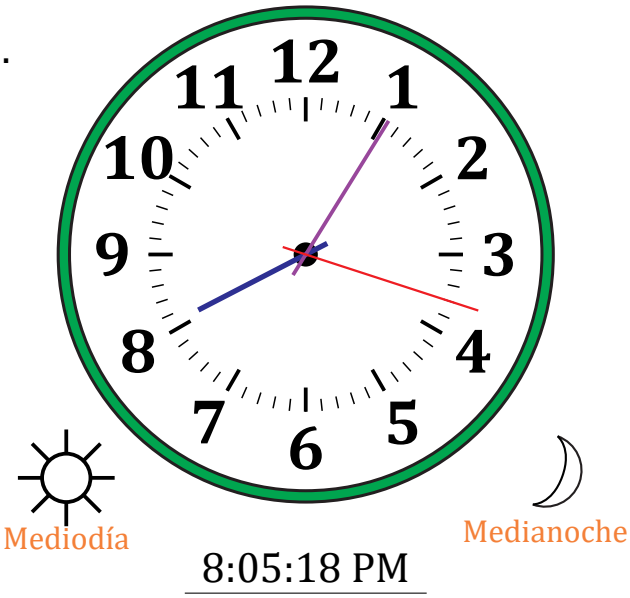

8:05:18 PM

2.

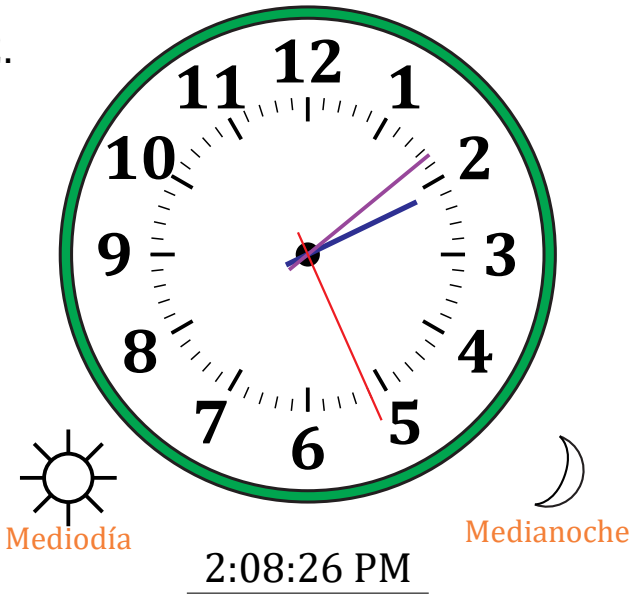

2:08:26 PM

3.

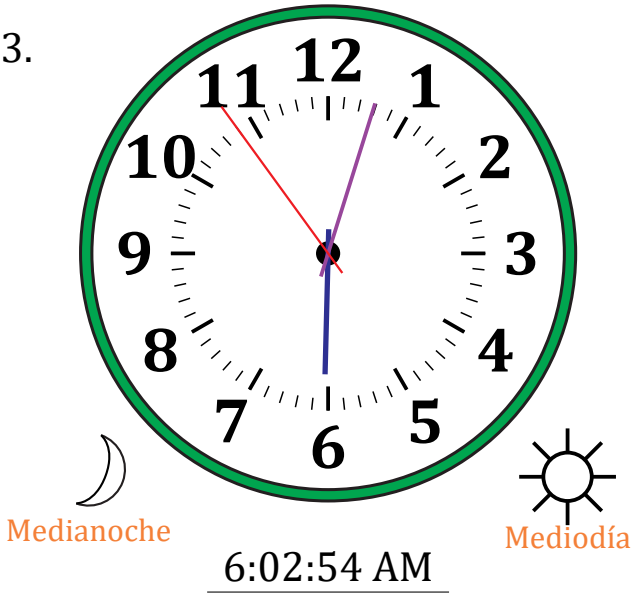

6:02:54 AM

4.

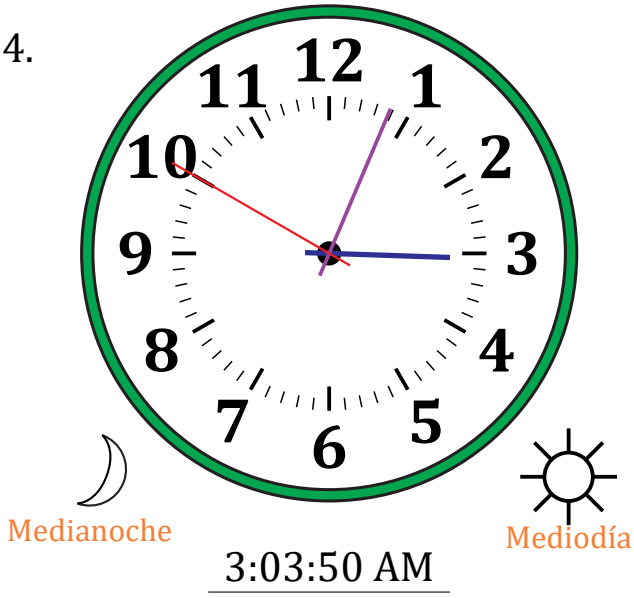

3:03:50 AM

Dibujar la Hora en Relojes Analógicos (E)

Nombre: _____ Fecha: _____

Dibuje cada hora en el reloj que tiene encima.

1.

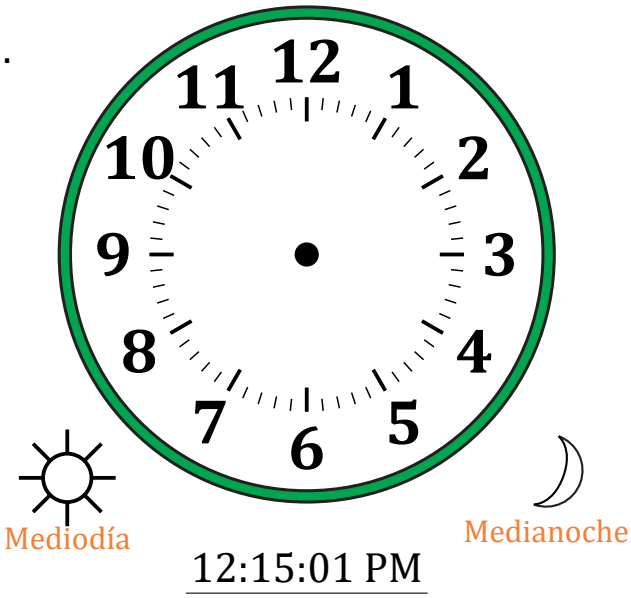

12:15:01 PM

2.

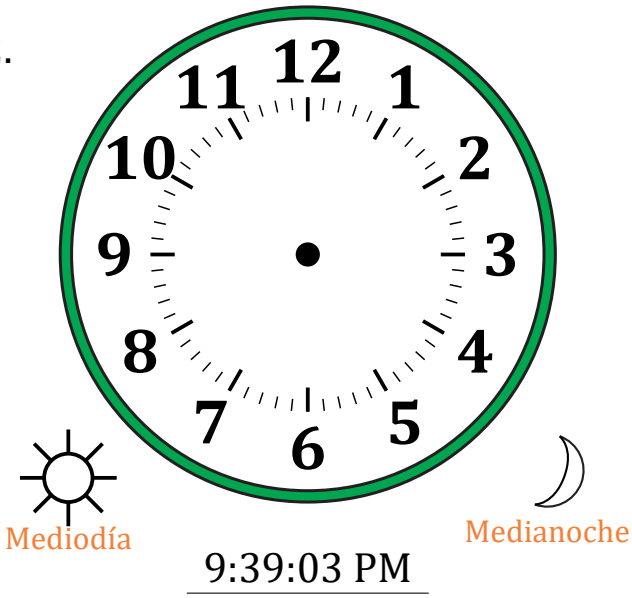

9:39:03 PM

3.

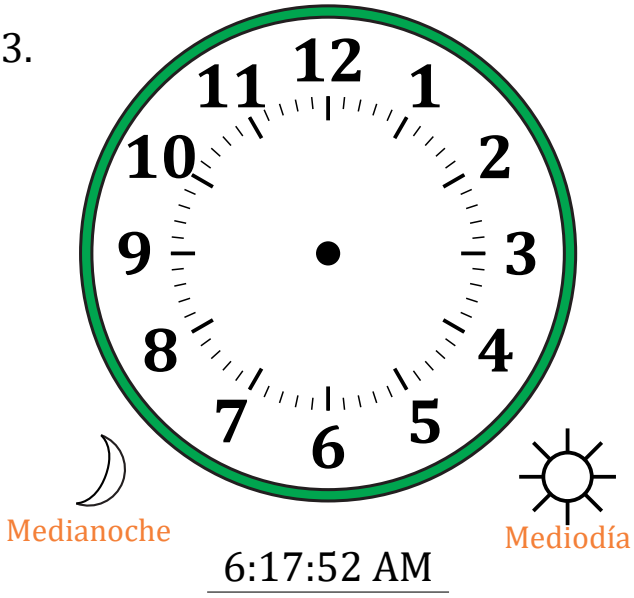

6:17:52 AM

4.

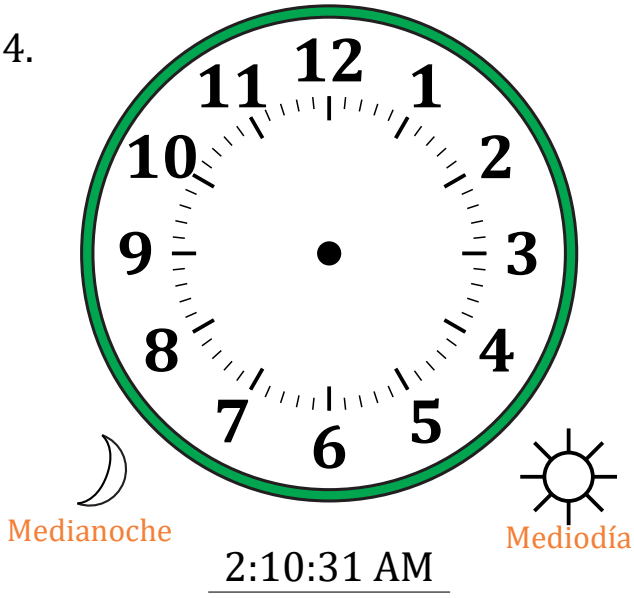

2:10:31 AM

Dibujar la Hora en Relojes Analógicos (E) Respuestas

Nombre: _____ Fecha: _____

Dibuje cada hora en el reloj que tiene encima.

1.

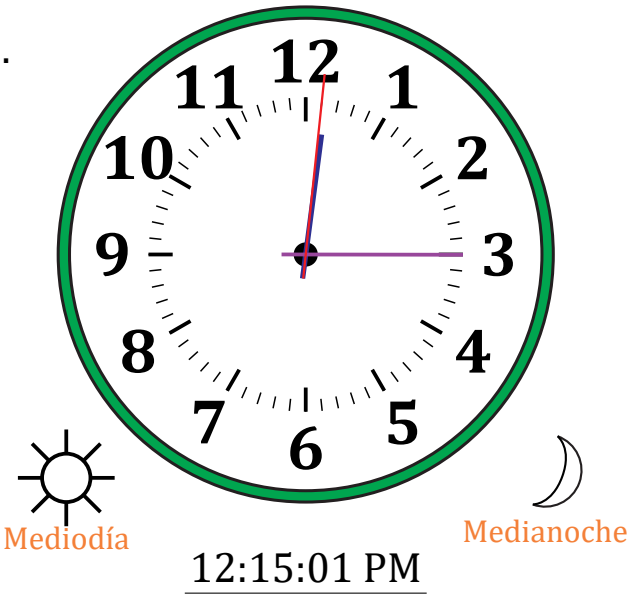

12:15:01 PM

2.

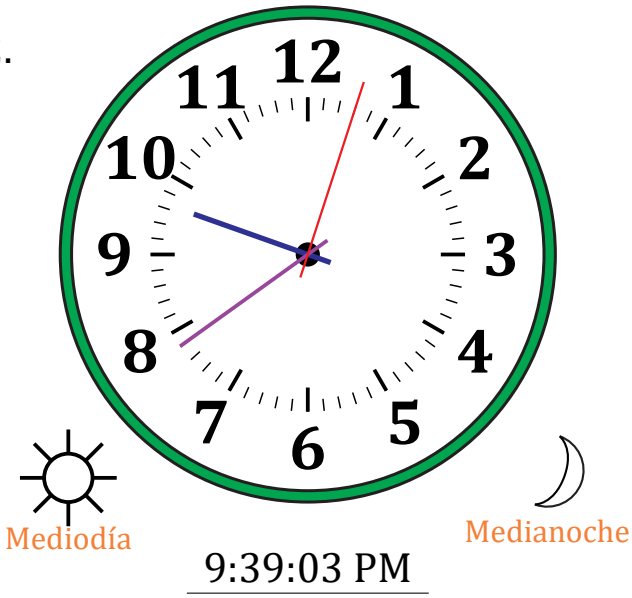

9:39:03 PM

3.

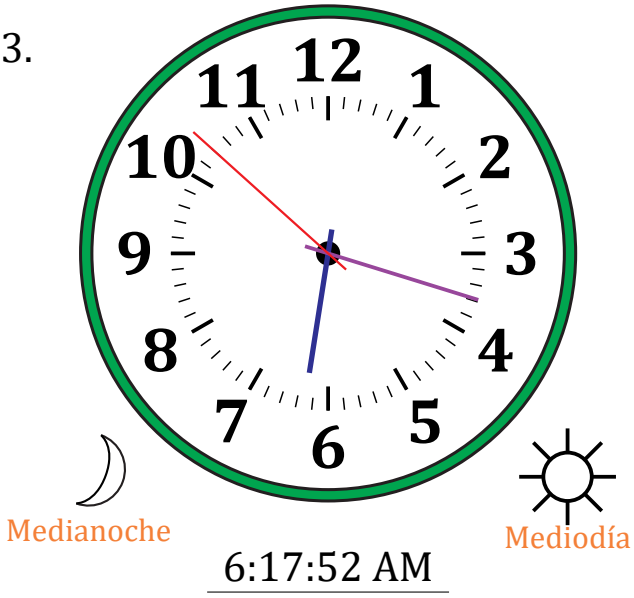

6:17:52 AM

4.

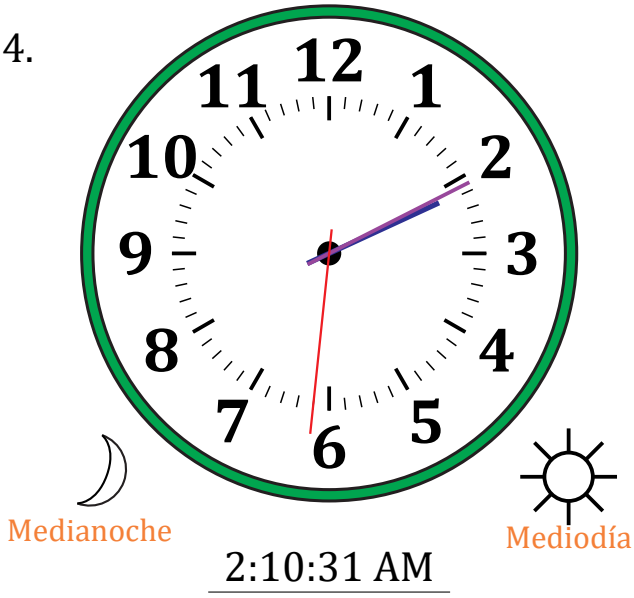

2:10:31 AM

Dibujar la Hora en Relojes Analógicos (F)

Nombre: _____ Fecha: _____

Dibuje cada hora en el reloj que tiene encima.

1.

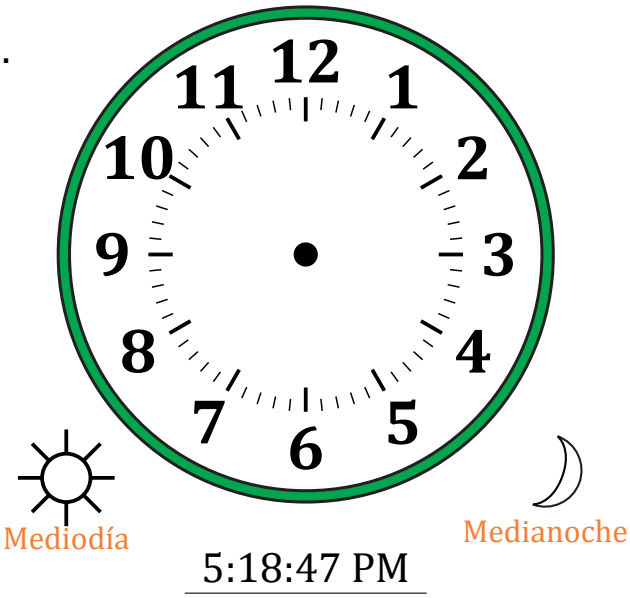

5:18:47 PM

2.

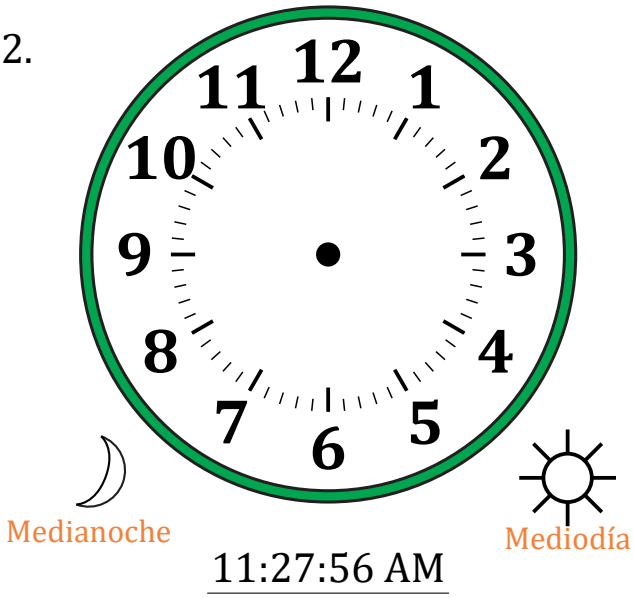

11:27:56 AM

3.

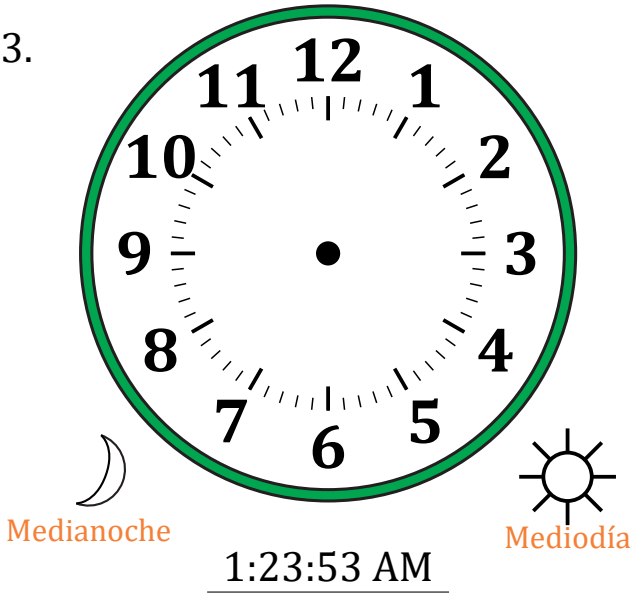

1:23:53 AM

4.

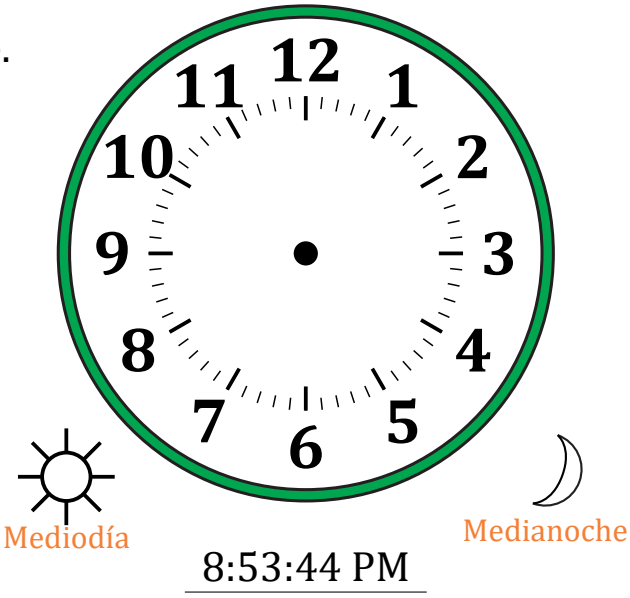

8:53:44 PM

Dibujar la Hora en Relojes Analógicos (F) Respuestas

Nombre: _____ Fecha: _____

Dibuje cada hora en el reloj que tiene encima.

1.

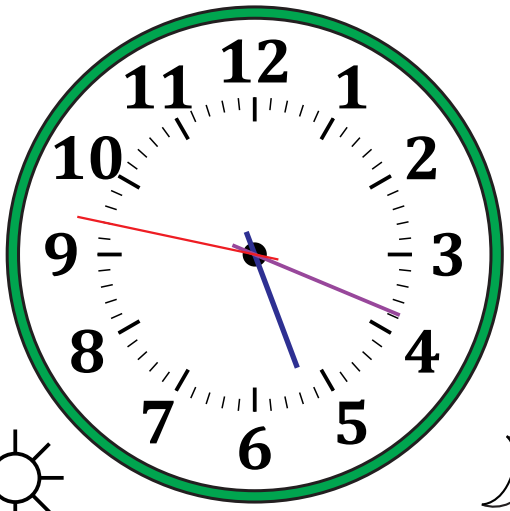

Mediodía Medianoche

5:18:47 PM

2.

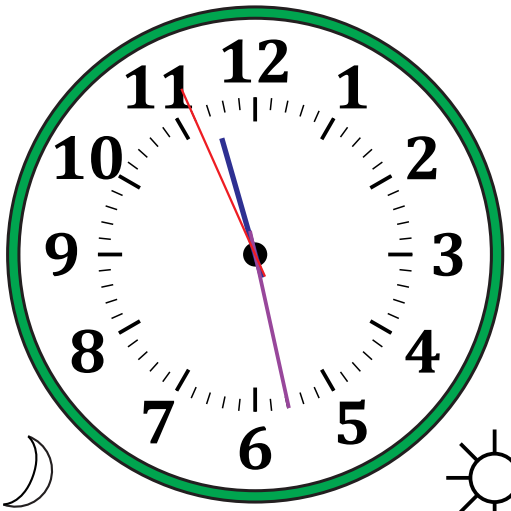

Medianoche Mediodía

11:27:56 AM

3.

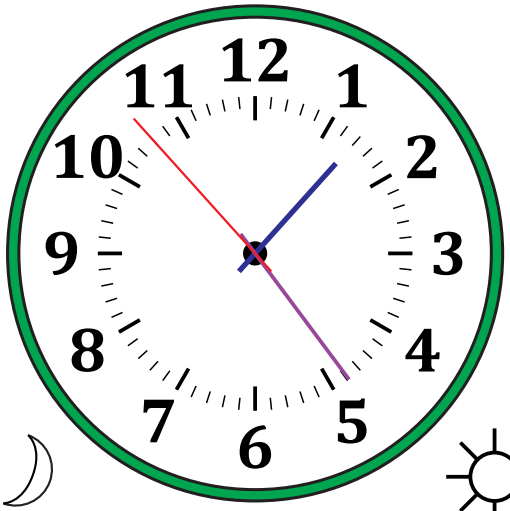

Medianoche Mediodía

1:23:53 AM

4.

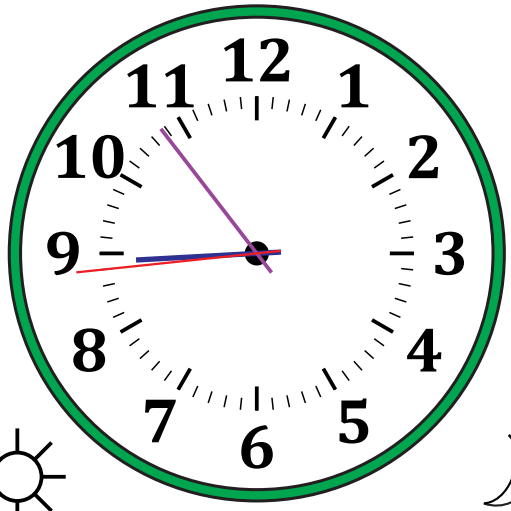

Mediodía Medianoche

8:53:44 PM

Dibujar la Hora en Relojes Analógicos (G)

Nombre: _____ Fecha: _____

Dibuje cada hora en el reloj que tiene encima.

1.

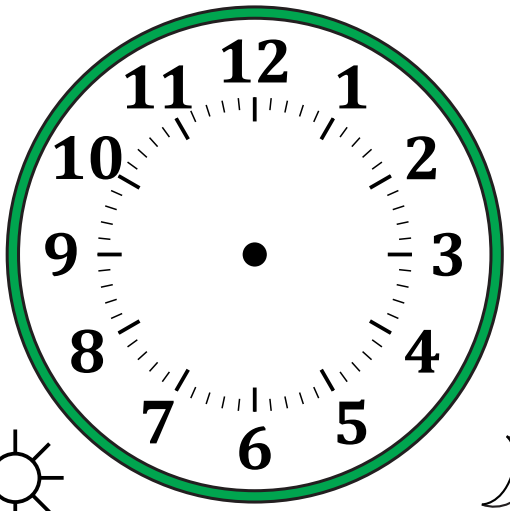

Mediodía Medianoche

5:32:37 PM

2.

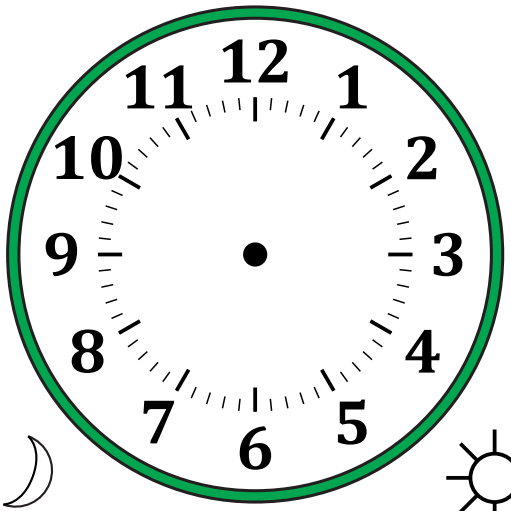

Medianoche Mediodía

4:42:10 AM

3.

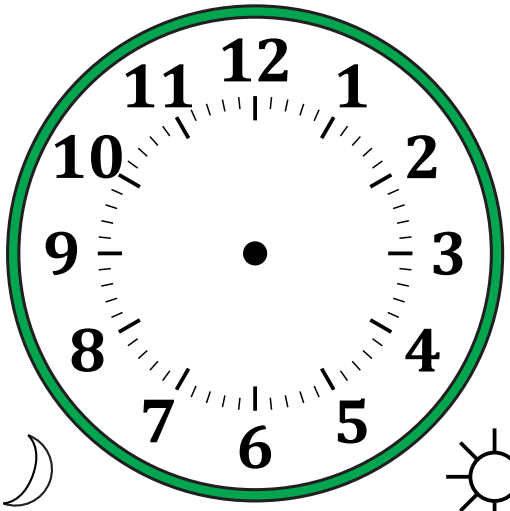

Medianoche Mediodía

10:47:53 AM

4.

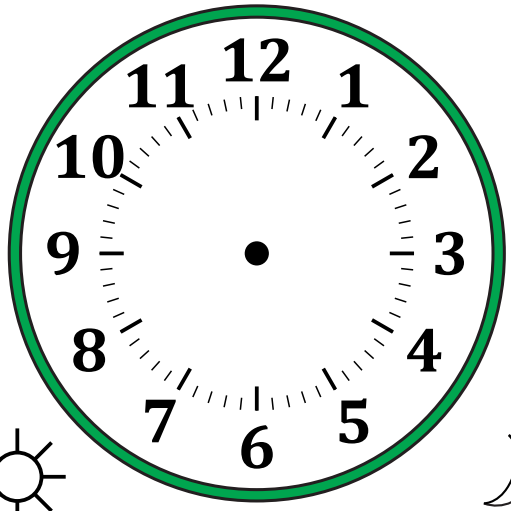

Mediodía Medianoche

10:52:34 PM

Dibujar la Hora en Relojes Analógicos (G) Respuestas

Nombre: _____ Fecha: _____

Dibuje cada hora en el reloj que tiene encima.

1.

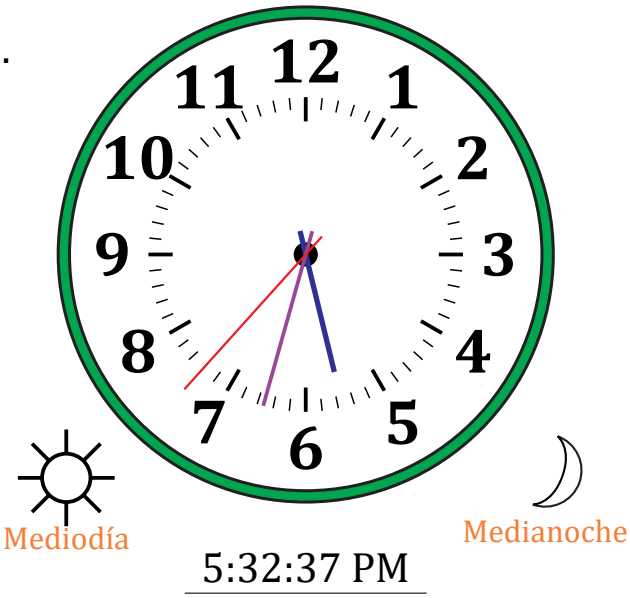

5:32:37 PM

2.

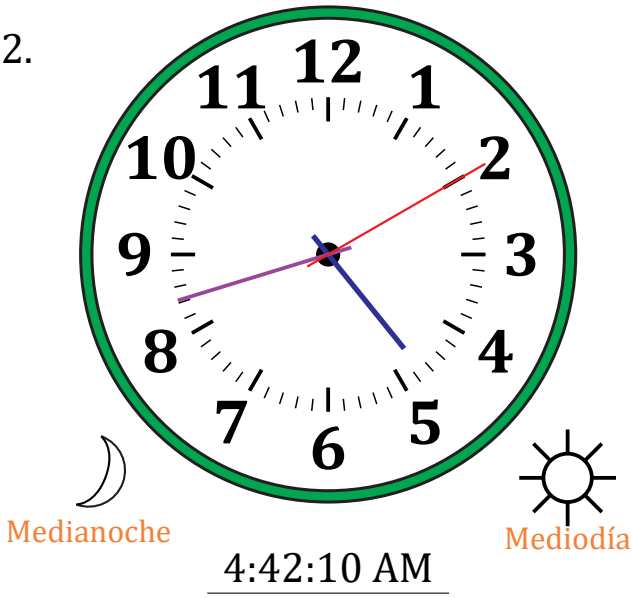

4:42:10 AM

3.

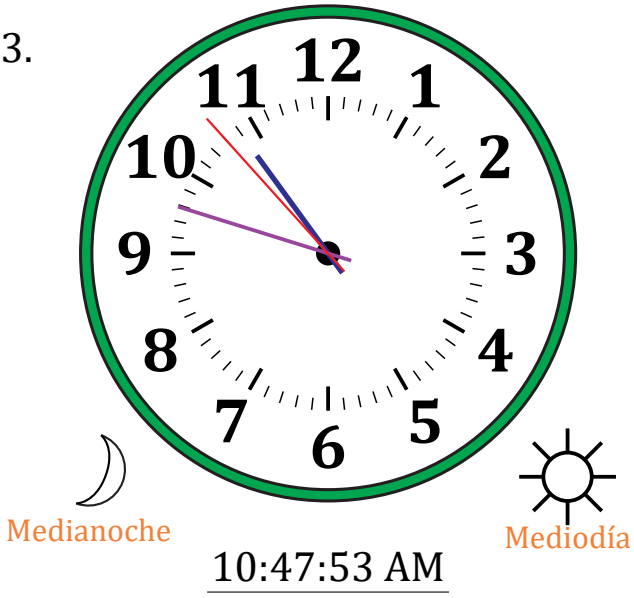

10:47:53 AM

4.

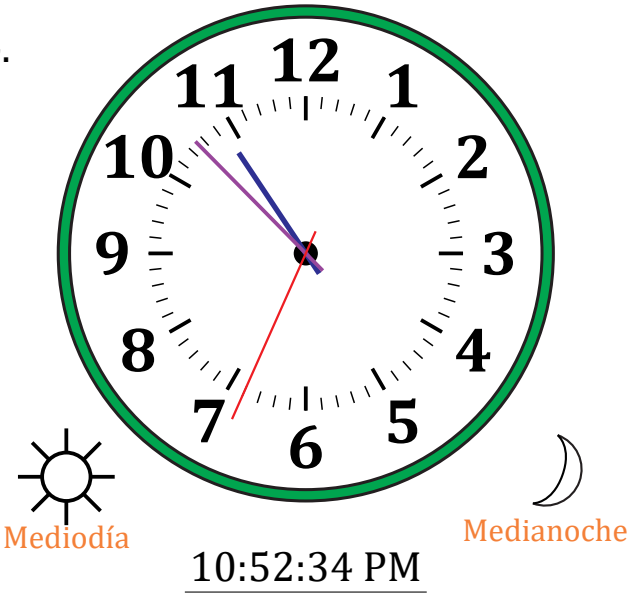

10:52:34 PM

Dibujar la Hora en Relojes Analógicos (H)

Nombre: _____ Fecha: _____

Dibuje cada hora en el reloj que tiene encima.

1.

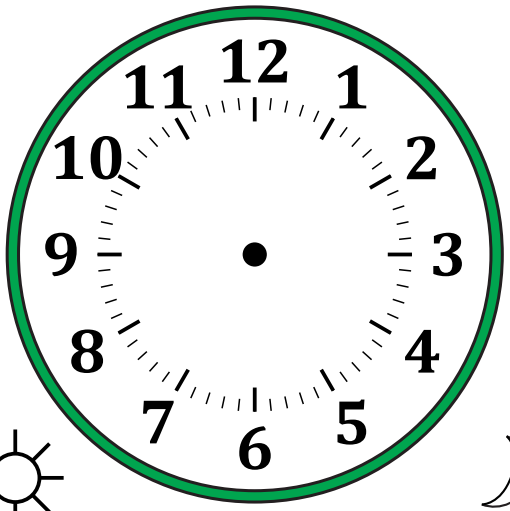

Mediodía Medianoche

1:35:47 PM

2.

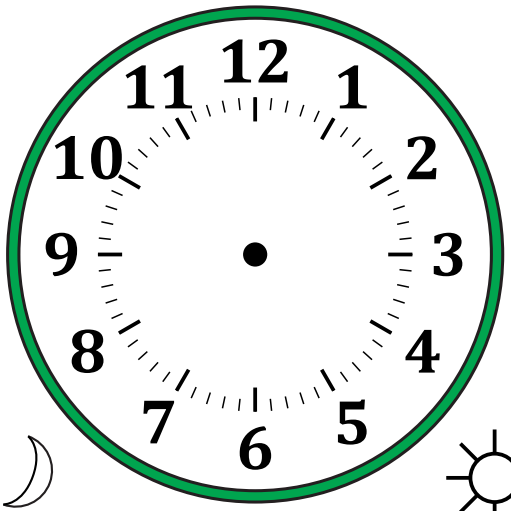

Medianoche Mediodía

8:39:59 AM

3.

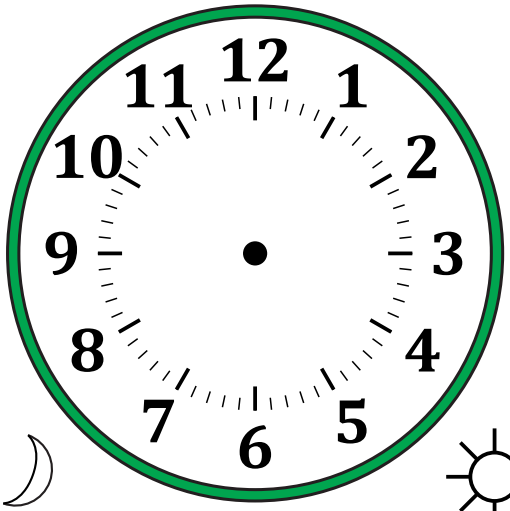

Medianoche Mediodía

4:57:30 AM

4.

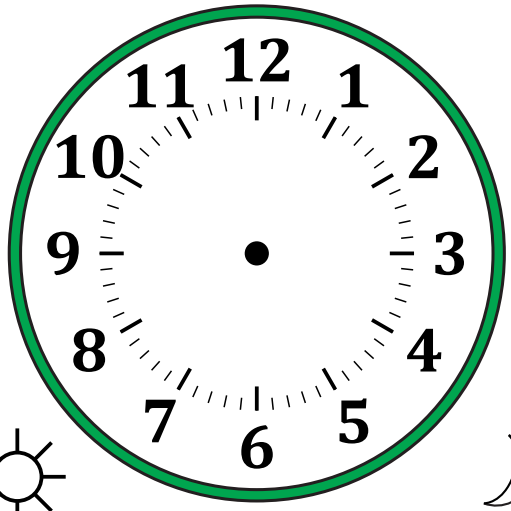

Mediodía Medianoche

11:37:27 PM

Dibujar la Hora en Relojes Analógicos (H) Respuestas

Nombre: _____ Fecha: _____

Dibuje cada hora en el reloj que tiene encima.

1.

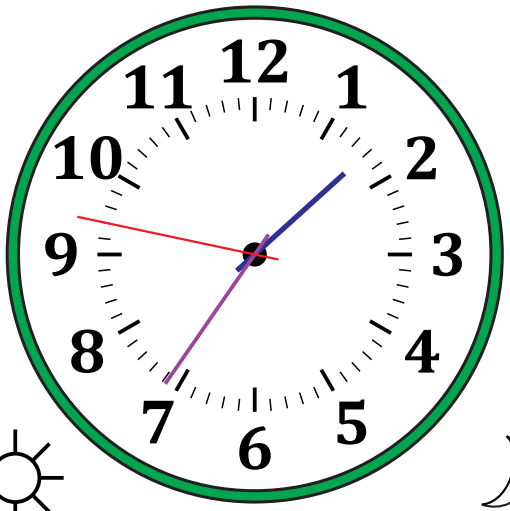

Mediodía Medianoche

1:35:47 PM

2.

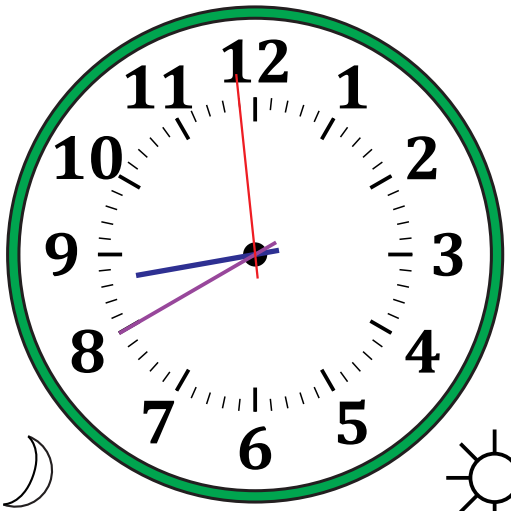

Medianoche Mediodía

8:39:59 AM

3.

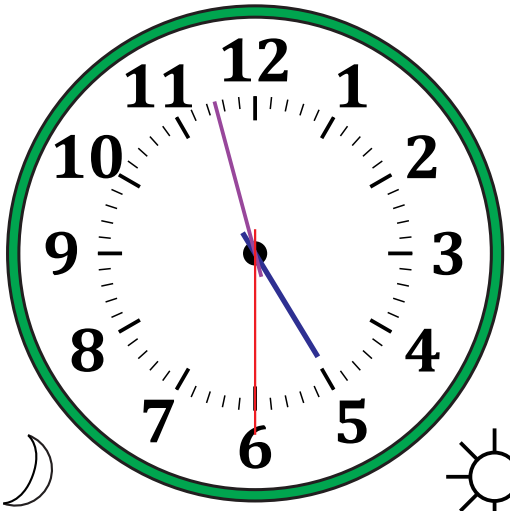

Medianoche Mediodía

4:57:30 AM

4.

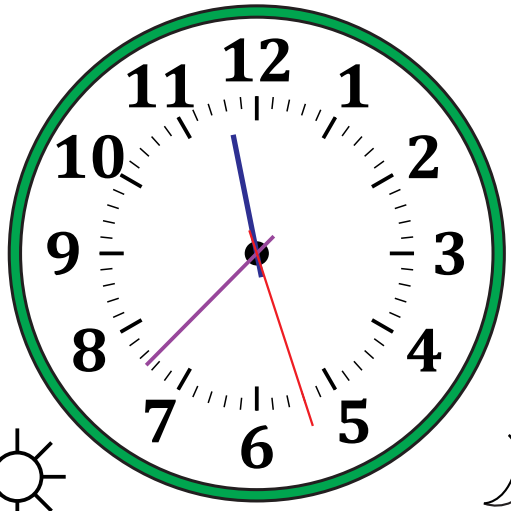

Mediodía Medianoche

11:37:27 PM

Dibujar la Hora en Relojes Analógicos (I)

Nombre: _____ Fecha: _____

Dibuje cada hora en el reloj que tiene encima.

1.

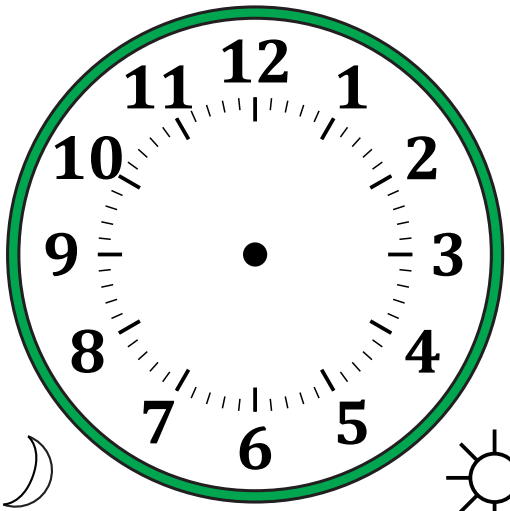

Medianoche Mediodía

8:38:27 AM

2.

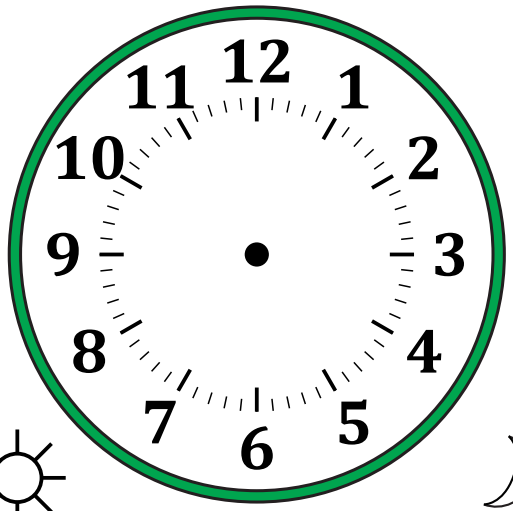

Mediodía Medianoche

11:18:40 PM

3.

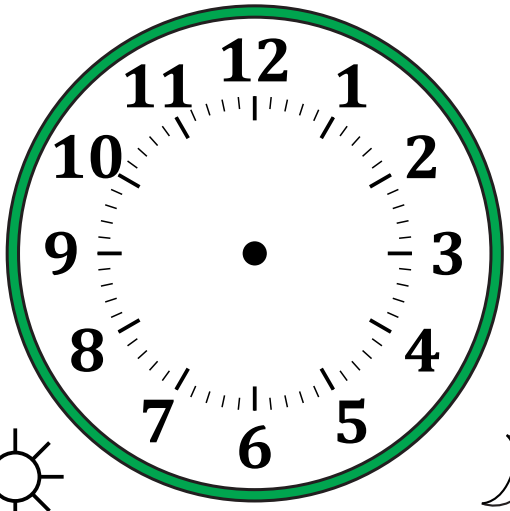

Mediodía Medianoche

4:07:39 PM

4.

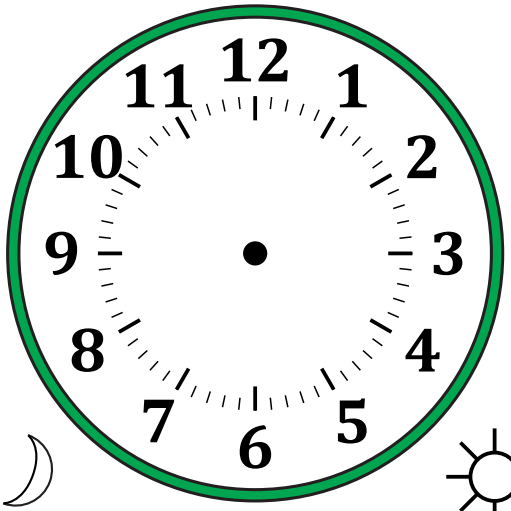

Medianoche Mediodía

12:16:23 AM

Dibujar la Hora en Relojes Analógicos (I) Respuestas

Nombre: _____ Fecha: _____

Dibuje cada hora en el reloj que tiene encima.

1.

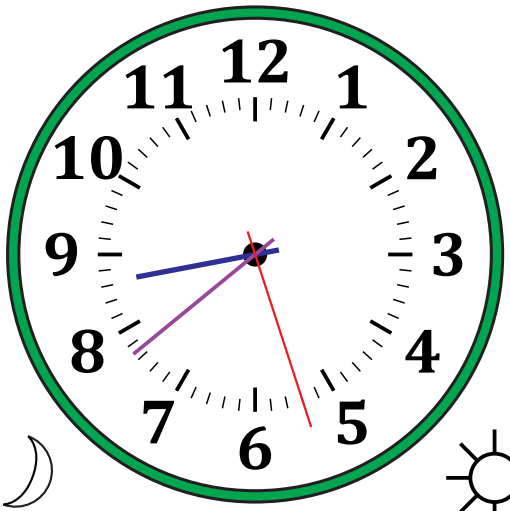

Medianoche Mediodía

8:38:27 AM

2.

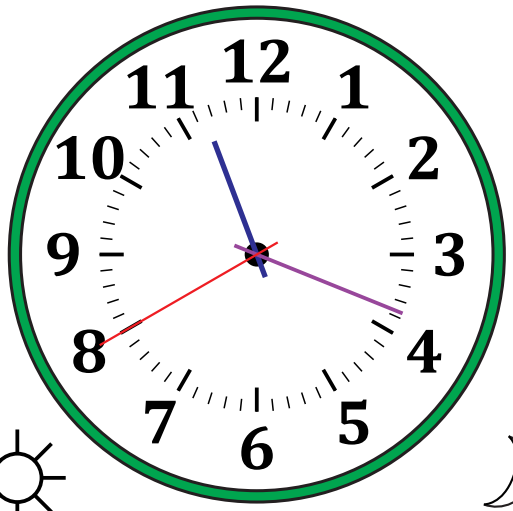

Mediodía Medianoche

11:18:40 PM

3.

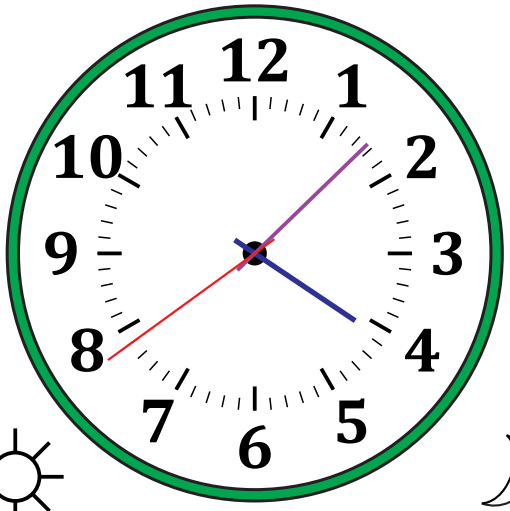

Mediodía Medianoche

4:07:39 PM

4.

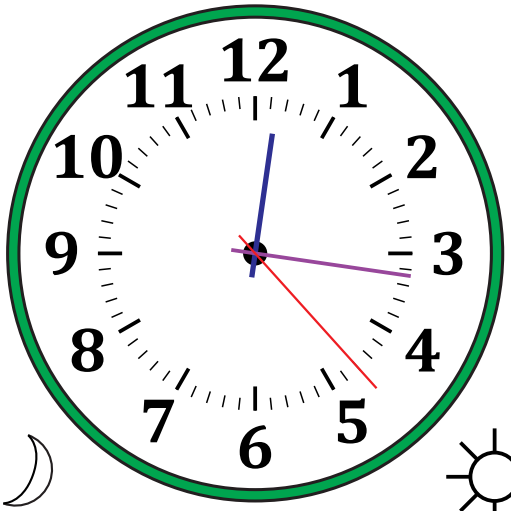

Medianoche Mediodía

12:16:23 AM

Dibujar la Hora en Relojes Analógicos (J)

Nombre: _____ Fecha: _____

Dibuje cada hora en el reloj que tiene encima.

1.

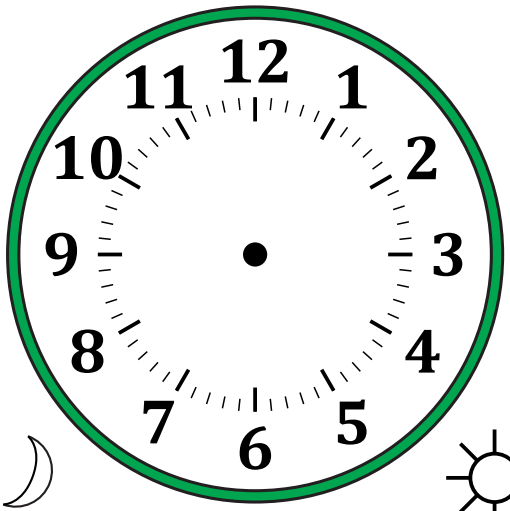

Medianoche Mediodía

7:01:35 AM

2.

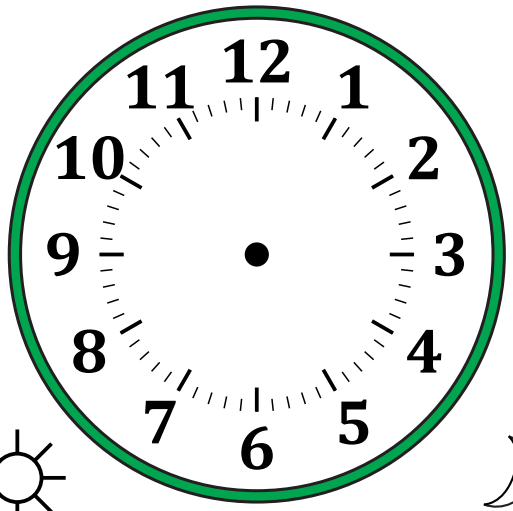

Mediodía Medianoche

12:32:05 PM

3.

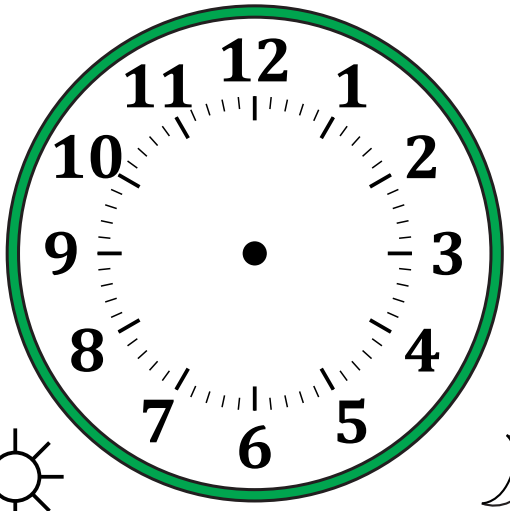

Mediodía Medianoche

6:54:57 PM

4.

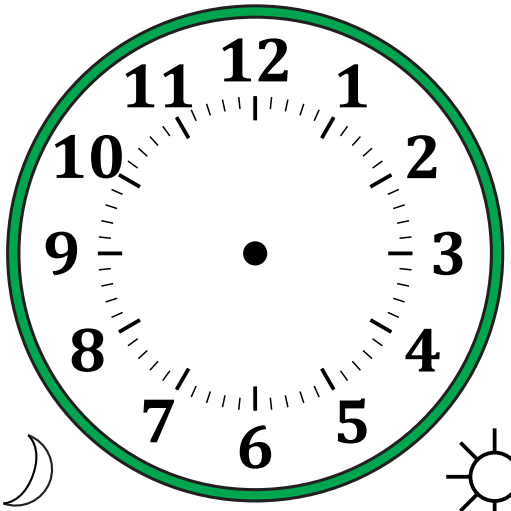

Medianoche Mediodía

3:37:45 AM

Dibujar la Hora en Relojes Analógicos (J) Respuestas

Nombre: _____ Fecha: _____

Dibuje cada hora en el reloj que tiene encima.

1.

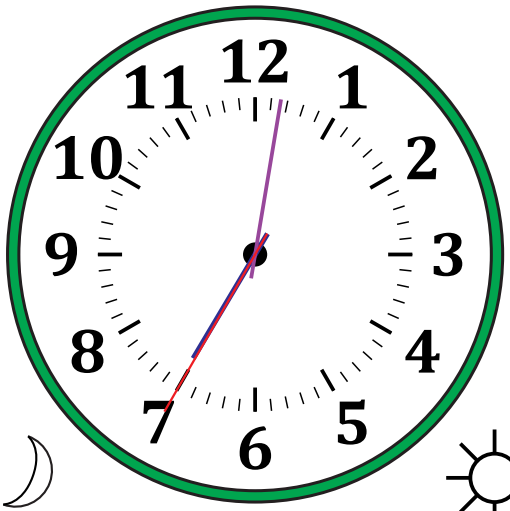

Medianoche Mediodía

7:01:35 AM

2.

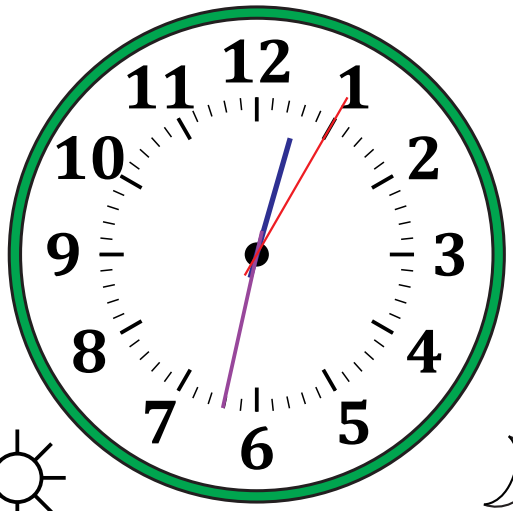

Mediodía Medianoche

12:32:05 PM

3.

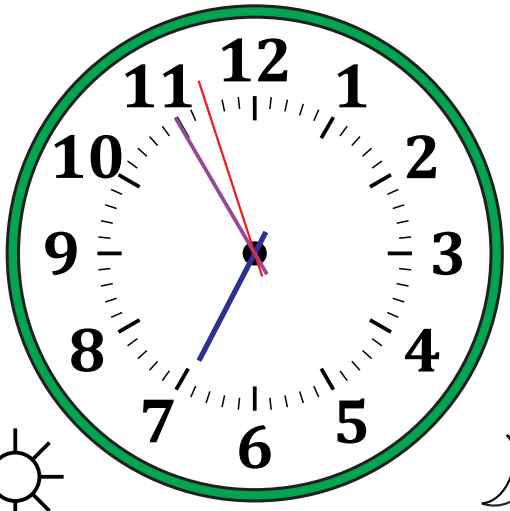

Mediodía Medianoche

6:54:57 PM

4.

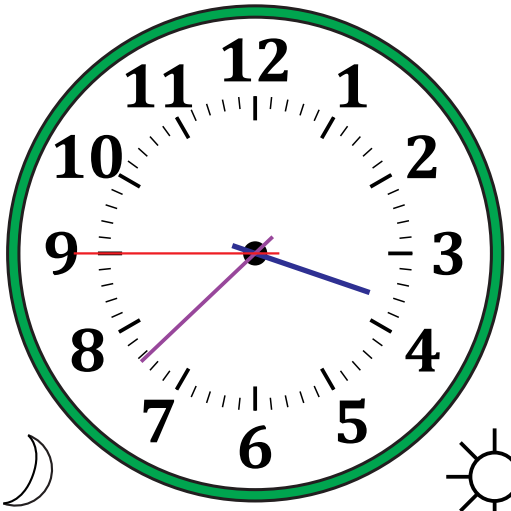

Medianoche Mediodía

3:37:45 AM