Dibujar la Hora en Relojes Analógicos (E)

Nombre: _____ Fecha: _____

Dibuje cada hora en el reloj que tiene encima.

1.

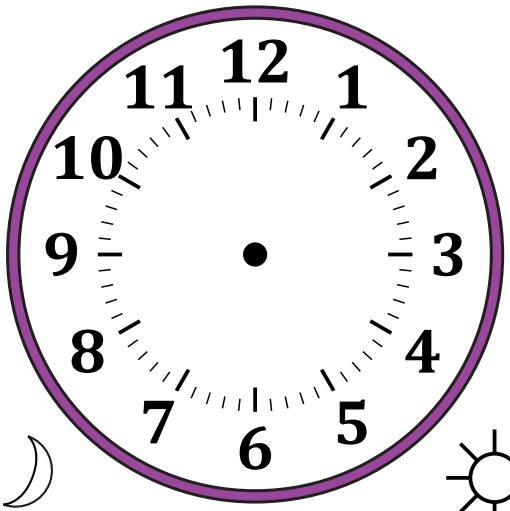

Medianoche Mediodía

12:35 AM

2.

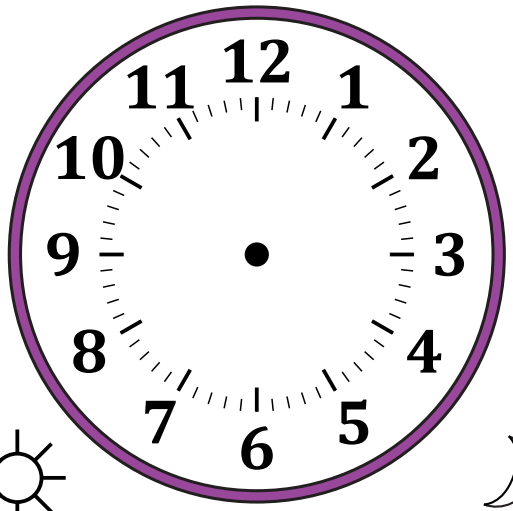

Mediodía Medianoche

2:50 PM

3.

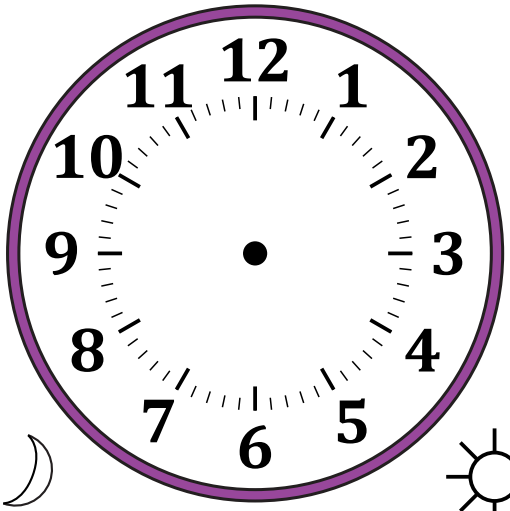

Medianoche Mediodía

6:20 AM

4.

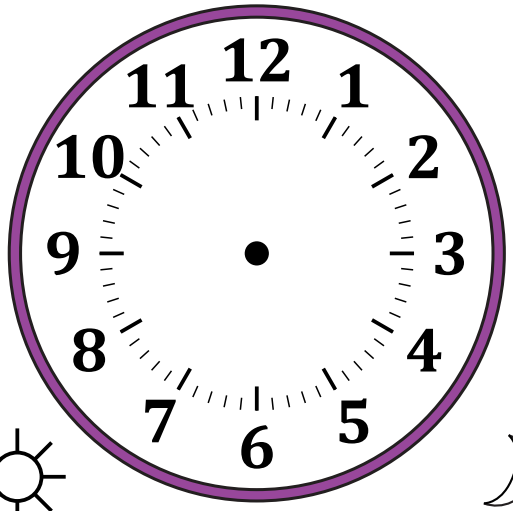

Mediodía Medianoche

8:05 PM

Dibujar la Hora en Relojes Analógicos (E) Respuestas

Nombre: _____ Fecha: _____

Dibuje cada hora en el reloj que tiene encima.

1.

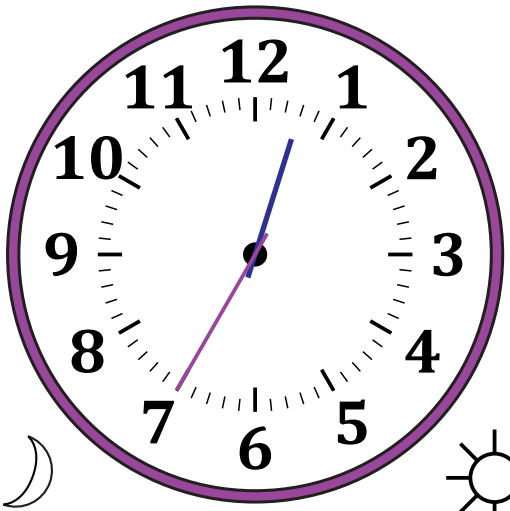

Medianoche Mediodía

12:35 AM

2.

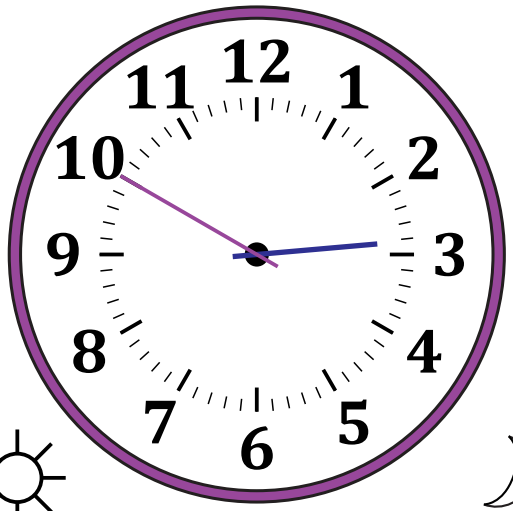

Mediodía Medianoche

2:50 PM

3.

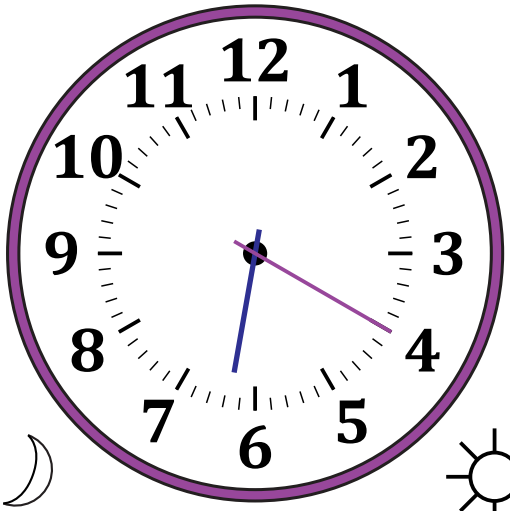

Medianoche Mediodía

6:20 AM

4.

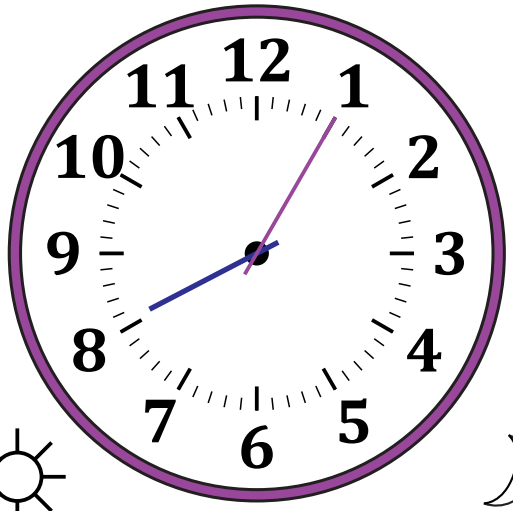

Mediodía Medianoche

8:05 PM