Dibujar la Hora en Relojes Analógicos (B)

Nombre: _____ Fecha: _____

Dibuje cada hora en el reloj que tiene encima.

1.

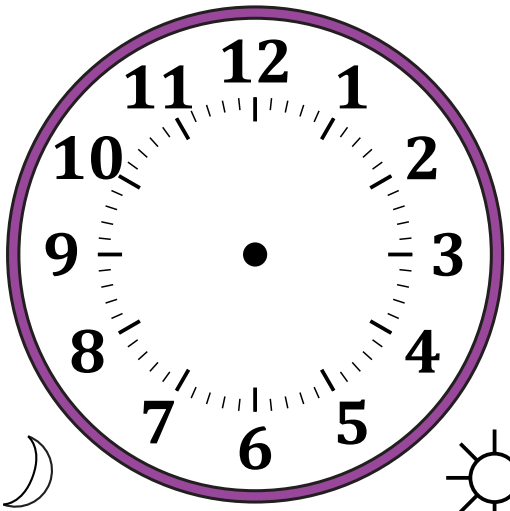

Medianoche Mediodía

9:30 AM

2.

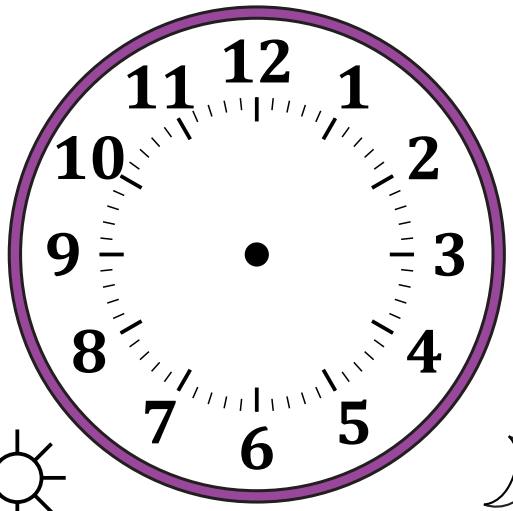

Mediodía Medianoche

7:15 PM

3.

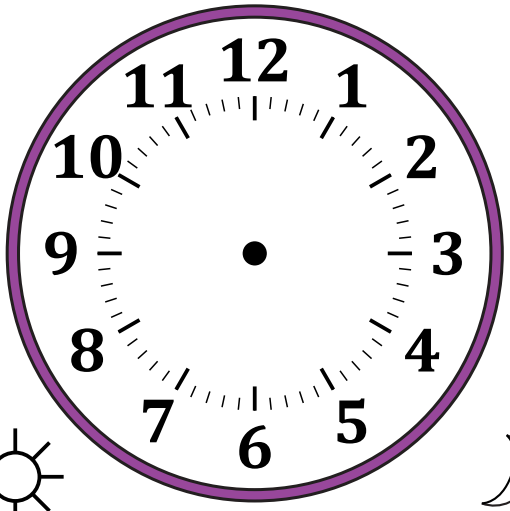

Mediodía Medianoche

4:00 PM

4.

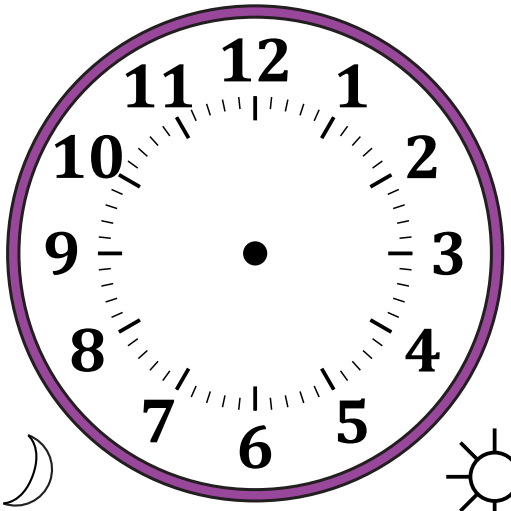

Medianoche Mediodía

1:45 AM

Dibujar la Hora en Relojes Analógicos (B) Respuestas

Nombre: _____ Fecha: _____

Dibuje cada hora en el reloj que tiene encima.

1.

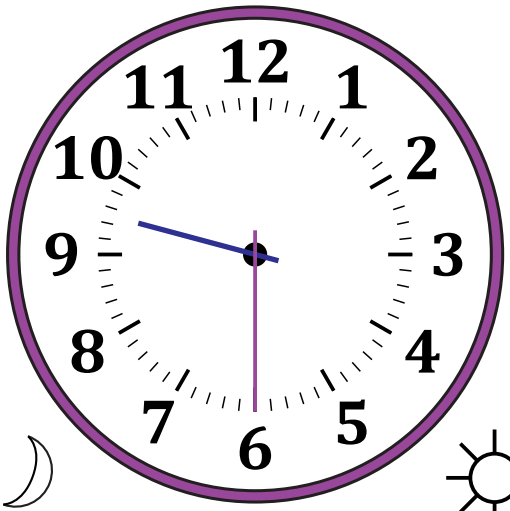

Medianoche Mediodía

9:30 AM

2.

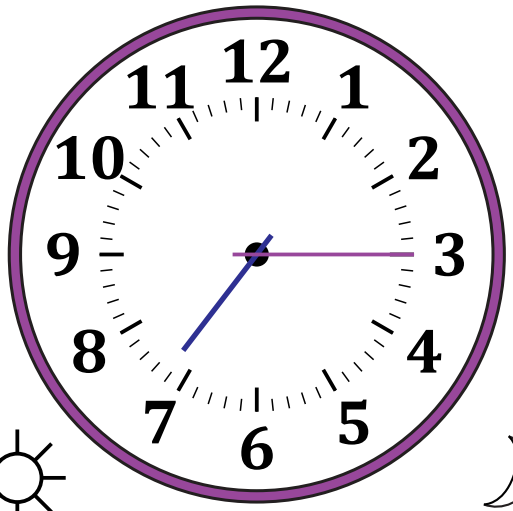

Mediodía Medianoche

7:15 PM

3.

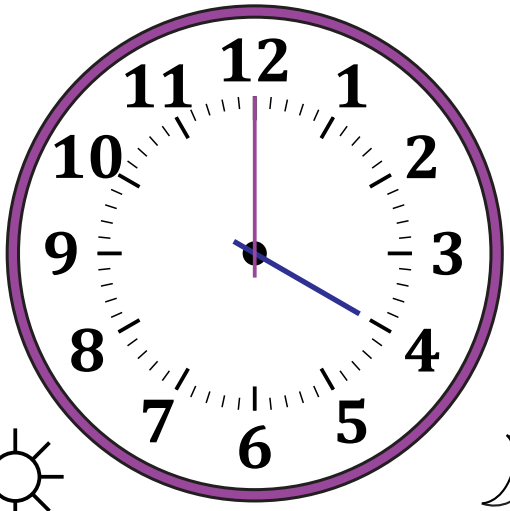

Mediodía Medianoche

4:00 PM

4.

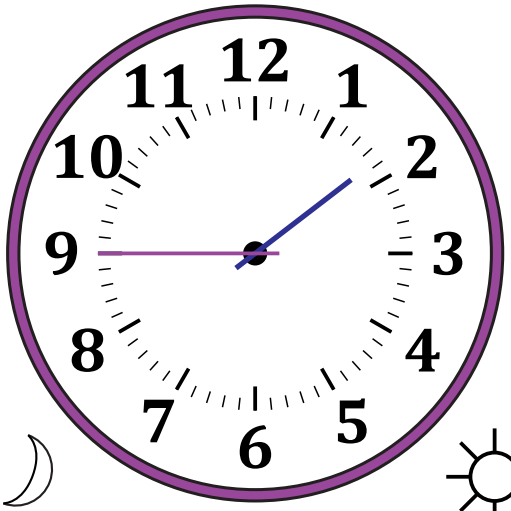

Medianoche Mediodía

1:45 AM