Dibujar la Hora en Relojes Analógicos (F)

Nombre: _____ Fecha: _____

Dibuje cada hora en el reloj que tiene encima.

1.

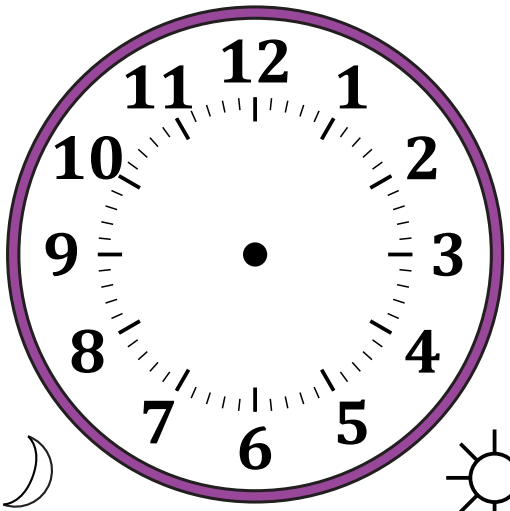

Medianoche Mediodía

8:00 AM

2.

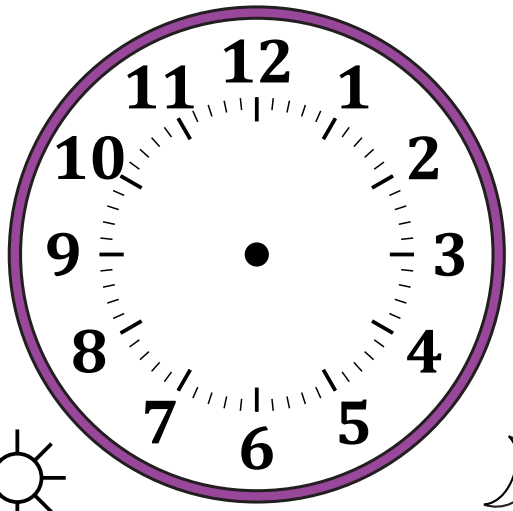

Mediodía Medianoche

1:45 PM

3.

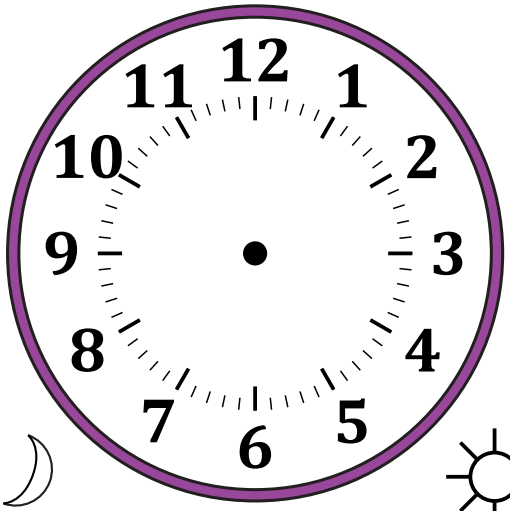

Medianoche Mediodía

2:30 AM

4.

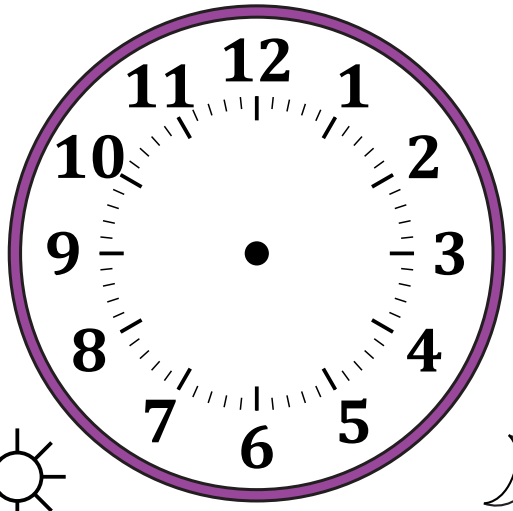

Mediodía Medianoche

9:15 PM

Dibujar la Hora en Relojes Analógicos (F) Respuestas

Nombre: _____ Fecha: _____

Dibuje cada hora en el reloj que tiene encima.

1.

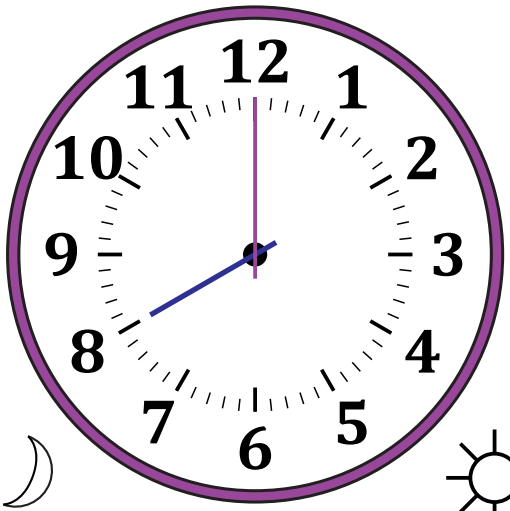

Medianoche Mediodía

8:00 AM

2.

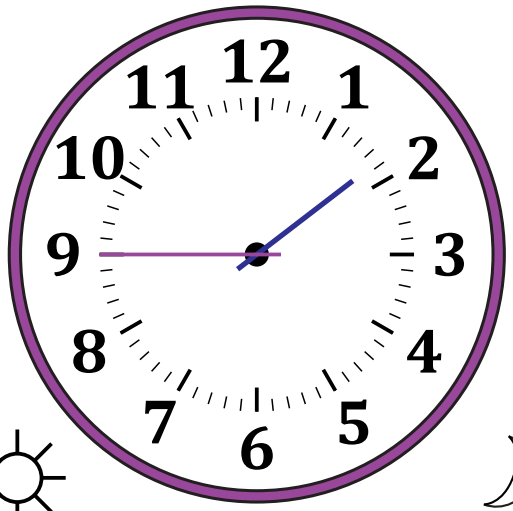

Mediodía Medianoche

1:45 PM

3.

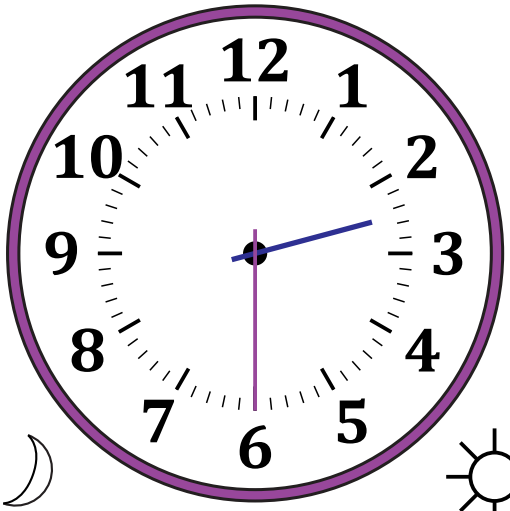

Medianoche Mediodía

2:30 AM

4.

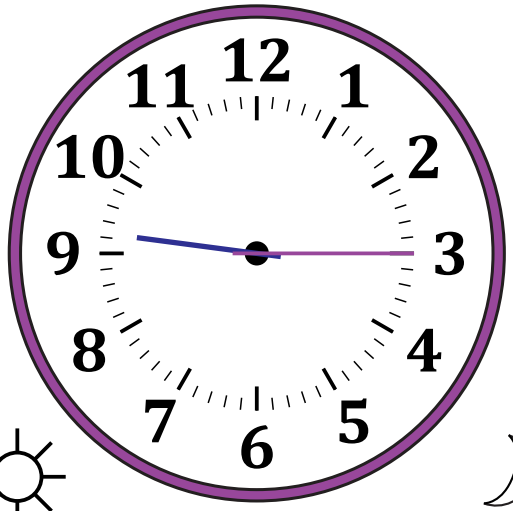

Mediodía Medianoche

9:15 PM