Dibujar la Hora en Relojes Analógicos (G)

Nombre: _____ Fecha: _____

Dibuje cada hora en el reloj que tiene encima.

1.

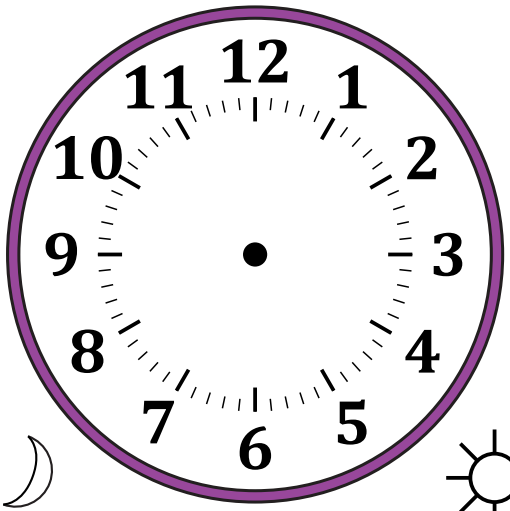

Medianoche Mediodía

2:15 AM

2.

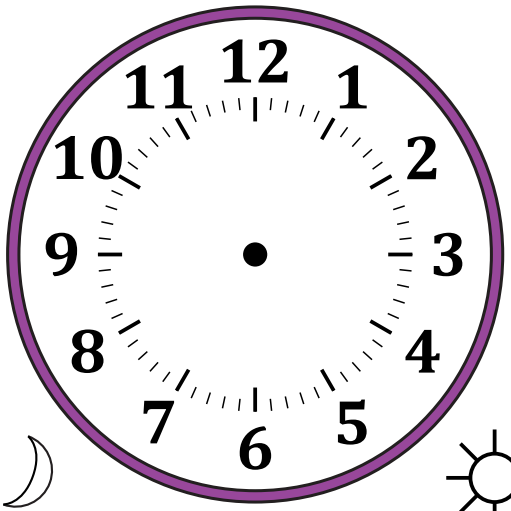

Medianoche Mediodía

8:45 AM

3.

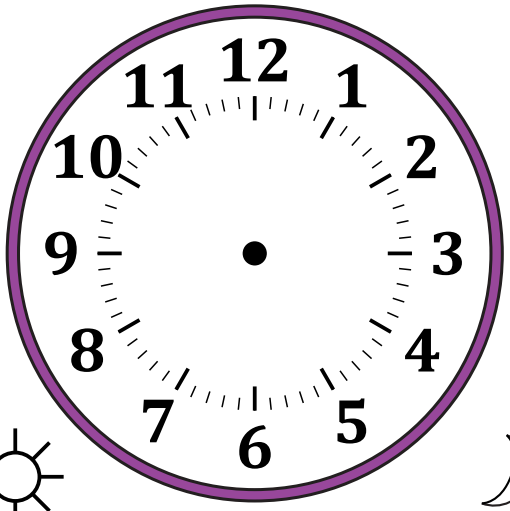

Mediodía Medianoche

4:30 PM

4.

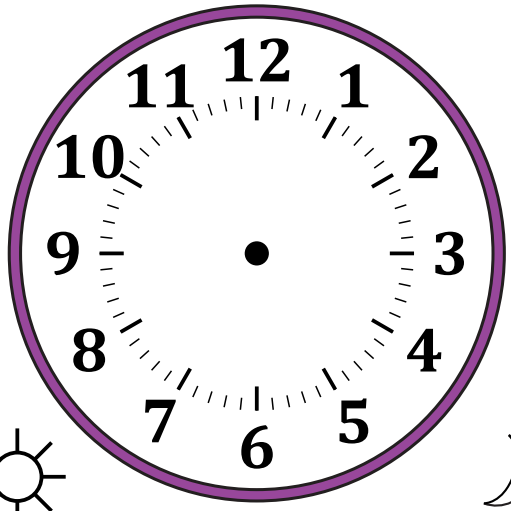

Mediodía Medianoche

6:00 PM

Dibujar la Hora en Relojes Analógicos (G) Respuestas

Nombre: _____ Fecha: _____

Dibuje cada hora en el reloj que tiene encima.

1.

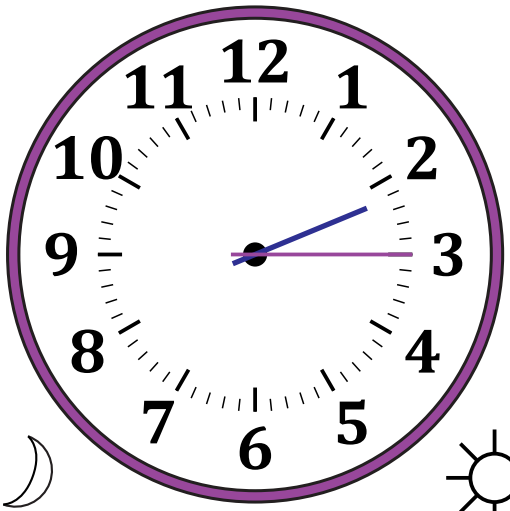

Medianoche Mediodía

2:15 AM

2.

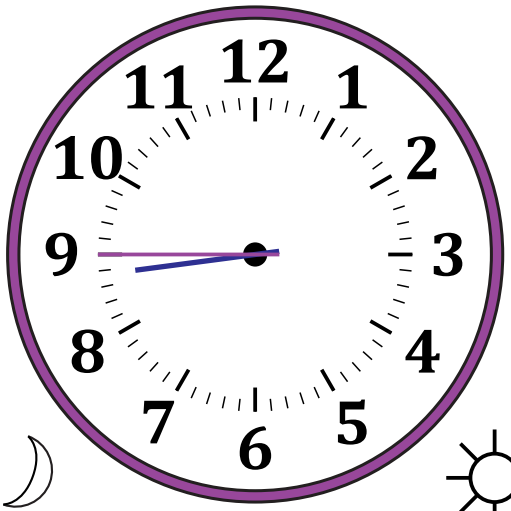

Medianoche Mediodía

8:45 AM

3.

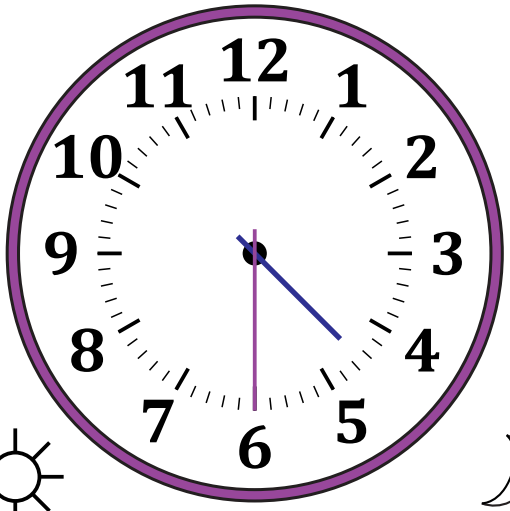

Mediodía Medianoche

4:30 PM

4.

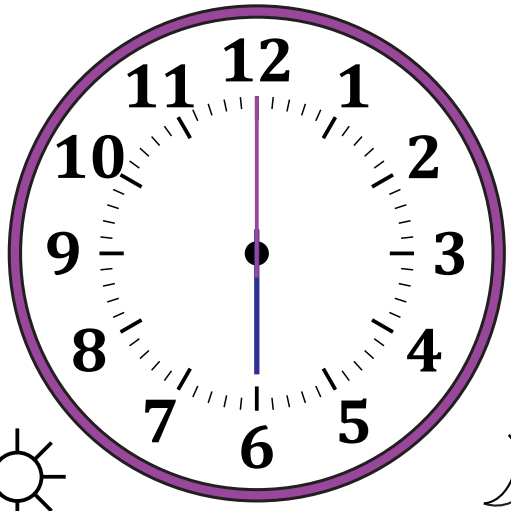

Mediodía Medianoche

6:00 PM