Dibujar la Hora en Relojes Analógicos (J)

Nombre: _____ Fecha: _____

Dibuje cada hora en el reloj que tiene encima.

1.

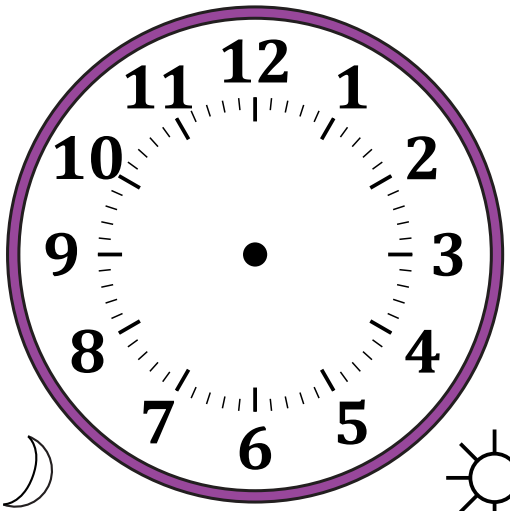

Medianoche Mediodía

11:30 AM

2.

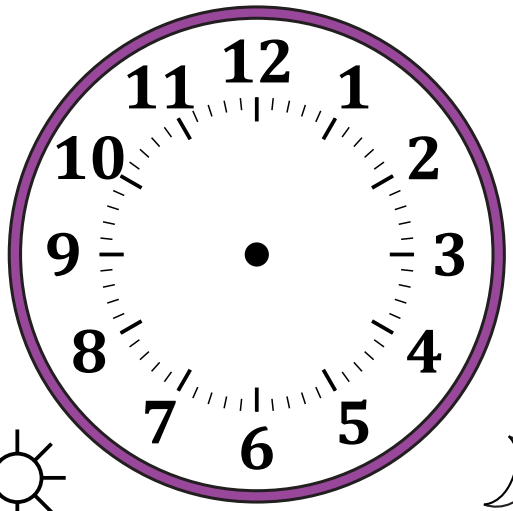

Mediodía Medianoche

2:45 PM

3.

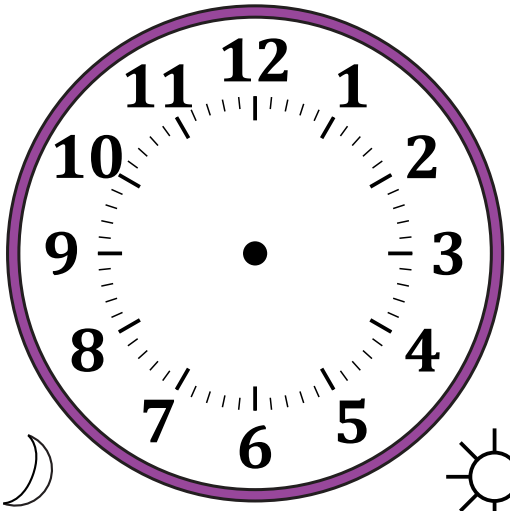

Medianoche Mediodía

5:15 AM

4.

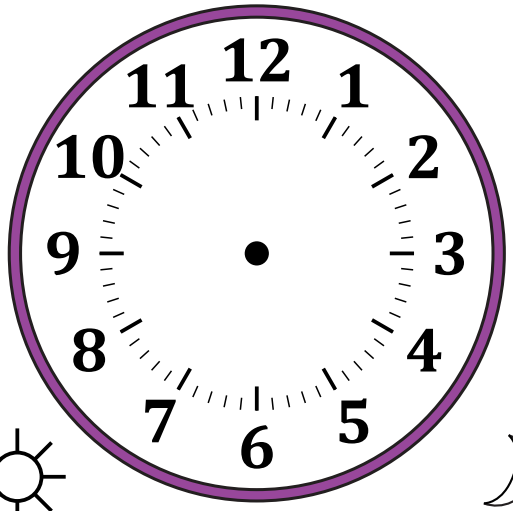

Mediodía Medianoche

6:00 PM

Dibujar la Hora en Relojes Analógicos (J) Respuestas

Nombre: _____ Fecha: _____

Dibuje cada hora en el reloj que tiene encima.

1.

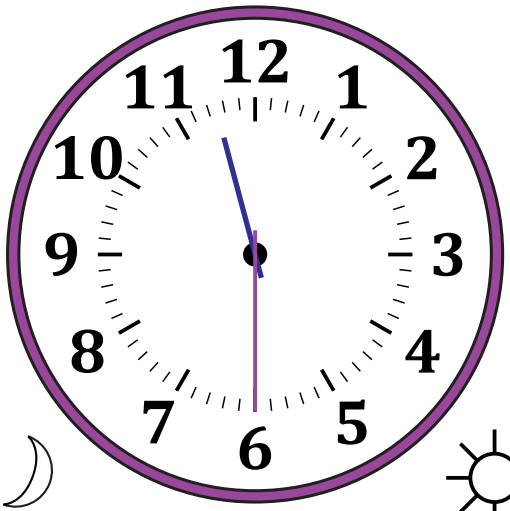

Medianoche Mediodía

11:30 AM

2.

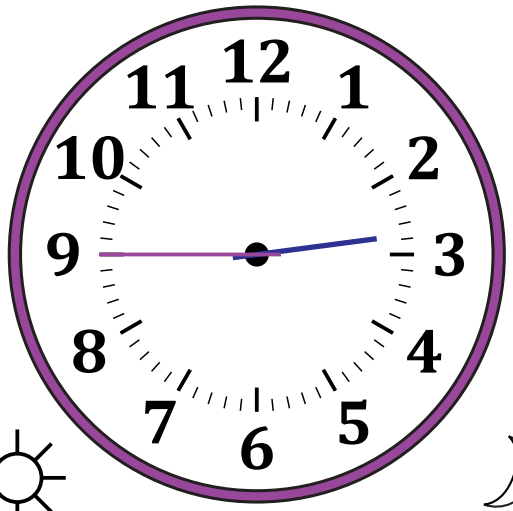

Mediodía Medianoche

2:45 PM

3.

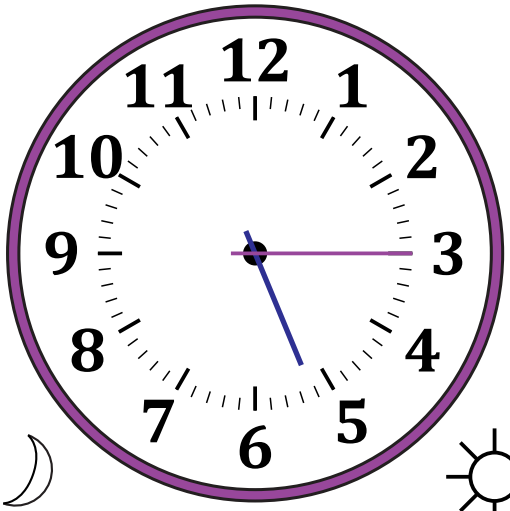

Medianoche Mediodía

5:15 AM

4.

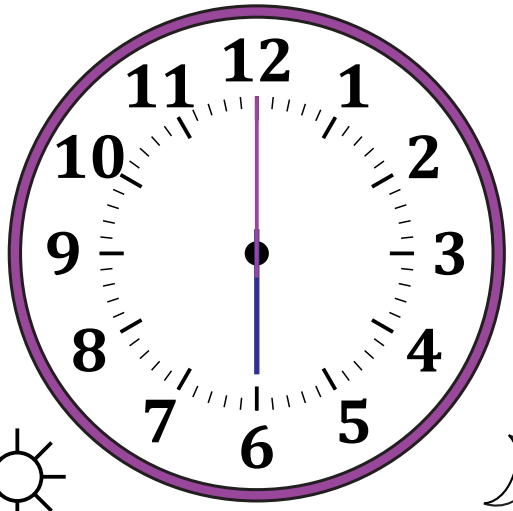

Mediodía Medianoche

6:00 PM