Dibujar la Hora en Relojes Analógicos (A)

Nombre: _____ Fecha: _____

Dibuje cada hora en el reloj que tiene encima.

1.

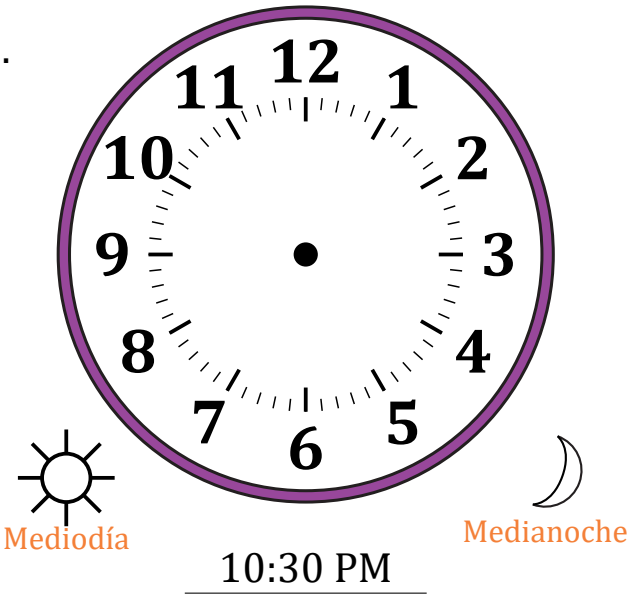

10:30 PM

2.

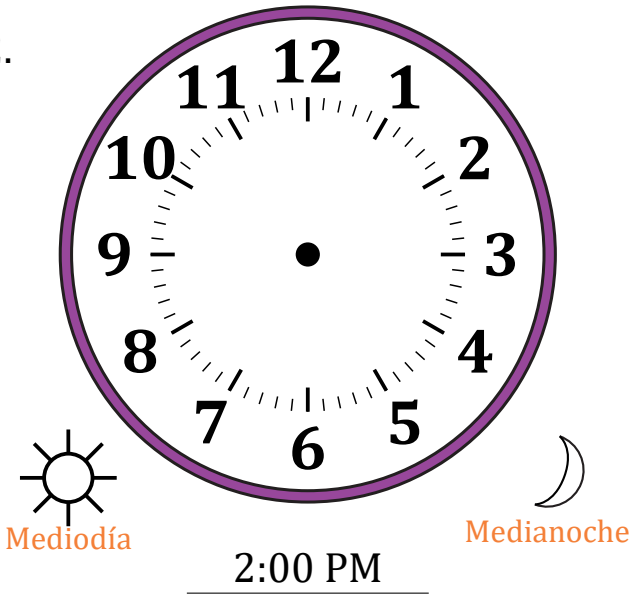

2:00 PM

3.

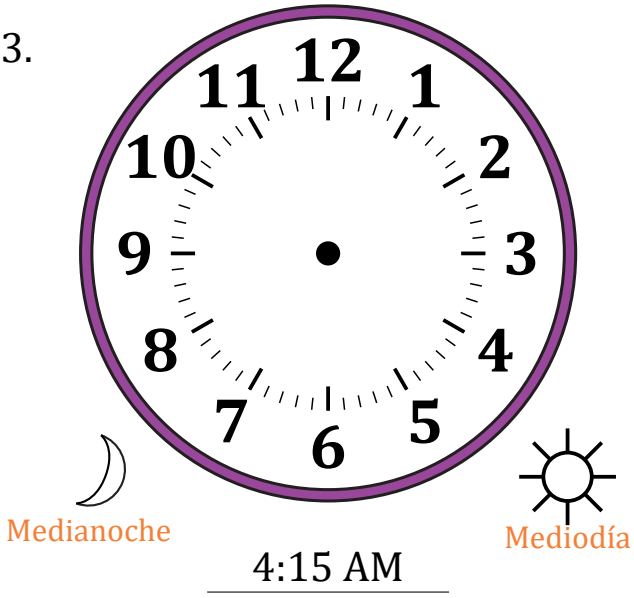

4:15 AM

4.

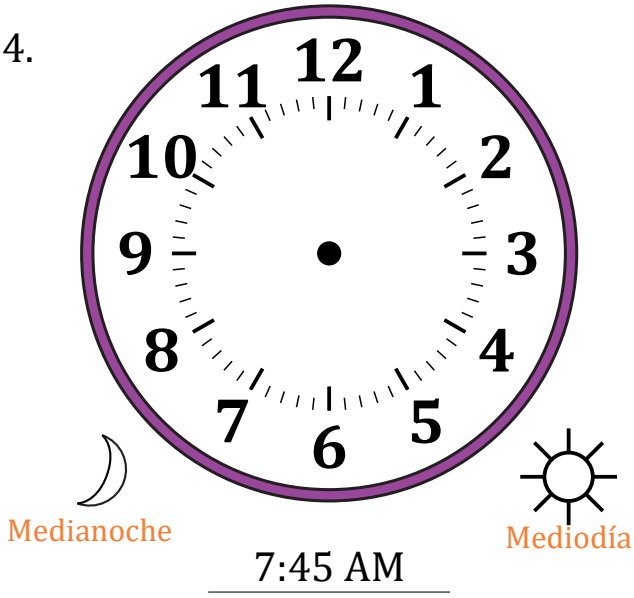

7:45 AM

Dibujar la Hora en Relojes Analógicos (A) Respuestas

Nombre: _____ Fecha: _____

Dibuje cada hora en el reloj que tiene encima.

1.

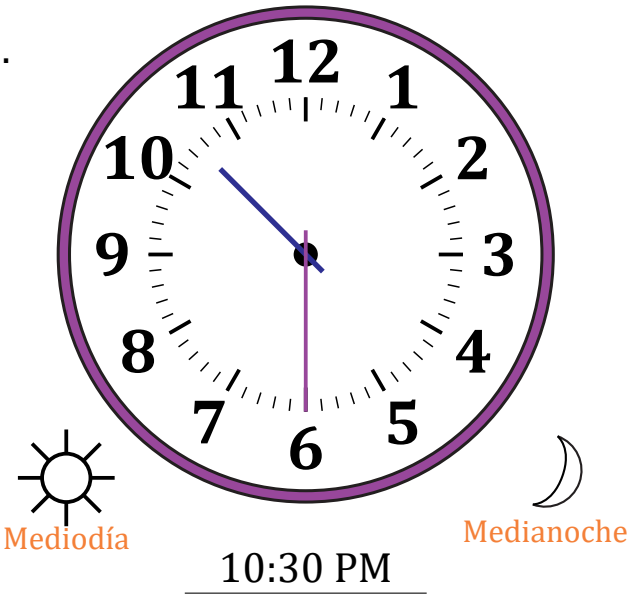

10:30 PM

2.

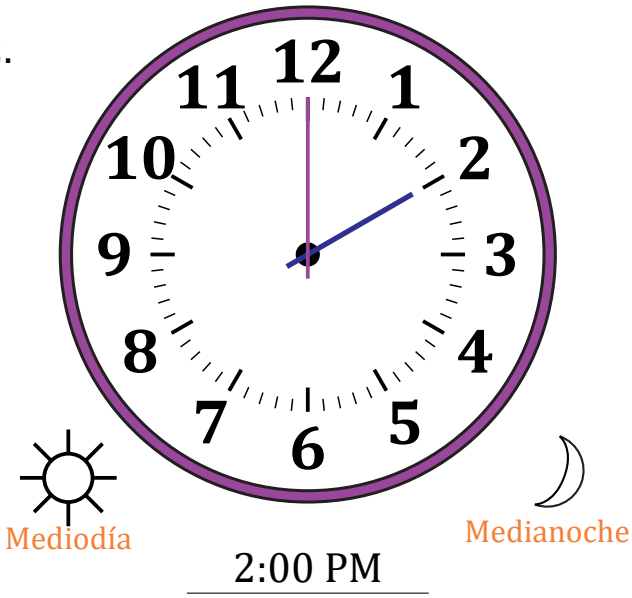

2:00 PM

3.

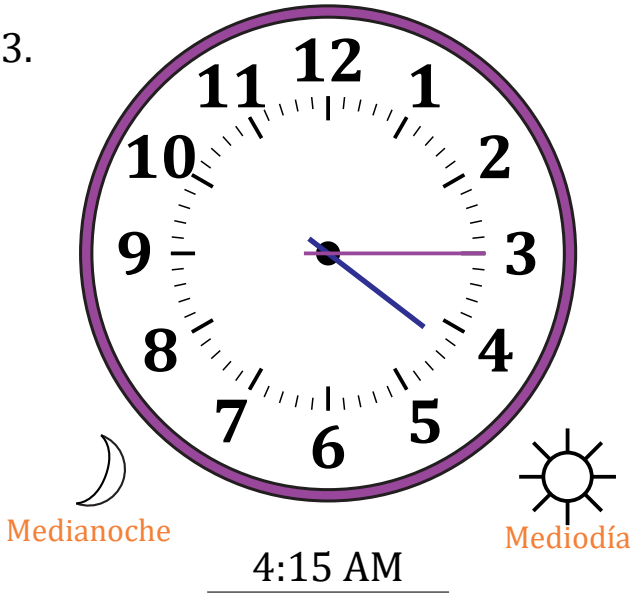

4:15 AM

4.

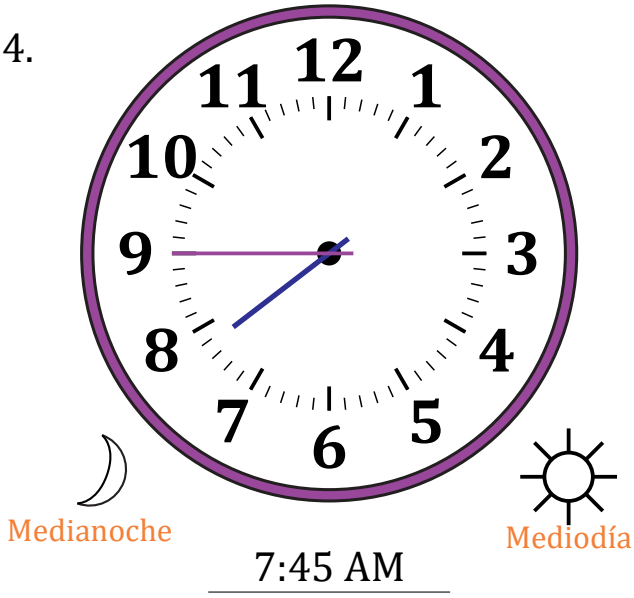

7:45 AM

Dibujar la Hora en Relojes Analógicos (B)

Nombre: _____ Fecha: _____

Dibuje cada hora en el reloj que tiene encima.

1.

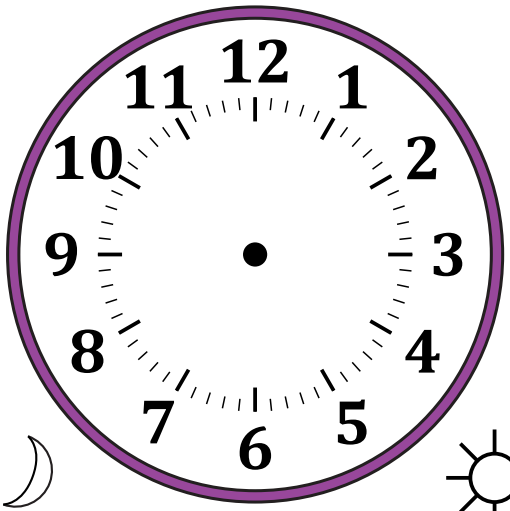

Medianoche Mediodía

9:30 AM

2.

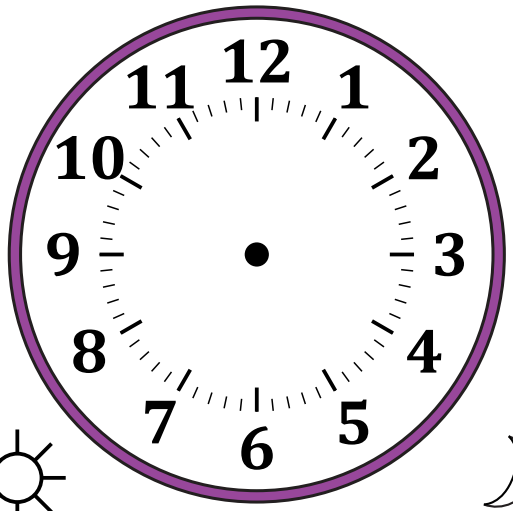

Mediodía Medianoche

7:15 PM

3.

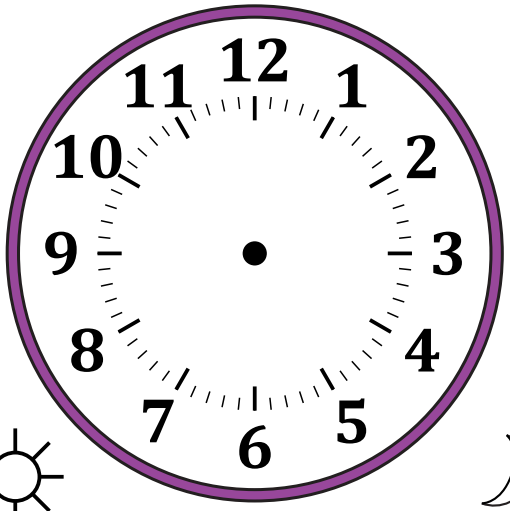

Mediodía Medianoche

4:00 PM

4.

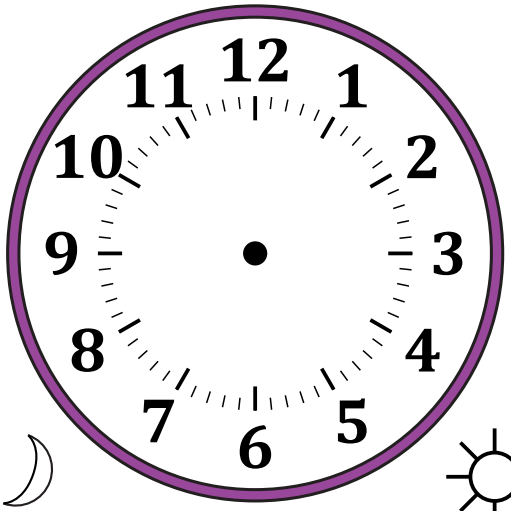

Medianoche Mediodía

1:45 AM

Dibujar la Hora en Relojes Analógicos (B) Respuestas

Nombre: _____ Fecha: _____

Dibuje cada hora en el reloj que tiene encima.

1.

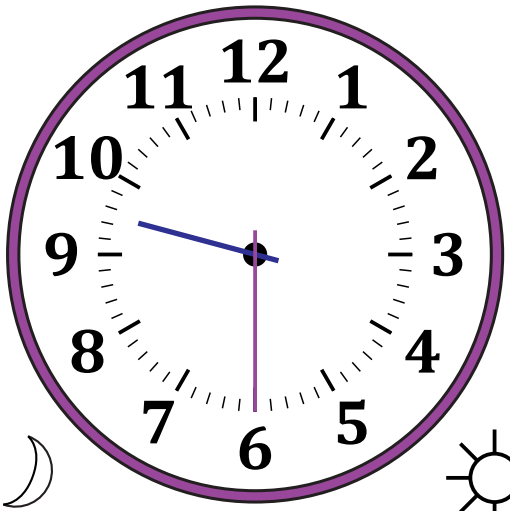

Medianoche Mediodía

9:30 AM

2.

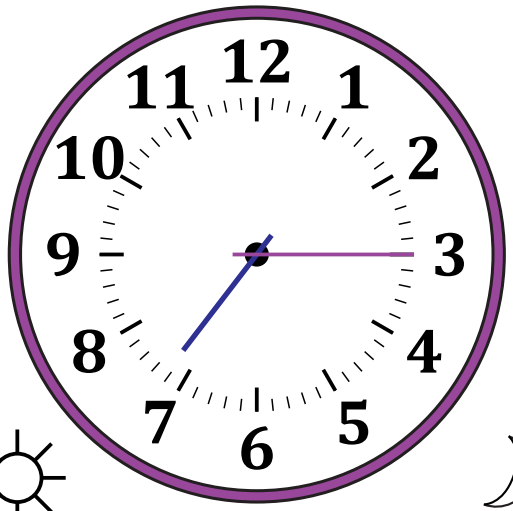

Mediodía Medianoche

7:15 PM

3.

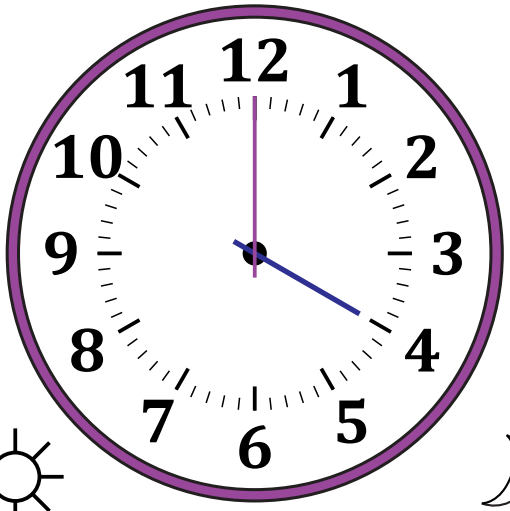

Mediodía Medianoche

4:00 PM

4.

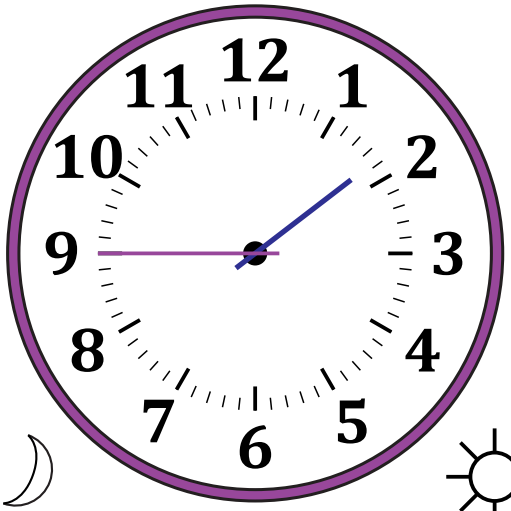

Medianoche Mediodía

1:45 AM

Dibujar la Hora en Relojes Analógicos (C)

Nombre: _____ Fecha: _____

Dibuje cada hora en el reloj que tiene encima.

1.

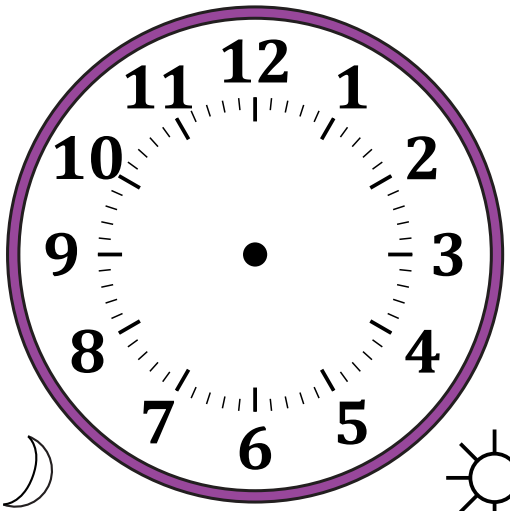

Medianoche Mediodía

2:00 AM

2.

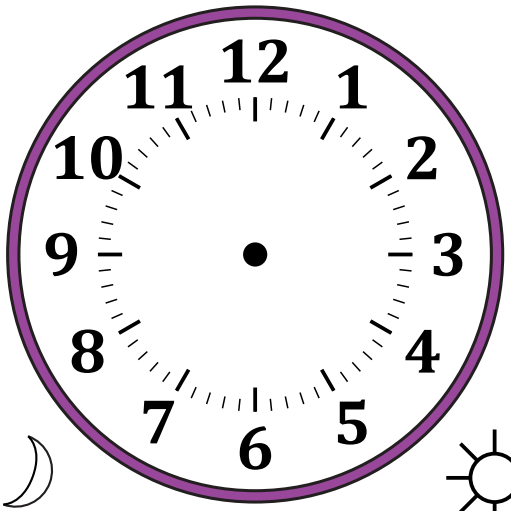

Medianoche Mediodía

8:45 AM

3.

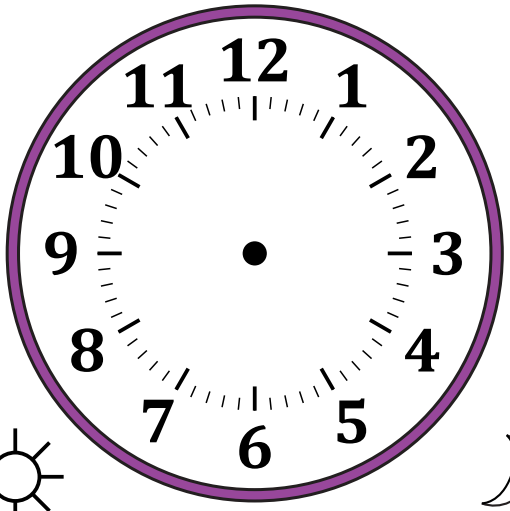

Mediodía Medianoche

6:30 PM

4.

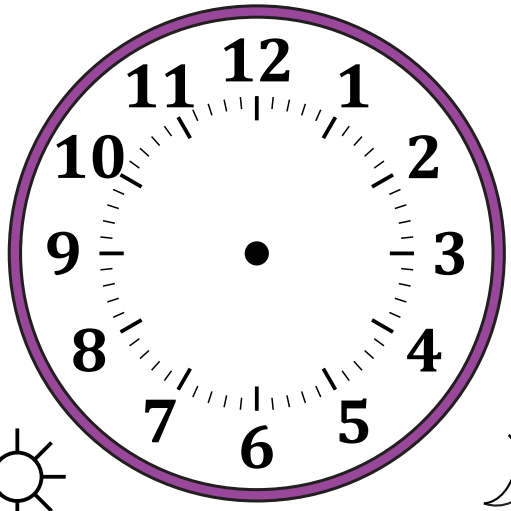

Mediodía Medianoche

2:15 PM

Dibujar la Hora en Relojes Analógicos (C) Respuestas

Nombre: _____ Fecha: _____

Dibuje cada hora en el reloj que tiene encima.

1.

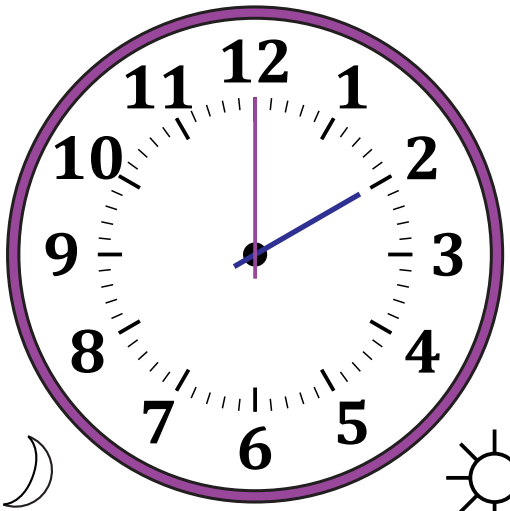

Medianoche Mediodía

2:00 AM

2.

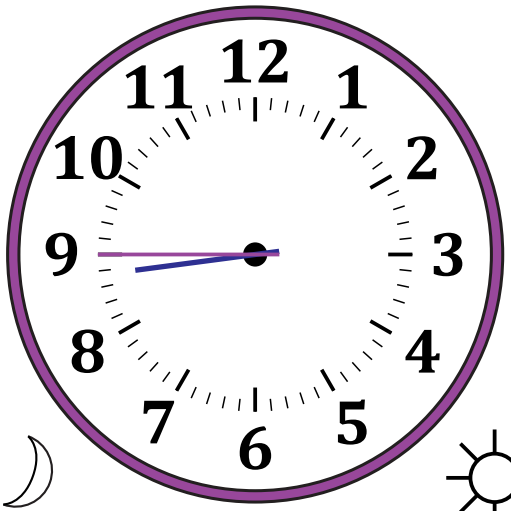

Medianoche Mediodía

8:45 AM

3.

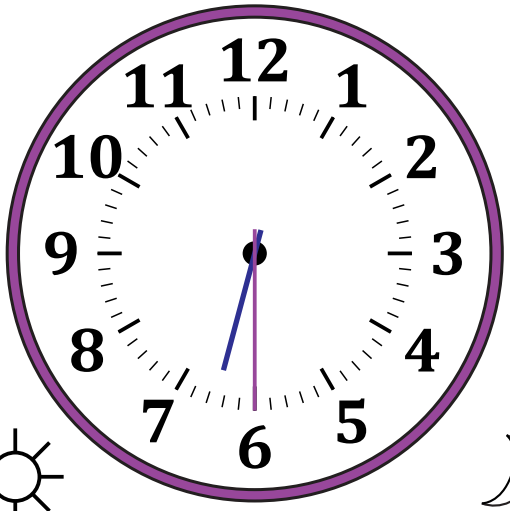

Mediodía Medianoche

6:30 PM

4.

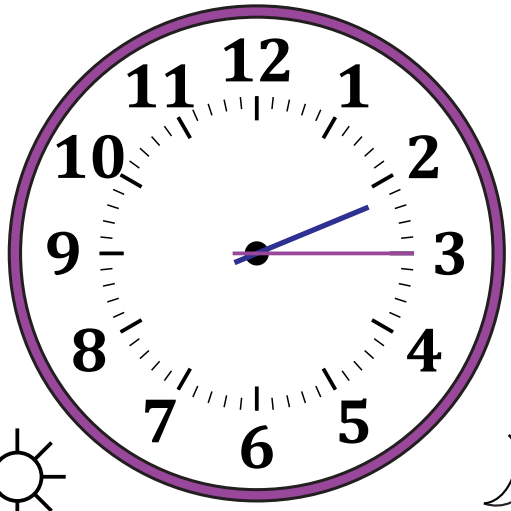

Mediodía Medianoche

2:15 PM

Dibujar la Hora en Relojes Analógicos (D)

Nombre: _____ Fecha: _____

Dibuje cada hora en el reloj que tiene encima.

1.

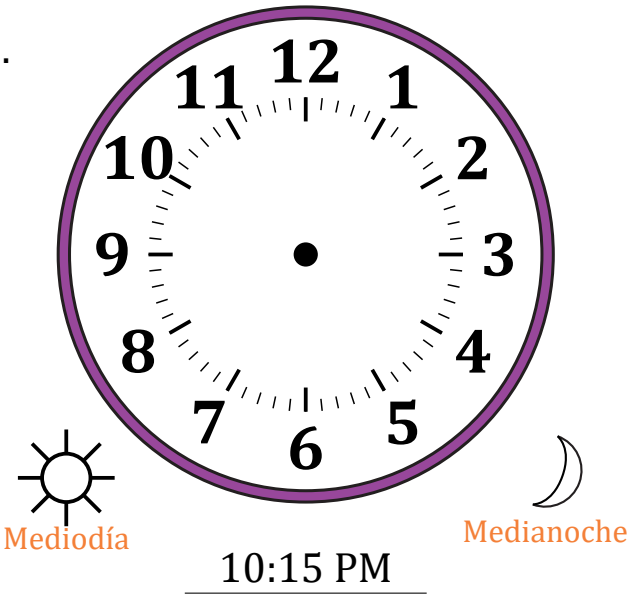

10:15 PM

2.

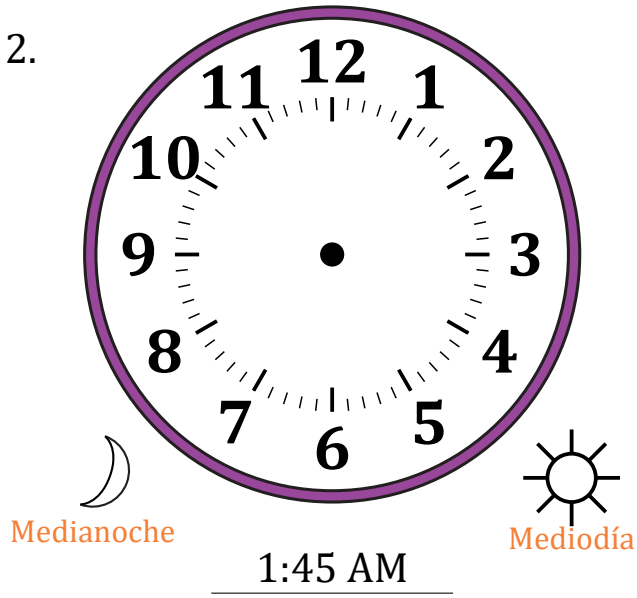

1:45 AM

3.

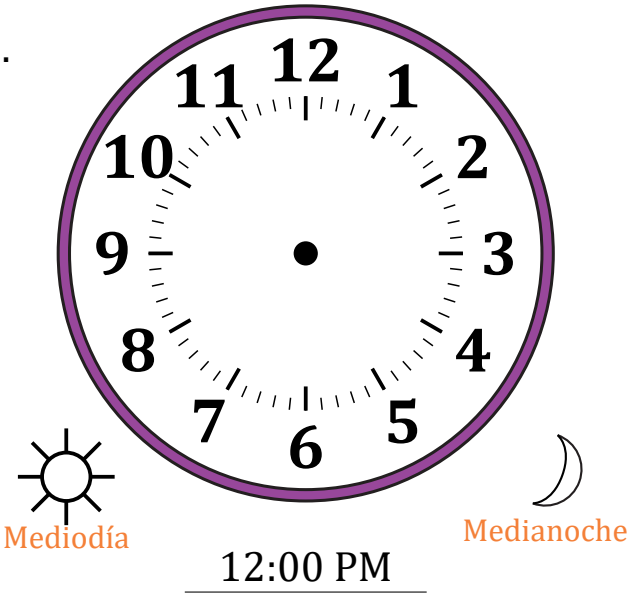

12:00 PM

4.

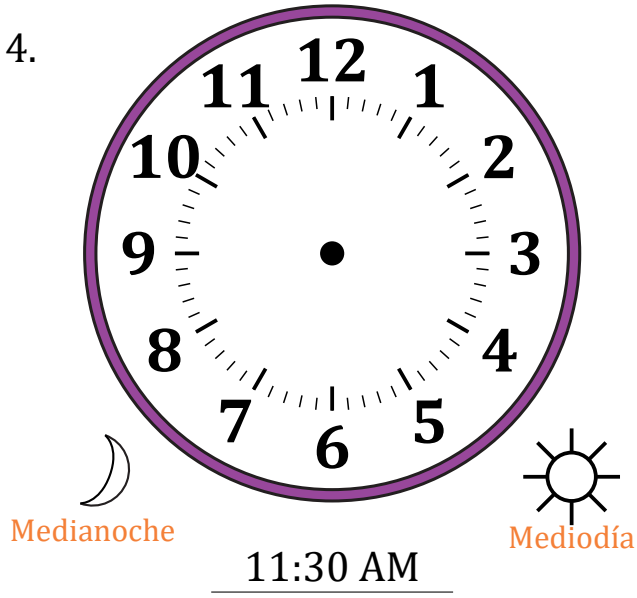

11:30 AM

Dibujar la Hora en Relojes Analógicos (D) Respuestas

Nombre: _____ Fecha: _____

Dibuje cada hora en el reloj que tiene encima.

1.

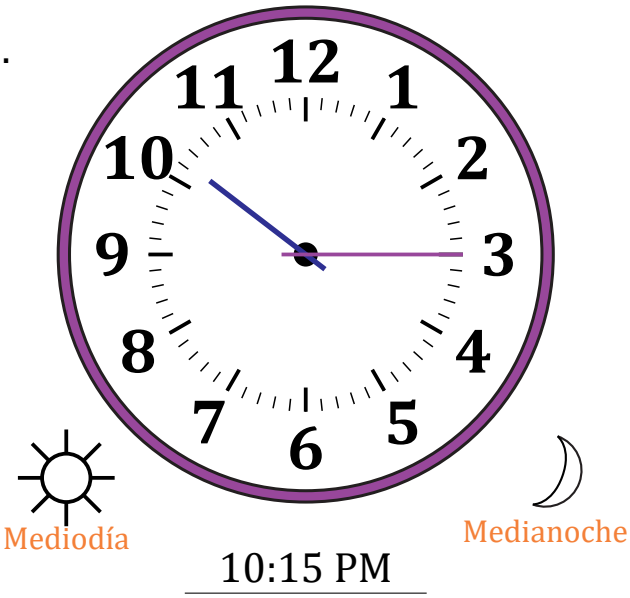

10:15 PM

2.

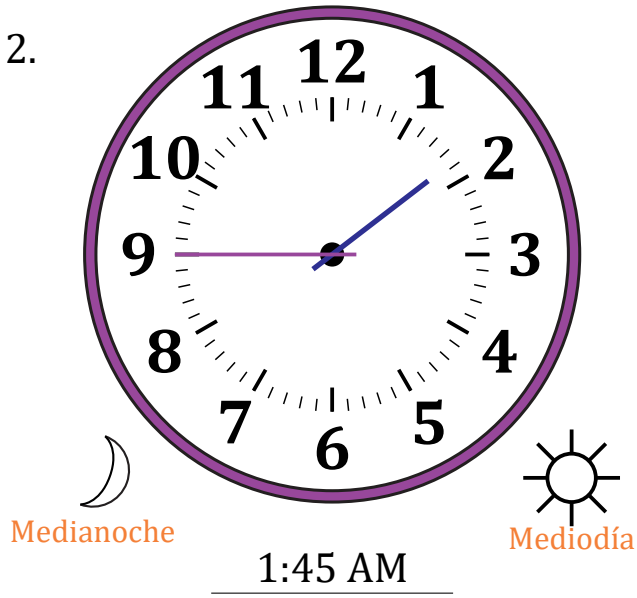

1:45 AM

3.

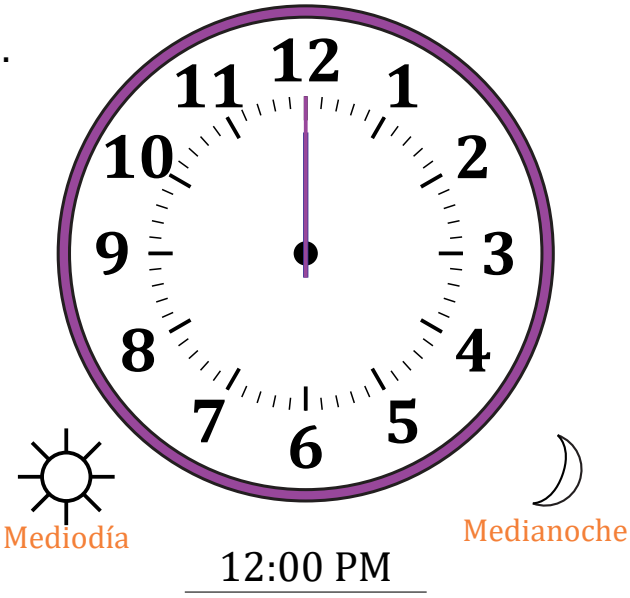

12:00 PM

4.

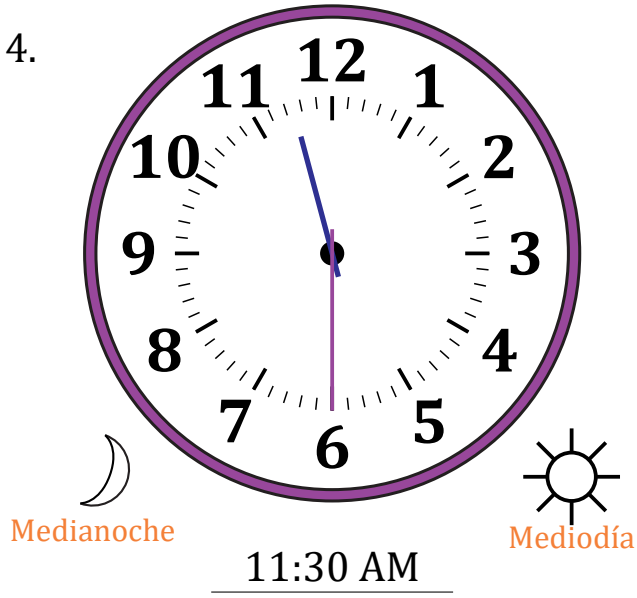

11:30 AM

Dibujar la Hora en Relojes Analógicos (E)

Nombre: _____ Fecha: _____

Dibuje cada hora en el reloj que tiene encima.

1.

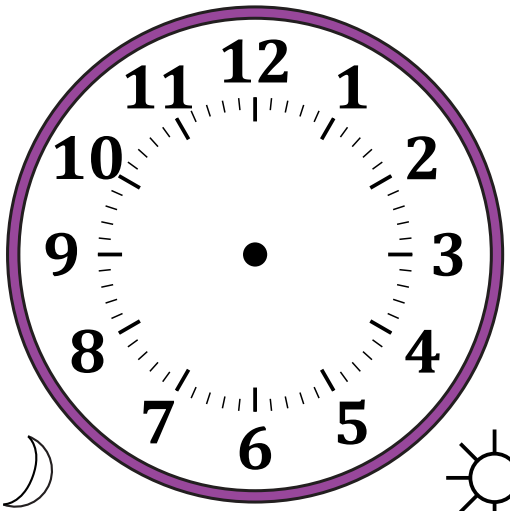

Medianoche Mediodía

11:15 AM

2.

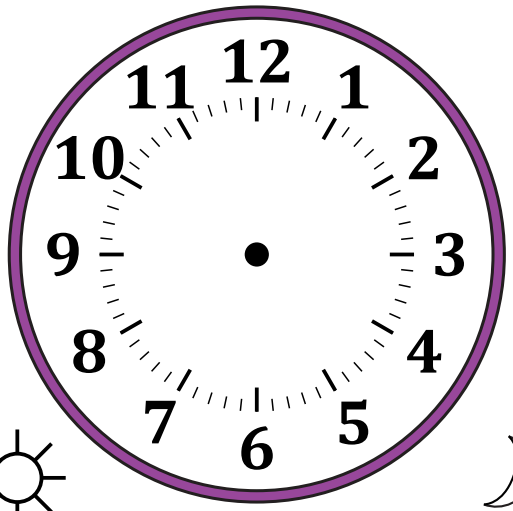

Mediodía Medianoche

2:00 PM

3.

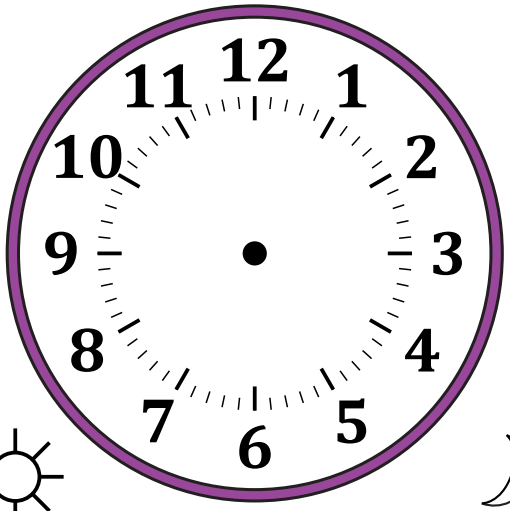

Mediodía Medianoche

11:45 PM

4.

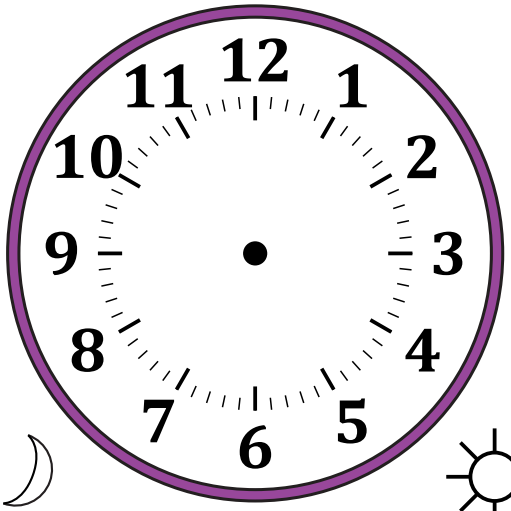

Medianoche Mediodía

12:30 AM

Dibujar la Hora en Relojes Analógicos (E) Respuestas

Nombre: _____ Fecha: _____

Dibuje cada hora en el reloj que tiene encima.

1.

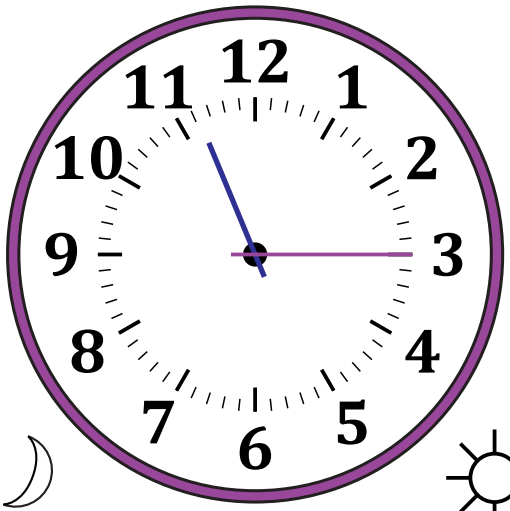

Medianoche Mediodía

11:15 AM

2.

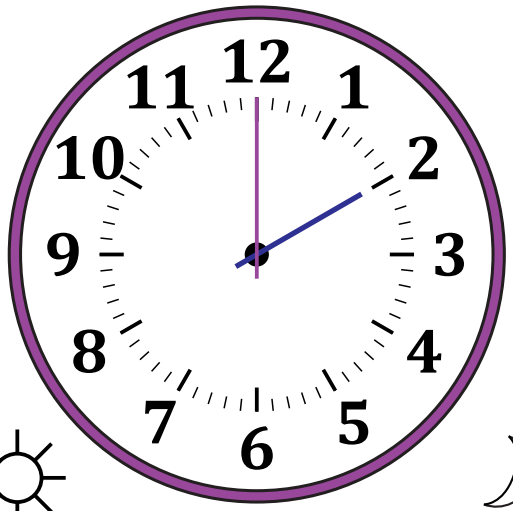

Mediodía Medianoche

2:00 PM

3.

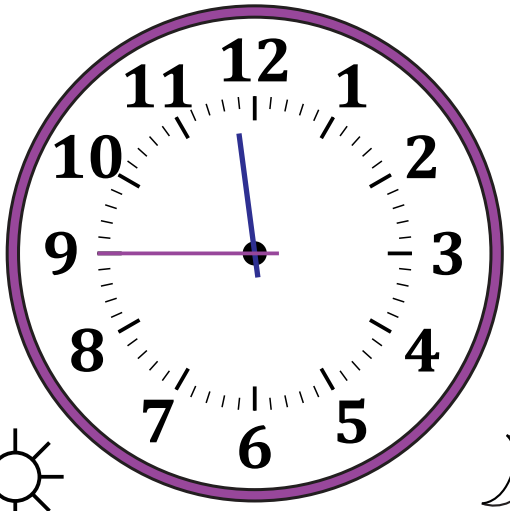

Mediodía Medianoche

11:45 PM

4.

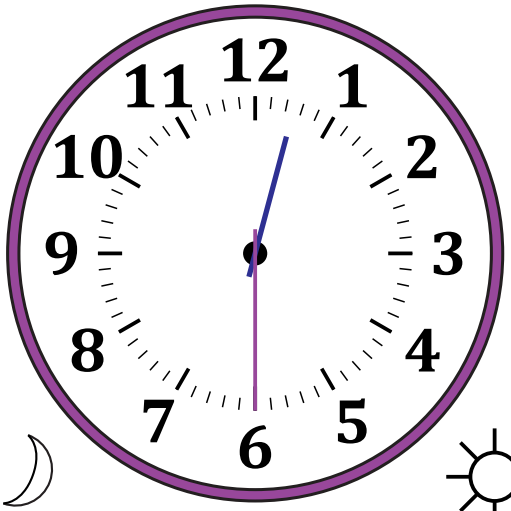

Medianoche Mediodía

12:30 AM

Dibujar la Hora en Relojes Analógicos (F)

Nombre: _____ Fecha: _____

Dibuje cada hora en el reloj que tiene encima.

1.

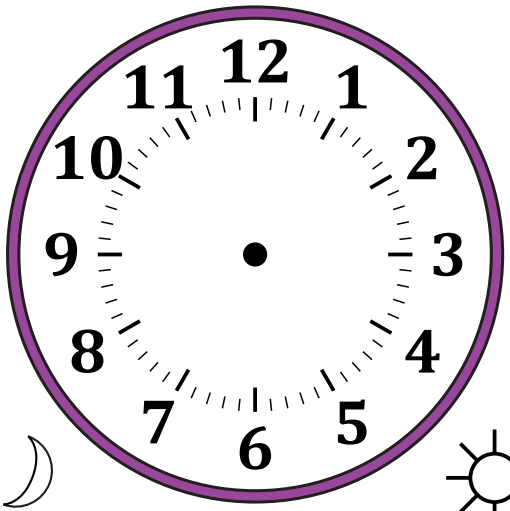

Medianoche Mediodía

8:00 AM

2.

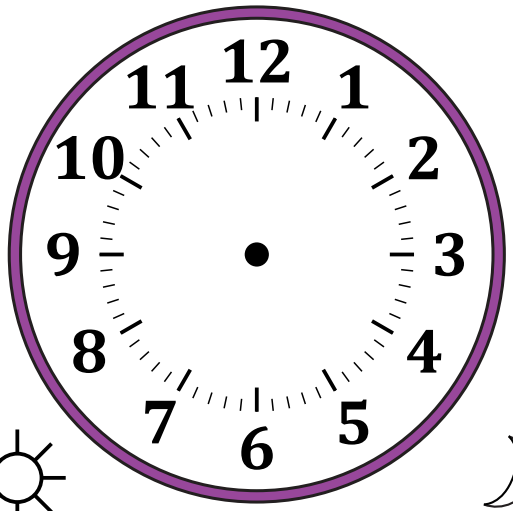

Mediodía Medianoche

1:45 PM

3.

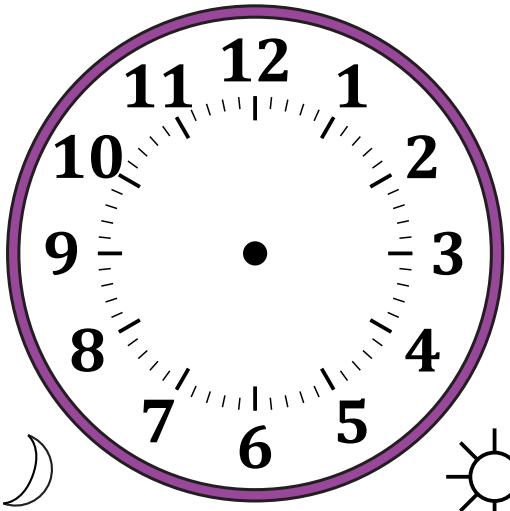

Medianoche Mediodía

2:30 AM

4.

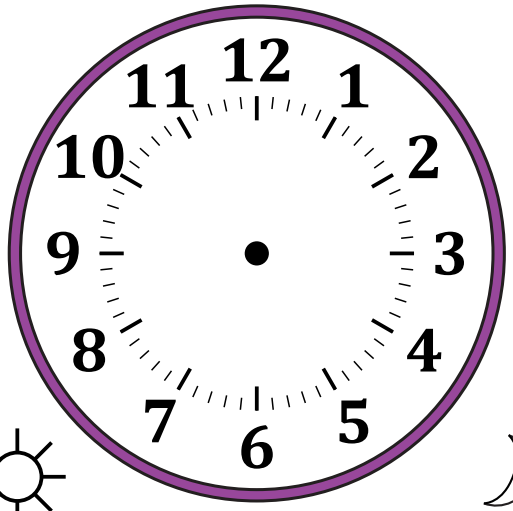

Mediodía Medianoche

9:15 PM

Dibujar la Hora en Relojes Analógicos (F) Respuestas

Nombre: _____ Fecha: _____

Dibuje cada hora en el reloj que tiene encima.

1.

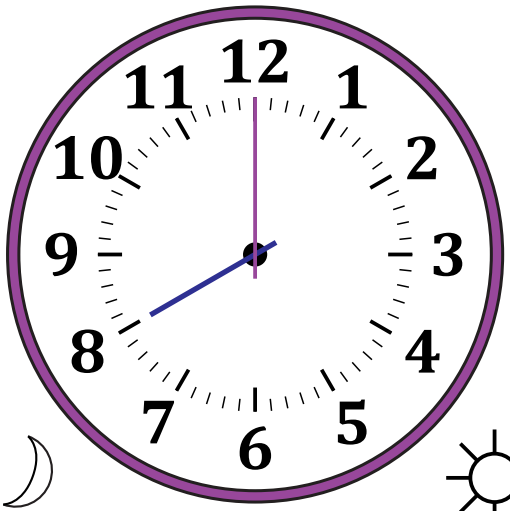

Medianoche Mediodía

8:00 AM

2.

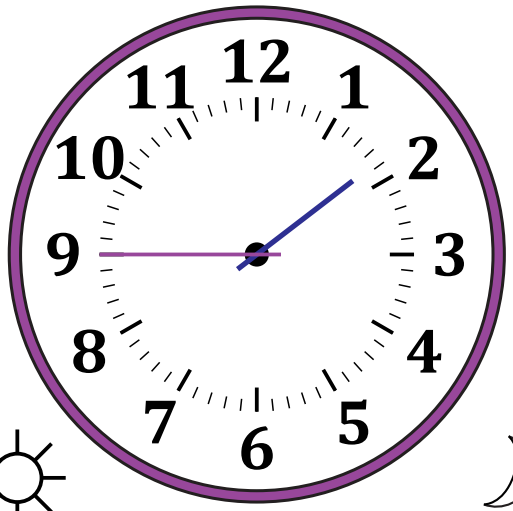

Mediodía Medianoche

1:45 PM

3.

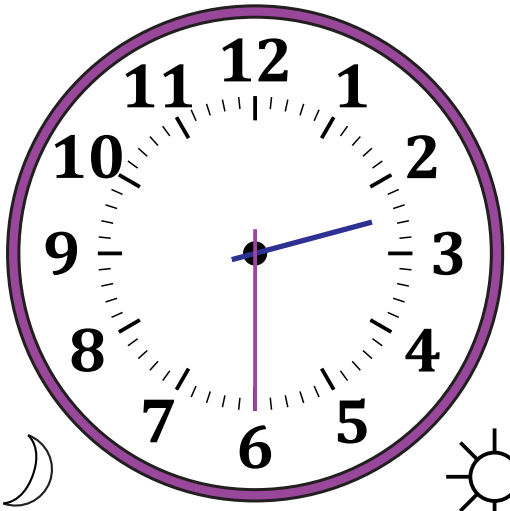

Medianoche Mediodía

2:30 AM

4.

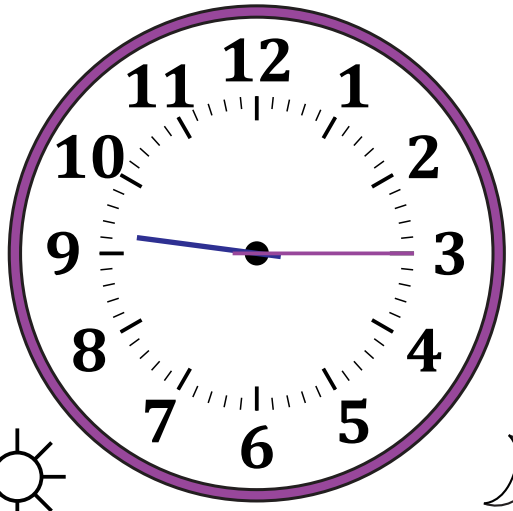

Mediodía Medianoche

9:15 PM

Dibujar la Hora en Relojes Analógicos (G)

Nombre: _____ Fecha: _____

Dibuje cada hora en el reloj que tiene encima.

1.

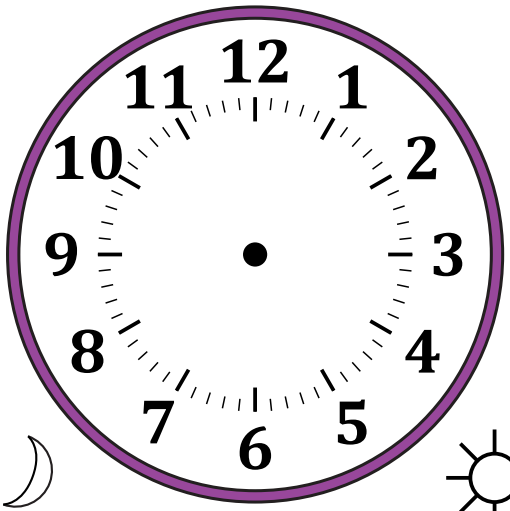

Medianoche Mediodía

2:15 AM

2.

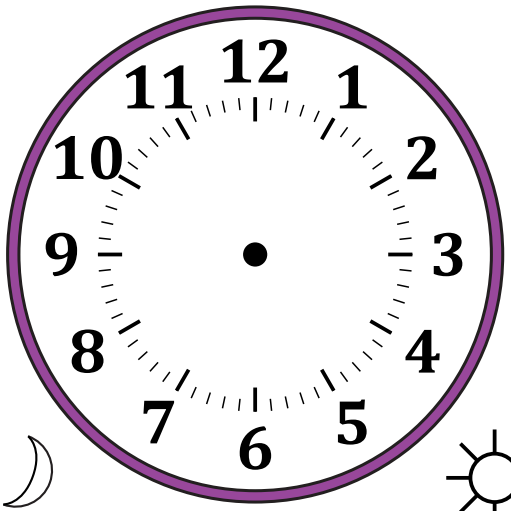

Medianoche Mediodía

8:45 AM

3.

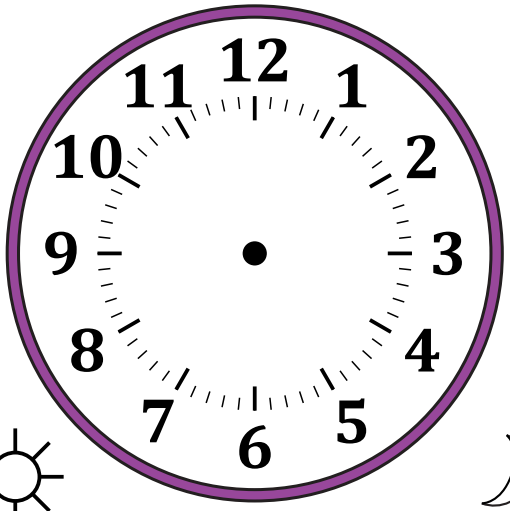

Mediodía Medianoche

4:30 PM

4.

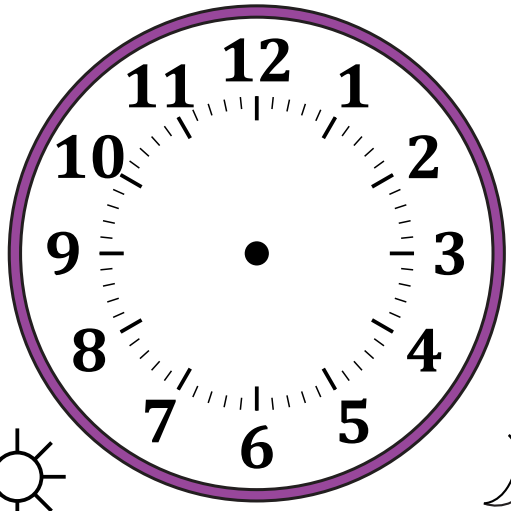

Mediodía Medianoche

6:00 PM

Dibujar la Hora en Relojes Analógicos (G) Respuestas

Nombre: _____ Fecha: _____

Dibuje cada hora en el reloj que tiene encima.

1.

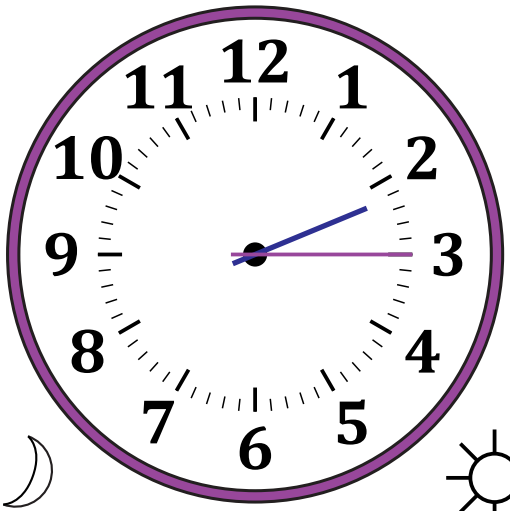

Medianoche Mediodía

2:15 AM

2.

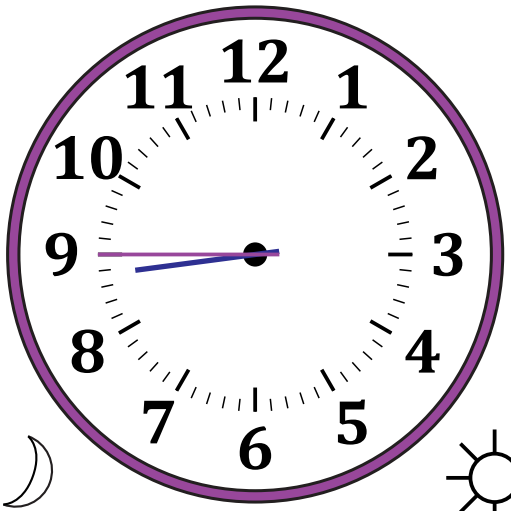

Medianoche Mediodía

8:45 AM

3.

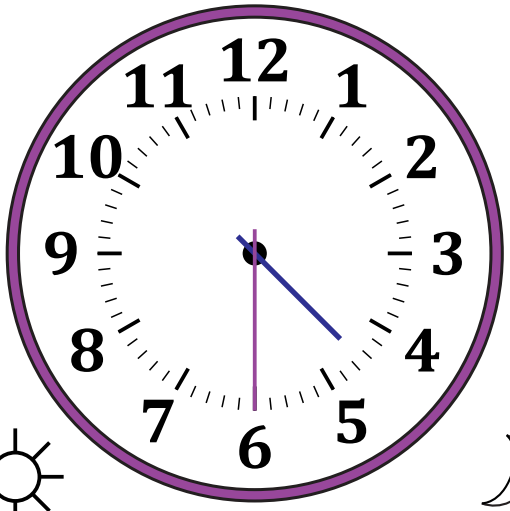

Mediodía Medianoche

4:30 PM

4.

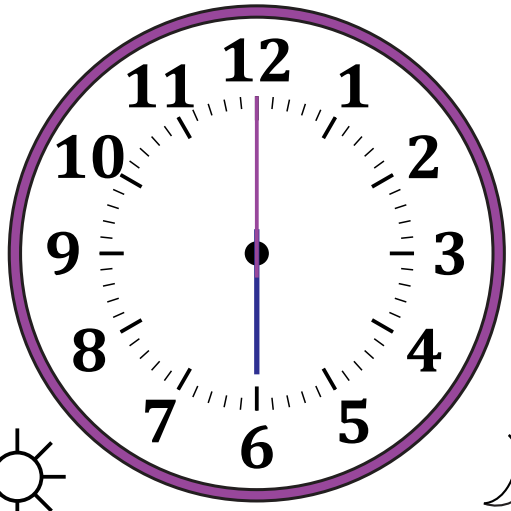

Mediodía Medianoche

6:00 PM

Dibujar la Hora en Relojes Analógicos (H)

Nombre: _____ Fecha: _____

Dibuje cada hora en el reloj que tiene encima.

1.

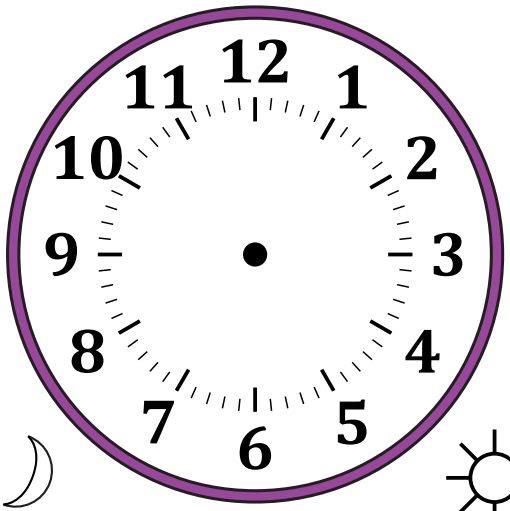

Medianoche Mediodía

11:15 AM

2.

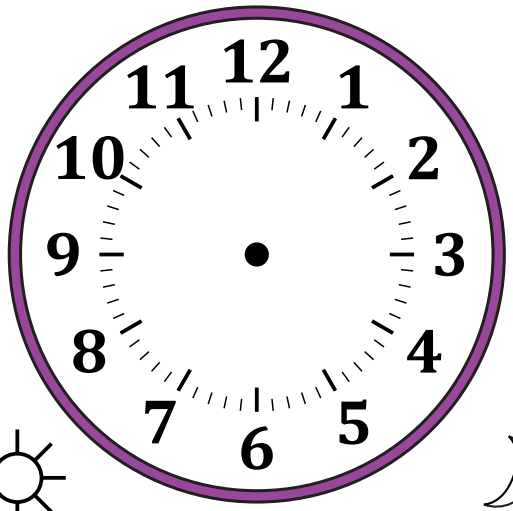

Mediodía Medianoche

7:45 PM

3.

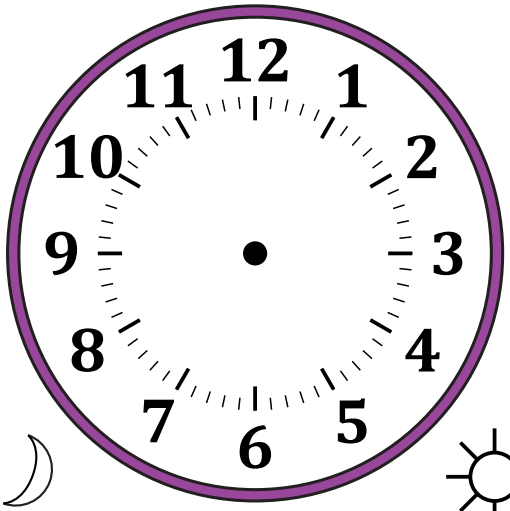

Medianoche Mediodía

3:30 AM

4.

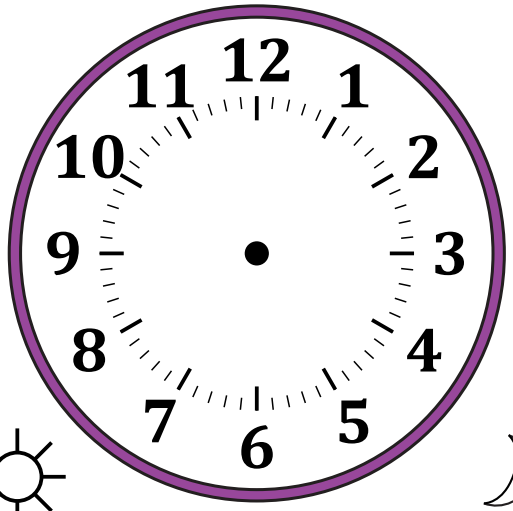

Mediodía Medianoche

3:00 PM

Dibujar la Hora en Relojes Analógicos (H) Respuestas

Nombre: _____ Fecha: _____

Dibuje cada hora en el reloj que tiene encima.

1.

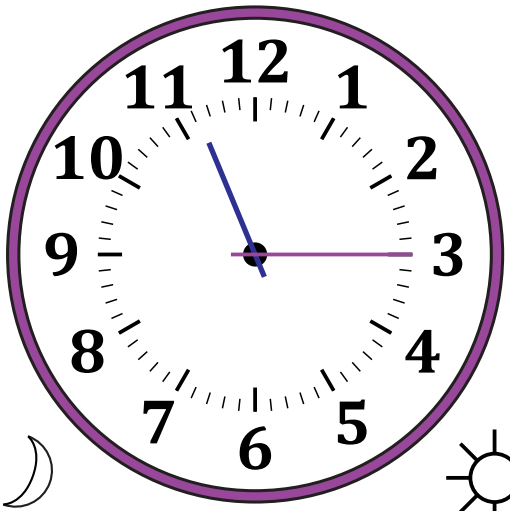

Medianoche Mediodía

11:15 AM

2.

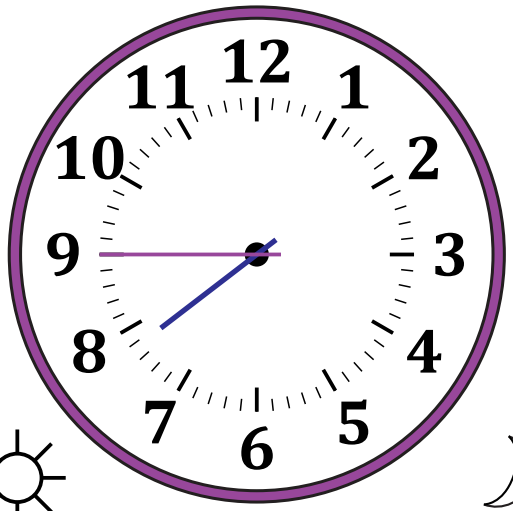

Mediodía Medianoche

7:45 PM

3.

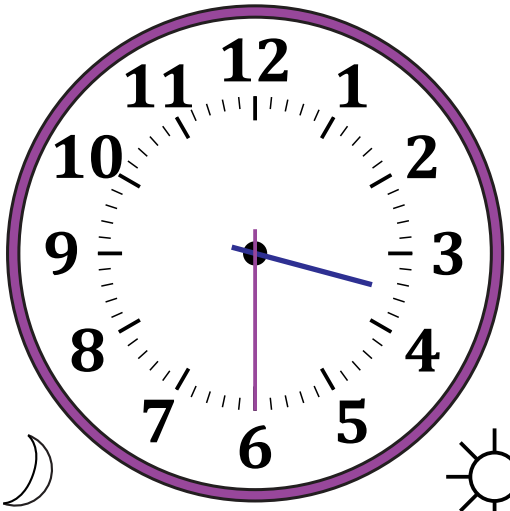

Medianoche Mediodía

3:30 AM

4.

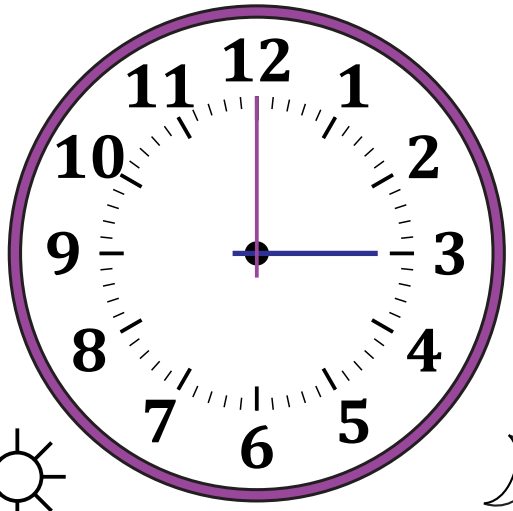

Mediodía Medianoche

3:00 PM

Dibujar la Hora en Relojes Analógicos (I)

Nombre: _____ Fecha: _____

Dibuje cada hora en el reloj que tiene encima.

1.

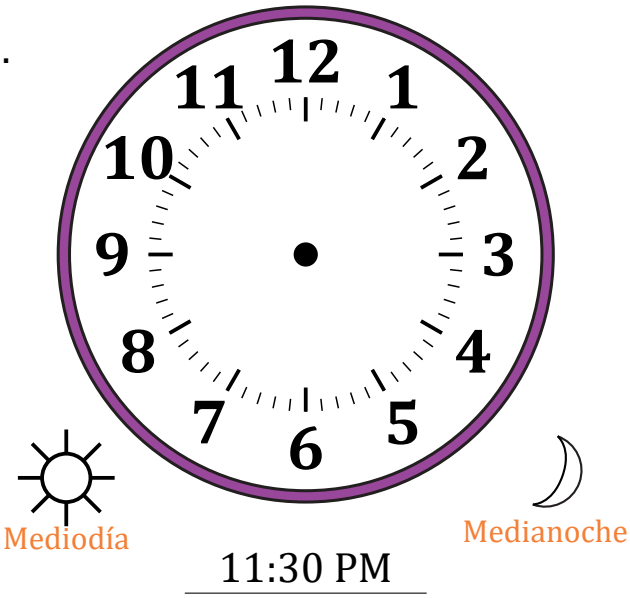

11:30 PM

2.

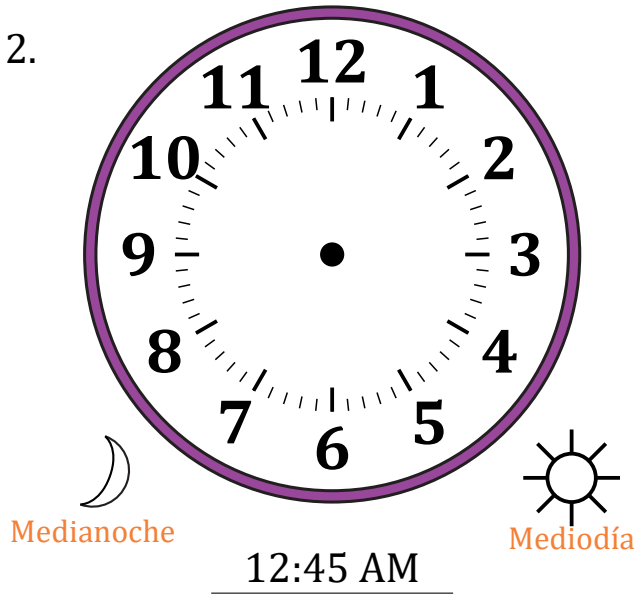

12:45 AM

3.

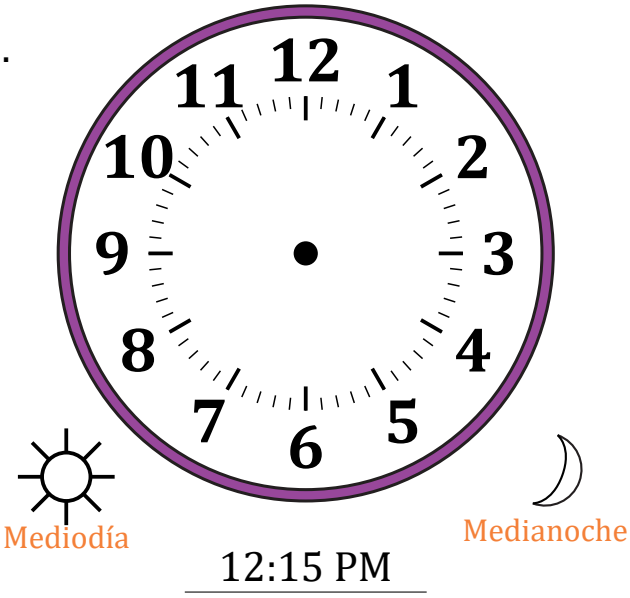

12:15 PM

4.

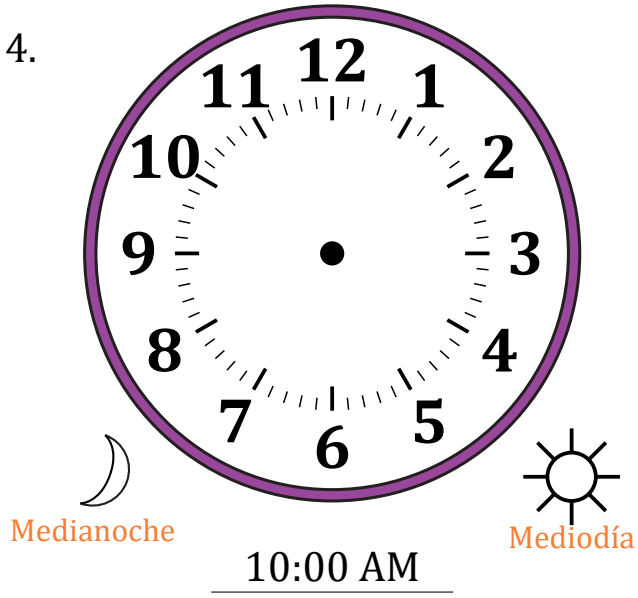

10:00 AM

Dibujar la Hora en Relojes Analógicos (I) Respuestas

Nombre: _____ Fecha: _____

Dibuje cada hora en el reloj que tiene encima.

1.

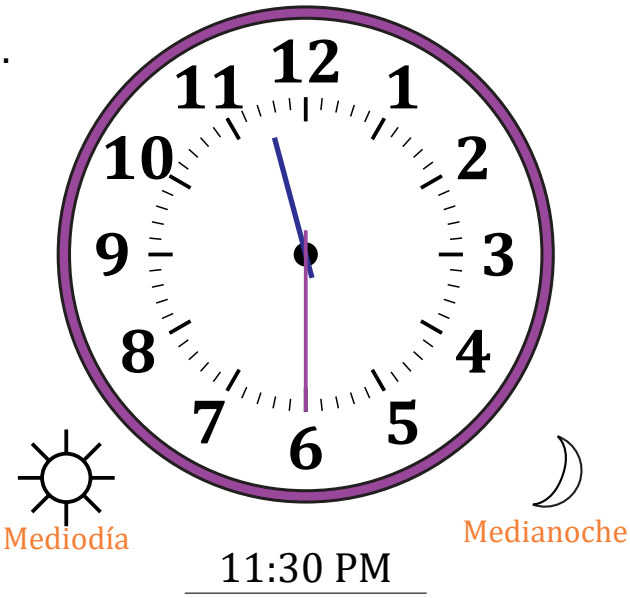

11:30 PM

2.

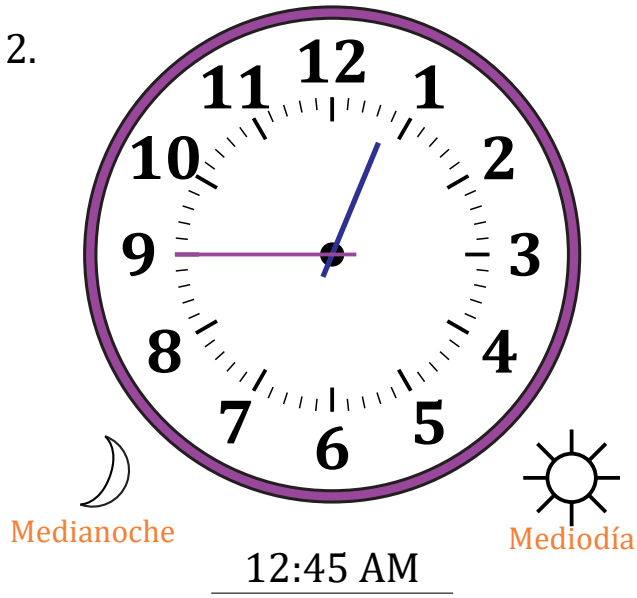

12:45 AM

3.

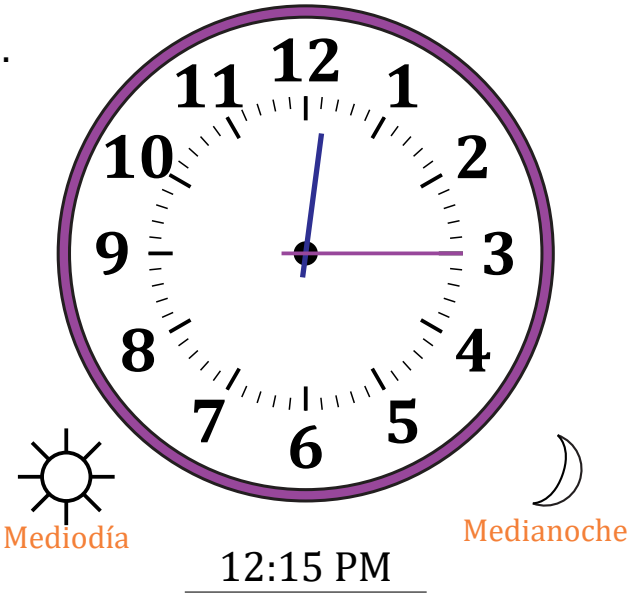

12:15 PM

4.

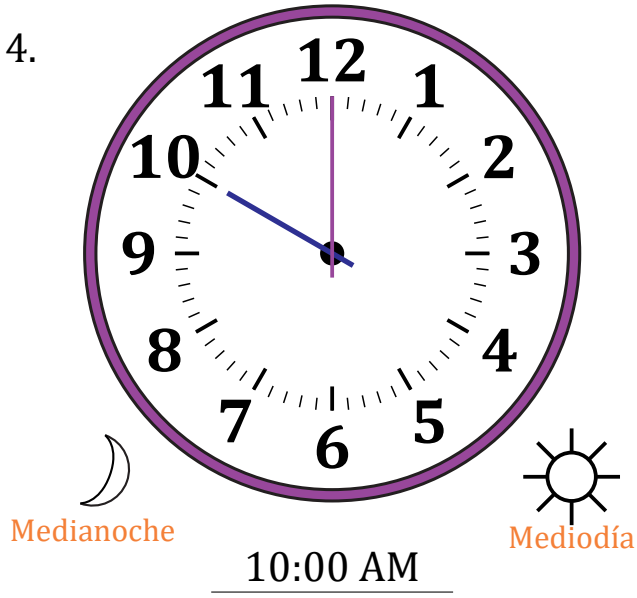

10:00 AM

Dibujar la Hora en Relojes Analógicos (J)

Nombre: _____ Fecha: _____

Dibuje cada hora en el reloj que tiene encima.

1.

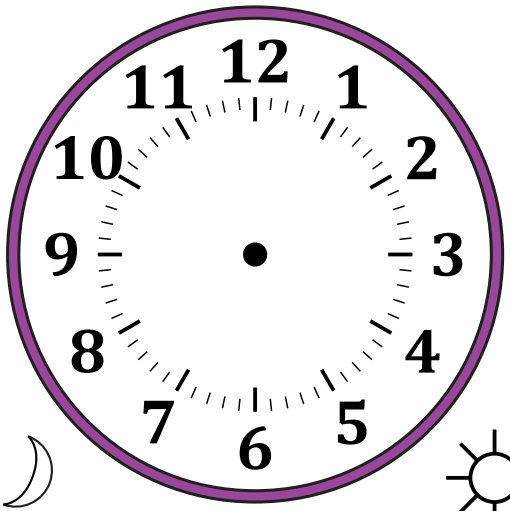

Medianoche Mediodía

11:30 AM

2.

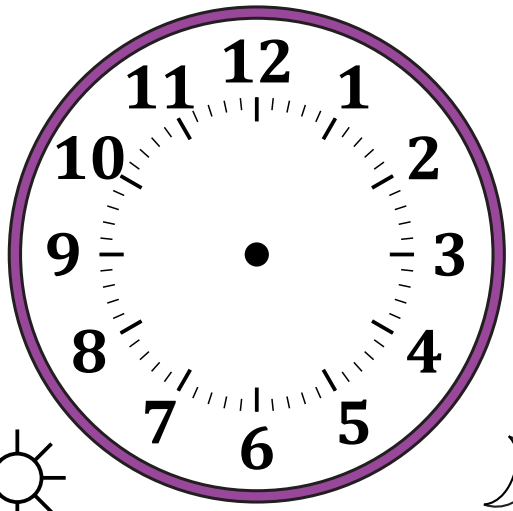

Mediodía Medianoche

2:45 PM

3.

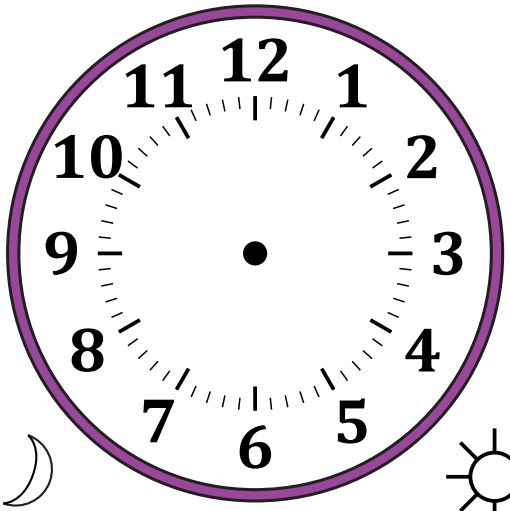

Medianoche Mediodía

5:15 AM

4.

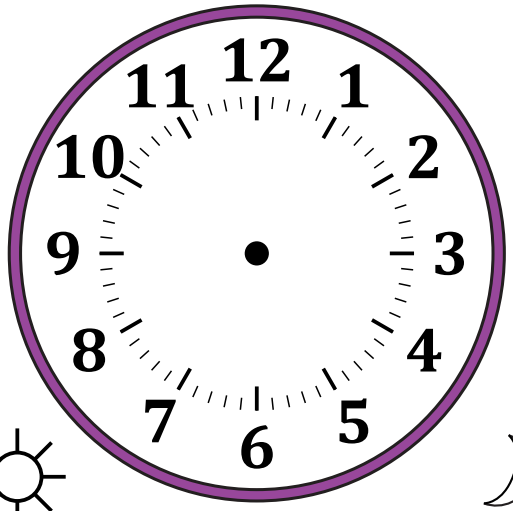

Mediodía Medianoche

6:00 PM

Dibujar la Hora en Relojes Analógicos (J) Respuestas

Nombre: _____ Fecha: _____

Dibuje cada hora en el reloj que tiene encima.

1.

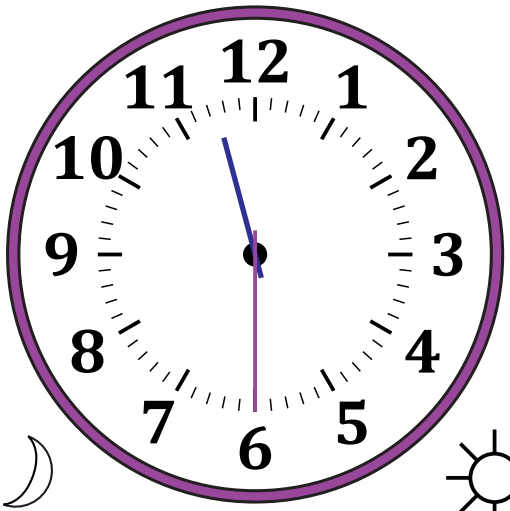

Medianoche Mediodía

11:30 AM

2.

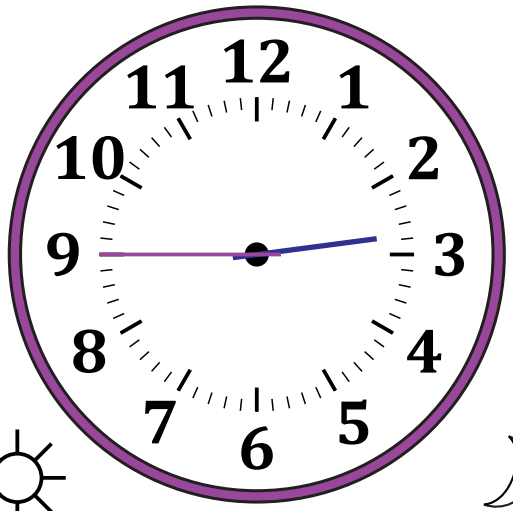

Mediodía Medianoche

2:45 PM

3.

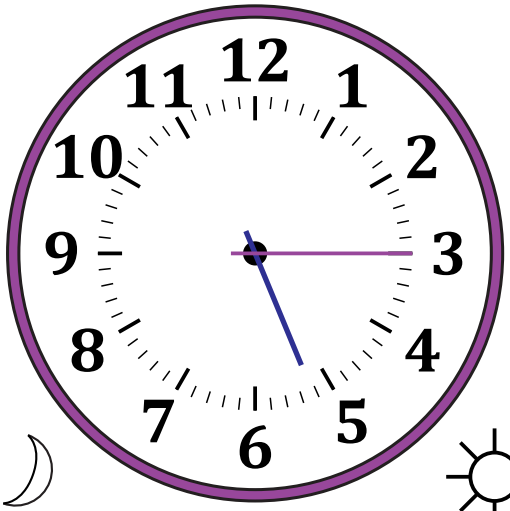

Medianoche Mediodía

5:15 AM

4.

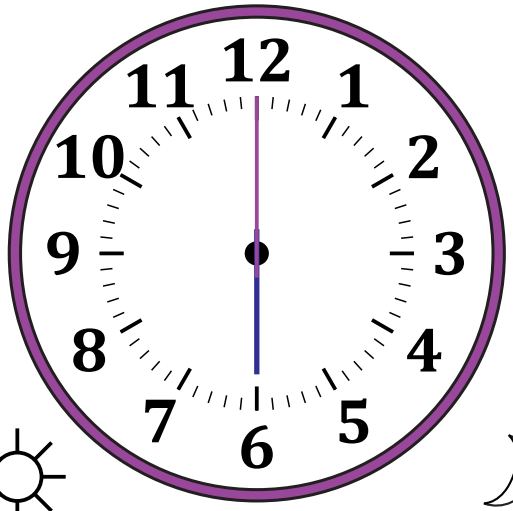

Mediodía Medianoche

6:00 PM