Dibujar la Hora en Relojes Analógicos (A)

Nombre: _____ Fecha: _____

Dibuje cada hora en el reloj que tiene encima.

1.

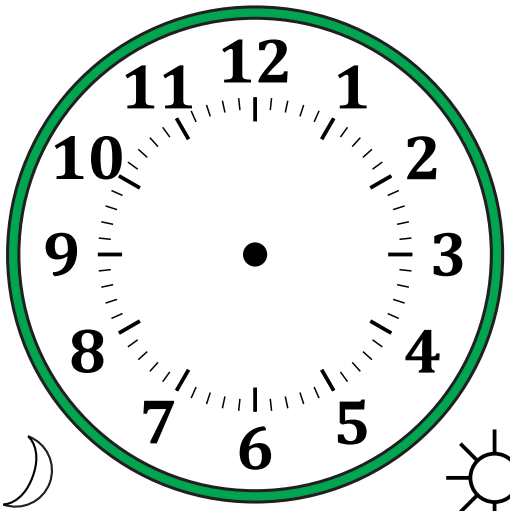

Medianoche Mediodía

5:40:30 AM

2.

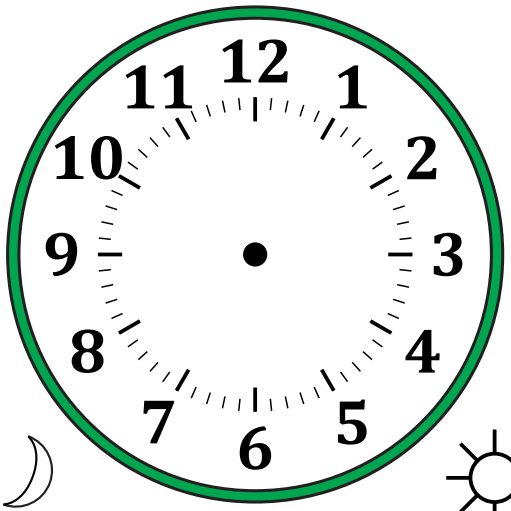

Medianoche Mediodía

11:15:15 AM

3.

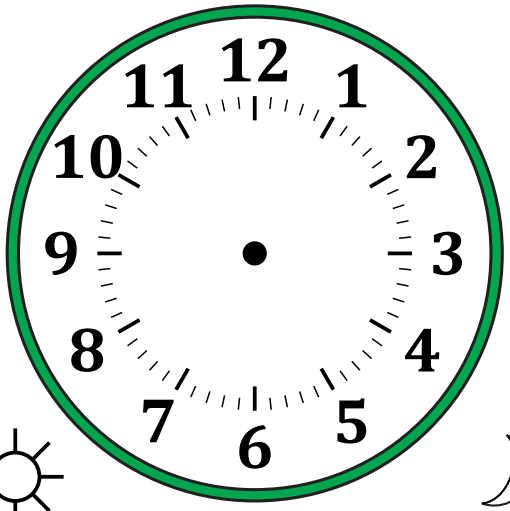

Mediodía Medianoche

1:47:00 PM

4.

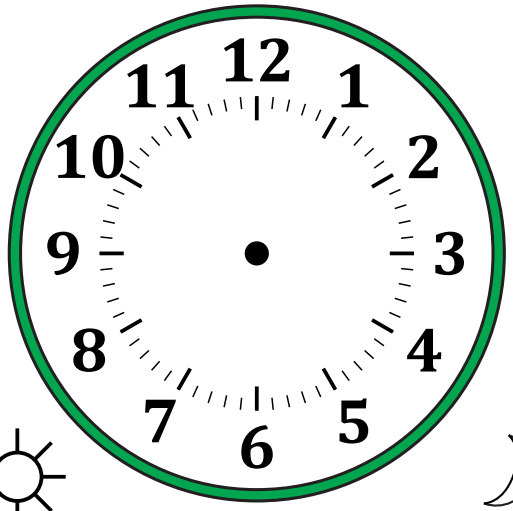

Mediodía Medianoche

10:04:45 PM

Dibujar la Hora en Relojes Analógicos (A) Respuestas

Nombre: _____ Fecha: _____

Dibuje cada hora en el reloj que tiene encima.

1.

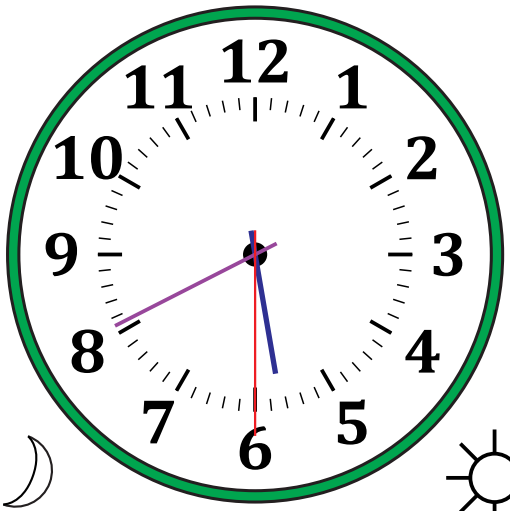

Medianoche Mediodía

5:40:30 AM

2.

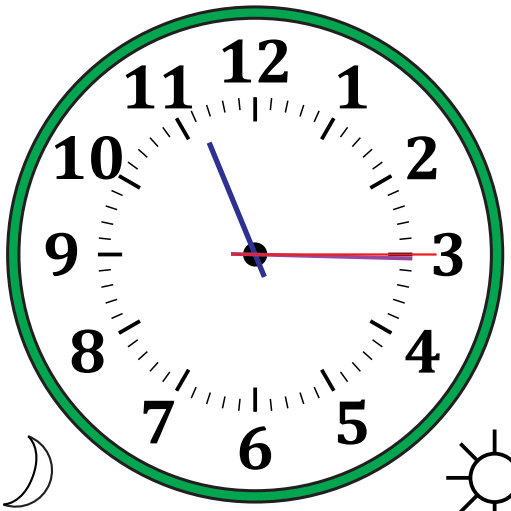

Medianoche Mediodía

11:15:15 AM

3.

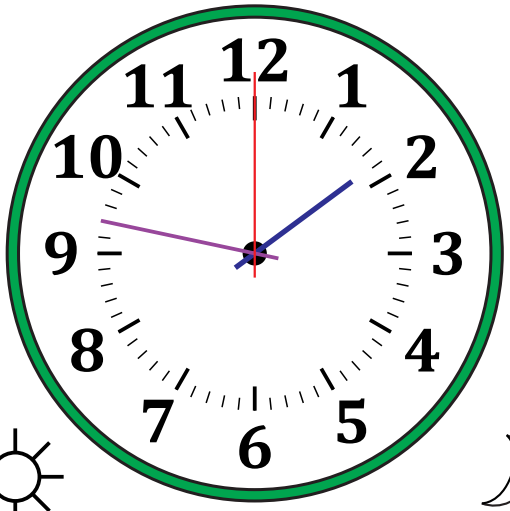

Mediodía Medianoche

1:47:00 PM

4.

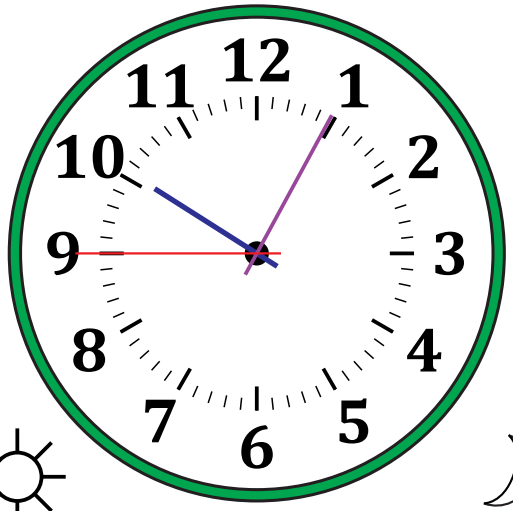

Mediodía Medianoche

10:04:45 PM