Dibujar la Hora en Relojes Analógicos (J)

Nombre: _____ Fecha: _____

Dibuje cada hora en el reloj que tiene encima.

1.

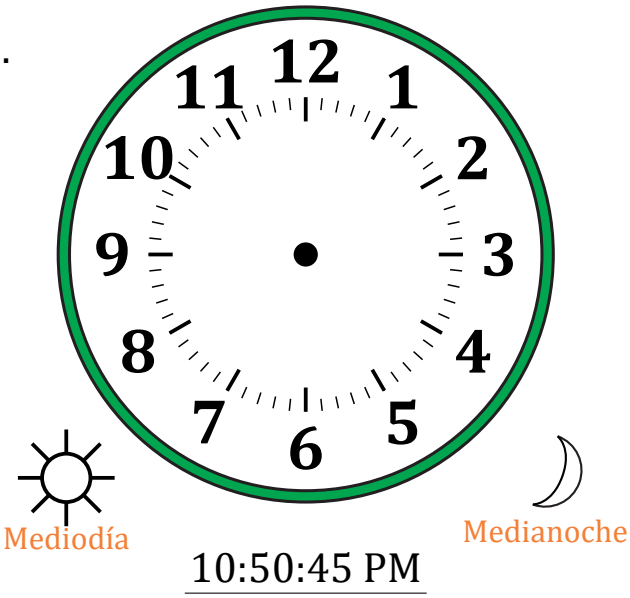

10:50:45 PM

2.

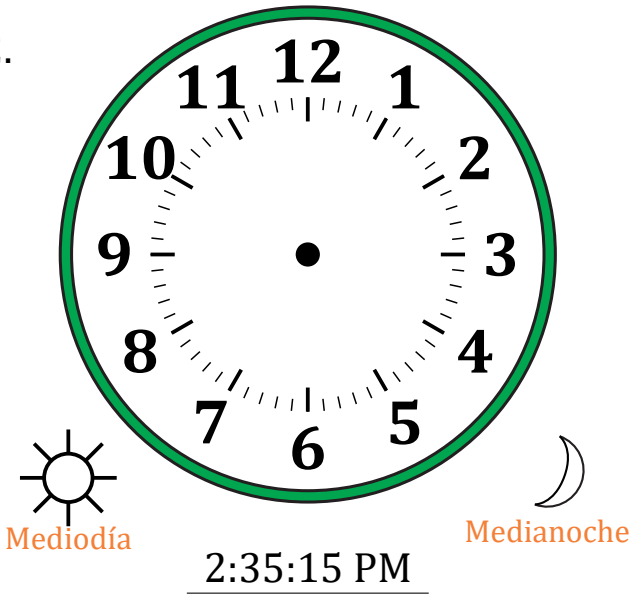

2:35:15 PM

3.

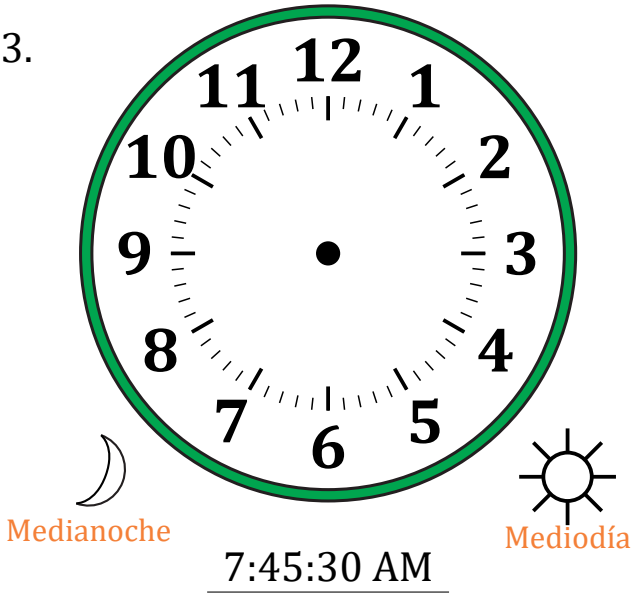

7:45:30 AM

4.

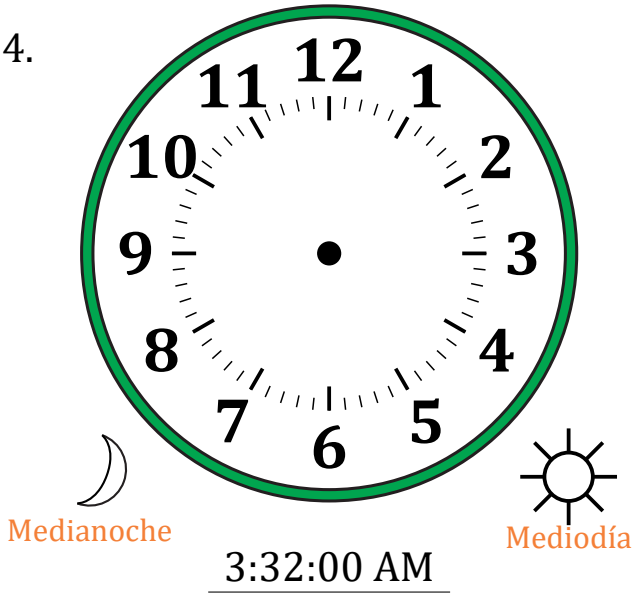

3:32:00 AM

Dibujar la Hora en Relojes Analógicos (J) Respuestas

Nombre: _____ Fecha: _____

Dibuje cada hora en el reloj que tiene encima.

1.

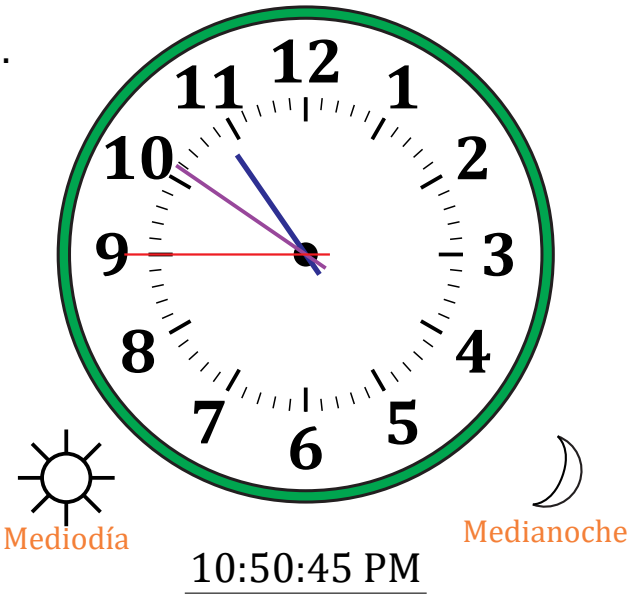

10:50:45 PM

2.

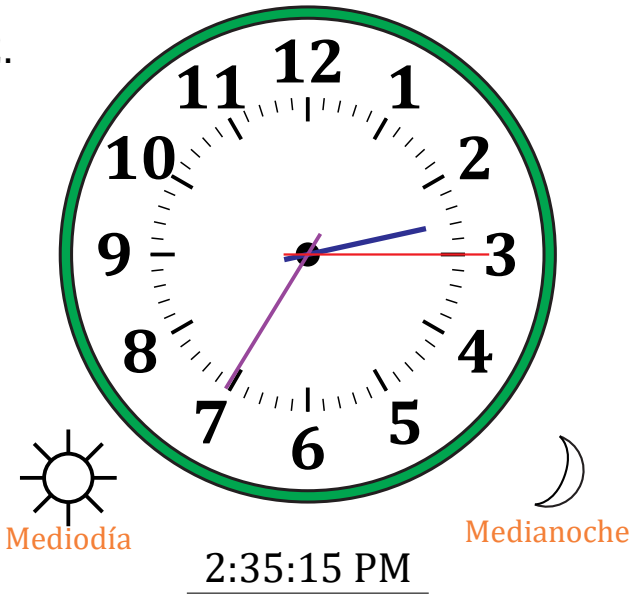

2:35:15 PM

3.

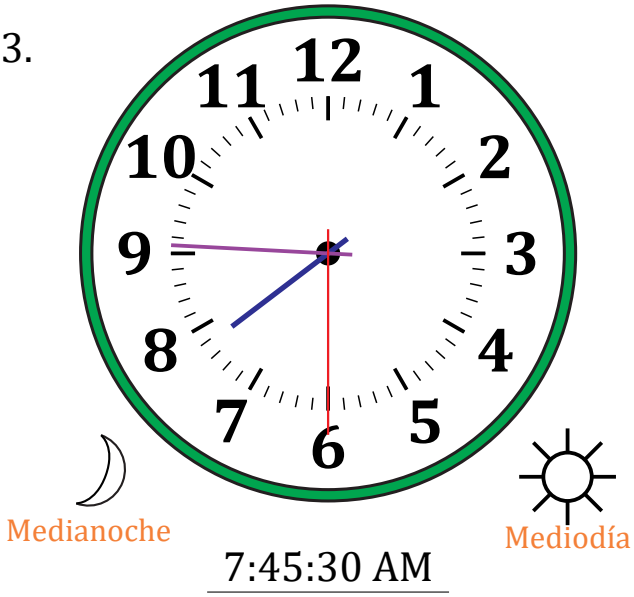

7:45:30 AM

4.

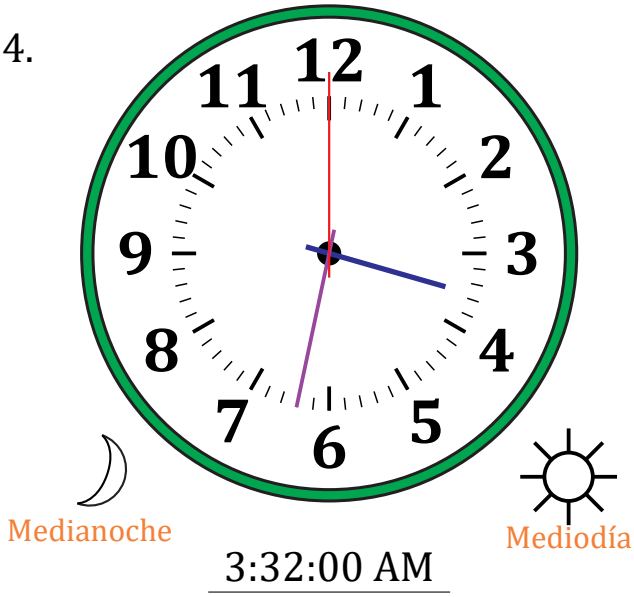

3:32:00 AM