Dibujar la Hora en Relojes Analógicos (A)

Nombre: _____ Fecha: _____

Dibuje cada hora en el reloj que tiene encima.

1.

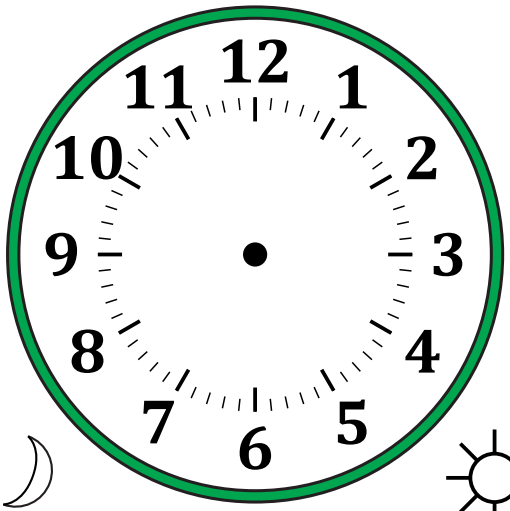

Medianoche Mediodía

5:40:30 AM

2.

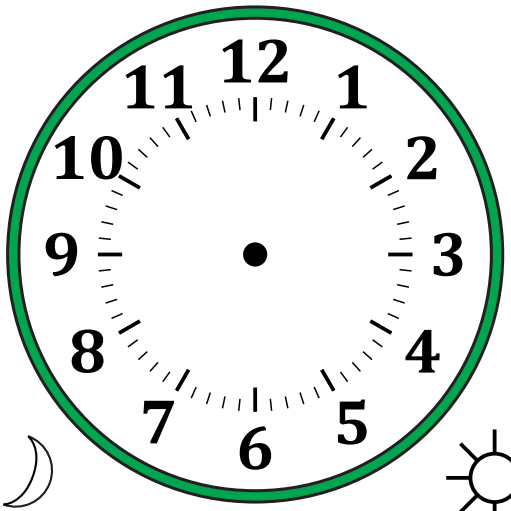

Medianoche Mediodía

11:15:15 AM

3.

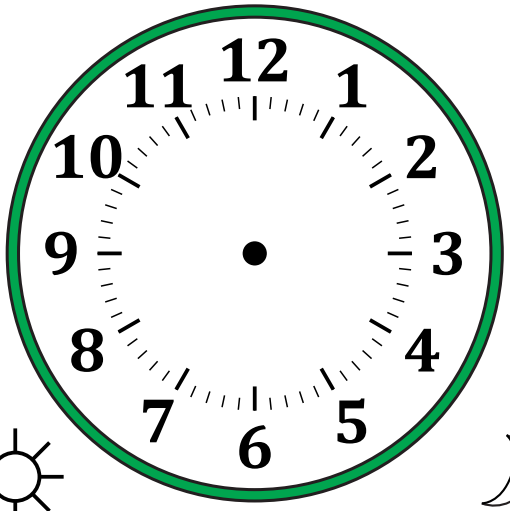

Mediodía Medianoche

1:47:00 PM

4.

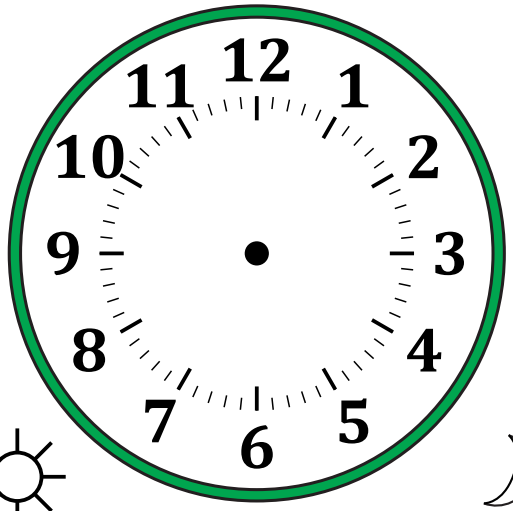

Mediodía Medianoche

10:04:45 PM

Dibujar la Hora en Relojes Analógicos (A) Respuestas

Nombre: _____ Fecha: _____

Dibuje cada hora en el reloj que tiene encima.

1.

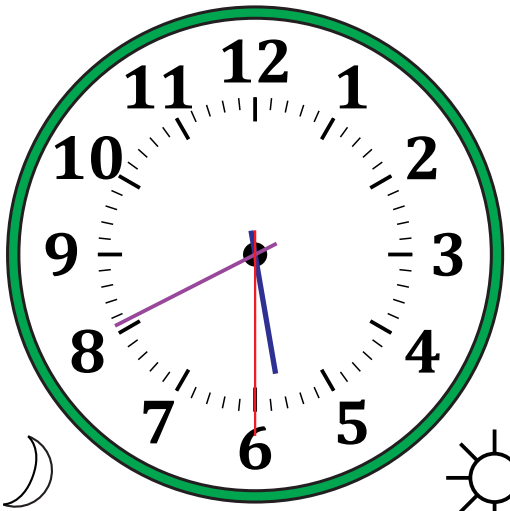

Medianoche Mediodía

5:40:30 AM

2.

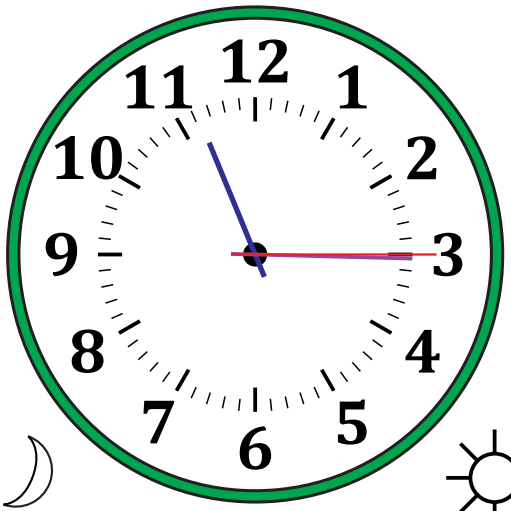

Medianoche Mediodía

11:15:15 AM

3.

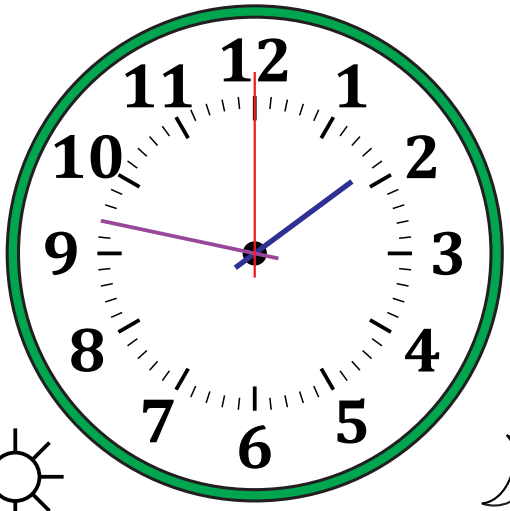

Mediodía Medianoche

1:47:00 PM

4.

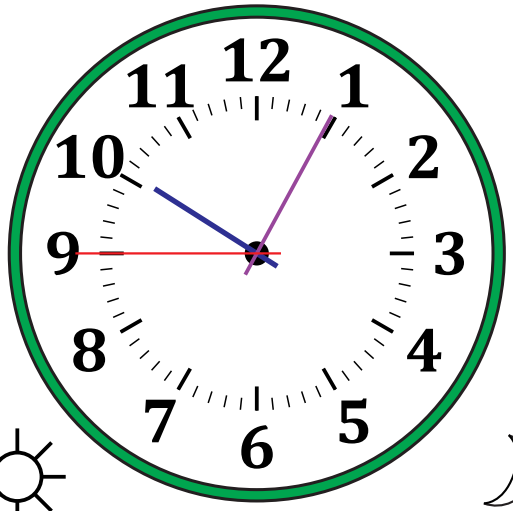

Mediodía Medianoche

10:04:45 PM

Dibujar la Hora en Relojes Analógicos (B)

Nombre: _____ Fecha: _____

Dibuje cada hora en el reloj que tiene encima.

1.

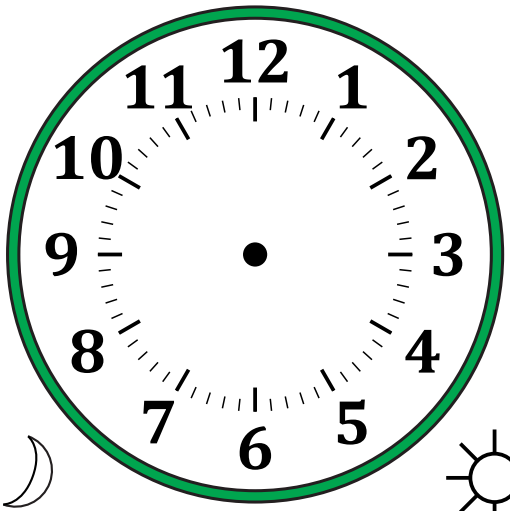

Medianoche Mediodía

11:02:45 AM

2.

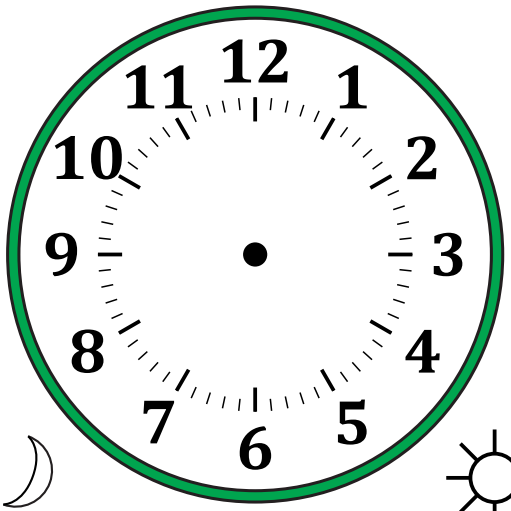

Medianoche Mediodía

12:02:30 AM

3.

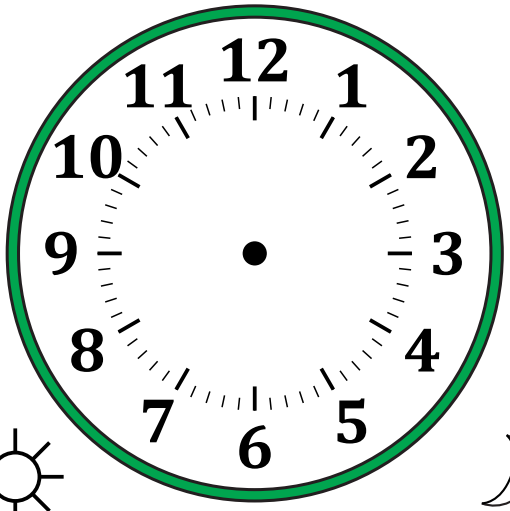

Mediodía Medianoche

3:19:00 PM

4.

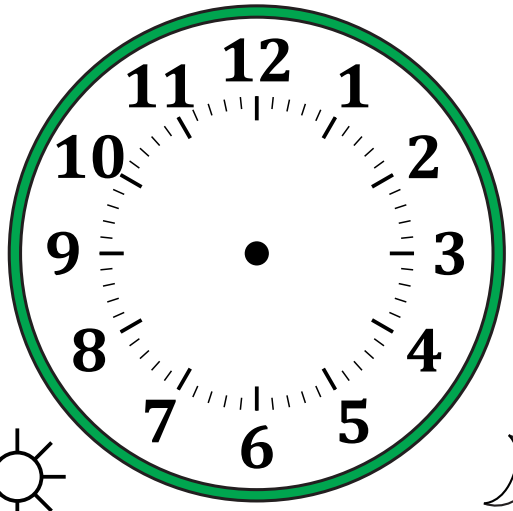

Mediodía Medianoche

8:59:15 PM

Dibujar la Hora en Relojes Analógicos (B) Respuestas

Nombre: _____ Fecha: _____

Dibuje cada hora en el reloj que tiene encima.

1.

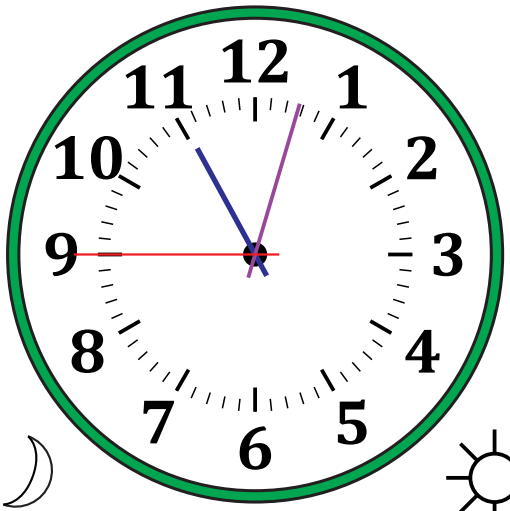

Medianoche Mediodía

11:02:45 AM

2.

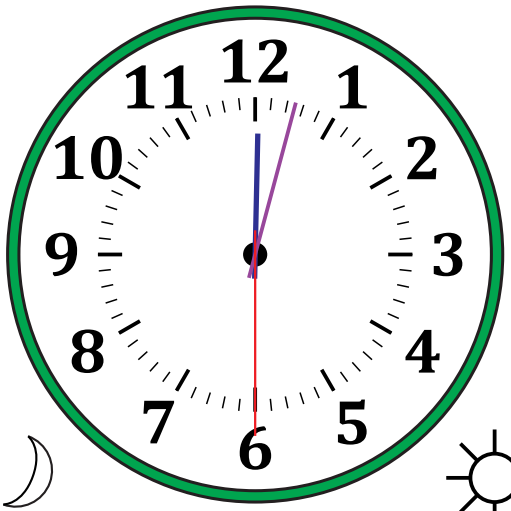

Medianoche Mediodía

12:02:30 AM

3.

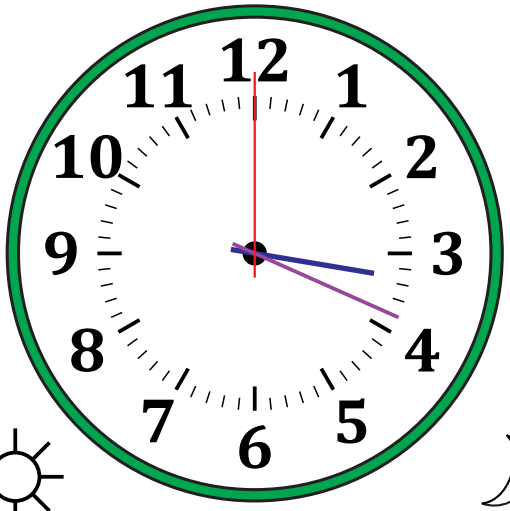

Mediodía Medianoche

3:19:00 PM

4.

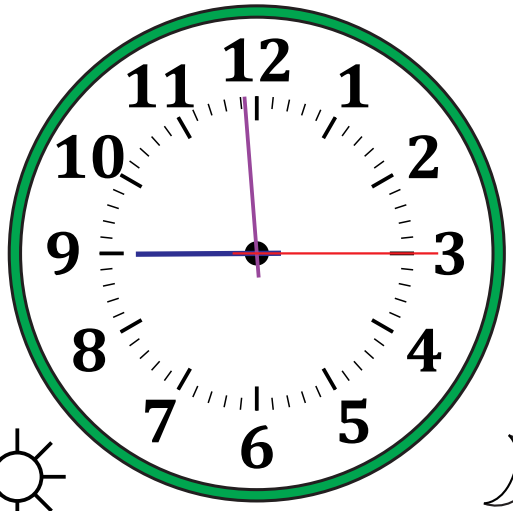

Mediodía Medianoche

8:59:15 PM

Dibujar la Hora en Relojes Analógicos (C)

Nombre: _____ Fecha: _____

Dibuje cada hora en el reloj que tiene encima.

1.

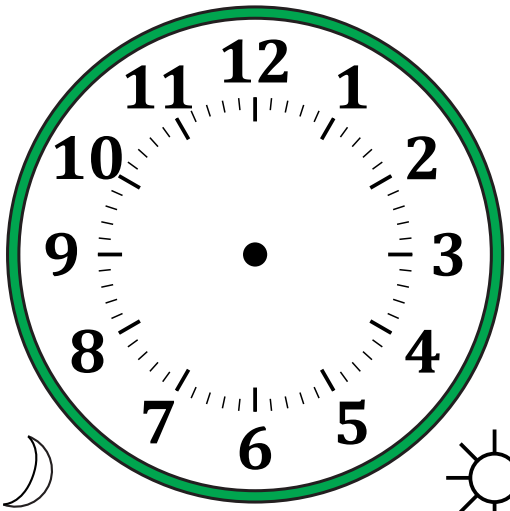

Medianoche Mediodía

6:36:30 AM

2.

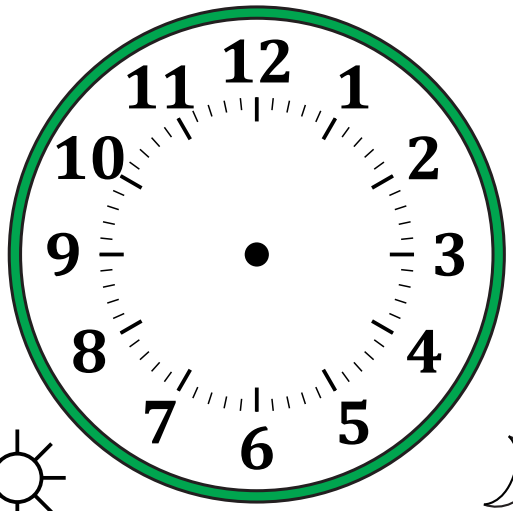

Mediodía Medianoche

6:19:15 PM

3.

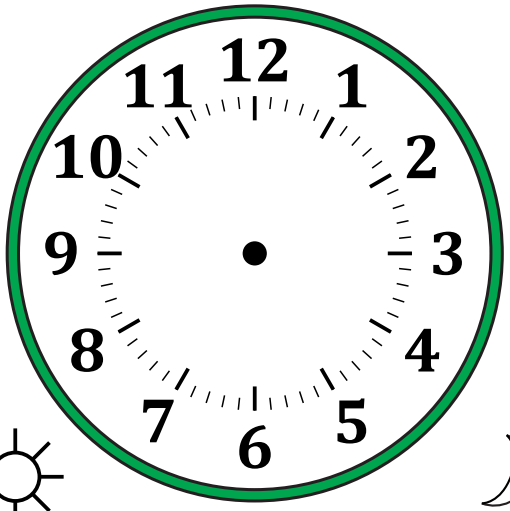

Mediodía Medianoche

4:41:00 PM

4.

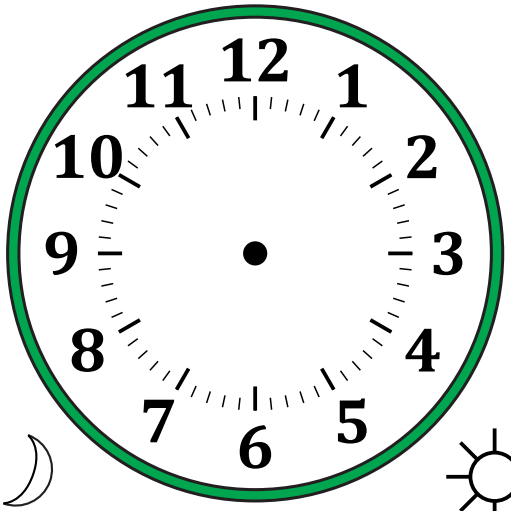

Medianoche Mediodía

5:05:45 AM

Dibujar la Hora en Relojes Analógicos (C) Respuestas

Nombre: _____ Fecha: _____

Dibuje cada hora en el reloj que tiene encima.

1.

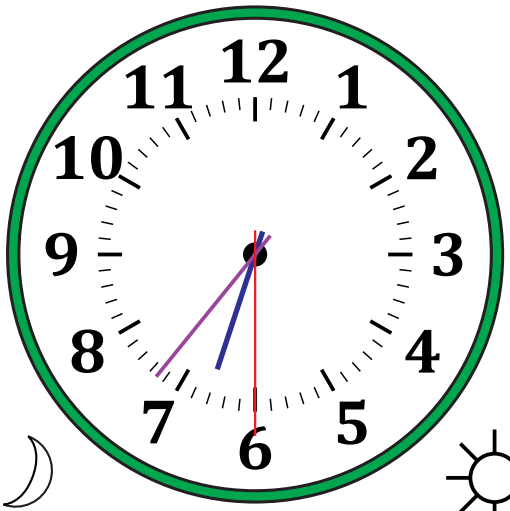

Medianoche Mediodía

6:36:30 AM

2.

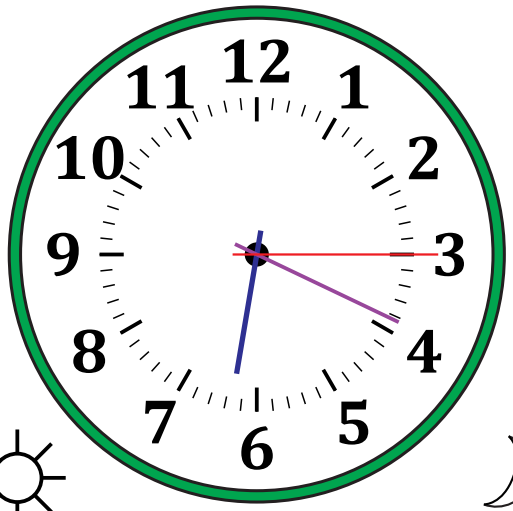

Mediodía Medianoche

6:19:15 PM

3.

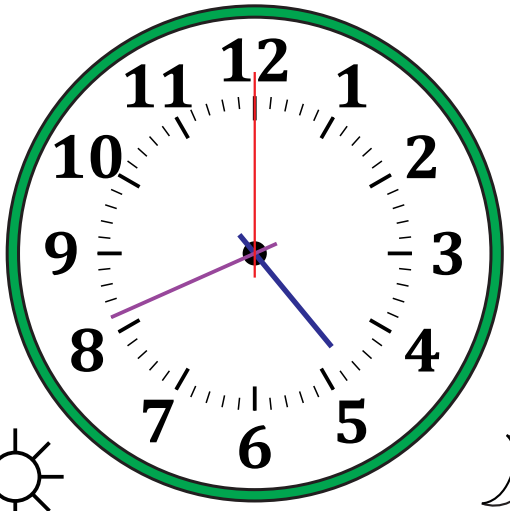

Mediodía Medianoche

4:41:00 PM

4.

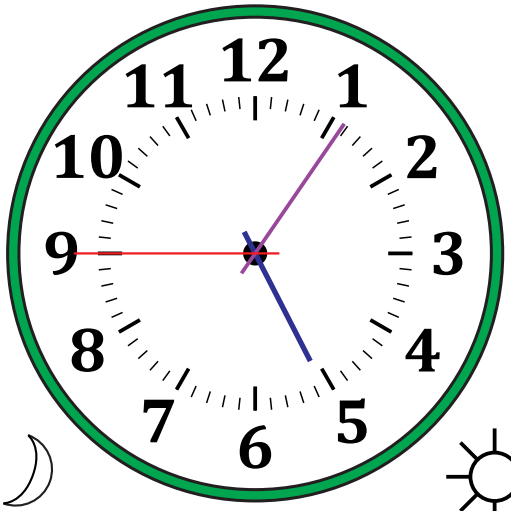

Medianoche Mediodía

5:05:45 AM

Dibujar la Hora en Relojes Analógicos (D)

Nombre: _____ Fecha: _____

Dibuje cada hora en el reloj que tiene encima.

1.

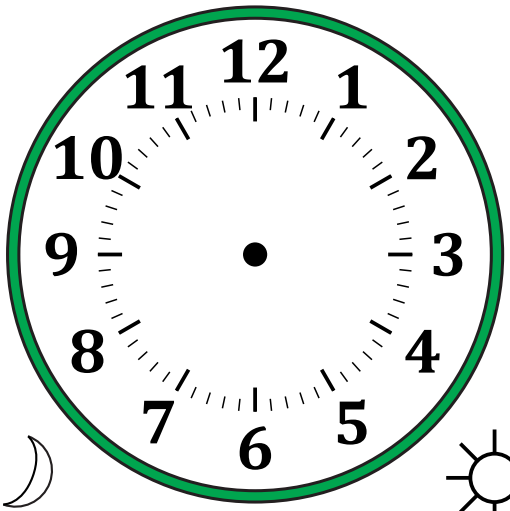

Medianoche Mediodía

11:40:00 AM

2.

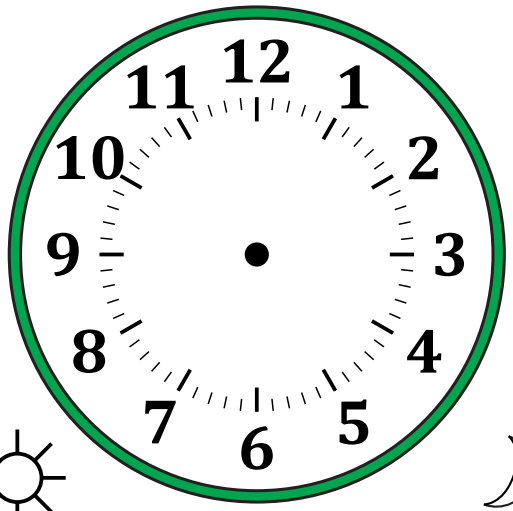

Mediodía Medianoche

1:21:15 PM

3.

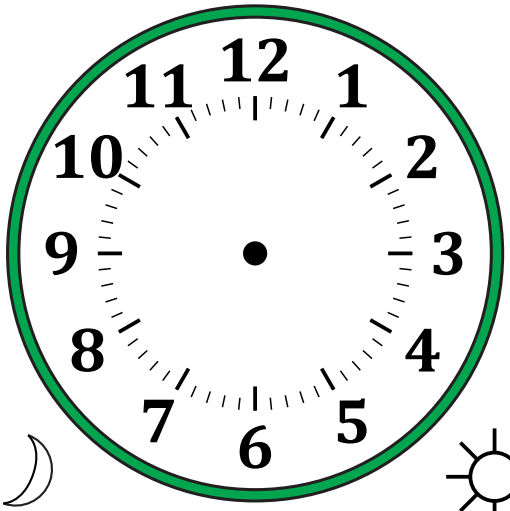

Medianoche Mediodía

4:21:30 AM

4.

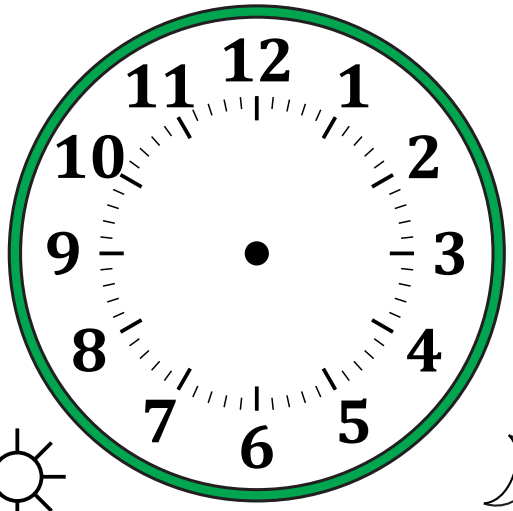

Mediodía Medianoche

9:52:45 PM

Dibujar la Hora en Relojes Analógicos (D) Respuestas

Nombre: _____ Fecha: _____

Dibuje cada hora en el reloj que tiene encima.

1.

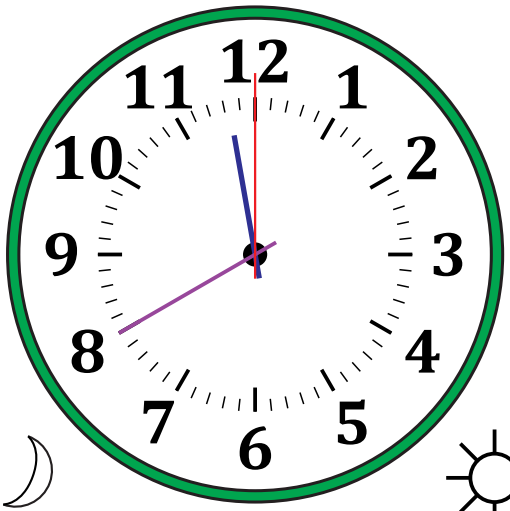

Medianoche Mediodía

11:40:00 AM

2.

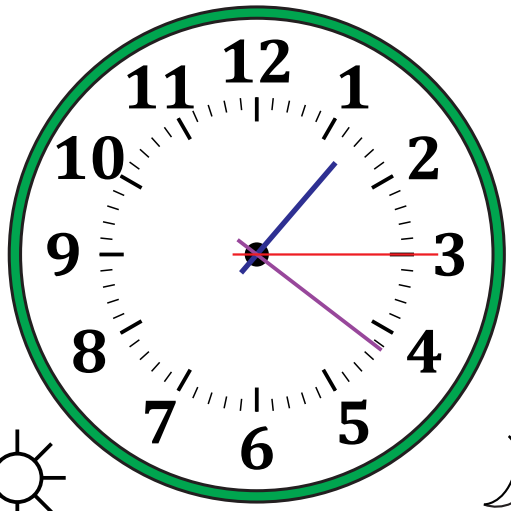

Mediodía Medianoche

1:21:15 PM

3.

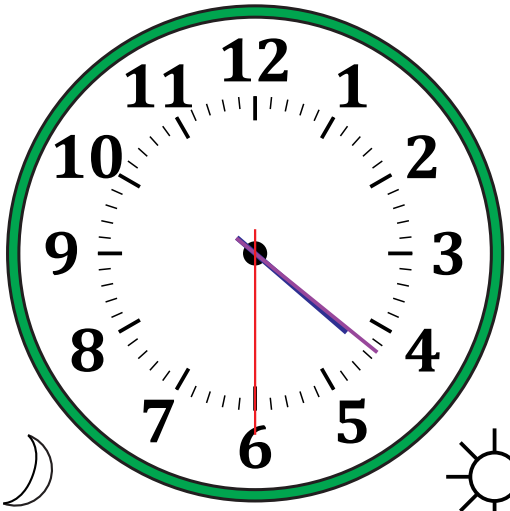

Medianoche Mediodía

4:21:30 AM

4.

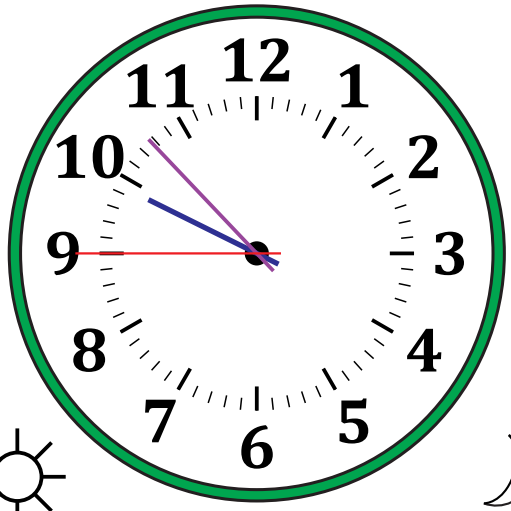

Mediodía Medianoche

9:52:45 PM

Dibujar la Hora en Relojes Analógicos (E)

Nombre: _____ Fecha: _____

Dibuje cada hora en el reloj que tiene encima.

1.

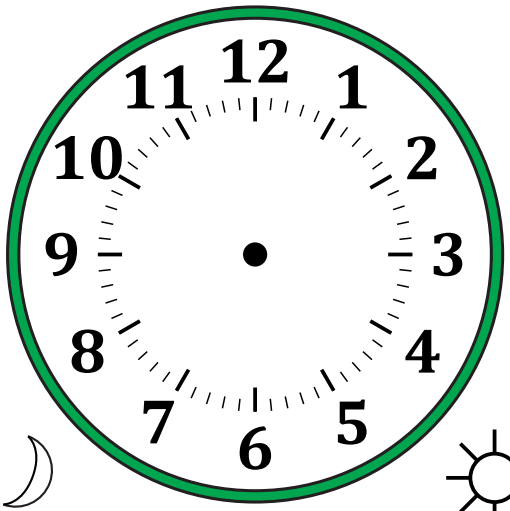

Medianoche Mediodía

6:03:30 AM

2.

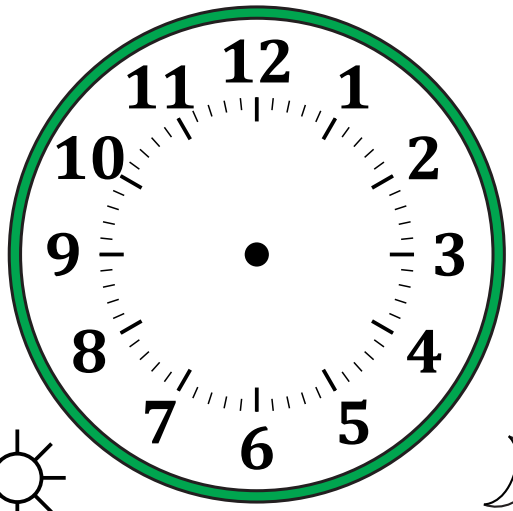

Mediodía Medianoche

2:52:15 PM

3.

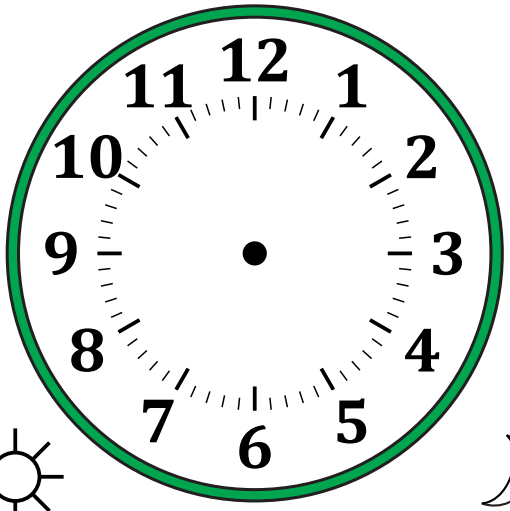

Mediodía Medianoche

7:16:45 PM

4.

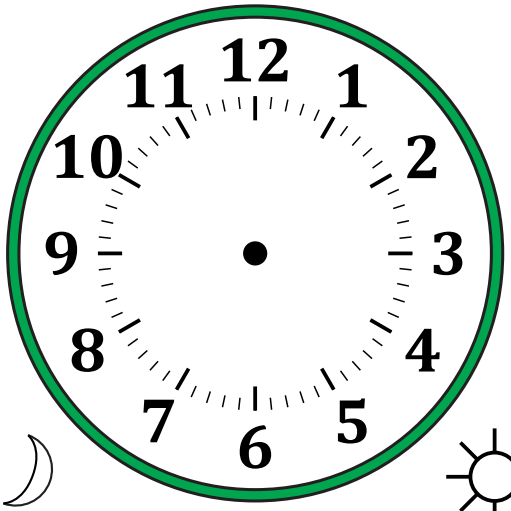

Medianoche Mediodía

1:34:00 AM

Dibujar la Hora en Relojes Analógicos (E) Respuestas

Nombre: _____ Fecha: _____

Dibuje cada hora en el reloj que tiene encima.

1.

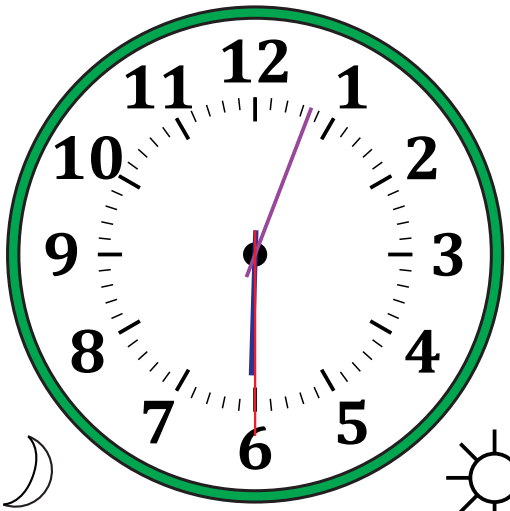

Medianoche Mediodía

6:03:30 AM

2.

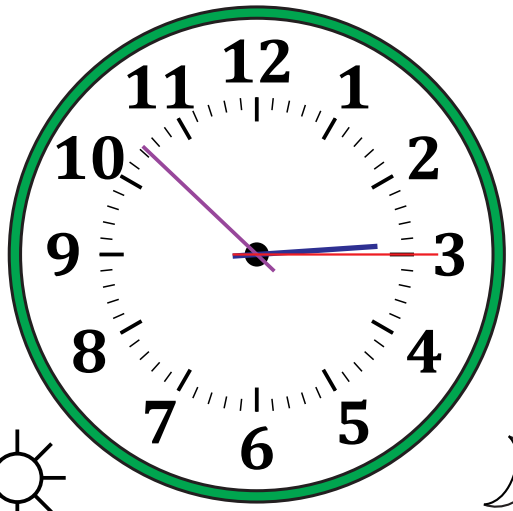

Mediodía Medianoche

2:52:15 PM

3.

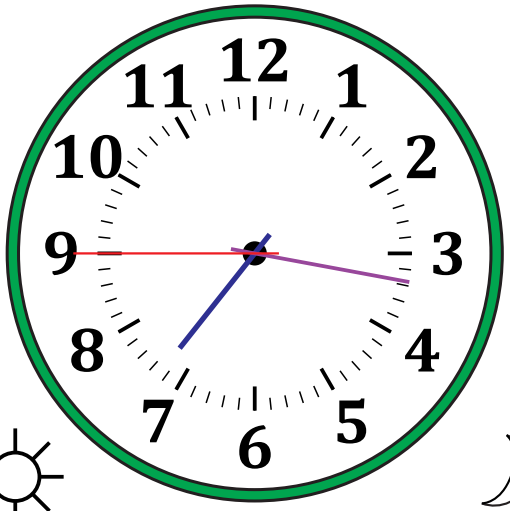

Mediodía Medianoche

7:16:45 PM

4.

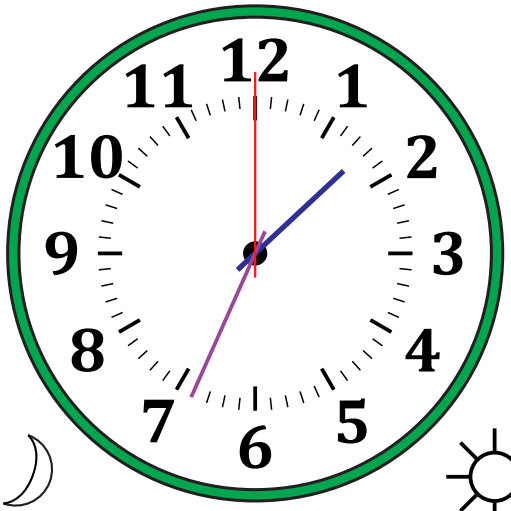

Medianoche Mediodía

1:34:00 AM

Dibujar la Hora en Relojes Analógicos (F)

Nombre: _____ Fecha: _____

Dibuje cada hora en el reloj que tiene encima.

1.

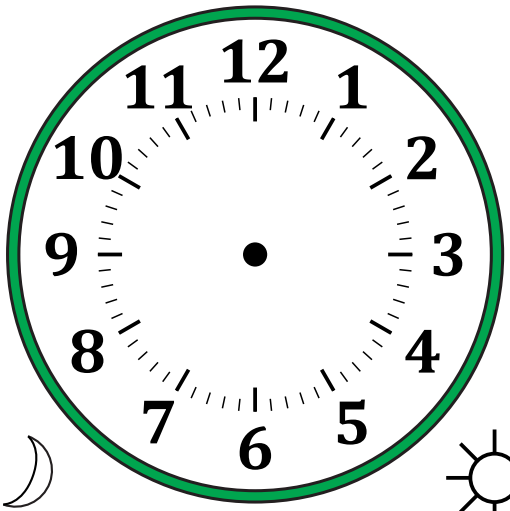

Medianoche Mediodía

4:18:15 AM

2.

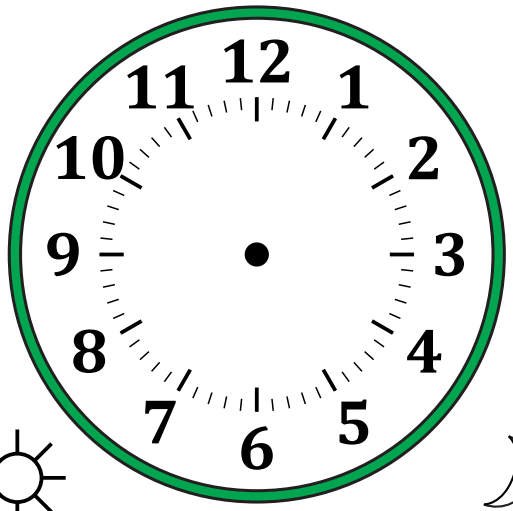

Mediodía Medianoche

9:39:30 PM

3.

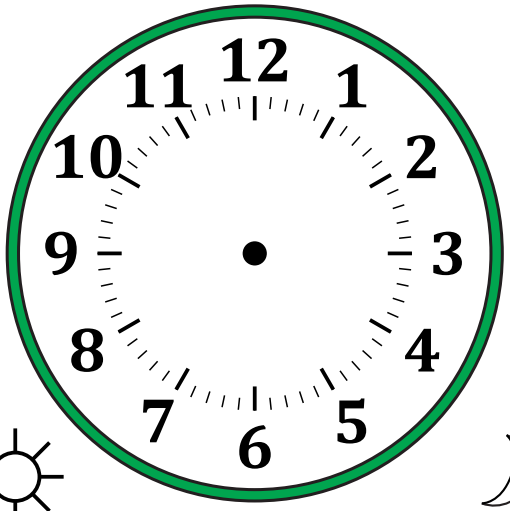

Mediodía Medianoche

12:38:00 PM

4.

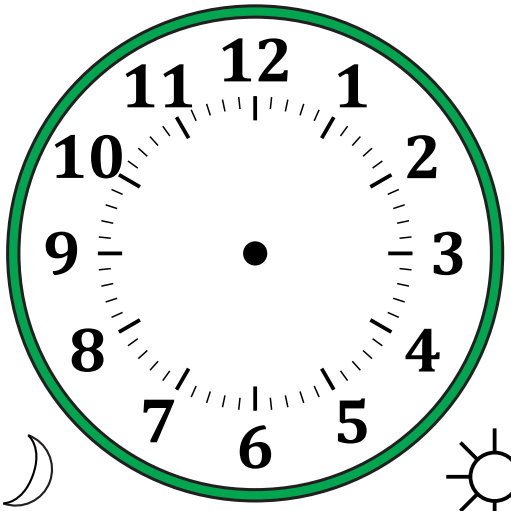

Medianoche Mediodía

6:44:45 AM

Dibujar la Hora en Relojes Analógicos (F) Respuestas

Nombre: _____ Fecha: _____

Dibuje cada hora en el reloj que tiene encima.

1.

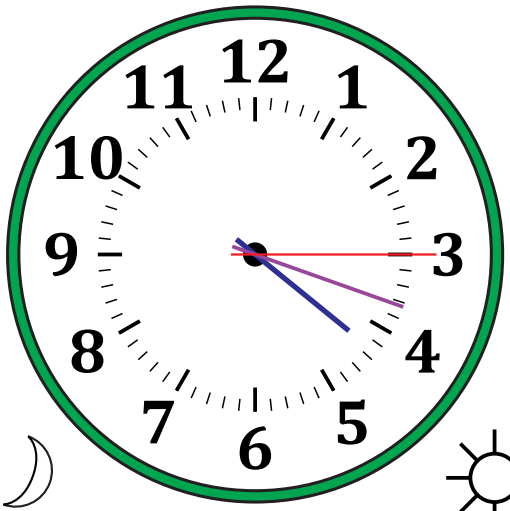

Medianoche Mediodía

4:18:15 AM

2.

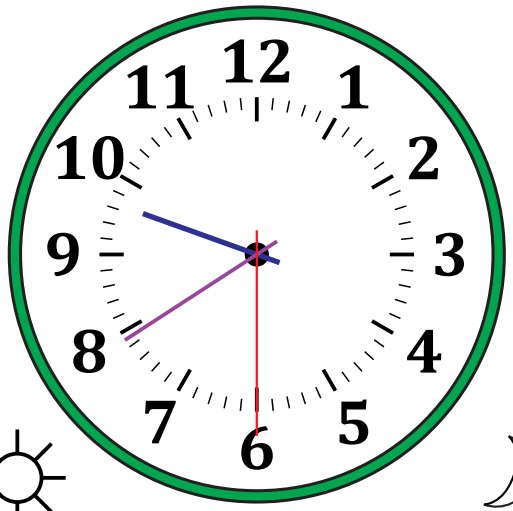

Mediodía Medianoche

9:39:30 PM

3.

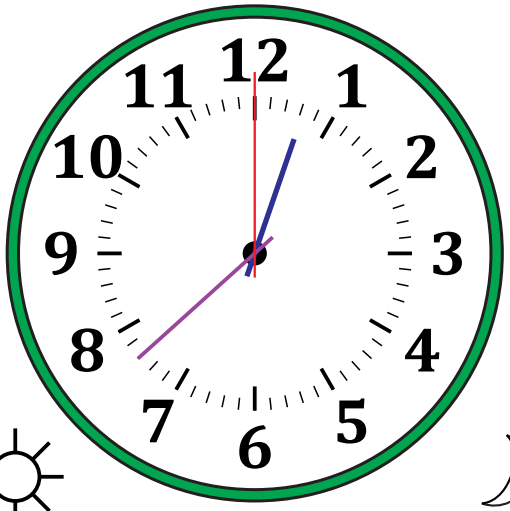

Mediodía Medianoche

12:38:00 PM

4.

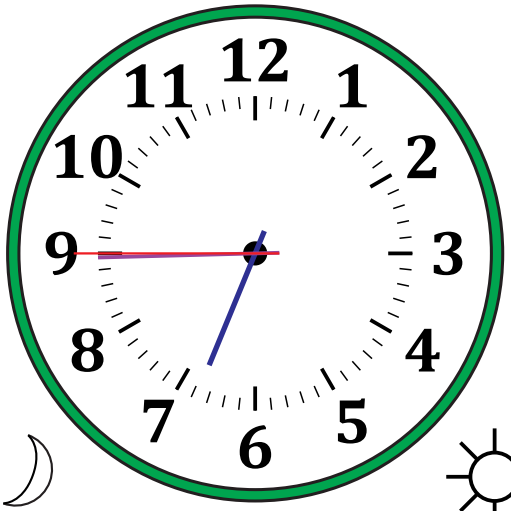

Medianoche Mediodía

6:44:45 AM

Dibujar la Hora en Relojes Analógicos (G)

Nombre: _____ Fecha: _____

Dibuje cada hora en el reloj que tiene encima.

1.

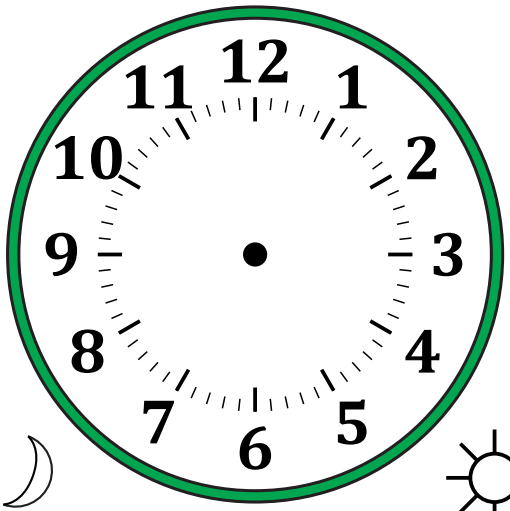

Medianoche Mediodía

8:46:00 AM

2.

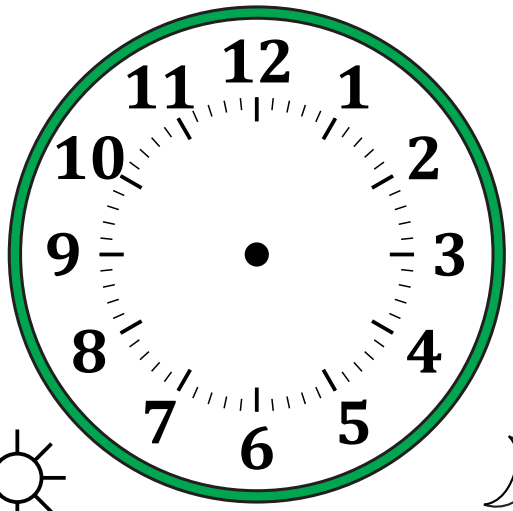

Mediodía Medianoche

2:52:30 PM

3.

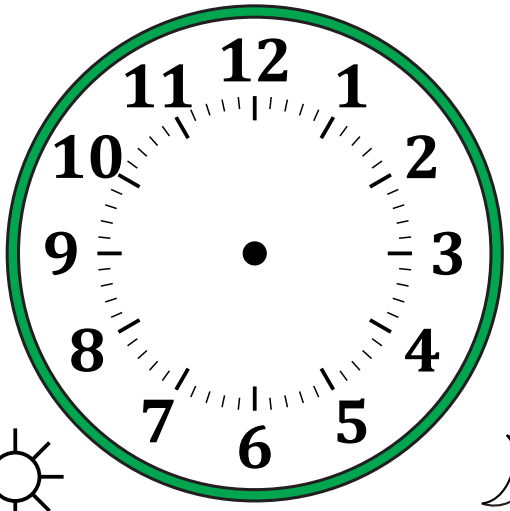

Mediodía Medianoche

7:02:15 PM

4.

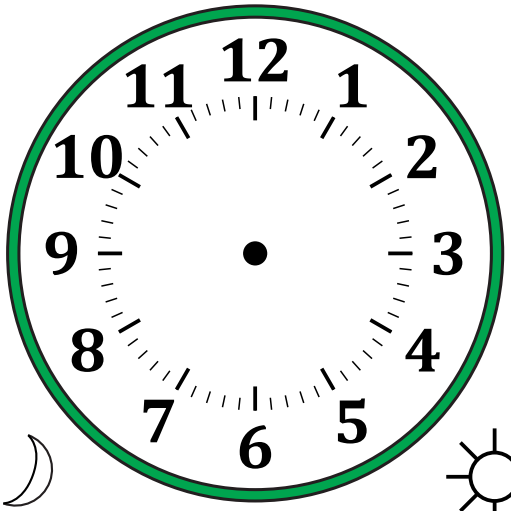

Medianoche Mediodía

1:56:45 AM

Dibujar la Hora en Relojes Analógicos (G) Respuestas

Nombre: _____ Fecha: _____

Dibuje cada hora en el reloj que tiene encima.

1.

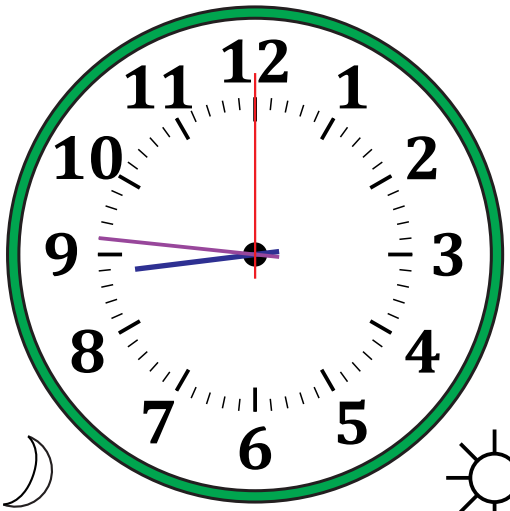

Medianoche Mediodía

8:46:00 AM

2.

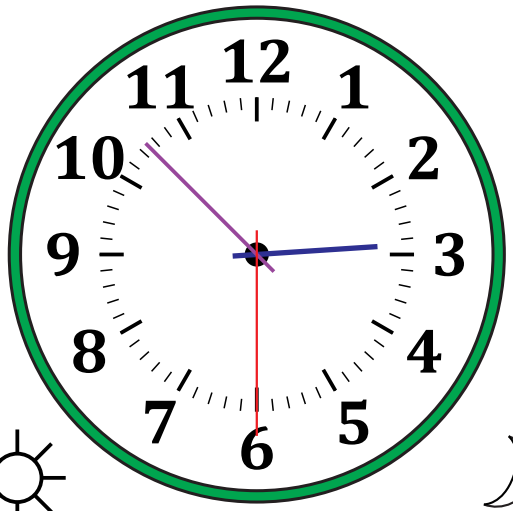

Mediodía Medianoche

2:52:30 PM

3.

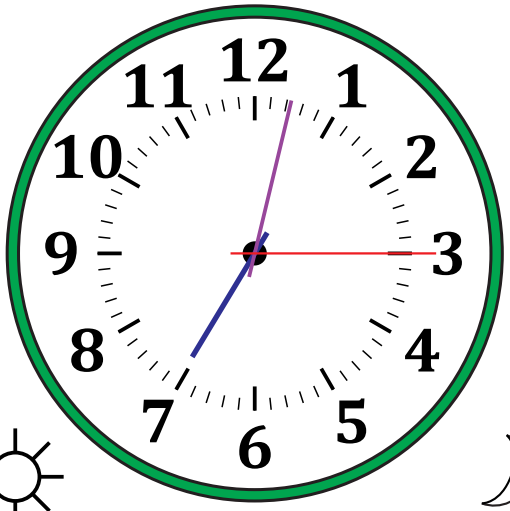

Mediodía Medianoche

7:02:15 PM

4.

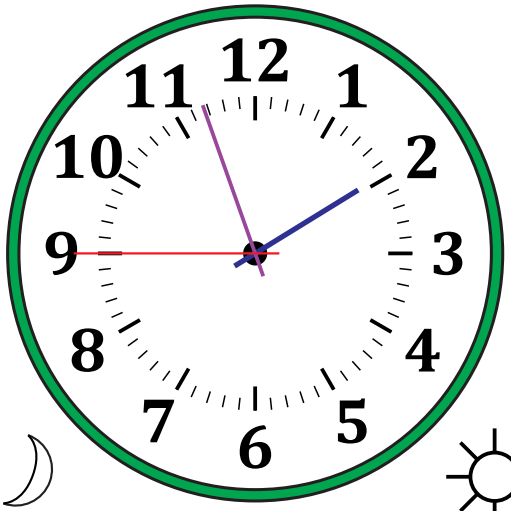

Medianoche Mediodía

1:56:45 AM

Dibujar la Hora en Relojes Analógicos (H)

Nombre: _____ Fecha: _____

Dibuje cada hora en el reloj que tiene encima.

1.

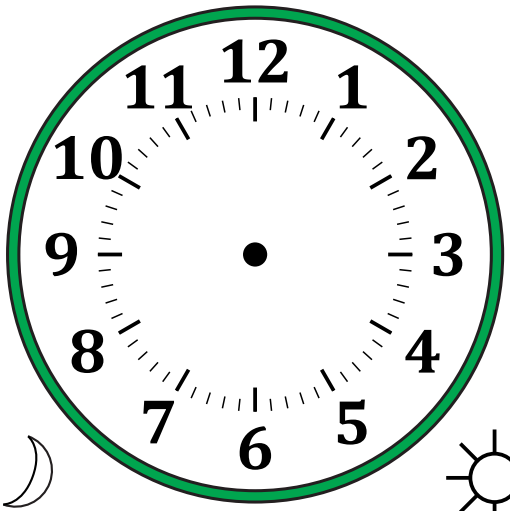

Medianoche Mediodía

9:17:45 AM

2.

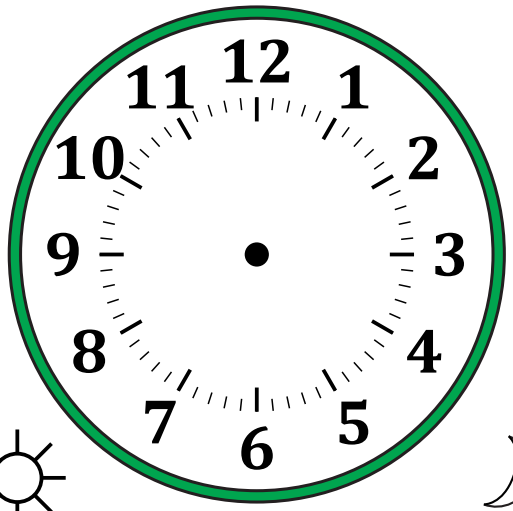

Mediodía Medianoche

7:48:15 PM

3.

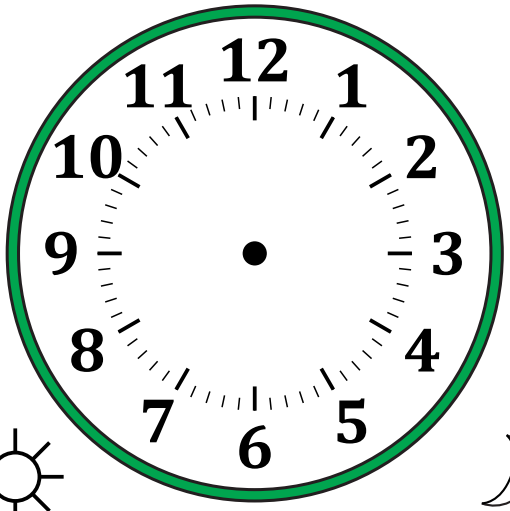

Mediodía Medianoche

5:35:00 PM

4.

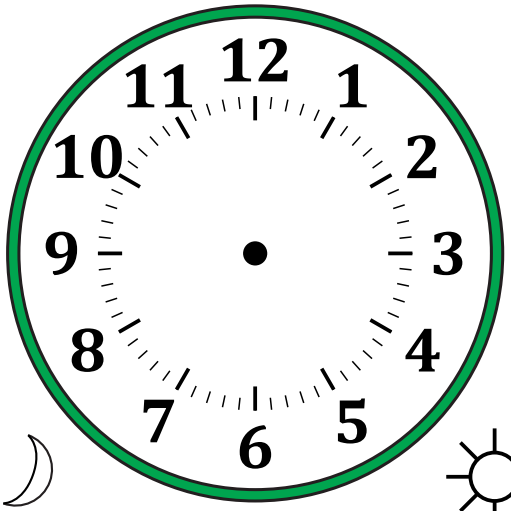

Medianoche Mediodía

3:31:30 AM

Dibujar la Hora en Relojes Analógicos (H) Respuestas

Nombre: _____ Fecha: _____

Dibuje cada hora en el reloj que tiene encima.

1.

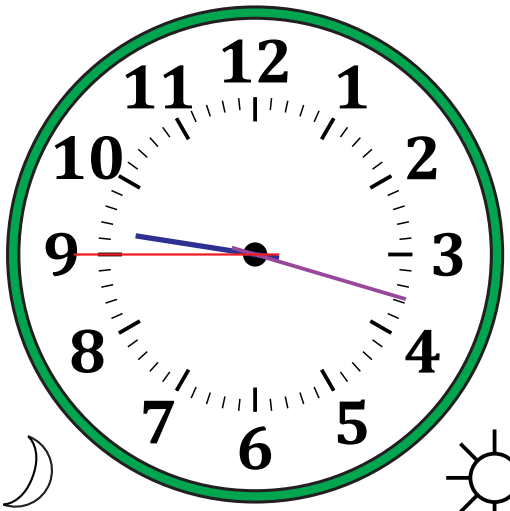

Medianoche Mediodía

9:17:45 AM

2.

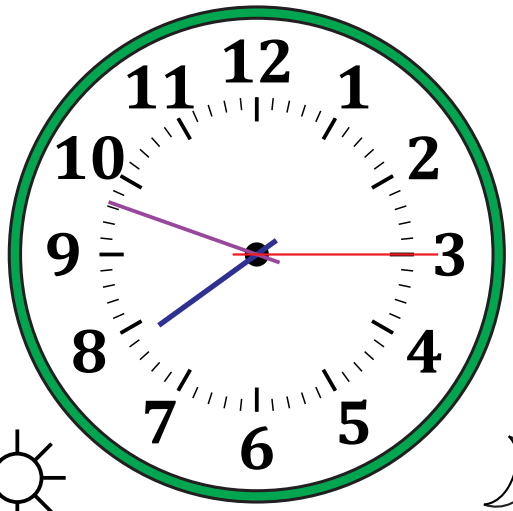

Mediodía Medianoche

7:48:15 PM

3.

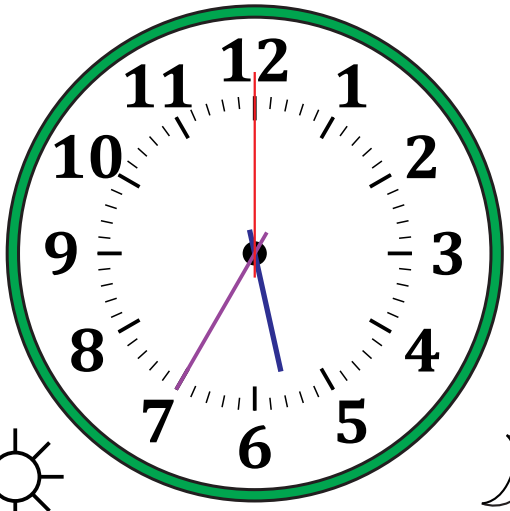

Mediodía Medianoche

5:35:00 PM

4.

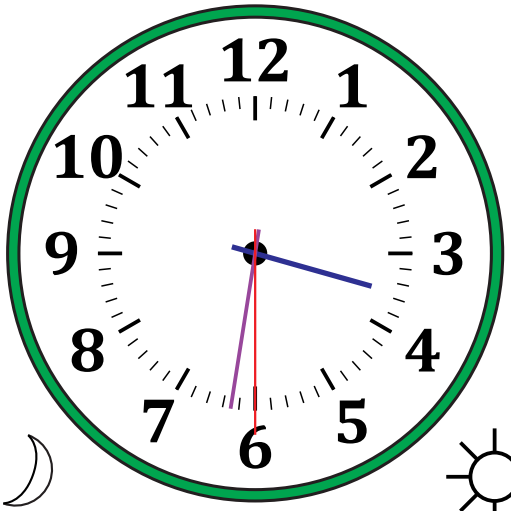

Medianoche Mediodía

3:31:30 AM

Dibujar la Hora en Relojes Analógicos (I)

Nombre: _____ Fecha: _____

Dibuje cada hora en el reloj que tiene encima.

1.

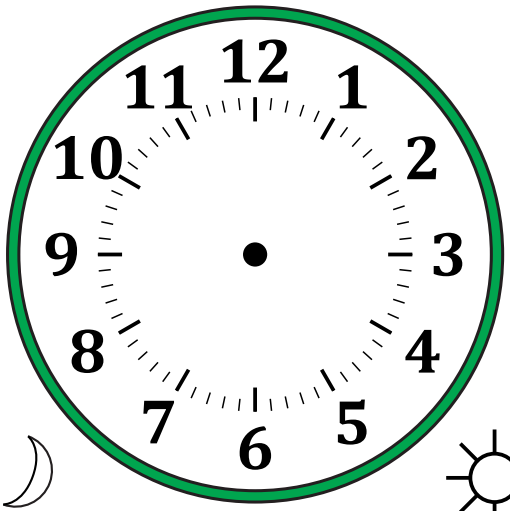

Medianoche Mediodía

12:30:45 AM

2.

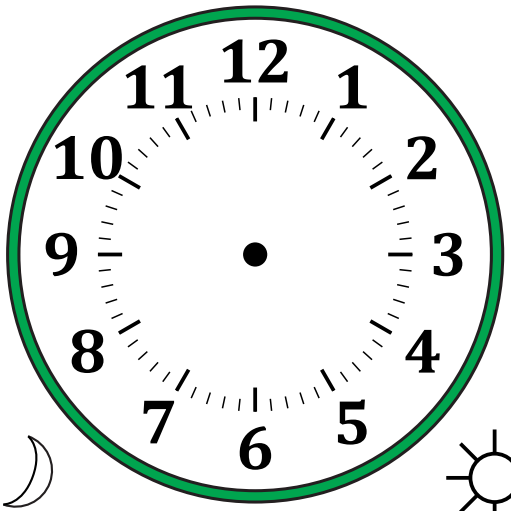

Medianoche Mediodía

9:12:30 AM

3.

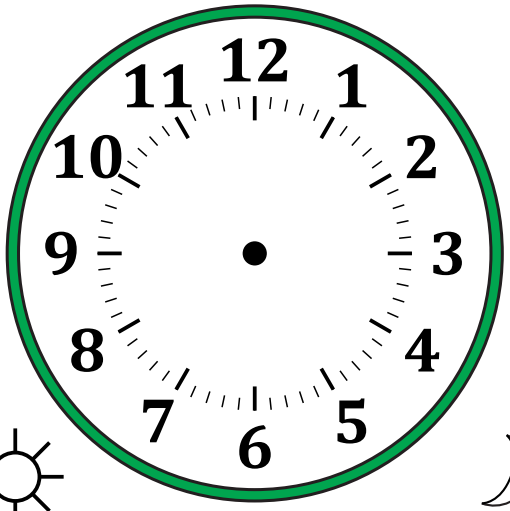

Mediodía Medianoche

12:04:00 PM

4.

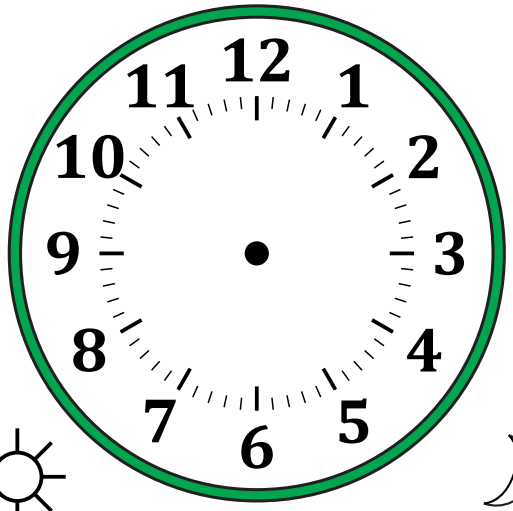

Mediodía Medianoche

10:16:15 PM

Dibujar la Hora en Relojes Analógicos (I) Respuestas

Nombre: _____ Fecha: _____

Dibuje cada hora en el reloj que tiene encima.

1.

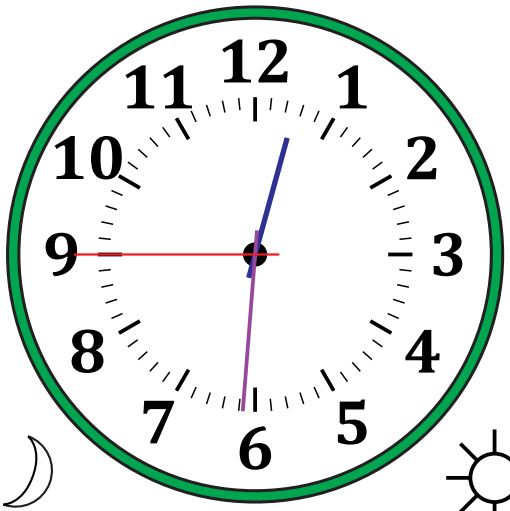

Medianoche Mediodía

12:30:45 AM

2.

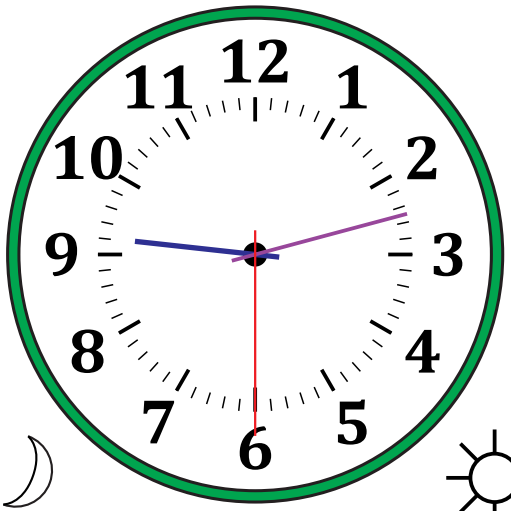

Medianoche Mediodía

9:12:30 AM

3.

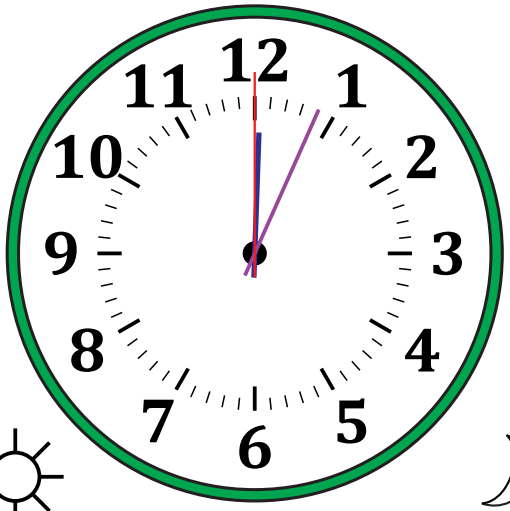

Mediodía Medianoche

12:04:00 PM

4.

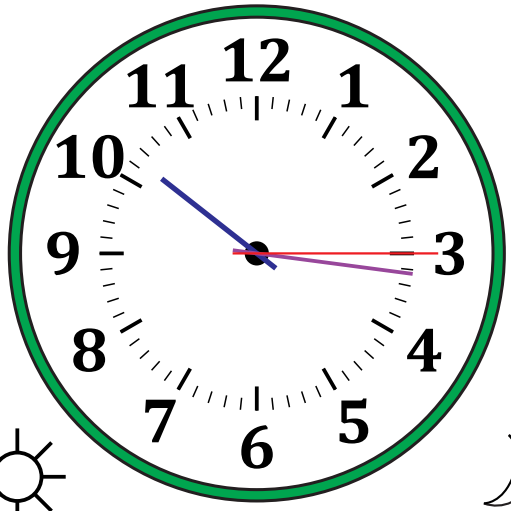

Mediodía Medianoche

10:16:15 PM

Dibujar la Hora en Relojes Analógicos (J)

Nombre: _____ Fecha: _____

Dibuje cada hora en el reloj que tiene encima.

1.

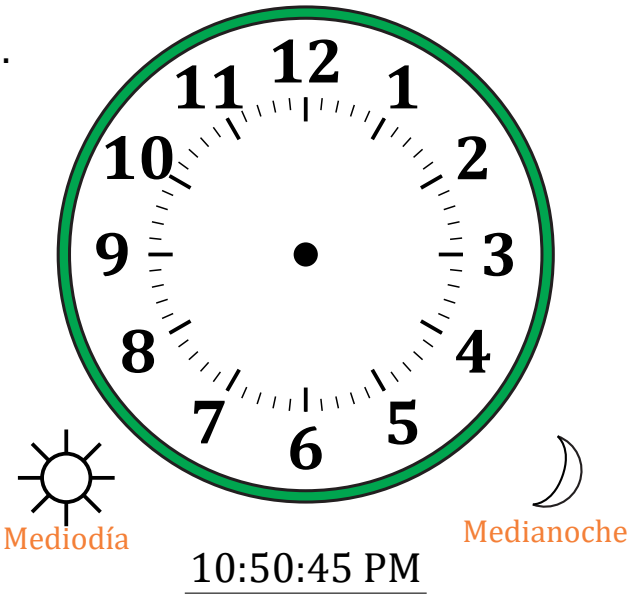

10:50:45 PM

2.

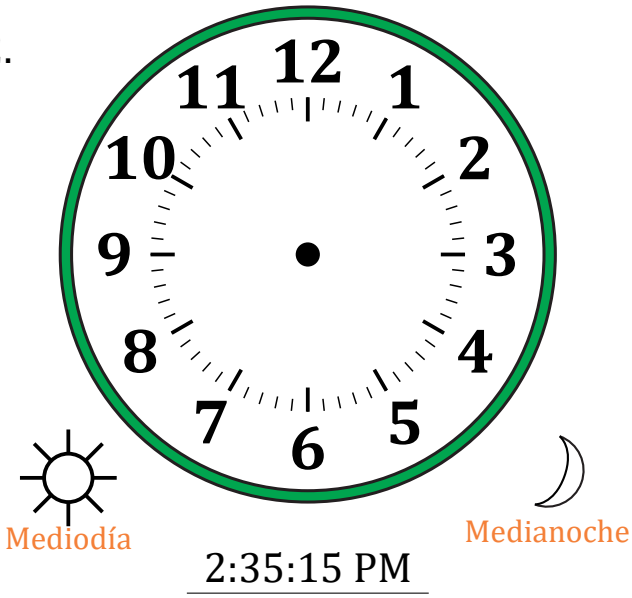

2:35:15 PM

3.

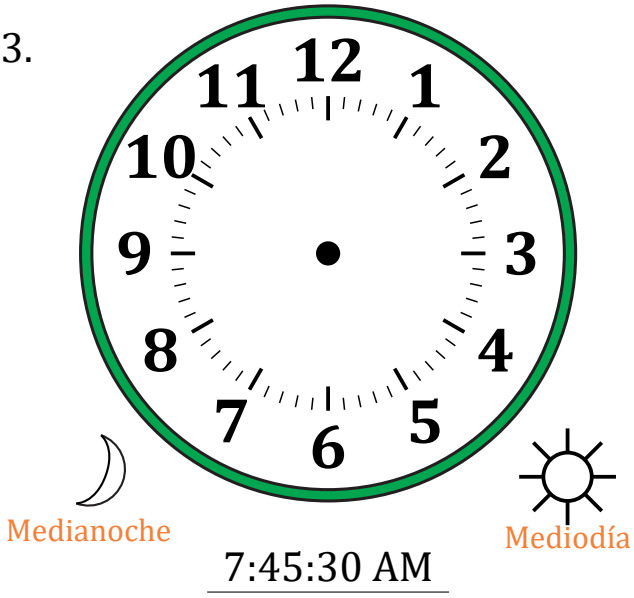

7:45:30 AM

4.

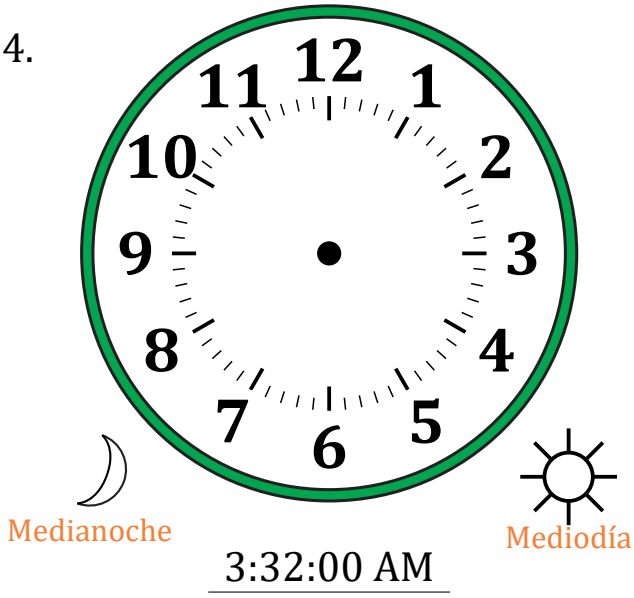

3:32:00 AM

Dibujar la Hora en Relojes Analógicos (J) Respuestas

Nombre: _____ Fecha: _____

Dibuje cada hora en el reloj que tiene encima.

1.

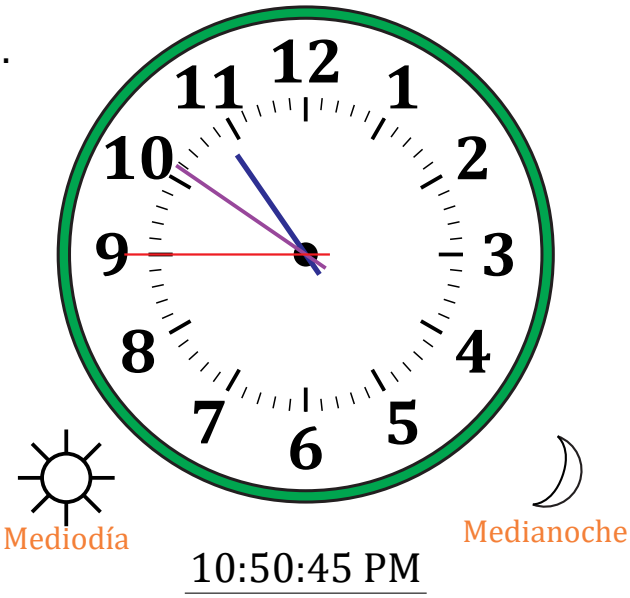

10:50:45 PM

2.

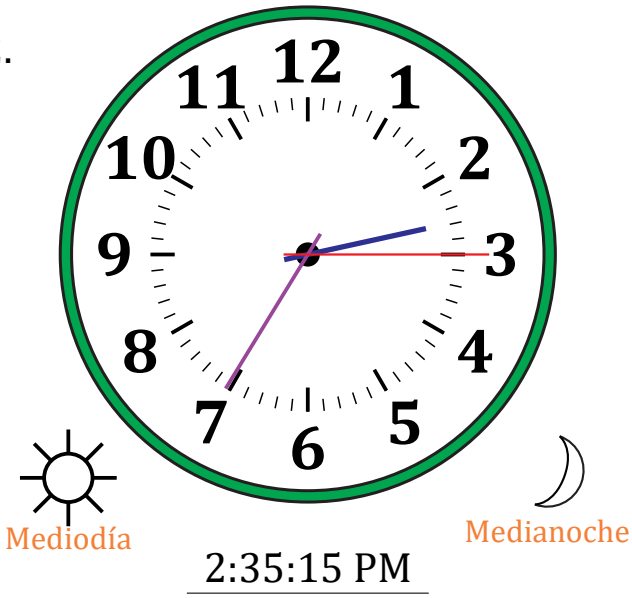

2:35:15 PM

3.

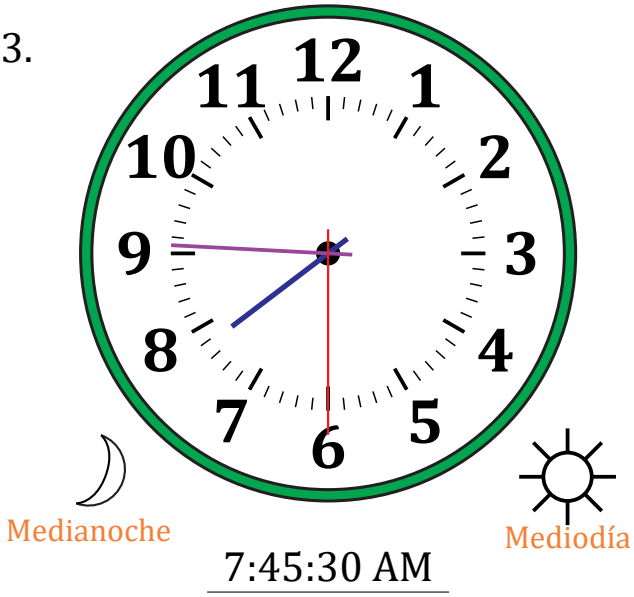

7:45:30 AM

4.

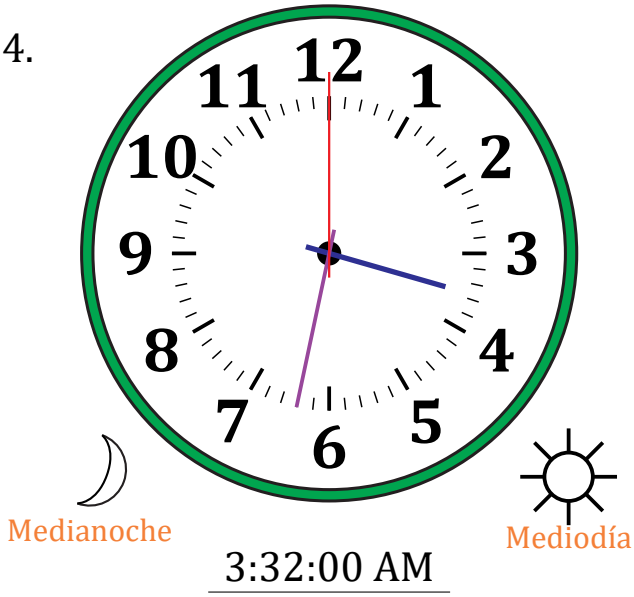

3:32:00 AM