Dibujar la Hora en Relojes Analógicos (F)

Nombre: _____ Fecha: _____

Dibuje cada hora en el reloj que tiene encima.

1.

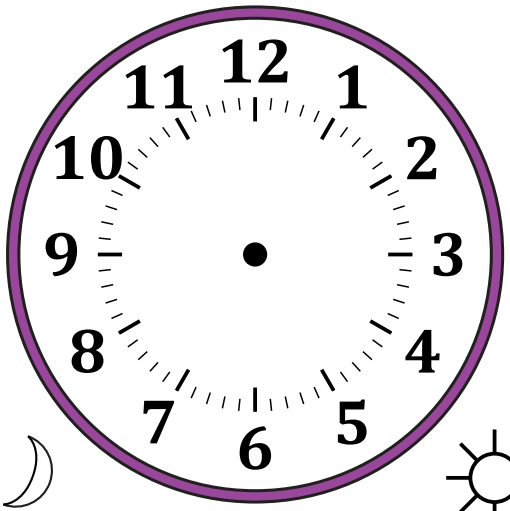

Medianoche Mediodía

8:00 AM

2.

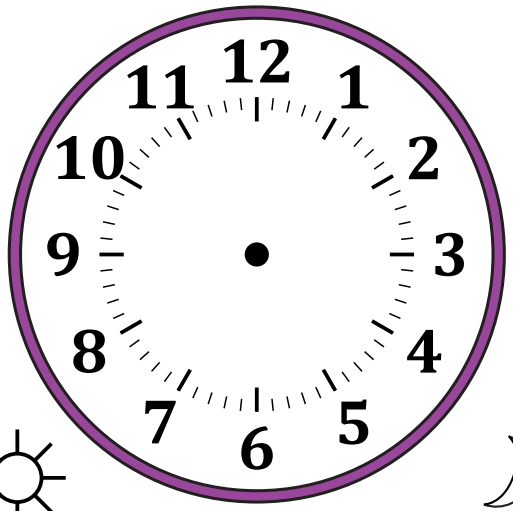

Mediodía Medianoche

11:00 PM

3.

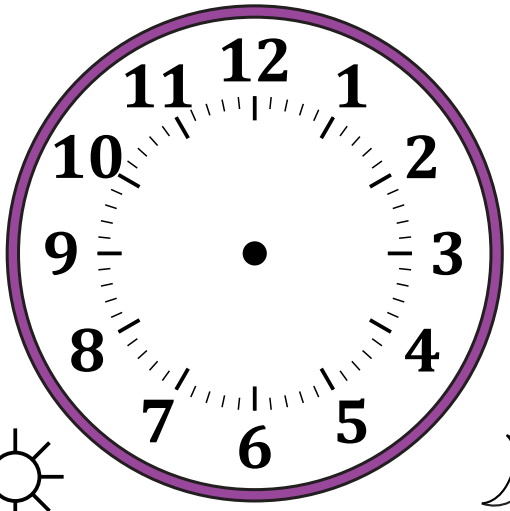

Mediodía Medianoche

4:30 PM

4.

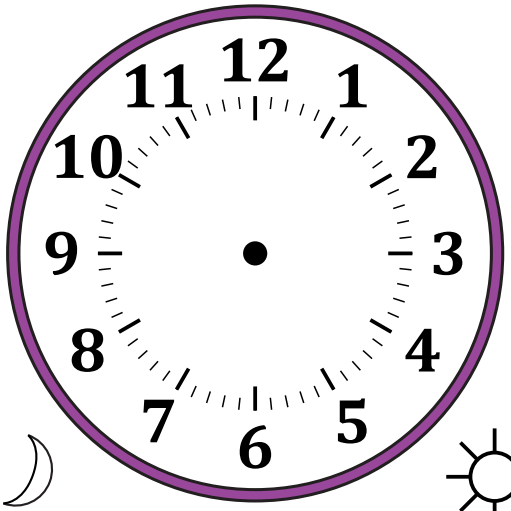

Medianoche Mediodía

1:30 AM

Dibujar la Hora en Relojes Analógicos (F) Respuestas

Nombre: _____ Fecha: _____

Dibuje cada hora en el reloj que tiene encima.

1.

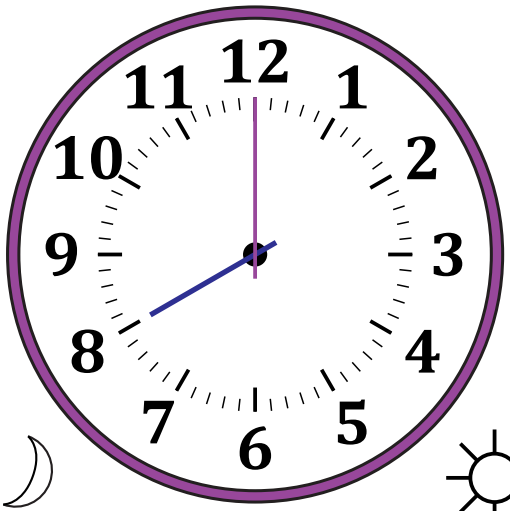

Medianoche Mediodía

8:00 AM

2.

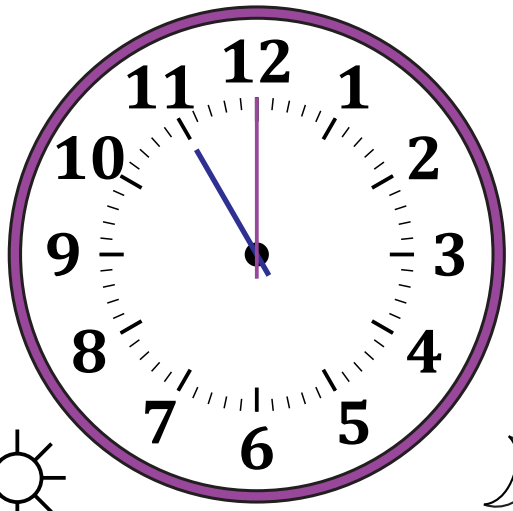

Mediodía Medianoche

11:00 PM

3.

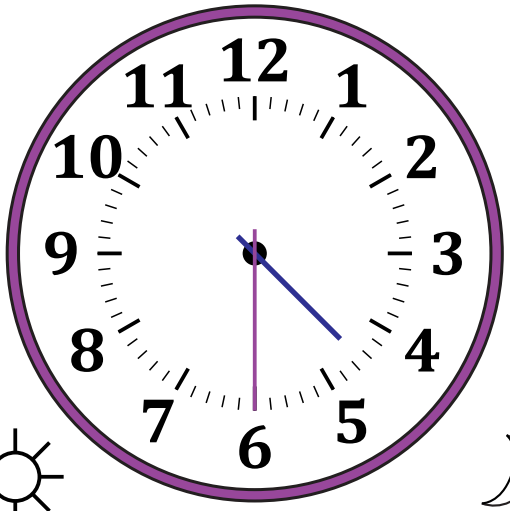

Mediodía Medianoche

4:30 PM

4.

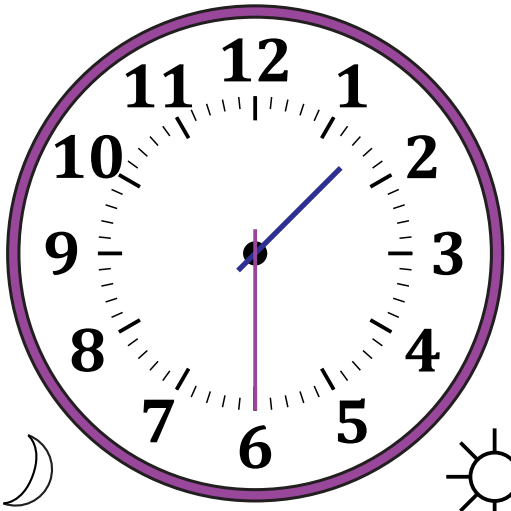

Medianoche Mediodía

1:30 AM