Dibujar la Hora en Relojes Analógicos (I)

Nombre: _____ Fecha: _____

Dibuje cada hora en el reloj que tiene encima.

1.

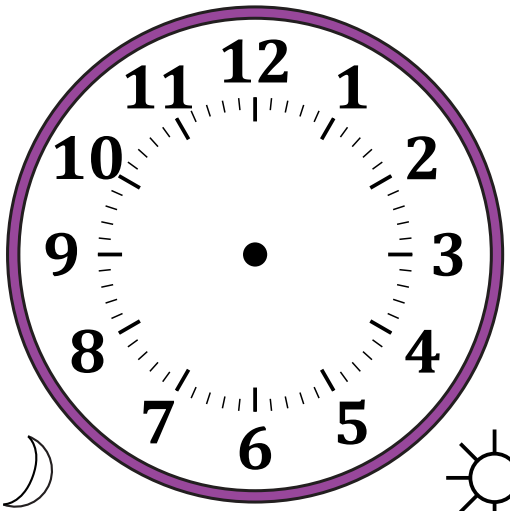

Medianoche Mediodía

1:00 AM

2.

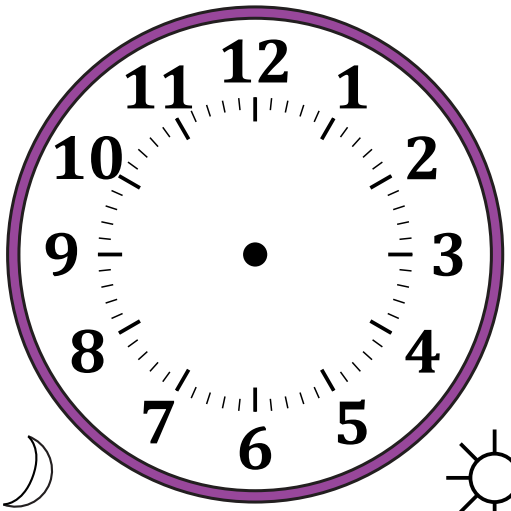

Medianoche Mediodía

7:30 AM

3.

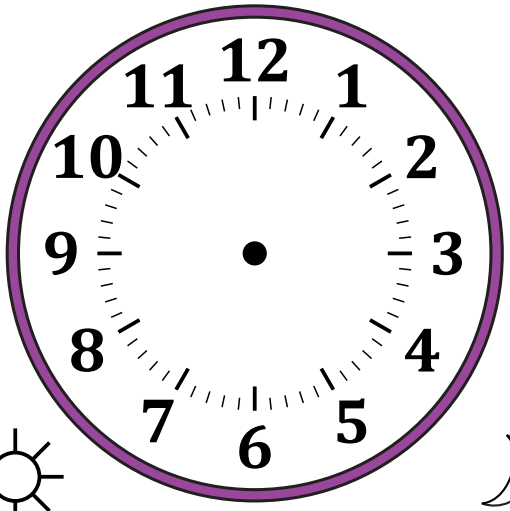

Mediodía Medianoche

3:00 PM

4.

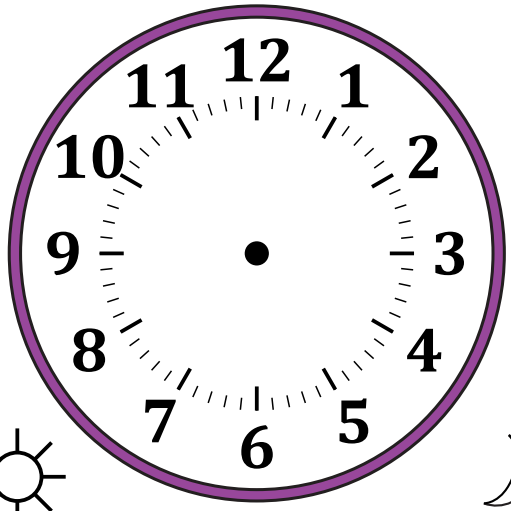

Mediodía Medianoche

11:30 PM

Dibujar la Hora en Relojes Analógicos (I) Respuestas

Nombre: _____ Fecha: _____

Dibuje cada hora en el reloj que tiene encima.

1.

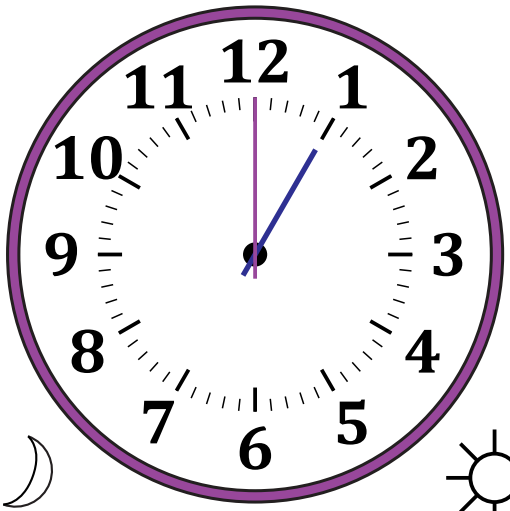

Medianoche Mediodía

1:00 AM

2.

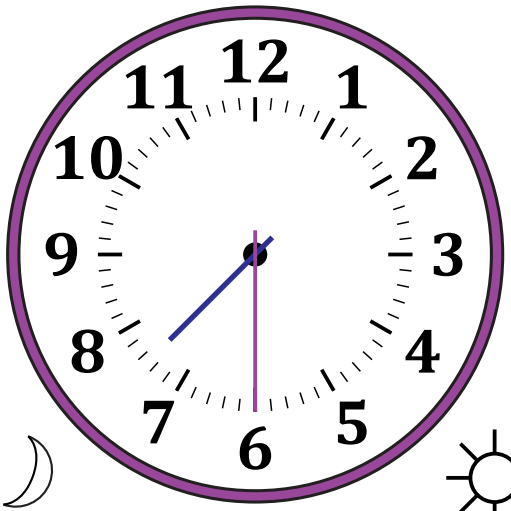

Medianoche Mediodía

7:30 AM

3.

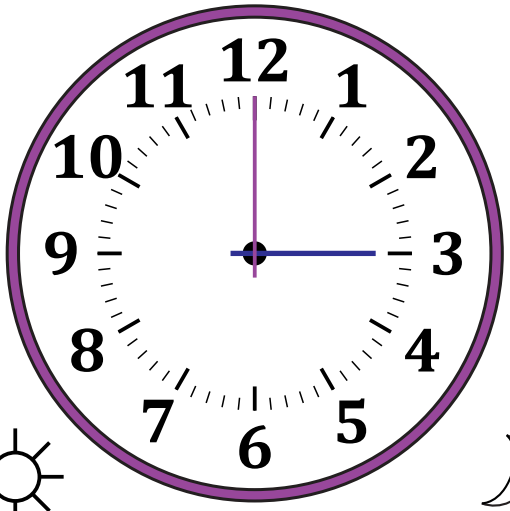

Mediodía Medianoche

3:00 PM

4.

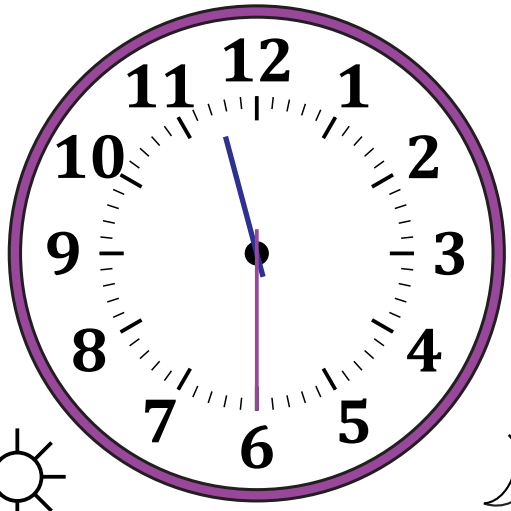

Mediodía Medianoche

11:30 PM