Dibujar la Hora en Relojes Analógicos (D)

Nombre: _____ Fecha: _____

Dibuje cada hora en el reloj que tiene encima.

1.

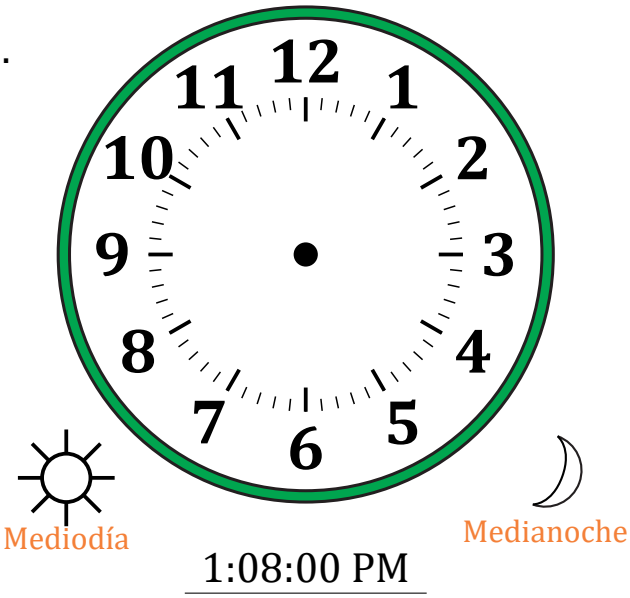

1:08:00 PM

2.

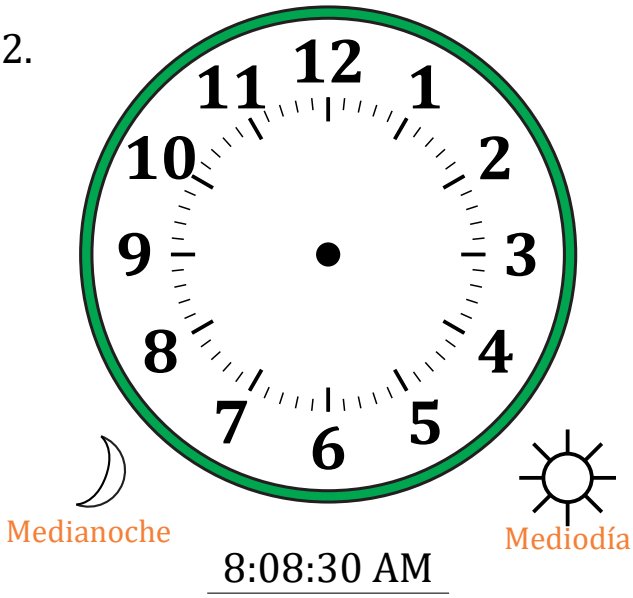

8:08:30 AM

3.

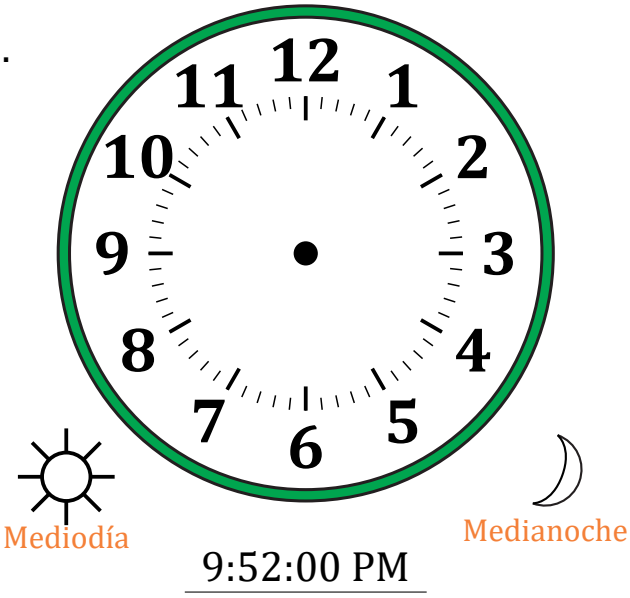

9:52:00 PM

4.

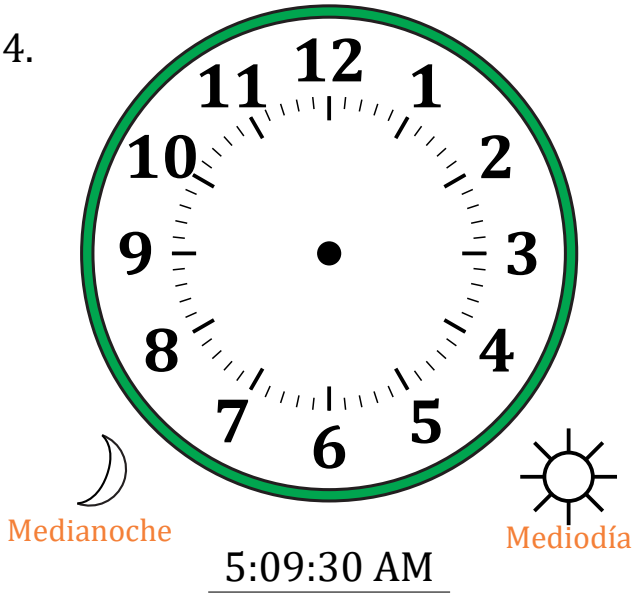

5:09:30 AM

Dibujar la Hora en Relojes Analógicos (D) Respuestas

Nombre: _____ Fecha: _____

Dibuje cada hora en el reloj que tiene encima.

1.

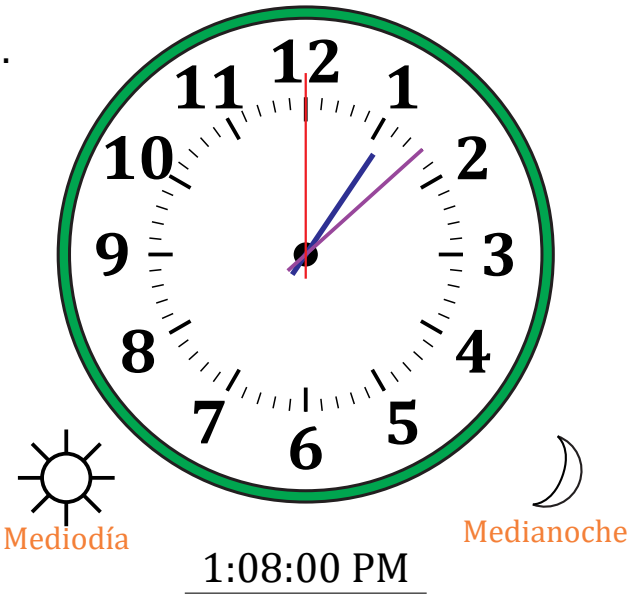

1:08:00 PM

2.

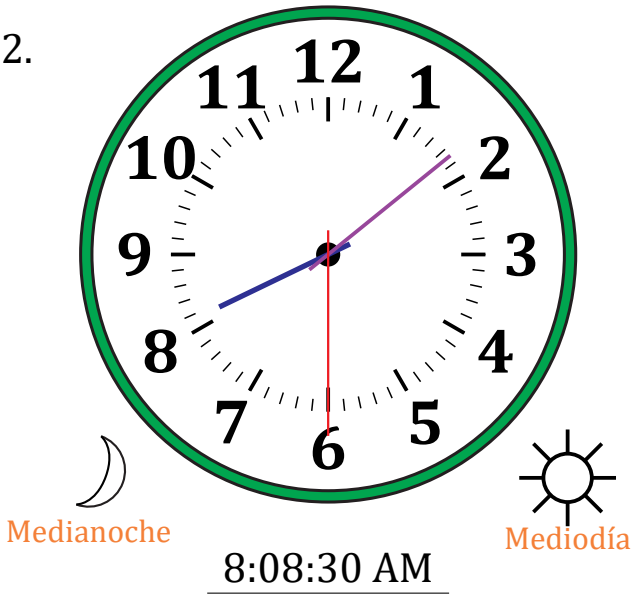

8:08:30 AM

3.

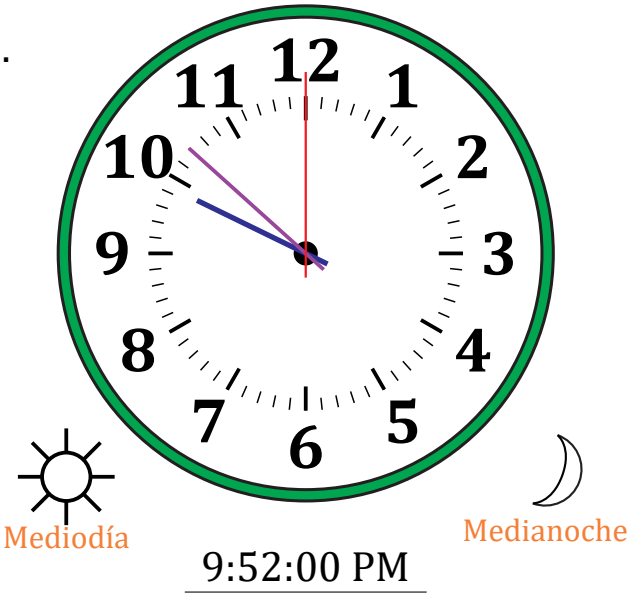

9:52:00 PM

4.

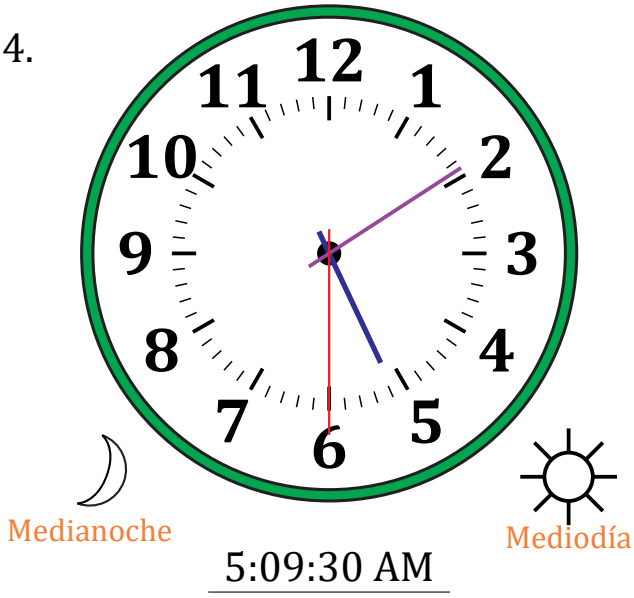

5:09:30 AM