Dibujar la Hora en Relojes Analógicos (C)

Nombre: _____ Fecha: _____

Dibuje cada hora en el reloj que tiene encima.

1.

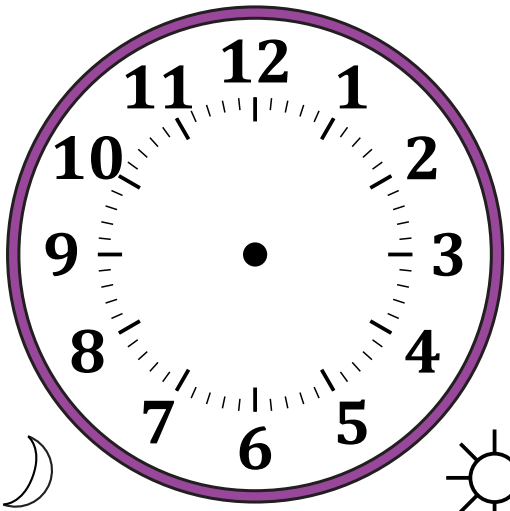

Medianoche Mediodía

12:00 AM

2.

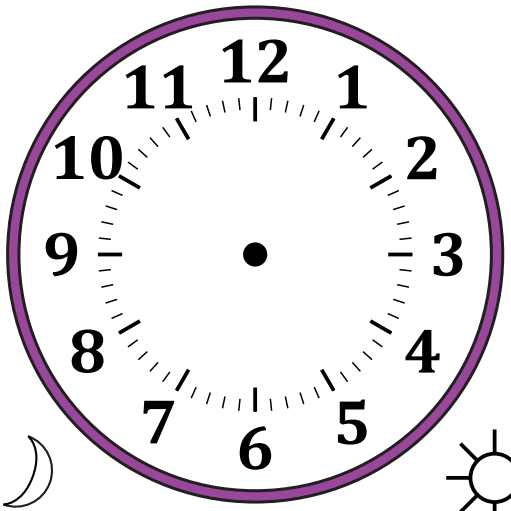

Medianoche Mediodía

8:00 AM

3.

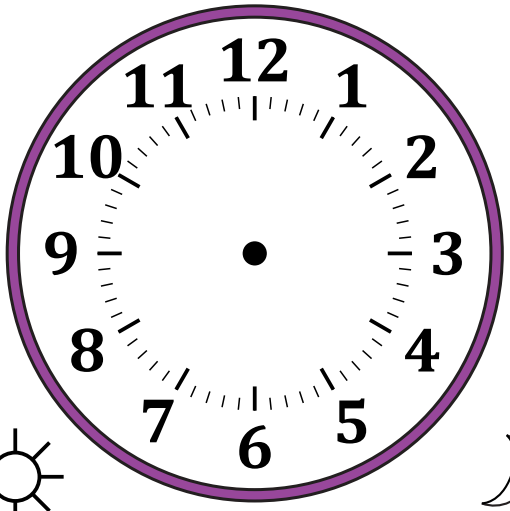

Mediodía Medianoche

9:00 PM

4.

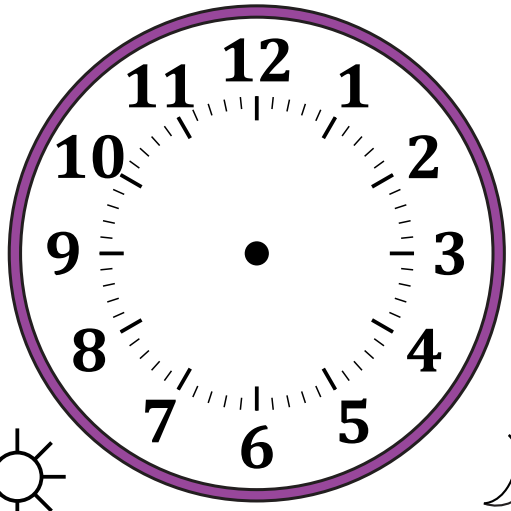

Mediodía Medianoche

2:00 PM

Dibujar la Hora en Relojes Analógicos (C) Respuestas

Nombre: _____ Fecha: _____

Dibuje cada hora en el reloj que tiene encima.

1.

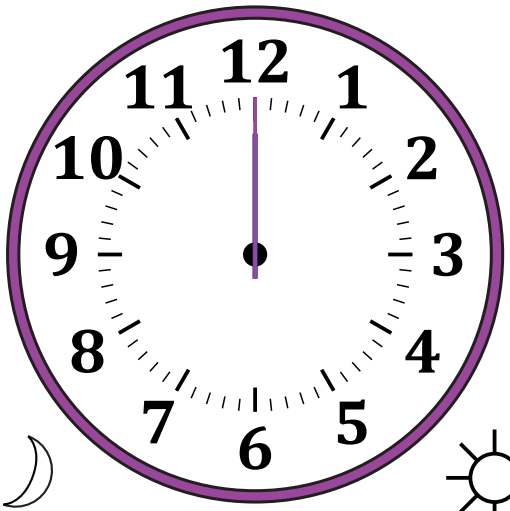

Medianoche Mediodía

12:00 AM

2.

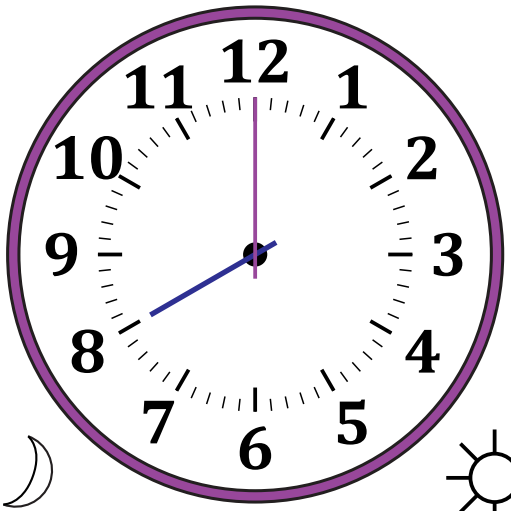

Medianoche Mediodía

8:00 AM

3.

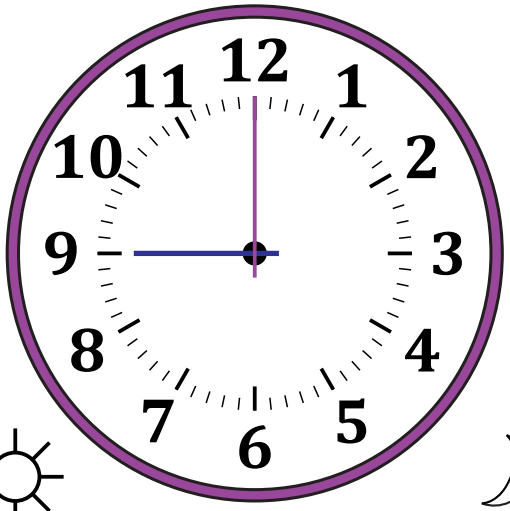

Mediodía Medianoche

9:00 PM

4.

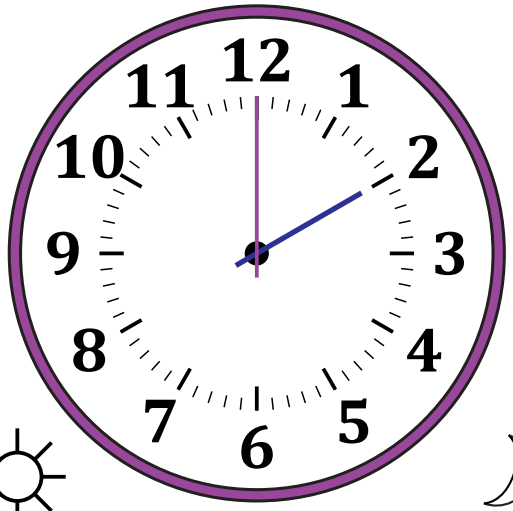

Mediodía Medianoche

2:00 PM