Dibujar la Hora en Relojes Analógicos (B)

Nombre: _____ Fecha: _____

Dibuje cada hora en el reloj que tiene encima.

1.

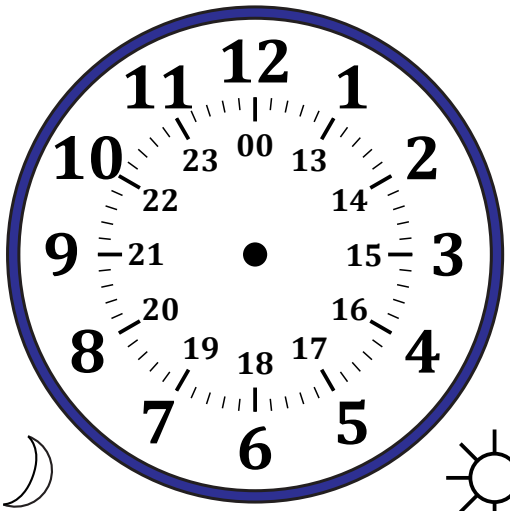

Medianoche Mediodía

08:13

2.

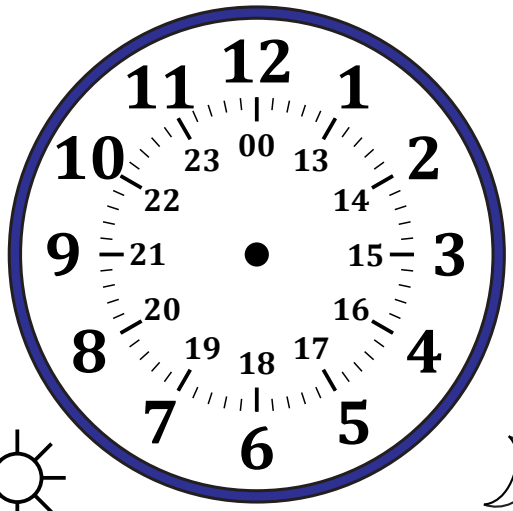

Mediodía Medianoche

12:04

3.

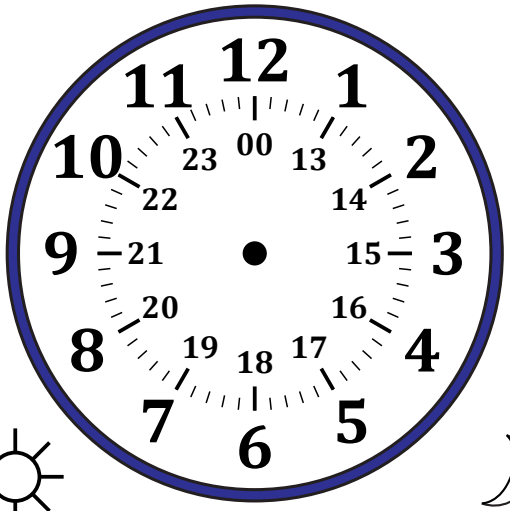

Mediodía Medianoche

19:07

4.

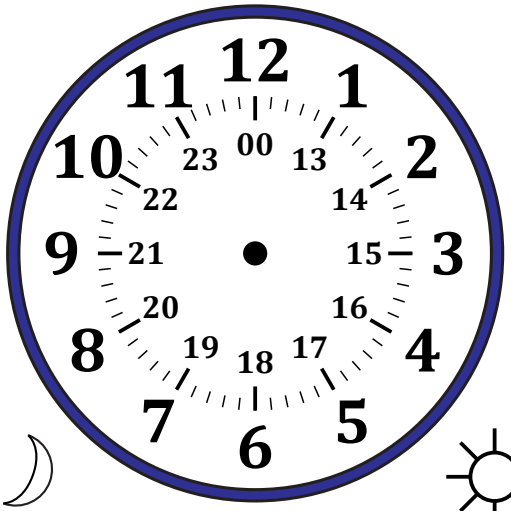

Medianoche Mediodía

00:19

Dibujar la Hora en Relojes Analógicos (B) Respuestas

Nombre: _____ Fecha: _____

Dibuje cada hora en el reloj que tiene encima.

1.

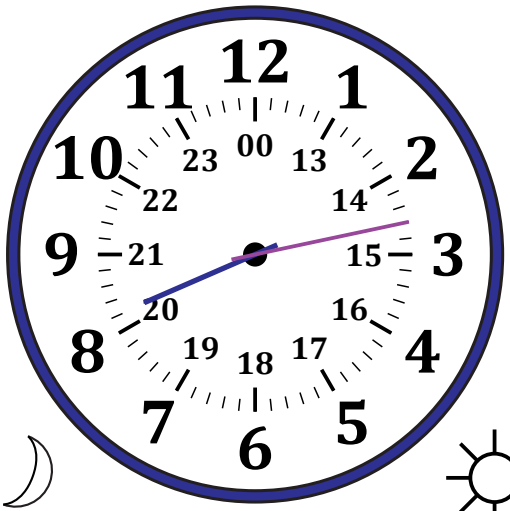

Medianoche Mediodía

08:13

2.

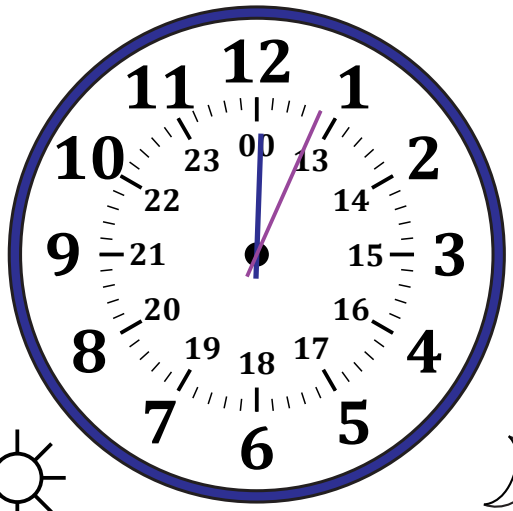

Mediodía Medianoche

12:04

3.

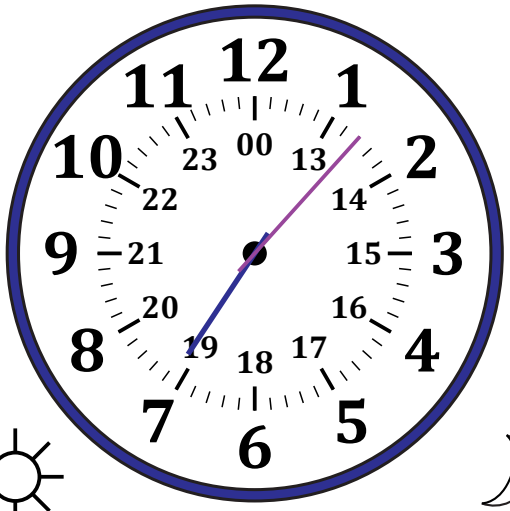

Mediodía Medianoche

19:07

4.

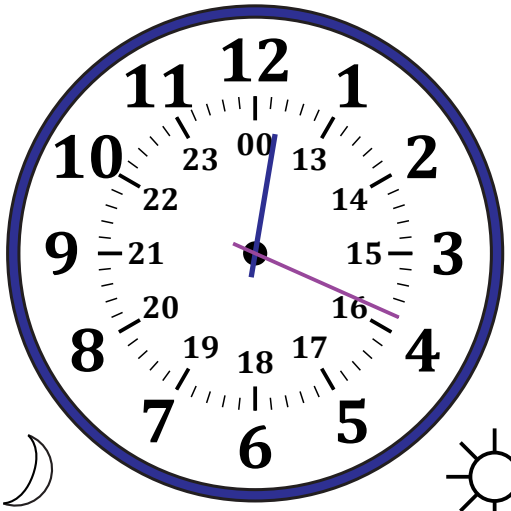

Medianoche Mediodía

00:19